School	Al- Bayan Primary two		البيان الابتدائية الثانية	مدرسة
Level	Two		الثاني	المستوى
			تدريبات اثرائية	النشاط
Academic Year	2020-2021		2021-2020	العام الأكاديمي
Semester	1st		الأول	الفصل الدراسي

الاسم: ..... الصف: .....

السؤال الأول :-ضعي علامة ✓ داخل المربع ☐ بجانب الإجابة الصحيحة

1	الطريقة الصحيحة للجلوس
A ☐	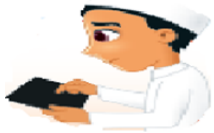
B ☐	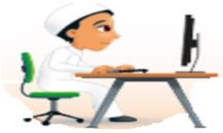
C ☐	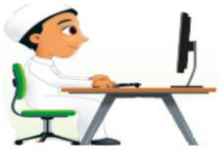

2	مشغل أقراص DVD
A ☐	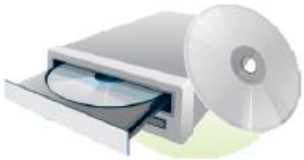
B ☐	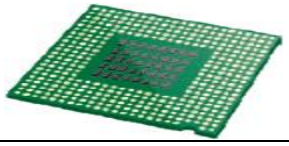
C ☐	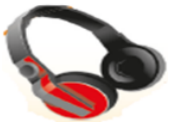

3	جهاز يستخدم للإستماع للملفات الصوتية
A ☐	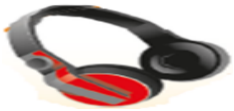
B ☐	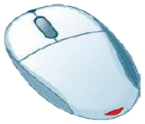
C ☐	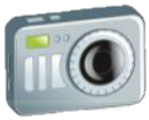

4	يظهر هذا المؤشر عند 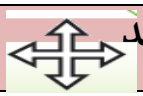
A ☐	التحريك
B ☐	الإختيار
C ☐	الكتابة

5	مؤشر الإختيار
A ☐	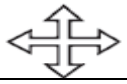
B ☐	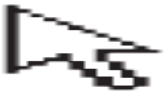
C ☐	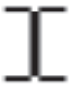

6	من مواصفات الجلسة الصحيحة امام الحاسوب ان يكون الظهر
A ☐	مائلاً
B ☐	منحني
C ☐	مستقيماً

7	جهاز يسمى عقل الحاسوب
A ☐	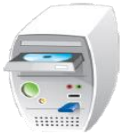
B ☐	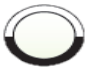
C ☐	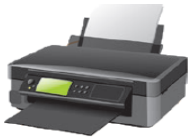

8	لا يجب ان نضعة بجوار الحاسوب
A ☐	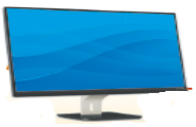
B ☐	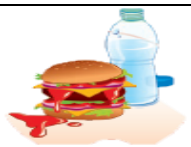
C ☐	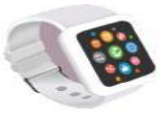

9	جهاز يستخدم لالتقاط الصور ومقاطع الفيديو
A ☐	الفأرة
B ☐	الشاشة
C ☐	الكاميرا الرقمية

10	جهاز يستخدم لعرض صورة من برنامج الرسام
A ☐	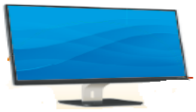
B ☐	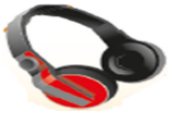
C ☐	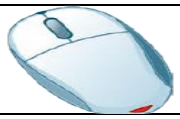

السؤال الثاني : صلي القائمة (أ) مع ما يناسبها من القائمة (ب)

أ	ب
1 تحريك المؤشر	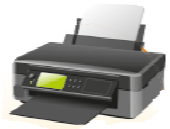
2 طباعة صفحة	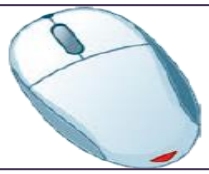
3 مؤشر الانتظار	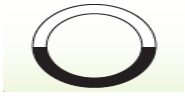
4 مؤشر الكتابة	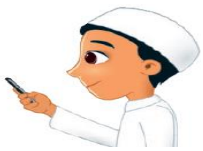
5 الطريقة الصحيحة لاستخدام الأجهزة الذكية	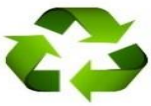
6 إعادة التدوير	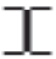

السؤال الثالث : ضعي علامة ✓ على السلة المناسبة لإعادة تدوير المواد التالية

1-السلة المناسبة لإعادة تدوير **البطاريات**

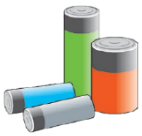

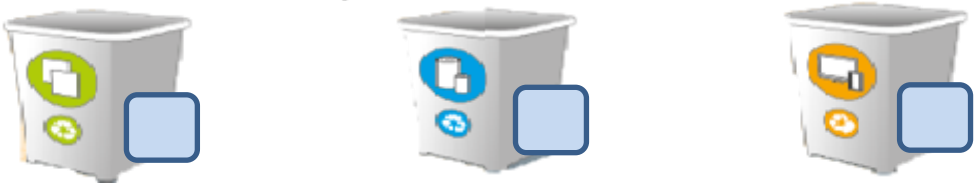

2- السلة المناسبة لإعادة تدوير **الأجهزة**

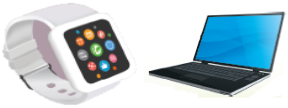

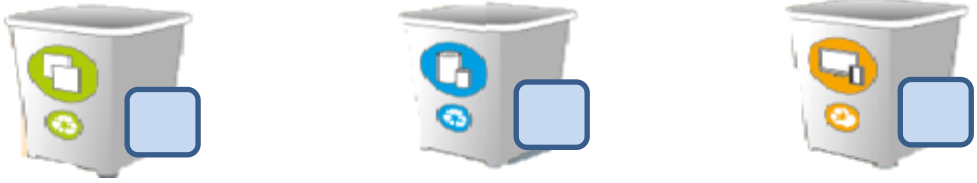

3- السلة المناسبة لإعادة تدوير **الورق**

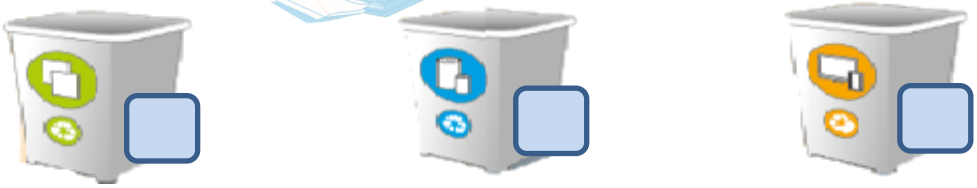

السؤال الرابع: أكملي الفراغ باختيار الإجابة الصحيحة من الكلمات التالية:

الانتظار	الفأرة	لوحة المفاتيح	الكاميرا الرقمية

1. نستخدم ..... لتحريك المؤشر.
2. يظهر هذا المؤشر 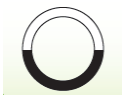 عند .....
3. نستخدم ..... لالتقاط الصور ومقاطع الفيديو
4. جهاز يستخدم لكتابة الأرقام والحروف .....