وزارة التربية
الإدارة العامة لمنطقة الأحمدي التعليمية
مدرسة هدية الابتدائية بنين

هدية
نحو الإبداع و التميز

• الوحدة (١)

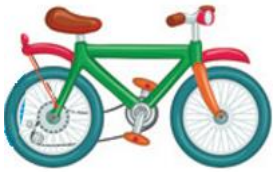

للصف الثاني

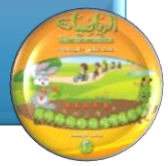

إعداد المعلمة
• أ. مشاعل القحطاني

إشراف رئيسة القسم
• أ. شيمه المطيري

• الموقع من الفراغ

بند (١-١)

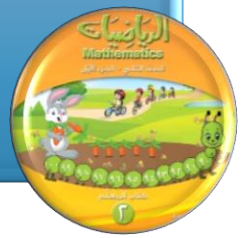

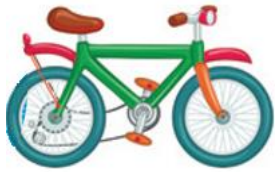

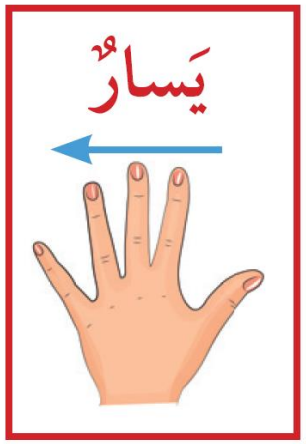

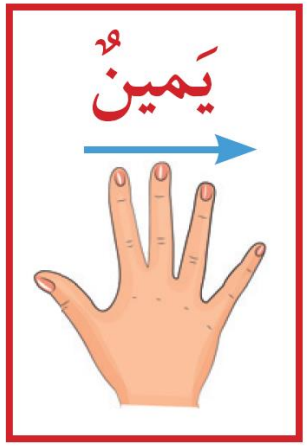

حوط الشئ الذي يمين الـ 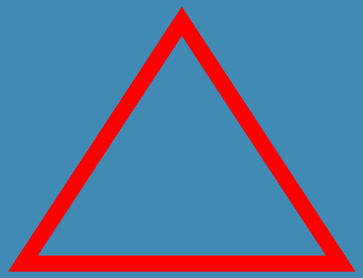 .

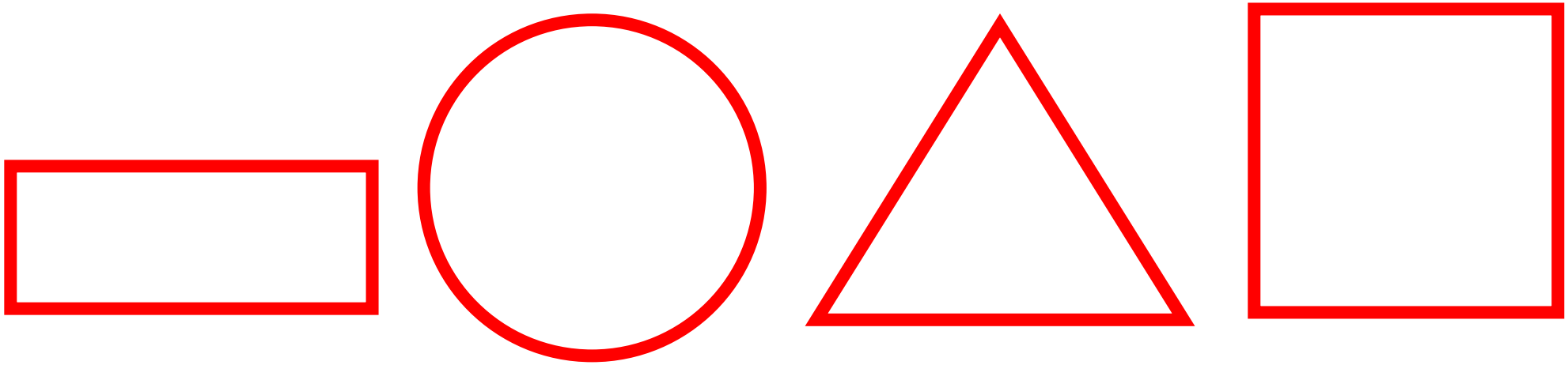

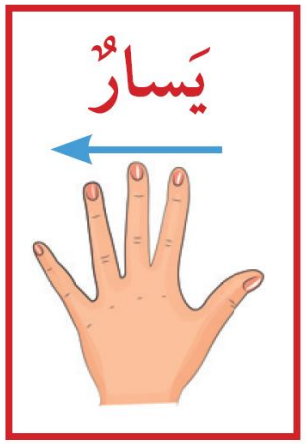

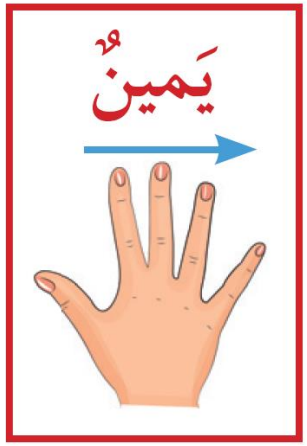

حوط الشئ الذي يسار الـ ○ .

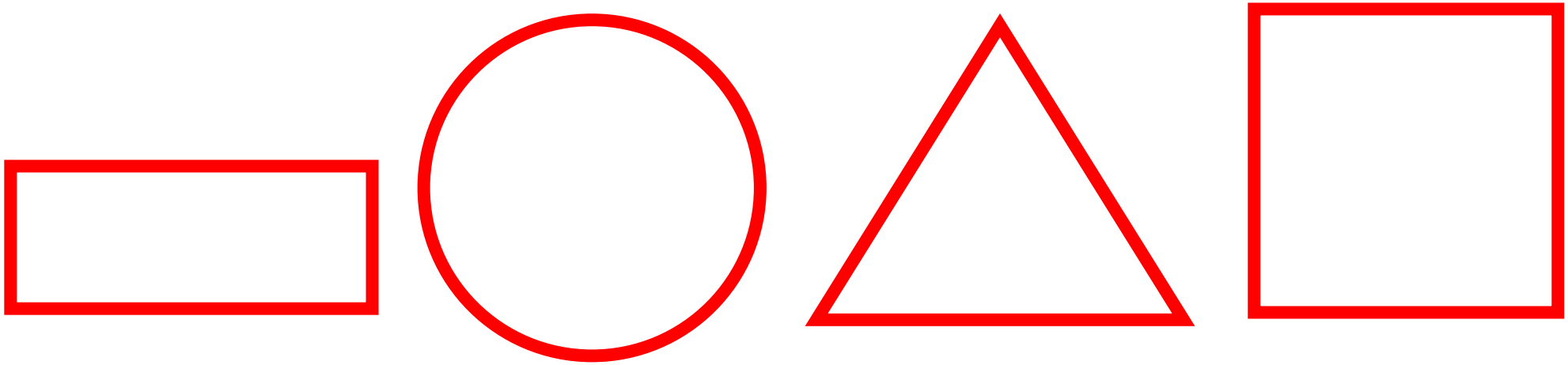

حوط الشيء بين

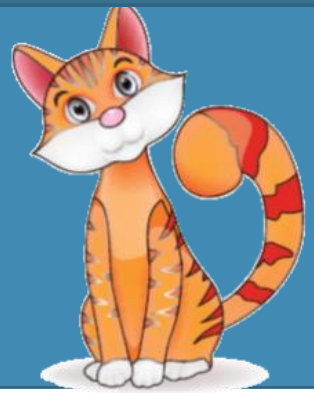

،

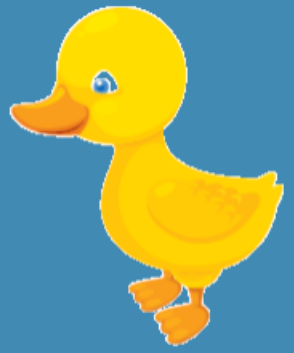

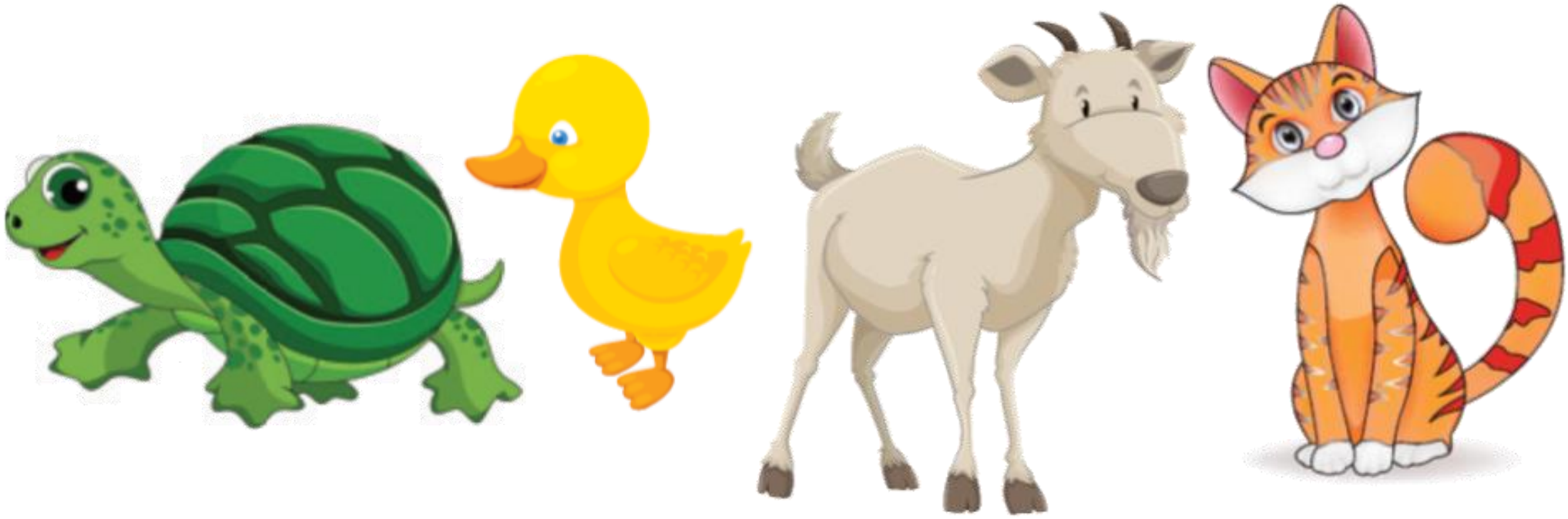

حوط الشيء بين

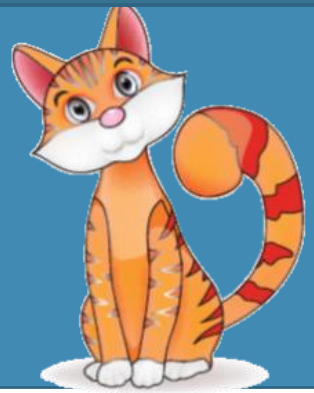

،

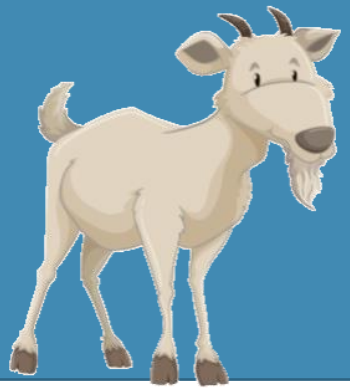

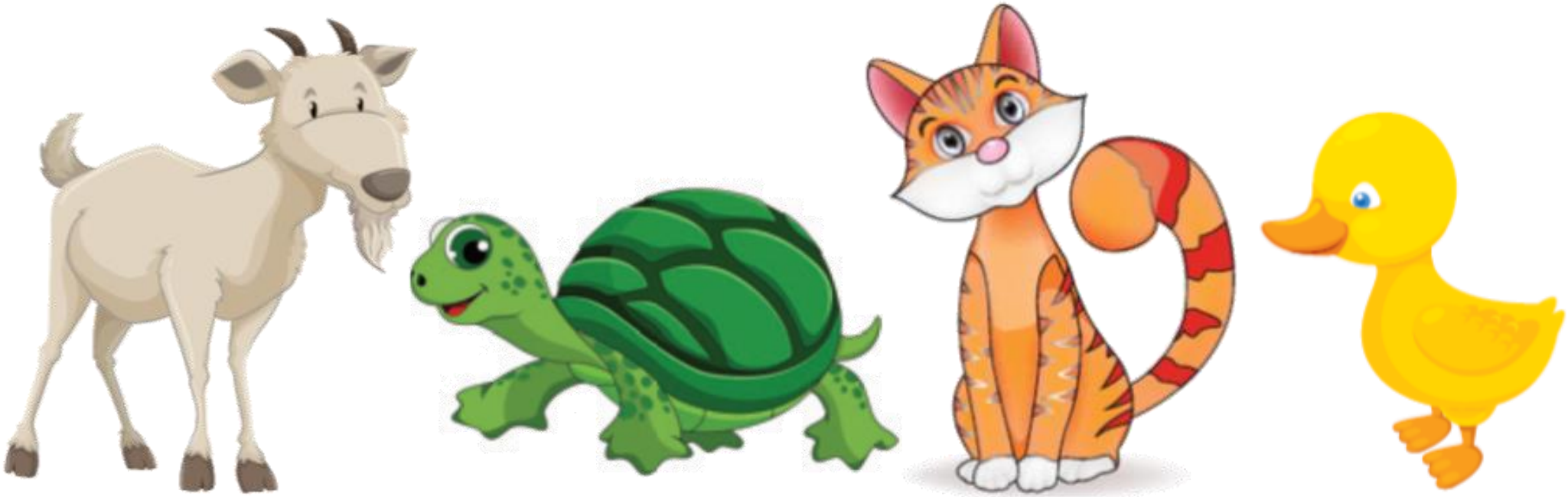

اتبع التعليمات ، و اختر الإجابة بوضع ✓

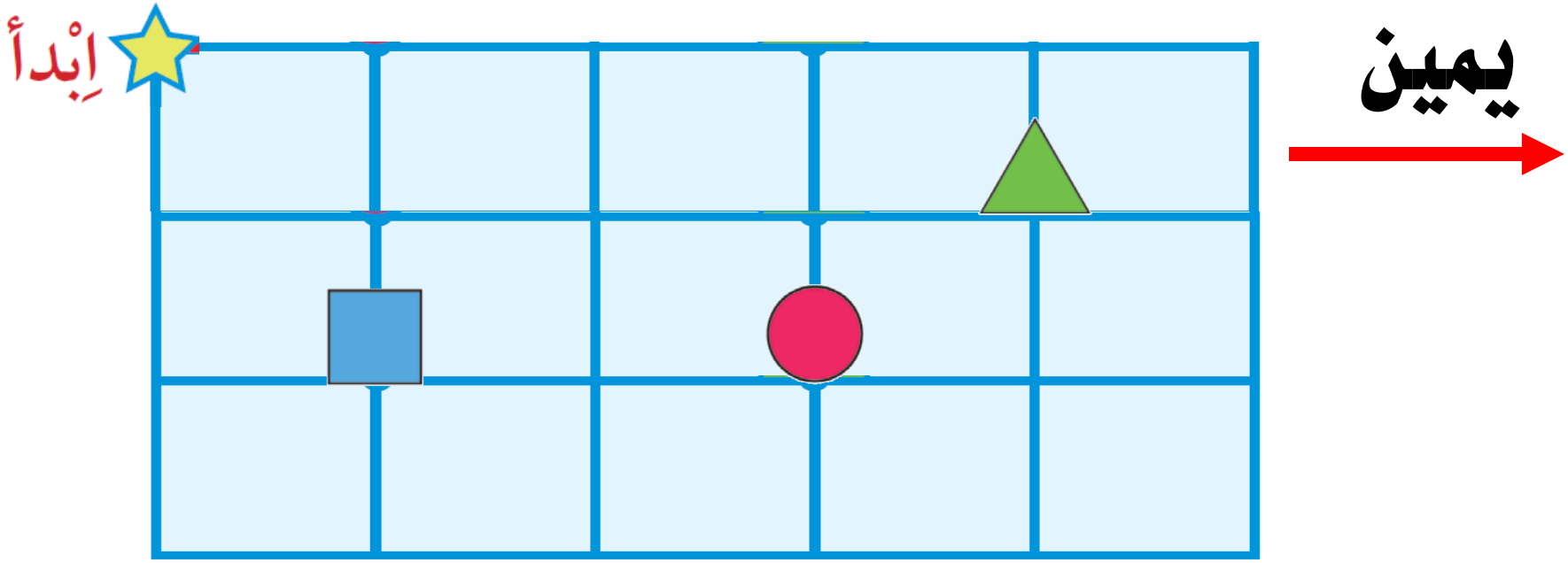

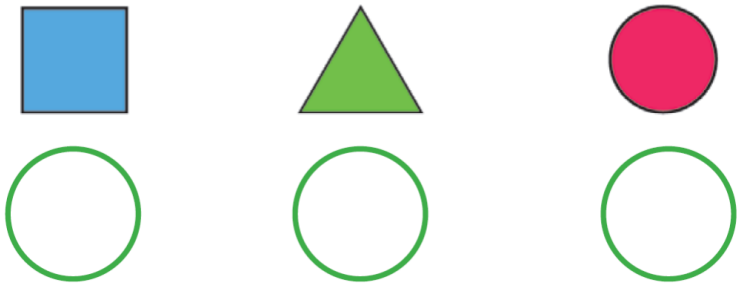

اذهب ٤ في اتجاه اليمين ثم ١ إلى الأسفل ، أنت عند :

اتبع التعليمات ، و اختر الإجابة بوضع ✓

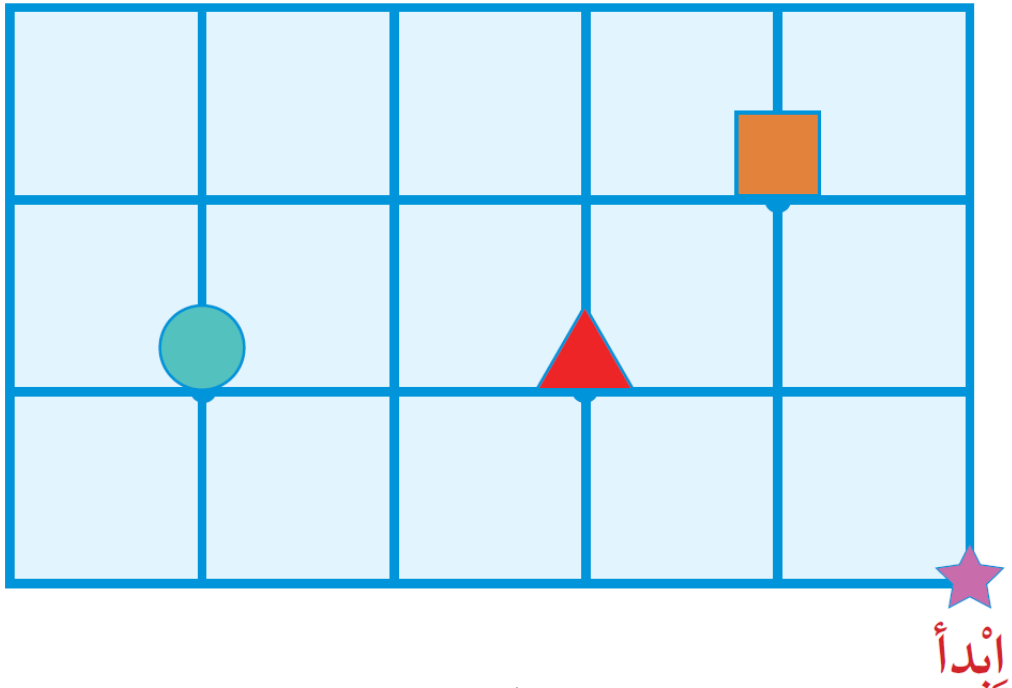

يسار

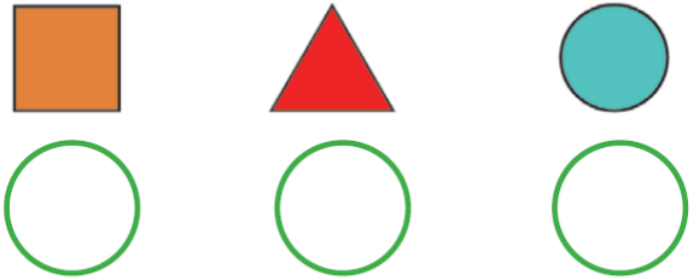

اذهب ١ في اتجاه اليسار ثم ٢ إلى الأعلى، أنت عند :

• الأنماط

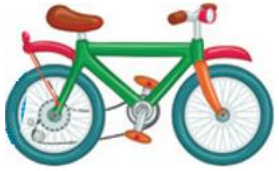

بند (١-٢)

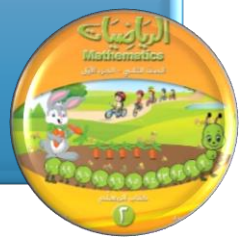

حوط الشكل الذي يكمل النمط.

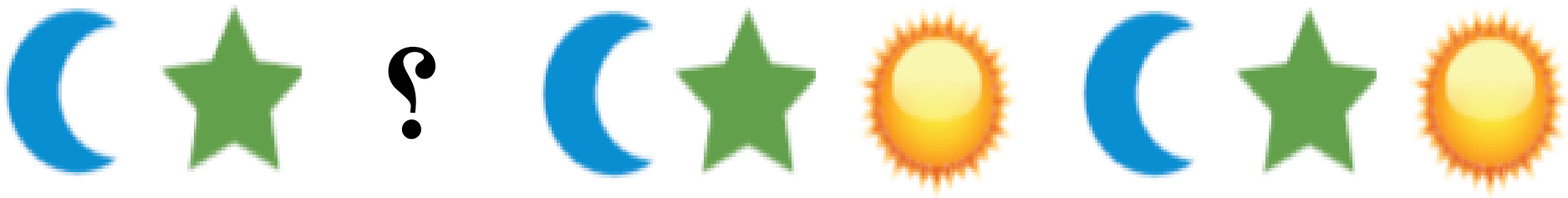

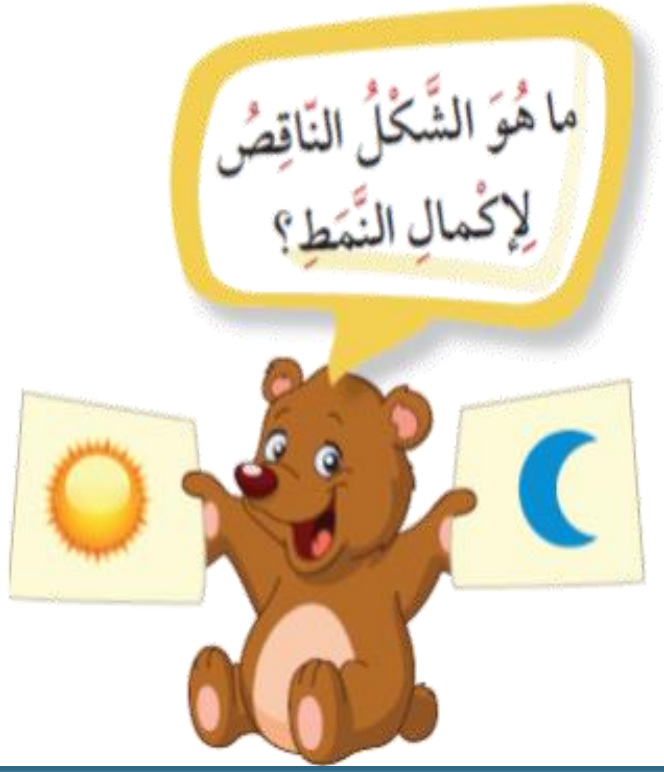

حوط الشكل الذي يكمل النمط.

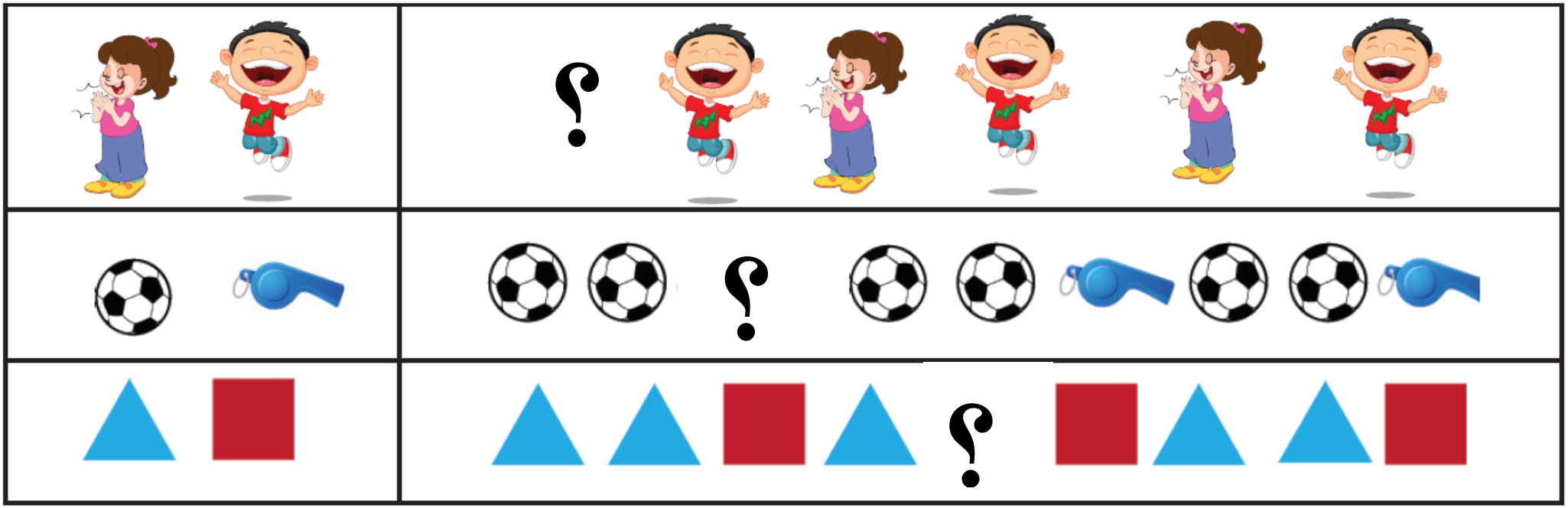

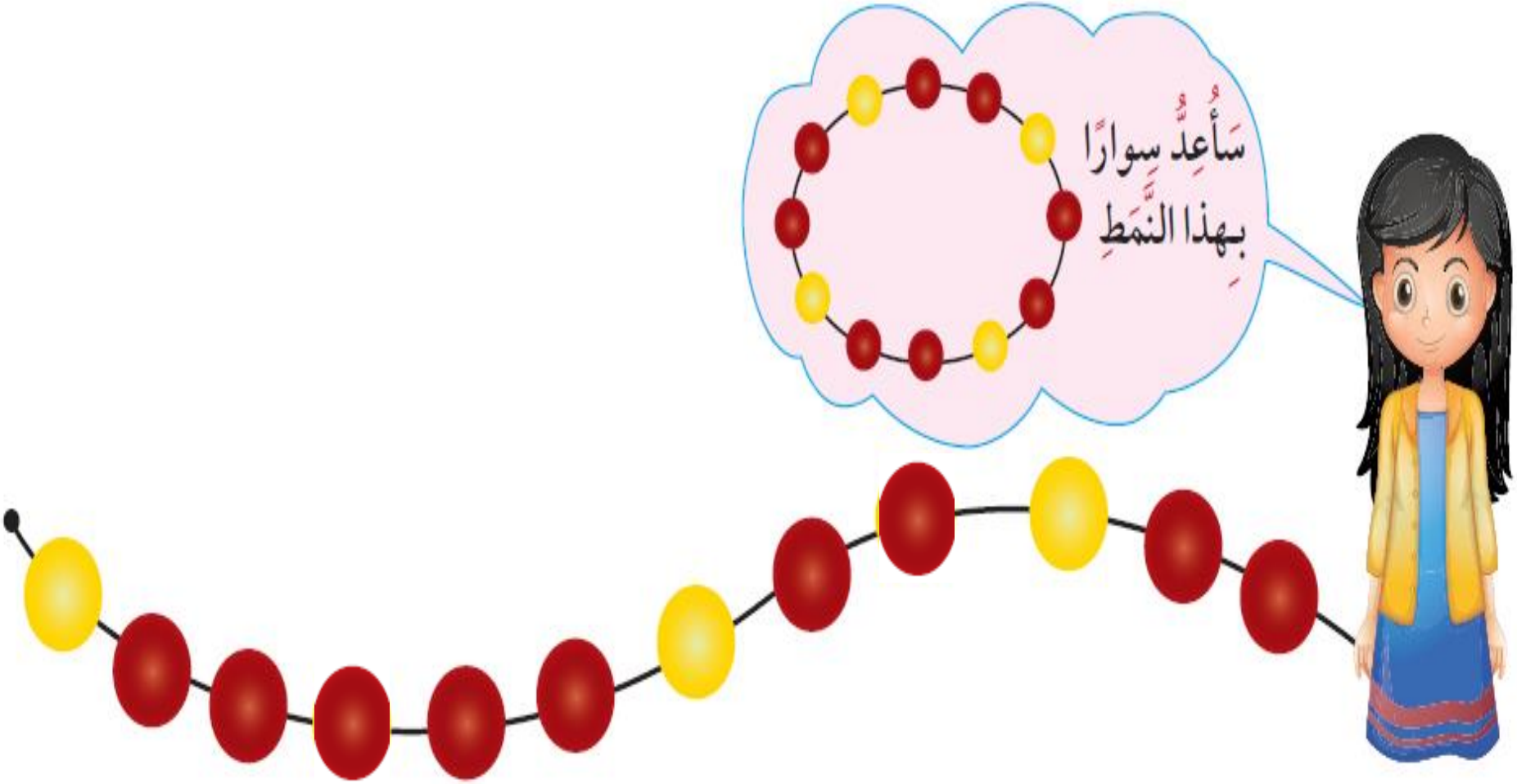

أَخْطَأَتْ سارةُ بِإِعْدادِ سِوارًا بِنَفْسِ النَّمَطِ. ساعِدْ سارةُ في تَحْديدِ الْخَطَأِ بِوَضْعِ عَلامَةِ (✗).

• التصنيف

بند (١-٣)

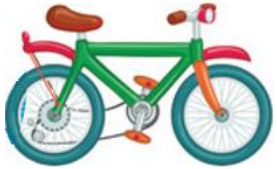

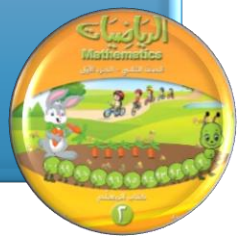

حوط الدوائر الخضراء.

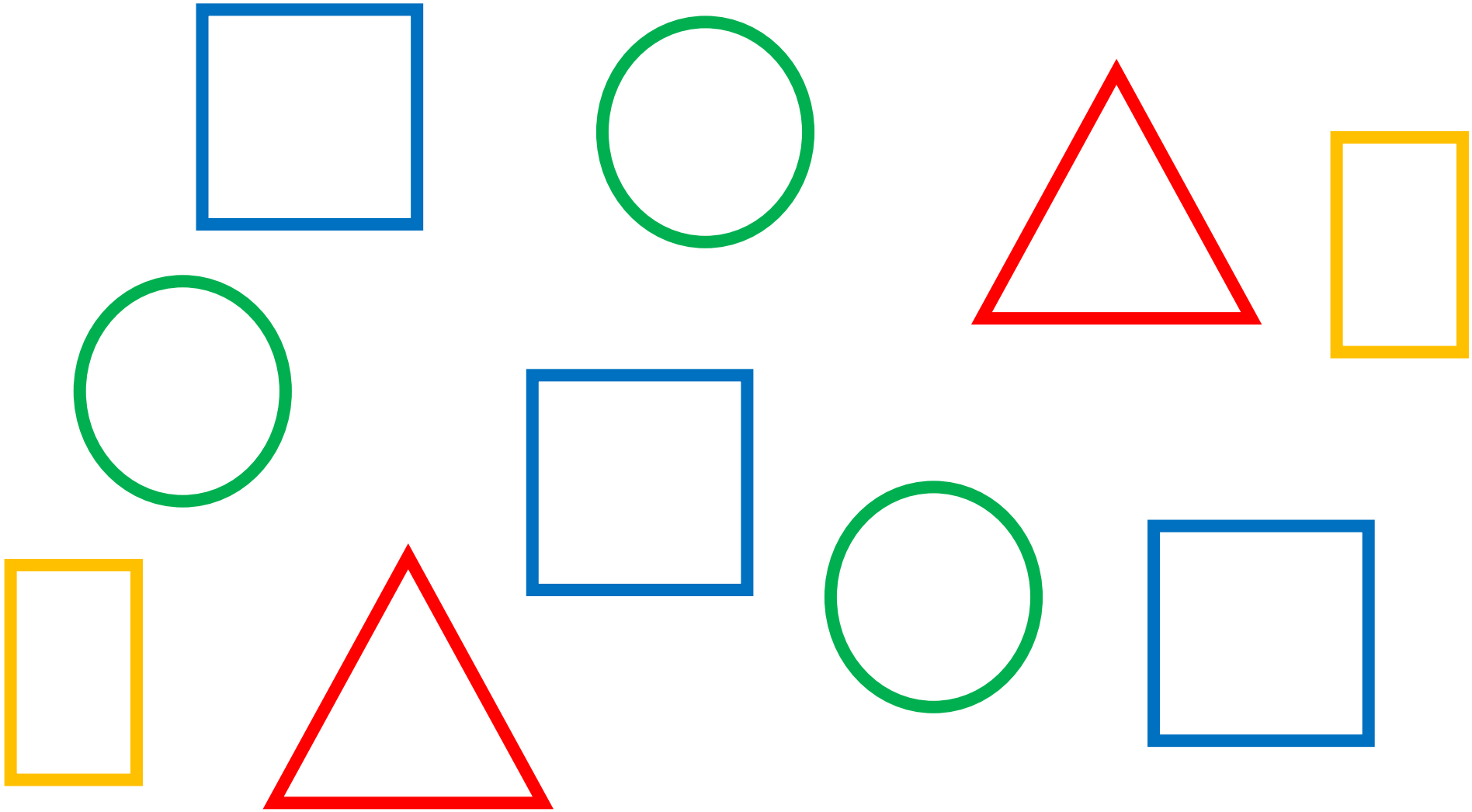

حوط الأقراص الحمراء .

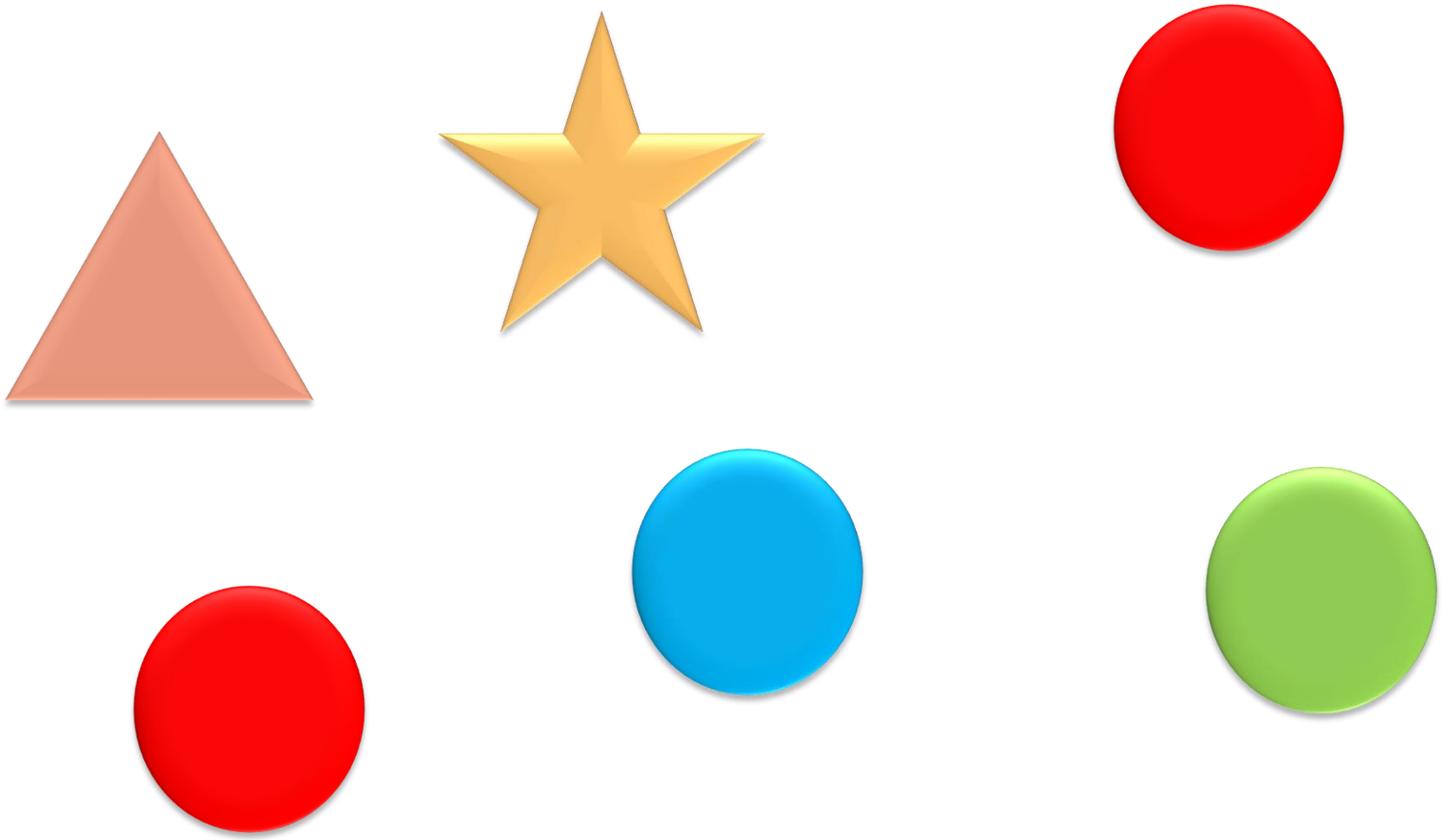

لون الكبيرة و الصغيرة

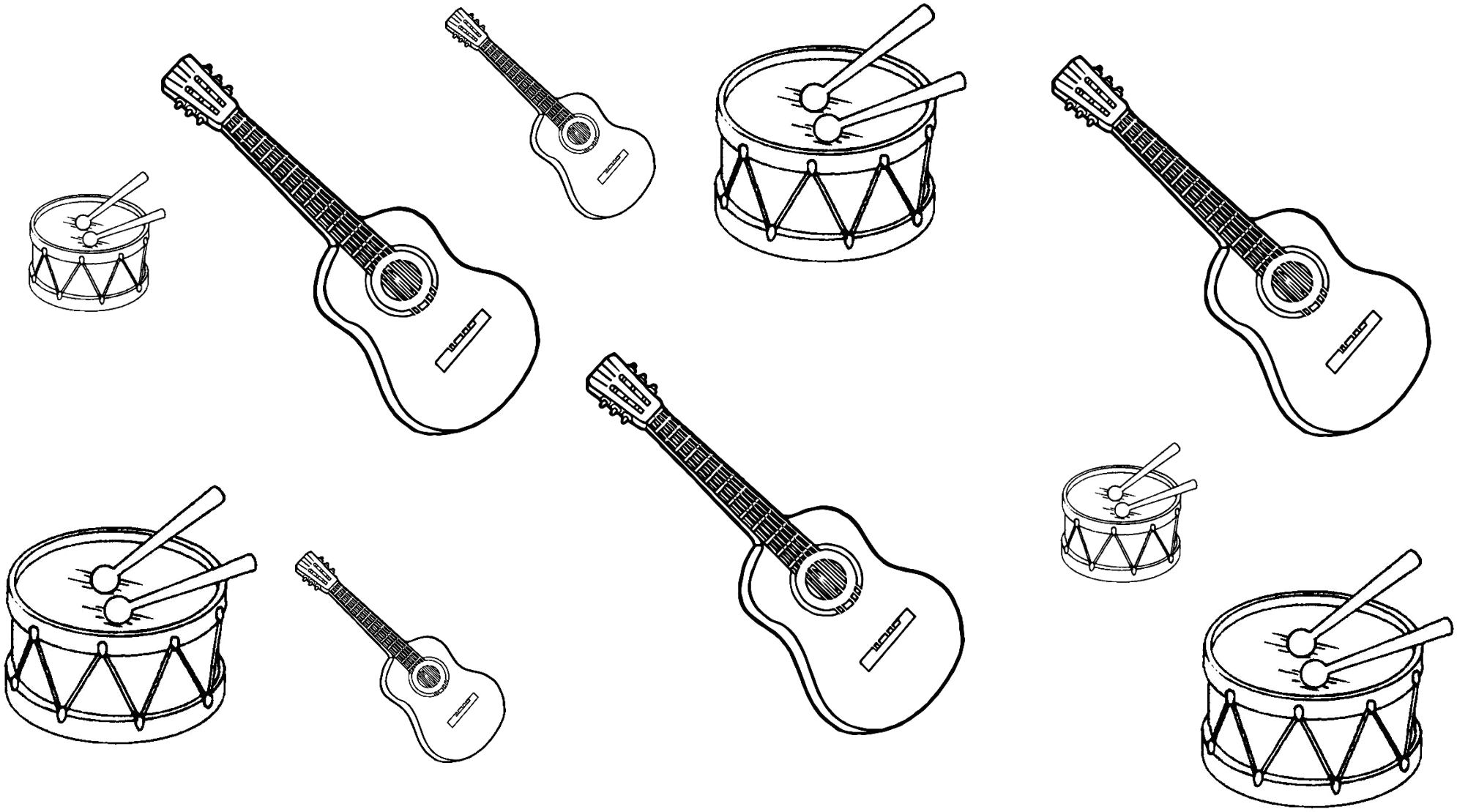

• التمثيلات البيانية

بند (١-٤)

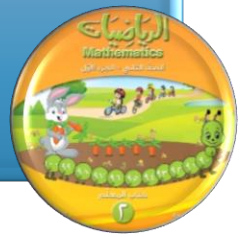

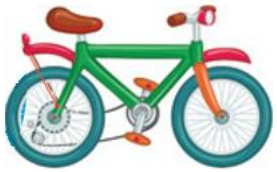

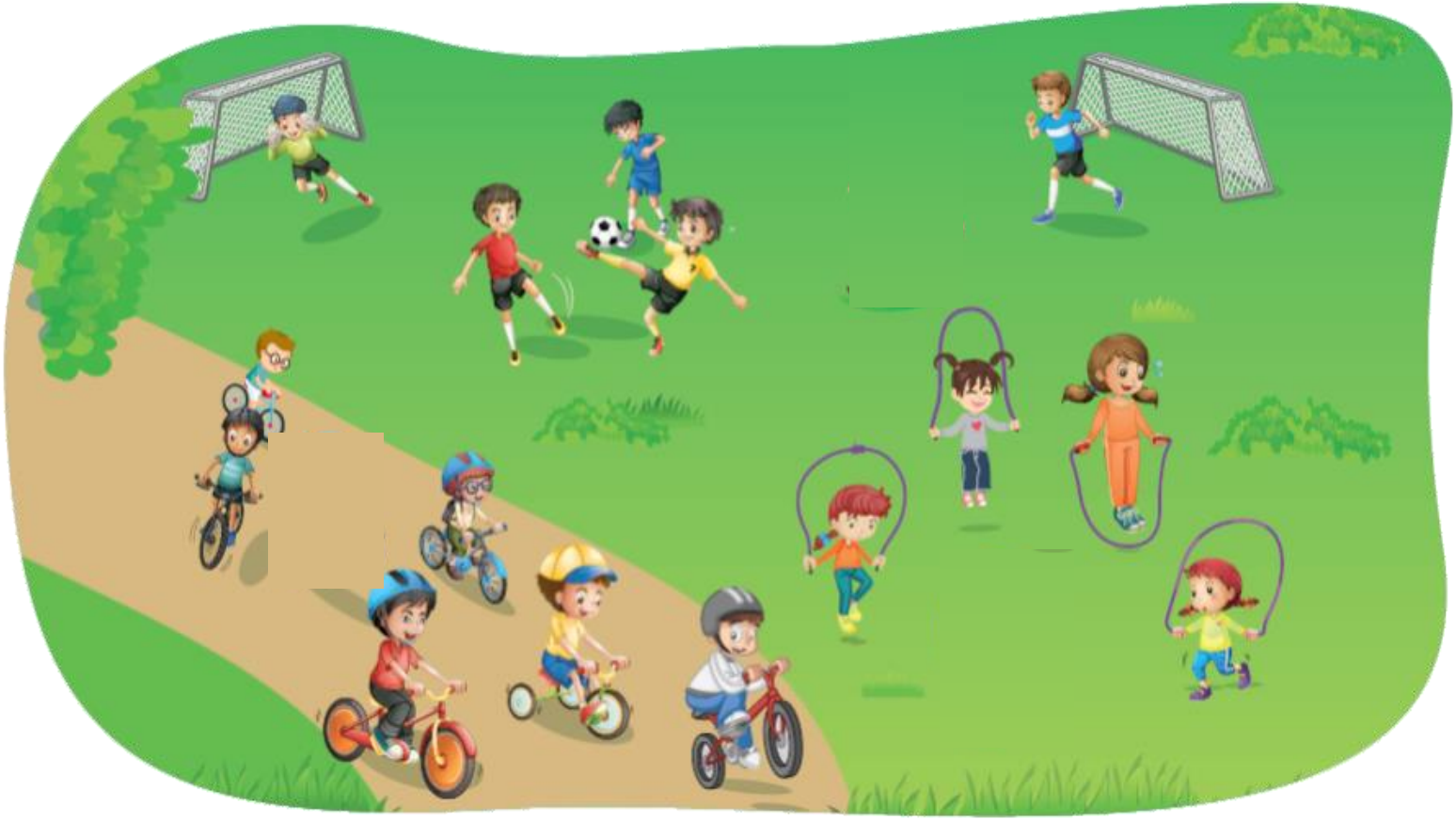

الرِّياضَةُ الْمُفَضَّلَةُ								
	٠	١	٢	٣	٤	٥	٦	٧	٨

الرياضة المفضلة	علامات العد	العدد

أجب عما يلي مستعيناً بالتمثيلات البيانية:

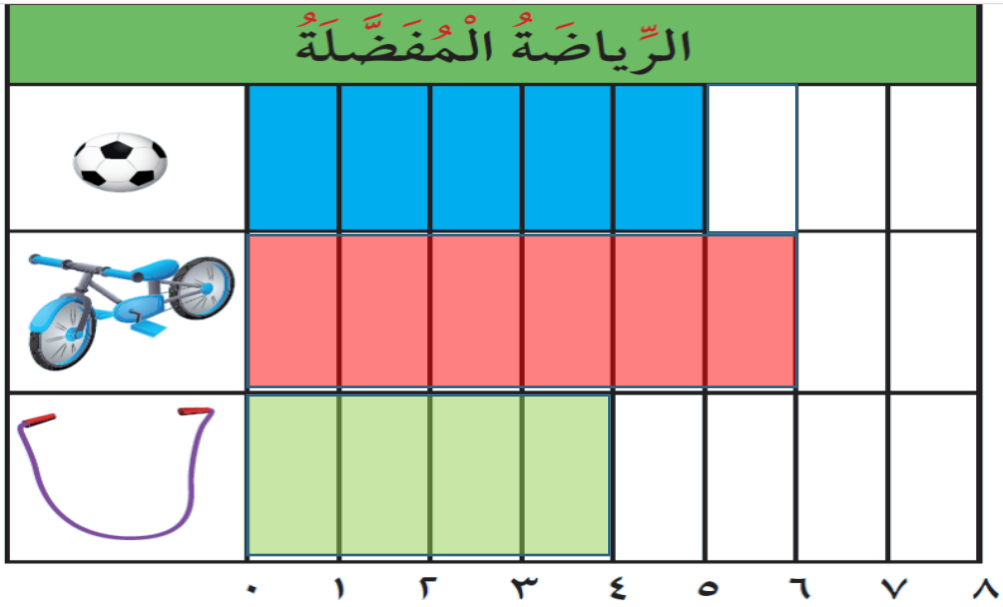

الرياضة المفضلة	علامات العد	العدد
	卌	٥
	卌 I	٦
	IIII	٤

كم عدد الأشخاص الذين يفضلون لعبة ؟ _____ شخصاً

كم عدد الأشخاص الذين يفضلون لعبة ؟ _____ شخصاً

كم عدد الأشخاص الذين يفضلون لعبة ؟ _____ شخصاً

استخدم التمثيل البياني بالصور للإجابة عن الأسئلة .

الْهِواياتُ الْمُفَضَّلَةُ	
قِراءَةُ الْقِصَصِ 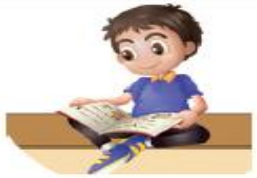	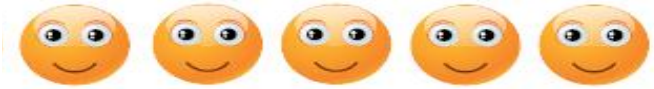
صَيْدُ السَّمْكِ 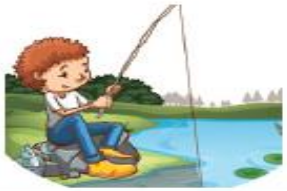	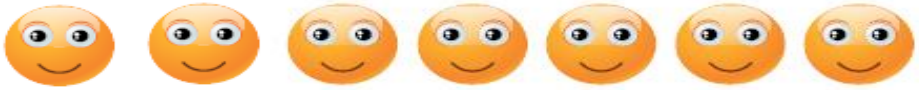
التَّمْثيلُ عَلى الْمَسْرَحِ 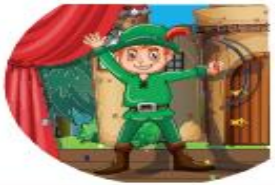	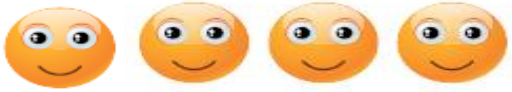

كل 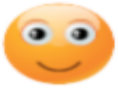 يمثل ١ متعلم

كم عدد المتعلمين الذين يفضلون هواية 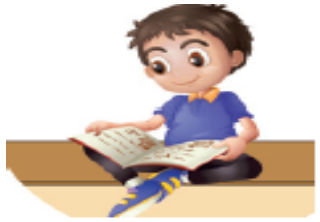 ؟ _____

أي الهوايات أكثر تفضيلاً ؟ _____

• مراجعة الوحدة الأولى

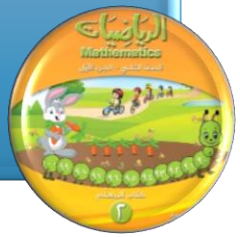

بند (١-٥)

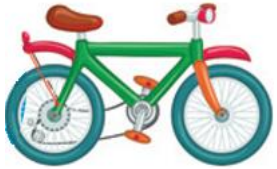

ارسم :

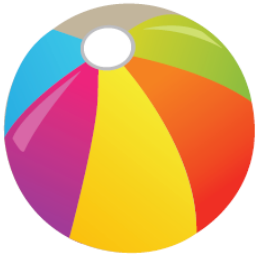

أمام

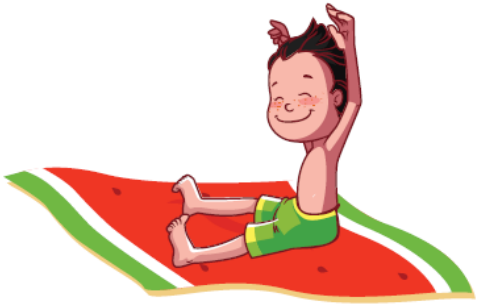

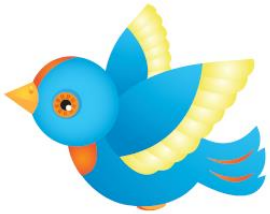

فوق

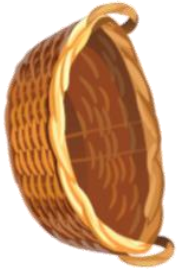

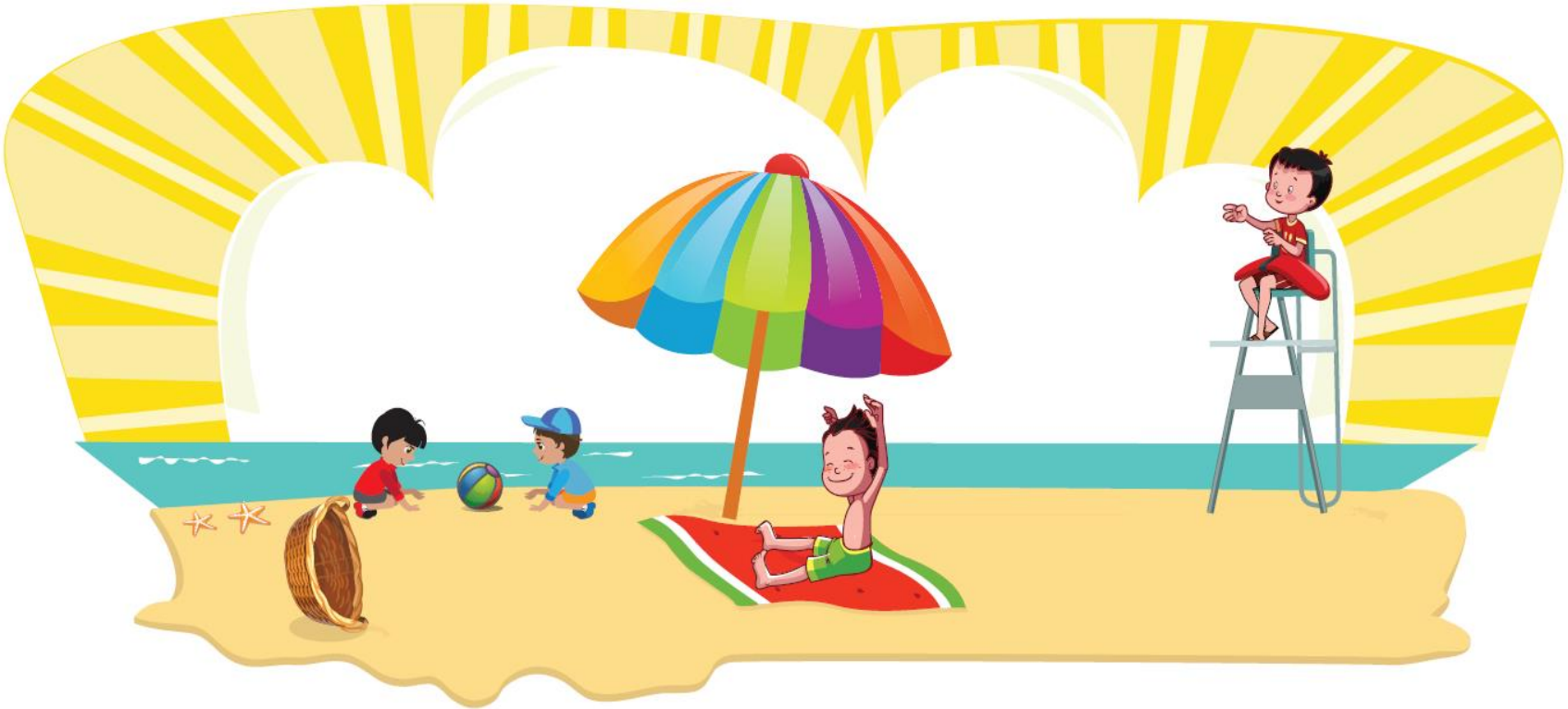

لون البنطلون ، و القميص

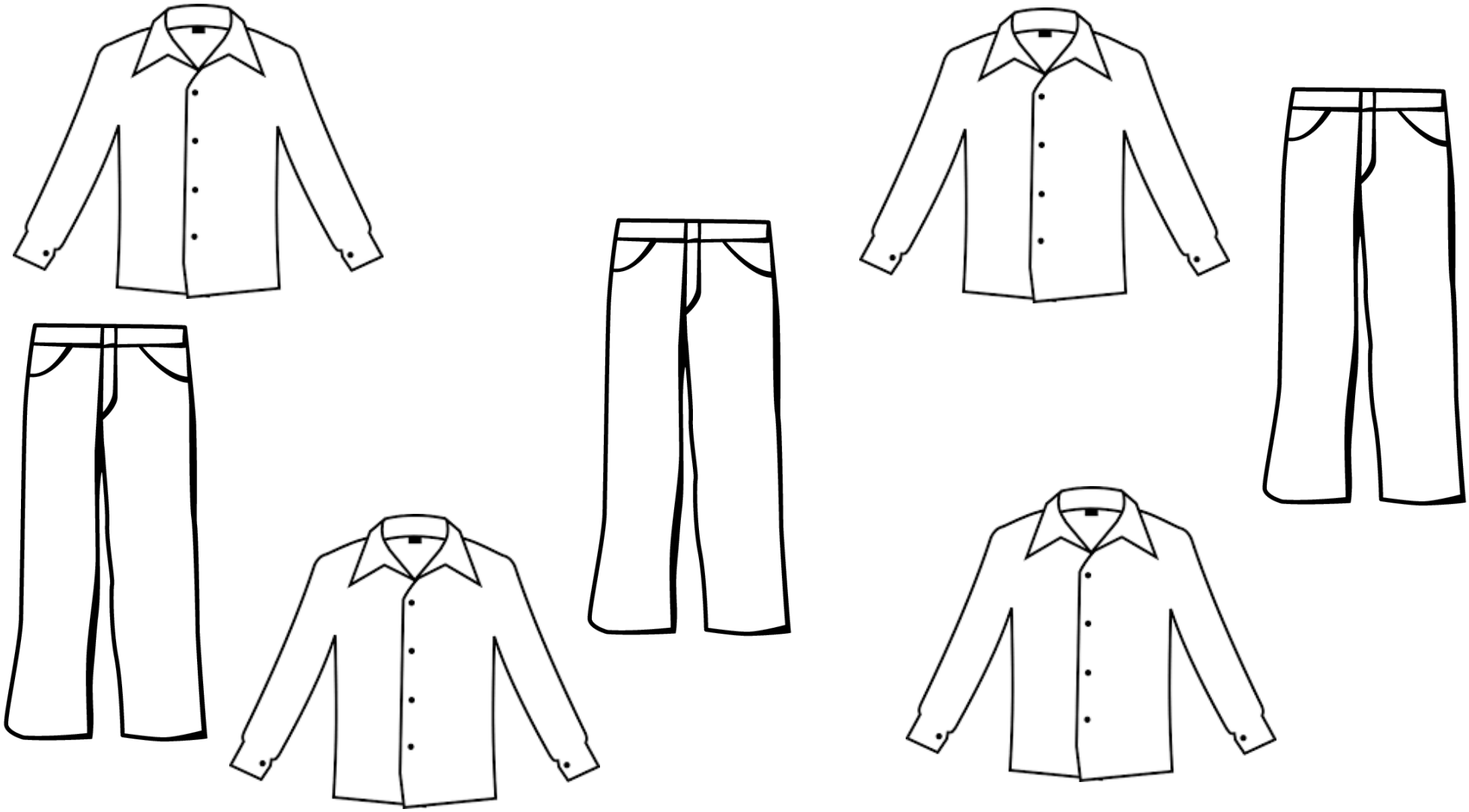

من خلال التمثيل البياني بالصور ،

اختر الإجابة الصحيحة بوضع ✓

ما اللعبة التي يحبها معظم المتعلمين ؟

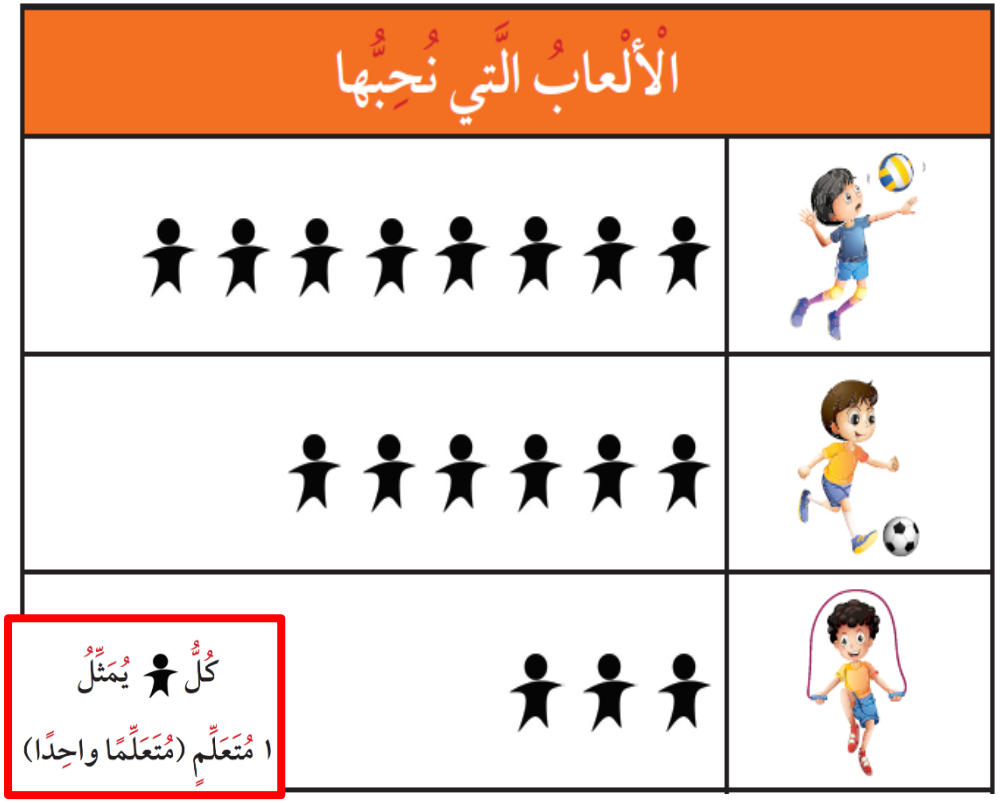

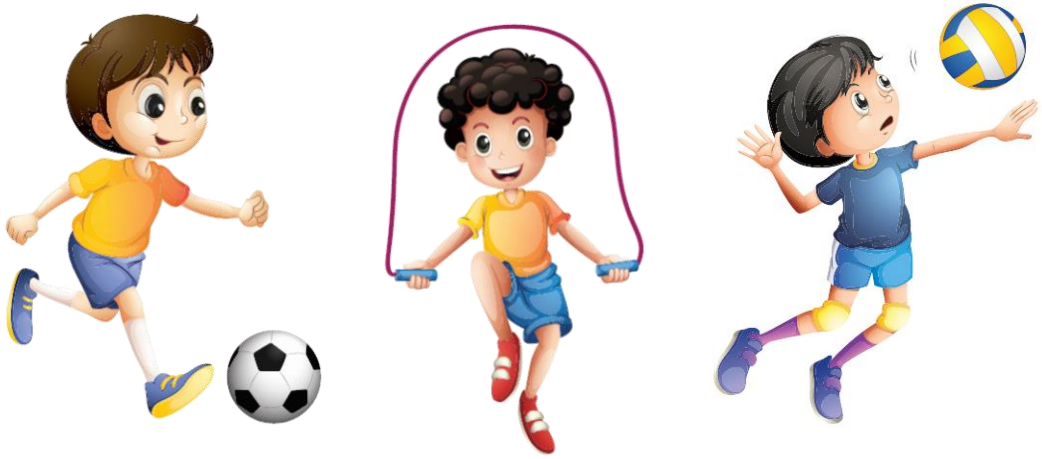

○ ○ ○

من خلال التمثيل البياني بالصور ،

اختر الإجابة الصحيحة بوضع ✓

كم عدد المتعلمين الذين يحبون 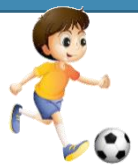 ؟

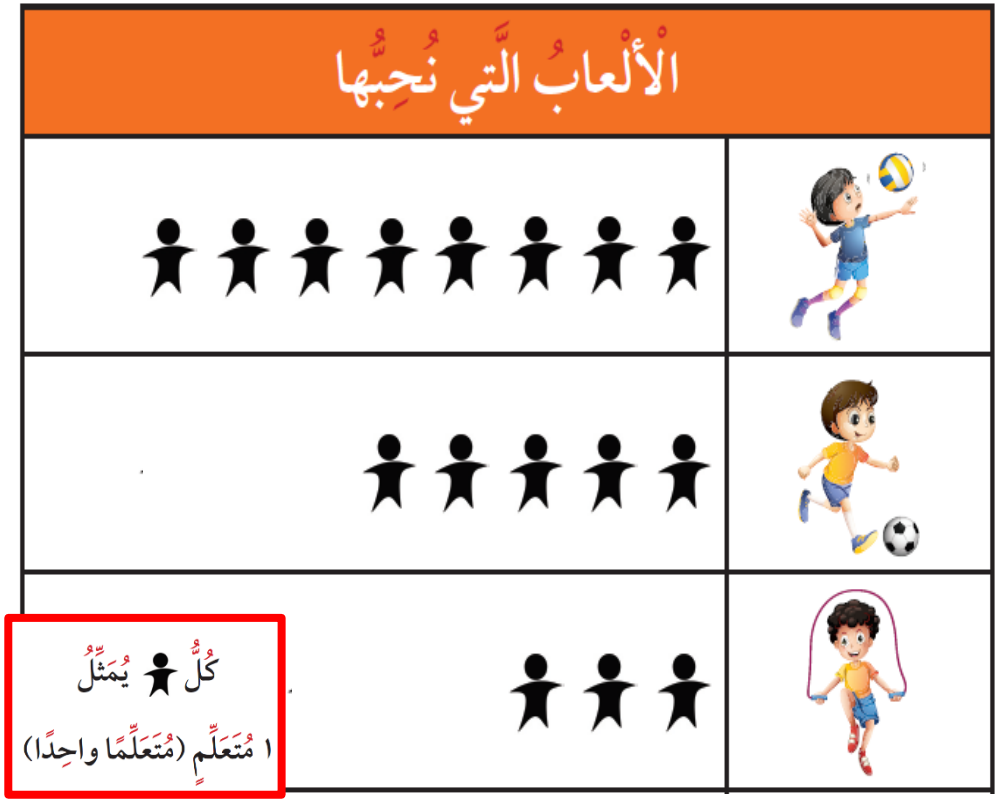

٣ ○

٥ ○

٨ ○

حوط لإكمال النمط التالي :

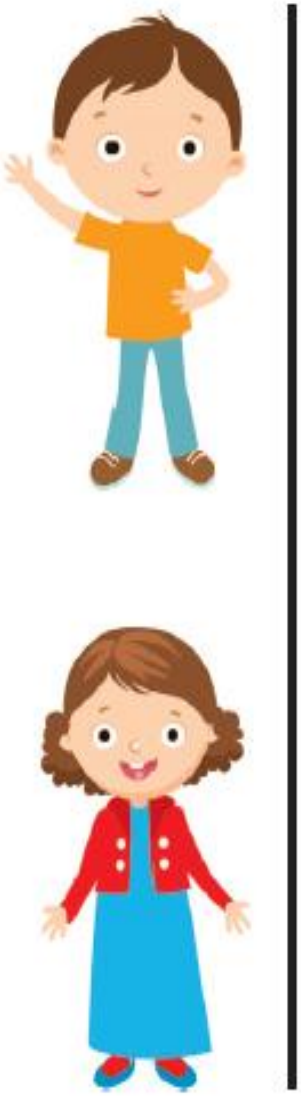

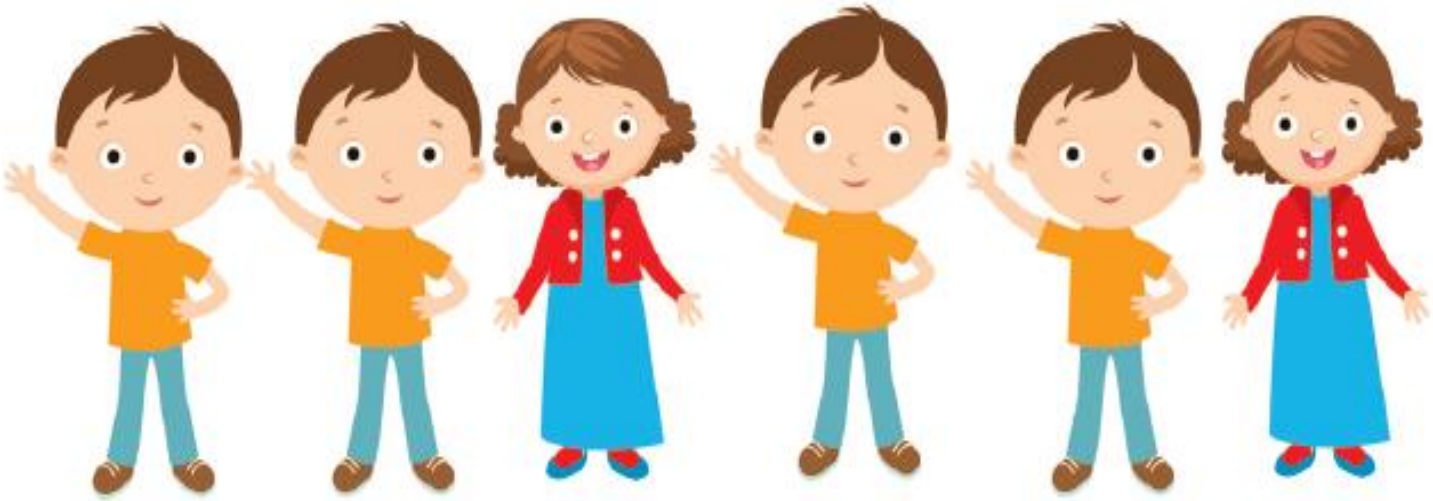

اختر الإجابة الصحيحة بوضع ✓

الشكل الذي يكمل النمط التالي :

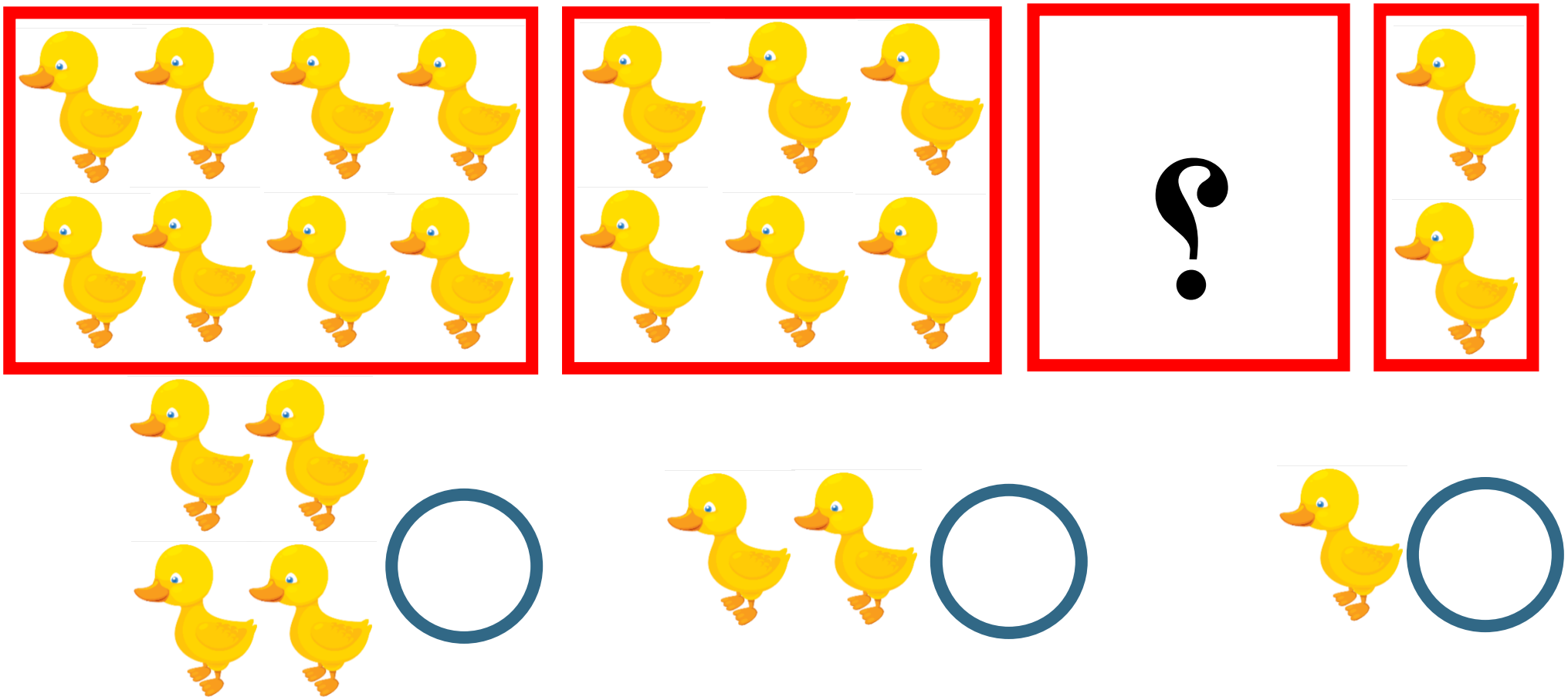

اختر الإجابة الصحيحة بوضع ✓

العدد الذي يكمل النمط :

٣٠ ٤٠ ٦٠

٧٠ ٥٠ ١٠