# الْوَحْدَةُ السّابِعَةُ

# الْأَعْدادُ الْكُلِّيَّةُ إلى الْمليارات

# Whole Numbers to Milliards

## حَقائِقُ

## Realities

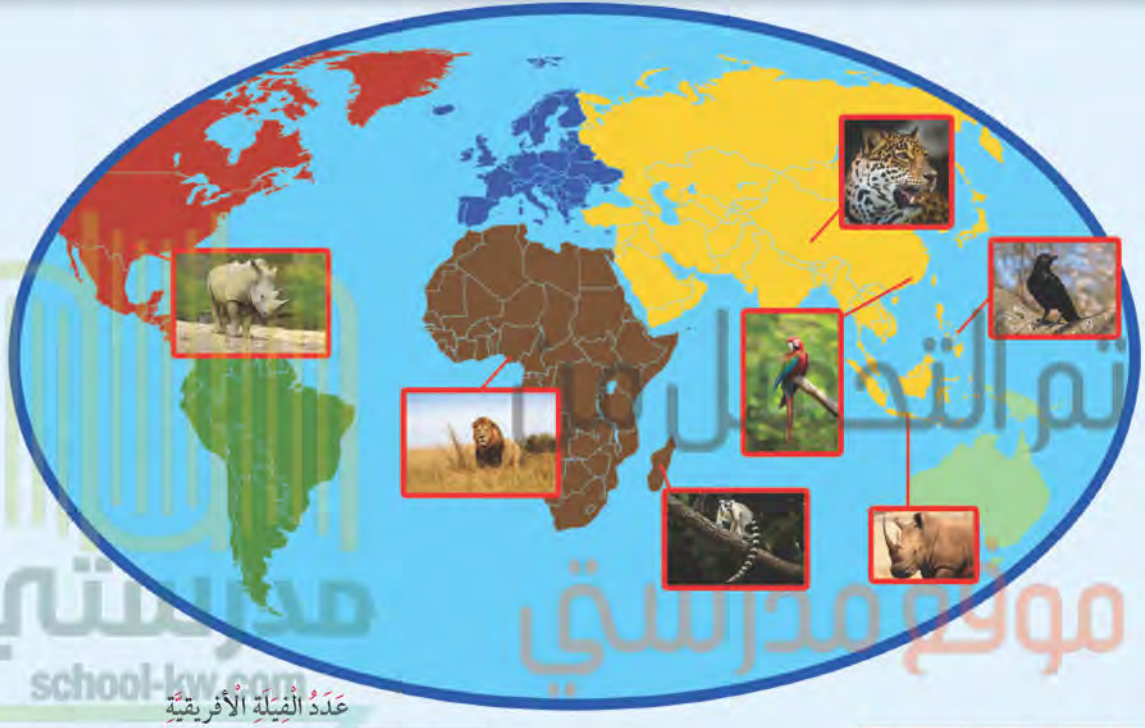

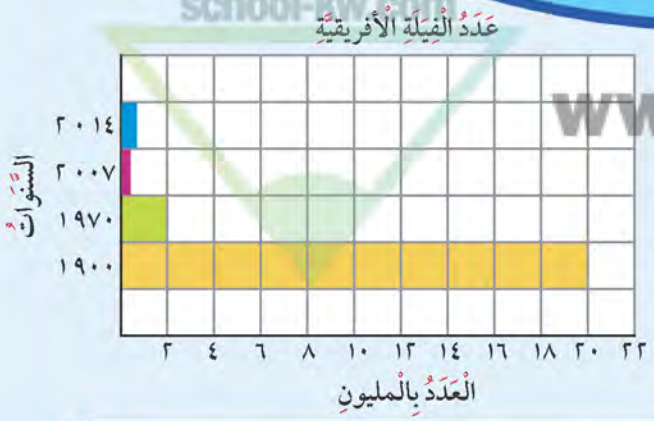


| السَّنَةُ | عَدَدُ الْفِيلَةِ الْأفريقيَّةِ |
|---|---|
| ١٩٠٠ | ٢٠ مليونًا |
| ١٩٧٠ | ٢ مليونٍ |
| ٢٠٠٧ | ٣٠٢ ألْفٍ |
| ٢٠١٤ | ٤٩٦ ألْفًا |

يَزْخَرُ كَوْكَبُ الْأَرْضِ بِحَيَواناتٍ عَديدَةٍ، بَعْضُها يوجَدُ بِأَعْدادٍ كَثيرَةٍ وَبَعْضُها مُهَدَّدٌ بِالانْقِراضِ بِسَبَبِ الصَّيْدِ الْجائِرِ أَوْ بِسَبَبِ الْجَشَعِ الْمادِّيِّ مِنْ خِلالِ اسْتِعْمالِها في الصِّناعَةِ أَوْ بِسَبَبِ تَغَيُّراتِ الْمُناخِ.

الْمُحافَظَةُ عَلى بيئَةِ كَوْكَبِ الْأَرْضِ مَسْؤولِيَّةُ الْإِنْسانِ.

تم التحميل من موقع مدرستي
www.school-kw.com

# الرِّياضِيّاتُ في الْمَنْزِلِ Maths at Home

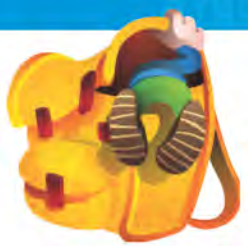

أَهْلِيَ الْأَعِزّاءَ:

سَتَتَعَلَّمُ في هذِهِ الْوَحْدَةِ قِراءَةَ وَكِتابَةَ وَتَمْثيلَ الْأَعْدادِ إلى الْمليارات، الْمُقارَنَةَ والتَّرْتيبَ، التَّقْريبَ واسْتِخدامَ الْبَياناتِ.

## مَشْروعُ الْوَحْدَةِ

### مَجَلَّةُ عالَمِ الْحَيَوانِ

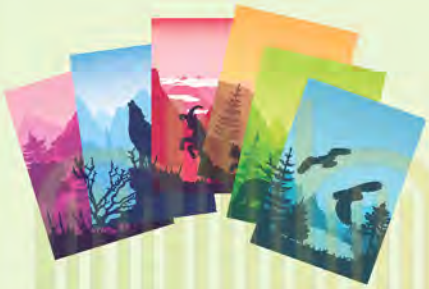

**الْأَدَواتُ الْمَطْلوبَةُ:** أَوْراقٌ مُلَوَّنَةٌ، صُوَرُ حَيَواناتٍ.

**طَريقَةُ الْعَمَلِ:**

١ يُقَسِّمُ مُتَعَلِّمو الْفَصْلِ إلى مَجْموعاتٍ.

٢ تَخْتارُ كُلُّ مَجْموعَةٍ نَوْعًا مِنْ أَنْواعِ الْحَيَواناتِ، تَضَعُ صورَةً لِهذا الْحَيَوانِ وتَجْمَعُ مَعْلوماتٍ عَنْهُ.

٣ تَكْتُبُ تَقْريرًا لا يَتَجاوَزُ الْخَمْسَةَ أَسْطُرٍ؛ يَشْمُلُ التَّقْريرُ ما يَلي:

أ مَكانُ تَواجُدِ الْحَيَوانِ.

ب عَدَدُهُ في الْعالَمِ «تَقْريبًا».

جـ أَنْواعُهُ.

د عَدَدُ السَّنَواتِ الَّتي يَعيشُها.

تَقومُ كُلُّ مَجْموعَةٍ بِاسْتِعْراضِ عَمَلِها.

**أَنْشِطَةُ الْمَشْروعِ:**

- اِقْرَأِ الْأَعْدادَ الَّتي وَرَدَتْ في التَّقْريرِ الَّذي قامَتْ مَجْموعَتُكَ بِإِعْدادِهِ.
- اِخْتَرْ عَدَدًا وَرَدَ في تَقْريرِ مَجْموعَتِكَ، واطْلُبْ مِنْ زَميلٍ لَكَ في مَجْموعَةٍ أُخْرى أَنْ يَذْكُرَ الْعَدَدَ الَّذي يَأْتي قَبْلَهُ مُباشَرَةً وَمِنْ زَميلٍ آخَرَ أَنْ يَذْكُرَ الْعَدَدَ الَّذي يَأْتي بَعْدَهُ مُباشَرَةً.
- اِخْتَرْ عَدَدًا وَرَدَ في تَقْريرِ مَجْموعَتِكَ، واطْلُبْ مِنْ مَجْموعَةٍ أُخْرى كِتابَةَ هذا الْعَدَدِ بِطُرُقٍ مُخْتَلِفَةٍ.
- قارِنْ بَيْنَ أَعْدادِ الْحَيَواناتِ في تَقْريرِ كُلِّ مَجْموعَةٍ. رَتِّبْها تَصاعُدِيًّا أَوْ تَنازُلِيًّا.
- قَرِّبْ عَدَدَ الْحَيَواناتِ في كُلِّ تَقْريرٍ إلى أَقْرَبِ عَشَرَةٍ، إلى أَقْرَبِ مِئَةٍ، إلى أَقْرَبِ أَلْفٍ.

تم التحميل من موقع مدرستي
مدرستي school-kw.com
www.school-kw.com

الدَّرْسُ ٧-١

# الْأَعْدادُ الْكُلِّيَّةُ إلى الْملايينِ

## Whole Numbers to Millions

**تَعَلَّمْ**

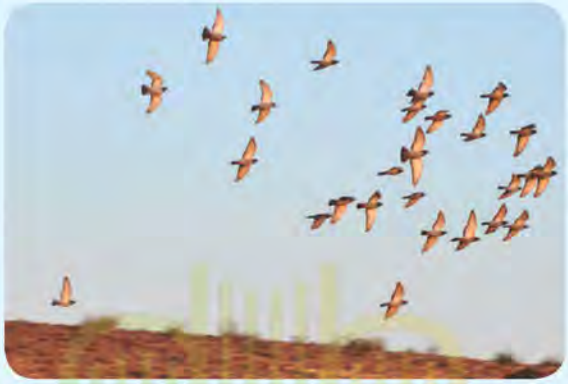

في إحْدى قَنَواتِ الشَّبَكَةِ الْعَنْكَبوتِيَّةِ، وَصَلَ عَدَدُ الْمُشاهَداتِ لِأَحَدِ الْمَقاطِعِ لِفيلمٍ عِلْمِيٍّ يَتَضَمَّنُ تَصْويرًا لِسِرْبٍ مِنْ طُيورِ الْمُطَوَّقِ إلى ٣٧٦ ٤٢١ ٥ مُشاهَدَةً.

تُساعِدُكَ الْقيمَةُ الْمَكانِيَّةُ على إدْراكِ الْعَدَدِ ٣٧٦ ٤٢١ ٥

| حَلَقَةُ الْوَحَداتِ | | | حَلَقَةُ الْأُلوفِ | | | حَلَقَةُ الْملايينِ | | |
|---|---|---|---|---|---|---|---|---|
| آحادٌ | عَشَراتٌ | مِئاتٌ | آحادٌ | عَشَراتٌ | مِئاتٌ | آحادٌ | عَشَراتٌ | مِئاتٌ |
| ٦ | ٧ | ٣ | ١ | ٢ | ٤ | ٥ | | |

وَيُمْكِنُكَ التَّعْبيرُ عَنِ الْعَدَدِ بِطُرُقٍ مُخْتَلِفَةٍ.

| | |
|---|---|
| التَّمْثيلُ بِالْمِعْدادِ | 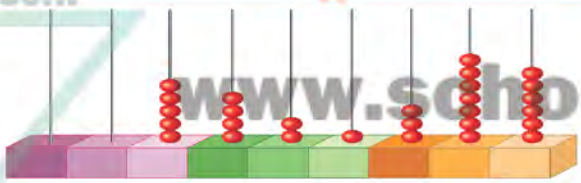 |
| رَمْزُ الْعَدَدِ | ٣٧٦ ٤٢١ ٥ |
| الاِسْمُ الْمُطَوَّلُ | ٦ + ٧٠ + ٣٠٠ + ١٠٠٠ + ٢٠٠٠٠ + ٤٠٠٠٠٠ + ٥٠٠٠٠٠٠ |
| الاِسْمُ اللَّفْظِيُّ | خَمْسَةُ ملايينَ وأَرْبَعُمِئَةٍ وَواحِدٌ وَعِشْرونَ أَلْفًا وَثَلاثُمِئَةٍ وَسِتَّةٌ وَسَبْعونَ |

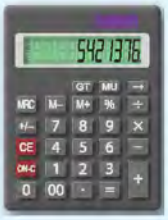

وَيُمْكِنُ التَّعْبيرُ عَنِ الْعَدَدِ بِهذِهِ الصّورَةِ:

٥ ملايينَ وَ ٤٢١ أَلْفًا وَ ٣٧٦ أَوْ ٣٧٦ + ٤٢١ أَلْفًا + ٥ ملايينَ

وَيُسَمّى الاِسْمَ الْموجَزَ لِلْعَدَدِ.

يتم التحميل من موقع مدرستي www.school-kw.com

**أُرْبُطْ** تَسْتَطيعُ اسْتِخْدامَ الْقيمَةِ الْمَكانِيَّةِ وَأَسْماءِ الْحَلَقاتِ لِتُساعِدَكَ عَلى قِراءَةِ وَكِتابَةِ أَعْدادٍ في حَلَقَةِ الْمَلايينِ.

أُنْظُرْ إلى الْعَدَدِ في لَوْحَةِ الْقيمَةِ الْمَكانِيَّةِ وَحاوِلْ أَنْ تَقْرَأَ.

| حَلَقَةُ الْوَحَداتِ | | | حَلَقَةُ الْأُلوفِ | | | حَلَقَةُ الْمَلايينِ | | |
|---|---|---|---|---|---|---|---|---|
| آحادٌ | عَشَراتٌ | مِئاتٌ | آحادٌ | عَشَراتٌ | مِئاتٌ | آحادٌ | عَشَراتٌ | مِئاتٌ |
| ٤ | ٣ | ١ | ٢ | ٧ | ٢ | ٦ | ٣ | ١ |

وَيُمْكِنُ التَّعْبيرُ عَنِ الْعَدَدِ بِطُرُقٍ مُخْتَلِفَةٍ:

| | |
|---|---|
| التَّمْثيلُ بِالْمِعْدادِ | 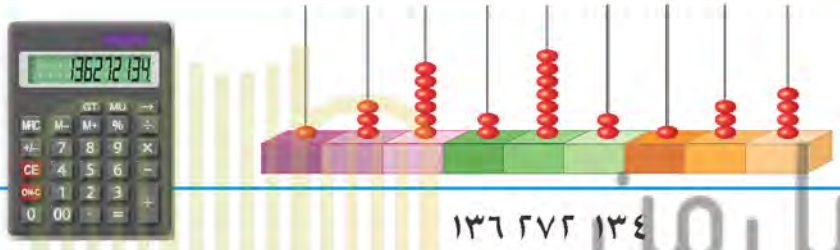 |
| رَمْزُ الْعَدَدِ | ١٣٤ ٢٧٢ ١٣٦ |
| الاِسْمُ الْمُطَوَّلُ | ٤ + ٣٠ + ١٠٠ + ٢٠٠٠ + ٧٠٠٠٠ + ٢٠٠٠٠٠ + ٦٠٠٠٠٠٠ + ٣٠٠٠٠٠٠٠ + ١٠٠٠٠٠٠٠٠ |
| الاِسْمُ اللَّفْظِيُّ | مِئَةٌ وَسِتَّةٌ وَثَلاثونَ مليونًا وَمِئَتانِ واثْنانِ وَسَبْعونَ أَلْفًا وَمِئَةٌ وَأَرْبَعَةٌ وَثَلاثونَ |
| الاِسْمُ الْموجَزُ | ١٣٦ مليونًا وَ ٢٧٢ أَلْفًا وَ ١٣٤ |

**تَعْبيرٌ شَفَهِيٌّ** ما النَّمَطُ الَّذي تُلاحِظُهُ في أَسْماءِ الْقيَمِ الْمَكانِيَّةِ في كُلِّ حَلَقَةٍ؟

تكرر نفسها آحاد ثم العشرات ثم المئات في كل حلقة

**تَمَرَّنْ** ١ أَكْمِلْ.

| | | | | | |
|---|---|---|---|---|---|
| أ | ١٥٢٤ ١١٦ | ١٥٢٤ ١١٧ | ١٥٢٤ ١١٨ | ١٥٢٤١١٩ | ١٥٢٤١٢٠ | ١٥٢٤١٢١ |
| ب | ٩٩٢٨٣٦١ | ٩٩٢٨٤٦١ | ٩٩٢٨٥٦١ | ٩٩٢٨٦٦١ | ٩٩٢٨٧٦١ | ٩٩٢٨٨٦١ |

٢ أُكْتُبْ رَمْزَ الْعَدَدِ.

أ ثَمانِمِئَةٍ وَعِشْرونَ مليونًا وَثَلاثُمِئَةِ أَلْفٍ وَأَرْبَعُمِئَةٍ وَأَرْبَعونَ ٨٢٠٣٠٠٤٠٠

ب ٢٠٠٠٠٠٠٠٠ + ١٠٠٠٠٠٠ + ٧٠٠٠٠٠ + ٩٠٠٠٠ + ٥٠٠٠ ٢٠١٧٩٥٠٠٠

جـ ٤ ملايينَ + ٤ آلافٍ + ٤ ٤٠٠٤٠٠٤

تم التحميل من موقع مدرستي www.school-kw.com

٣ أُكْتُبِ الاِسْمَ اللَّفْظِيَّ لِلْعَدَدِ ٢٧ ١٠٠ ٨٥٥

سبعة وعشرون مليون ومئة ألف وثمانمئة وخمسة وخمسون

٤ أُكْتُبِ الاِسْمَ الْمُطَوَّلَ لِلْعَدَدِ ٥٠٠ ١٠٢ ٦١٣

٣ + ١٠ + ٦٠٠ + ٢٠٠٠ + ١٠٠٠٠٠٠ + ٥٠٠٠٠٠٠٠٠

٥ أُكْتُبِ الاِسْمَ الْموجَزَ لِلْعَدَدِ ٢٠٩ ٠٠٨ ٢٠٠

٢٠٩ ملايين و ٨ ألوف و ٢٠٠

٦ في أيِّ عَدَدٍ يَكونُ لِلرَّقْمِ ٤ قيمَةٌ مَكانِيَّةٌ أكْبَرُ: ١١٥ ٤٦٠ ٧٢ أمْ ٤ ٣٢٠ ٠٠٠؟ فَسِّرْ إجابَتَكَ.

في العدد ٤٣٢٠٠٠٠ لأن ٤٠٠٠٠٠٠ > ٤٠٠٠٠٠

٧ كَتَبَتْ شَيْخَةُ رَمْزَ الْعَدَدِ سَبْعَةِ ملايينَ وَثَلاثِمِئَةِ أَلْفٍ وَواحِدٍ وَعِشْرينَ بِهذا الشَّكْلِ ٧٣٠ ٠٢١.

ما الْخَطَأُ الَّذي وَقَعَتْ فيهِ؟ صَحِّحْهُ. يجب ان تكون اصفارا في كل منزلة الآحاد والعشرات في حلقة الألوف

٨ حَوِّطِ الْأَعْدادَ الْفَرْدِيَّةَ فيما يَلي:

تَذَكَّرْ الْعَدَدُ الزَّوْجِيُّ آحادُهُ: ٠ أَوْ ٢ أَوْ ٤ أَوْ ٦ أَوْ ٨
الْعَدَدُ الْفَرْدِيُّ آحادُهُ: ١ أَوْ ٣ أَوْ ٥ أَوْ ٧ أَوْ ٩

٢٤ ١١٣ ١٧٥ ٧٩٦٠٣٤٠ ٢٥٤٠٠٤٠٣٨ ٨٠٦٤٢٩

٩

**مَفاتيحُ لِحَلِّ اللُّغْزِ الْعَدَدِيِّ**

الْعَدَدُ أَصْغَرُ مِنْ ٥٠٠٠

كُلُّ رَقْمٍ في الْعَدَدِ رَقْمٌ زَوْجِيٌّ. كُلُّ الْأَرْقامِ مُخْتَلِفَةٌ.

ما أَكْبَرُ عَدَدٍ يُمْكِنُ تَكْوينُهُ بِاسْتِعْمالِ الْمَفاتيحِ الثَّلاثَةِ أَعْلاهُ؟ ٤٨٦٢

١٠ تَقْييمٌ ذاتِيٌّ اِخْتَرِ الْإِجابَةَ الصَّحيحَةَ بِوَضْعِ ✓.

رَمْزُ الْعَدَدِ خَمْسَةٍ وَسِتّينَ مليونًا وَمِئَتَيْنِ وَواحِدِ أَلْفٍ هُوَ

٦٥٢١٠٠٠ ○ ٦٥٠٠٠٢٠١ ○ ٦٥٢٠١٠٠٠ ● ١٠٠٢٠٠٠٦٥ ○

موقع مدرستي school-kw.com www.school-kw.com

الدَّرْسُ ٧-٢

# الْأَعْدادُ الْكُلِّيَّةُ إلى الْمليارات

## Whole Numbers to Milliards

**تَعلَّمْ**

بَلَغَ عَدَدُ سُكّانِ جُمْهورِيَّةِ الصّينِ الشَّعْبِيَّةِ ١٣٧٣ ٥٤١ ٢٧٨ نَسَمَةً بِحَسَبِ إحْصائِيَّةِ ٢٠١٦ م.

تُساعِدُكَ الْقيمَةُ الْمَكانِيَّةُ عَلى إدْراكِ الْعَدَدِ ١٣٧٣ ٥٤١ ٢٧٨

١ مليارٍ = ١٠٠٠٠٠٠٠٠٠

| حَلَقَةُ الْوَحَداتِ | | | حَلَقَةُ الْأُلوفِ | | | حَلَقَةُ الْمَلايينِ | | | حَلَقَةُ الْمليارات | | |
|---|---|---|---|---|---|---|---|---|---|---|---|
| آحادٌ | عَشَراتٌ | مِئاتٌ | آحادٌ | عَشَراتٌ | مِئاتٌ | آحادٌ | عَشَراتٌ | مِئاتٌ | آحادٌ | عَشَراتٌ | مِئاتٌ |
| ٨ | ٧ | ٢ | ١ | ٤ | ٥ | ٣ | ٧ | ٣ | ١ | | |

وَيُمْكِنُ التَّعْبيرُ عَنِ الْعَدَدِ بِعِدَّةِ طُرُقٍ:

| | |
|---|---|
| رَمْزُ الْعَدَدِ | ١٣٧٣ ٥٤١ ٢٧٨ |
| الاِسْمُ الْمُطَوَّلُ | ١٠٠٠٠٠٠٠٠٠ + ٣٠٠٠٠٠٠٠٠ + ٧٠٠٠٠٠٠٠٠ + ٣٠٠٠٠٠٠٠ + ٥٠٠٠٠٠ + ٤٠٠٠٠ + ١٠٠٠ + ٢٠٠ + ٧٠ + ٨ |
| الاِسْمُ اللَّفْظِيُّ | مليارٌ وَثَلاثُمِئَةٍ وَثَلاثَةٌ وَسَبْعونَ مليونًا وَخَمْسُمِئَةٍ وَواحِدٌ وَأَرْبَعونَ أَلْفًا وَمِئَتانِ وَثَمانِيَةٌ وَسَبْعونَ |
| الاِسْمُ الْموجَزُ | مليارٌ وَ ٣٧٣ مليونًا وَ ٥٤١ أَلْفًا وَ ٢٧٨ |

**أُرْبُطْ** بَلَغَ احْتِياطِيُّ الْمَمْلَكَةِ الْعَرَبِيَّةِ السُّعودِيَّةِ مِنَ النِّفْطِ ٢٦٧ ٤٤٤ ٢٦٥ ٤٤٤ بِرْميلًا في عامِ ٢٠١٦ م. تُساعِدُكَ الْقيمَةُ الْمَكانِيَّةُ عَلى إدْراكِ الْعَدَدِ.

| حَلَقَةُ الْوَحَداتِ | | | حَلَقَةُ الْأُلوفِ | | | حَلَقَةُ الْمَلايينِ | | | حَلَقَةُ الْمليارات | | |
|---|---|---|---|---|---|---|---|---|---|---|---|
| آحادٌ | عَشَراتٌ | مِئاتٌ | آحادٌ | عَشَراتٌ | مِئاتٌ | آحادٌ | عَشَراتٌ | مِئاتٌ | آحادٌ | عَشَراتٌ | مِئاتٌ |
| ٤ | ٤ | ٤ | ٥ | ٦ | ٢ | ٤ | ٤ | ٤ | ٧ | ٦ | ٢ |

أَكْمِلْ.

| | |
|---|---|
| رَمْزُ الْعَدَدِ | ٢٦٧ ٤٤٤ ٢٦٥ ٤٤٤ |
| الاِسْمُ الْمُطَوَّلُ | ٤ + ٤٠ + ٤٠٠ + ٥٠٠٠ + ٦٠٠٠٠ + ٢٠٠٠٠٠ + ٤٠٠٠٠٠٠ + ٤٠٠٠٠٠٠٠٠ + ٧٠٠٠٠٠٠٠٠٠ + ٦٠٠٠٠٠٠٠٠٠٠ + ٢٠٠٠٠٠٠٠٠٠٠٠ |
| الاِسْمُ اللَّفْظِيُّ | مئتان وسبعة وستون مليارًا وأربعمئة واربعة واربعون مليونًا ومئتان وخمسة وستون ألف واربعمئة واربعة واربعون |
| الاِسْمُ الْموجَزُ | ٢٦٧ مليارًا و٤٤٤ مليونًا و ١٦٥ ألفًا و٤٤٤ |

تم التحميل من
school-kw.com

**تَعْبيرٌ شَفَهِيٌّ** سَمِّ الْمَنْزِلَةَ الَّتي يوجَدُ فيها الرَّقْمُ ٧ في الْعَدَدِ ٥٧١٠٠٠٤٠٠٠٠٠٠

**تَمَرَّنْ** ١ أُكْتُبْ رَمْزَ الْعَدَدِ.

أ خَمْسَةٌ وَعِشْرونَ مليارًا وَسِتُّمِئَةٍ وَواحِدٌ وَثَمانونَ مليونًا وَثَلاثُمِئَةٍ وَخَمْسَةٌ وَعِشْرونَ أَلْفًا وَمِئَةٌ وَخَمْسَةٌ

٢٥٦٨١٣٢٥١٠٥

ب ٩٦٨ مليارًا وَ ٣٤٠ مليونًا وَ ٥٧١ أَلْفًا وَ ١٢٥ ٩٦٨ ٣٤٠ ٥٧١ ١٢٥

جـ ٤٠٠٠٠٠٠٠٠٠ + ٥٠٠٠٠ + ١٠٠٠ ٤٠٠٠ ٠٥١٠٠٠

٢ أُكْتُبِ الاِسْمَ اللَّفْظِيَّ لِلْعَدَدِ ٥٠٠٥٠٠٠١٠٠ خمسون مليارًا و ٥٠ مليونًا ومئة

٣ أُكْتُبِ الاِسْمَ الْمُطَوَّلَ لِلْعَدَدِ ٤٠٠٠٢٠٠٠٥٠٠ ٤٠٠٠٠٠٠٠٠٠ + ٢٠٠٠٠٠٠ + ٥٠

٤ أُكْتُبِ الاِسْمَ الْموجَزَ لِلْعَدَدِ ٦٤٩٠٠٠٠٠١٠ ٦٤ مليارًا و ٩٠٠ مليون و ١٠

٥ كَمْ مليارًا في الْعَدَدِ ٢٣٦٠٤١٩٨٥٧٦٣؟ ٢٣٦ مليارًا

٦ أُكْتُبْ رَمْزَ أَكْبَرِ عَدَدٍ مُكَوَّنٍ مِنْ ٨ أَرْقامٍ دونَ تَكْرارِ أيِّ رَقْمٍ. ٩٨٧٦٥٤٣٢
ما الرَّقْمُ الَّذي وَضَعْتَهُ في مَنْزِلَةِ عَشَراتِ الْأُلوفِ؟ الرقم ٦ في منزلة عشرات الألوف

٧ أُكْتُبْ رَمْزَ الْعَدَدِ السّابِقِ مُباشَرَةً والْعَدَدِ التّالي مُباشَرَةً:

| | | |
|---|---|---|
| أ ١٣٢٥٠٠٤٩٨ | ١٣٢ ٥٠٠ ٤٩٩ | ١٣٢٥٠٠٥٠٠ |
| ب ٩٩٩ ٩٩٩ ٩٩٩ | ١٠٠٠٠٠٠٠٠٠ | ١٠٠٠ ٠٠٠ ٠٠١ |

٨ **تَقْييمٌ ذاتِيٌّ** ظَلِّلْ ✓ إذا كانَتِ الْعِبارَةُ صَحيحَةً، وَظَلِّلْ ✗ إذا كانَتِ الْعِبارَةُ خَطَأً.

أ مليارٌ = ١٠٠٠ مليونٍ ✓ ✗

ب الرَّقْمُ ٩ في الْعَدَدِ ٥٩٠٠٠١٣٠٠٦ يَقَعُ في حَلَقَةِ الْمَلايينِ. ✓ ✗

تم التحميل من موقع مدرستي school-kw.com www.school-kw.com

الدَّرْسُ ٧-٣

# مُقارَنَةُ وَتَرْتيبُ الأعْدادِ

## Comparing and Ordering Numbers

**تَعَلَّمْ**

يُبَيِّنُ الْجَدْوَلُ التّالي كَمِّيَّةَ الْإنْتاجِ الشَّهْرِيِّ بِاللّترِ لِأنْواعِ الْحَليبِ في إحْدى شَرِكاتِ الْألْبانِ:

| نَوْعُ الْحَليبِ | قَليلُ الدَّسَمِ | كامِلُ الدَّسَمِ | خالي الدَّسَمِ |
|---|---|---|---|
| كَمِّيَّةُ الْإنْتاجِ بِاللّترِ | ٤ ٣٥٩ ٨٧٣ | ١٥ ٢٣٢ ١٩٧ | ٤ ٣١٣ ٢٥٦ |

قارِنْ بَيْنَ كَمِّيَّةِ إنْتاجِ حَليبِ قَليلِ الدَّسَمِ وَحَليبِ خالي الدَّسَمِ.

| | آحادٌ | عَشَراتٌ | مِئاتٌ | آحادُ الْألوفِ | عَشَراتُ الْألوفِ | مِئاتُ الْألوفِ | الْمَلايينُ |
|---|---|---|---|---|---|---|---|
| حَليبٌ قَليلُ الدَّسَمِ | ٣ | ٧ | ٨ | ٩ | ٥ | ٣ | ٤ |
| حَليبٌ خالي الدَّسَمِ | ٦ | ٥ | ٢ | ٣ | ١ | ٣ | ٤ |

تَأكَّدْ مِنْ عَدَدِ الْأرْقامِ في كِلا الْعَدَدَيْنِ.

٤٠٠٠٠٠٠ = ٤٠٠٠٠٠٠

٣٠٠٠٠٠٠ = ٣٠٠٠٠٠٠

١٠٠٠٠٠ < ٥٠٠٠٠٠

لاحِظْ أنَّ الْعَدَدَيْنِ كُلٌّ مِنْهُما مُكَوَّنٌ رَمْزُهُ مِنْ ٧ أرْقامٍ. نَبْدَأُ الْمُقارَنَةَ مِنْ أقْصى الْيَسارِ.

فَيَكونُ ٤ ٣٥٩ ٨٧٣ > ٤ ٣١٣ ٢٥٦

إذًا كَمِّيَّةُ إنْتاجِ حَليبِ قَليلِ الدَّسَمِ أكْثَرُ مِنْ كَمِّيَّةِ إنْتاجِ حَليبِ خالي الدَّسَمِ.

---

رَتِّبْ أنْواعَ الْحَليبِ في الْجَدْوَلِ تَرْتيبًا تَصاعُدِيًّا بِحَسَبِ كَمِّيَّةِ الْإنْتاجِ:

لِنَتَمَكَّنَ مِنْ تَرْتيبِ أنْواعِ الْحَليبِ عَلَيْنا الْمُقارَنَةُ بَيْنَ كَمِّيَّةِ إنْتاجِ كُلِّ نَوْعٍ مِنْها.

قارِنْ بَيْنَ الْأعْدادِ: ٤ ٣٥٩ ٨٧٣ ، ١٥ ٢٣٢ ١٩٧ ، ٤ ٣١٣ ٢٥٦

٤ ٣١٣ ٢٥٦ هُوَ الْعَدَدُ الْأصْغَرُ.

١٥ ٢٣٢ ١٩٧ هُوَ الْعَدَدُ الْأكْبَرُ.

إذًا الْأعْدادُ مُرَتَّبَةٌ تَصاعُدِيًّا: ٤ ٣١٣ ٢٥٦ ، ٤ ٣٥٩ ٨٧٣ ، ١٥ ٢٣٢ ١٩٧

إذًا كَمِّيّاتُ الْإنْتاجِ مُرَتَّبَةٌ تَصاعُدِيًّا: حَليبٌ خالي الدَّسَمِ، حَليبٌ قَليلُ الدَّسَمِ ، حَليبٌ كامِلُ الدَّسَمِ.

تم التحميل من موقع مدرستي www.school-kw.com

تَمَرَّنْ

١ ضَعْ رَمْزَ الْعَلاقَةِ الْمُناسِبَ (> أَوْ < أَوْ =).

أ ٣٢ ٣٤٩ > ٨٦ ٧٥٠

ب ٢ ١٦ ٦٦٧ ٩٨٧ < ٢ ١٩ ٤٧٧

جـ ٥٢٠ ٠٠٠ ٠٠٠ > ٩ ٠٠٠ ٠٠٠ ٠٠٠

د ١١٥٢ ١٤٠٥ < ١١٥٢ ٠٤٠٥

هـ ٤٢ ٠٢ ٧١٩ < ٤٢ ٠١ ٥٠٣

و ٤٢ ٦٠٣ ٧١٢ = ٤٢ ٦٠٣ ٧١٢

٢ أَكْمِلْ:

أ ٦ ١٥ ٧٢٩ ٨٤٥ < ٦١٧ ٧٢٩ ٨٤٥

ب ١٢٢ ٣٨٢ ٩٣٠ > ١٠٢٣٨٢٩٣

٣ رَتِّبِ الْأَعْدادَ تَصاعُدِيًّا:

٣٨٦٥٦٩٥ ١١١ ، ٥٦٥١٨٥٤٠٠٠ ، ٢٤ ١٣٠ ١٠٨٠٦٠ ، ٢٠٠٥٠٤٢٢٨٨١٢

| | | | |
|---|---|---|---|
| ٣٨٦٥٦٩٥ ١١١ | ٥٦٥١٨٥٤٠٠٠ | ٢٤١٣٠١٠٨٠٦٠ | ٢٠٠٥٠٤٢٢٨٨١٢ |

٤ رَتِّبِ الْأَعْدادَ تَنازُلِيًّا:

١٥ ٠٦٢ ٣٦٧ ٠٠٤ ، ١٥ ٠٣٥ ٣٦٧ ٩٠٠ ، ١٥ ٠٧١ ٧٠٠ ١٣١ ، ١٥ ٠٥٣ ٧٦٣ ٤٠٠

| | | | |
|---|---|---|---|
| ١٥٠٧١٧٠٠١٣١ | ١٥٠٦٢٣٦٧٠٠٤ | ١٥٠٥٣٧٦٣٤٠٠ | ١٥٠٣٥٣٦٧٩٠٠ |

٥ كَوِّنْ ٣ أَعْدادٍ مُخْتَلِفَةٍ مُكَوَّنَةٍ رُموزُها مِنْ خَمْسَةِ أَرْقامٍ بِاسْتِخْدامِ الْأَرْقامِ (٨ ، ٣ ، ٢ ، ٩ ، ١) بِحَيْثُ تَسْتَخْدِمُ كُلَّ رَقْمٍ مَرَّةً واحِدَةً، ثُمَّ رَتِّبِ الْأَعْدادَ تَرْتيبًا تَصاعُدِيًّا.

٣١٢٩٨ ، ٩٨٣١٢ ، ٩٢١٣٨

كَرِّبِها ٣١٢٩٨ ، ٩٢١٣٨ ، ٩٨٣١٢

٦ أُكْتُبْ أَعْدادَ الْحَيَواناتِ الَّتي وَرَدَتْ في تَقْريرِ كُلِّ مَجْموعَةٍ، وَرَتِّبْها تَصاعُدِيًّا.

(أُنْظُرْ إِلى الصَّفْحَةِ ١٤)

تم التحميل من موقع مدرستي الكويتية www.school-kw.com

الدَّرْسُ ٧-٤

# تَقْريبُ الْأَعْدادِ

## Rounding Numbers

**تَعَلَّمْ** يُعْتَبَرُ نَهْرُ النّيلِ أطْوَلَ أنْهارِ الْعالَمِ وَيَبْلُغُ طولُهُ ٦ ٧ ١٨ كيلومترًا، كَيْفَ يُمكِنُكَ تَقْريبُ طولِ نَهرِ النّيلِ إلى أقْرَبِ ألْفٍ؟

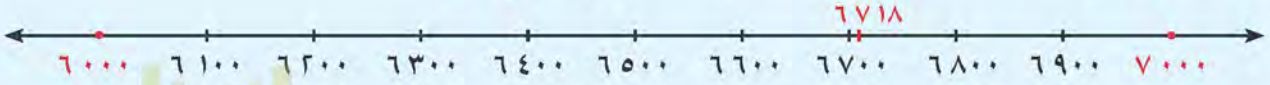

يُمْكِنُنا اسْتِخْدامُ خَطِّ الْأَعْدادِ لِتَقْريبِ الْعَدَدِ ٦ ٧ ١٨ إلى أقْرَبِ ألْفٍ.

الْعَدَدُ ٦ ٧ ١٨ يَقَعُ بَيْنَ الْعَدَدَيْنِ ٦٠٠٠ ، ٧٠٠٠ وَلكِنَّهُ أقْرَبُ إلى ٧٠٠٠

فَيَكونُ ٦ ٧ ١٨ ≈ ٧٠٠٠ مُقَرَّبًا إلى أقْرَبِ ألْفٍ.

وَيُمْكِنُنا اتِّباعُ الْخُطُواتِ التّالِيَةِ لِتَقْريبِ الْعَدَدِ ٦ ٧ ١٨ إلى أقْرَبِ ألْفٍ:

- حَدِّدِ الرَّقْمَ في الْمَنْزِلَةِ الْمُرادِ التَّقْريبُ إلَيْها. ٦ ٧ ١٨
- أُنْظُرِ الرَّقْمَ إلى يَمينِهِ مُباشَرَةً. ٦ ٧ ١٨
- قارِنْ هذا الرَّقْمَ بِـ ٥ ٧ > ٥
- أضِفْ ١ إلى الرَّقْمِ الَّذي حَدَّدْتَهُ واسْتَبْدِلِ الْأَرْقامَ إلى يَمينِهِ بِالْأَصْفارِ.

فَيَكونُ ٦ ٧ ١٨ ≈ ٧٠٠٠ مُقَرَّبًا إلى أقْرَبِ ألْفٍ. إذًا طولُ نَهْرِ النّيلِ يُساوي ٧٠٠٠ كيلومترٍ تَقْريبًا.

**تَذَكَّرْ** خُطُواتِ التَّقْريبِ

١ حَدِّدِ الرَّقْمَ في الْمَنْزِلَةِ الْمُرادِ التَّقْريبُ إلَيْها.

٢ أُنْظُرِ الرَّقْمَ إلى يَمينِهِ مُباشَرَةً.

٣ إذا كانَ أصْغَرَ مِنْ ٥، يَبْقى الرَّقْمُ الْمُحَدَّدُ كَما هُوَ، أمّا إذا كانَ ٥ أوْ أكْبَرَ، فَأَضِفْ ١ إلى الرَّقْمِ الْمُحَدَّدِ.

٤ اِسْتَبْدِلْ صِفْرًا مَكانَ كُلِّ رَقْمٍ إلى يَمينِ الرَّقْمِ الْمُحَدَّدِ.

**أُرْبُطْ** قَرِّبِ الْعَدَدَ ١٥٨٤٣٢٠ :

**أ** إلى أقْرَبِ عَشَرَةِ آلافٍ

١٥ ٤ [٨] ٣٢٠

٤ > ٥

إذًا ١٥٨٤٣٢٠ ≈ ١٥٨٠٠٠٠

**ب** إلى أقْرَبِ مِئَةِ ألْفٍ

١ [٥] ٨٤٣٢٠

٨ > ٥

إذًا ١٥٨٤٣٢٠ ≈ ١٦٠٠٠٠٠

**جـ** إلى أقْرَبِ مليونٍ

١ [١] ٥٨٤٣٢٠

٥ = ٥

إذًا ١٥٨٤٣٢٠ ≈ ٢٠٠٠٠٠٠

**تَعْبيرٌ شَفَهِيٌّ** عِنْدَ تَقْريبِ الْعَدَدِ ٨٢٦٣٥٤٩ إلى أقْرَبِ ألْفٍ هُناكَ بَعْضُ الْأَرْقامِ تُسْتَبْدَلُ بِأَصْفارٍ.

اِشْرَحْ أيًّا مِنْ هذِهِ الْأَرْقامِ اسْتُبْدِلَتْ بِأَصْفارٍ. الارقام في المنازل التي الى يمين منزلة الالوف

موقع المدرستي
school-kw.com
www.school-kw.com

## تَمَرَّنْ

١ قَرِّبْ إلى أقْرَبِ عَشَرَةِ آلافٍ.

أ ١٦٧٤٢ ≈ ٢٠٠٠٠

ب ٥٢٧٦٣ ≈ ٥٠٠٠٠

جـ ٦٨٥ ١٩١ ≈ ٦٩٠٠٠٠

٢ قَرِّبْ إلى أقْرَبِ مِئَةِ ألْفٍ.

أ ٣١٦٥٤١ ≈ ٣٠٠٠٠٠

ب ١٤٨٧٦٢٠٠ ≈ ١٤٩٠٠٠٠٠

جـ ٩٧٢ ٤٠٠ ≈ ١٠٠٠٠٠٠

٣ قَرِّبْ إلى أقْرَبِ مليونٍ.

أ ٤ ٨٦٢ ٠٠٠ ≈ ٥٠٠٠٠٠٠

ب ٧٤ ٤١٥ ٣٠٠ ≈ ٧٤٠٠٠٠٠٠

جـ ١٥٢٣ ٠٢٠ ≈ ٢٠٠٠٠٠٠

٤ قَرِّبِ الْعَدَدَ ٦ ٢٥٧ ١٨٤ إلى أقْرَبِ:

| | | | |
|---|---|---|---|
| عَشَرَةٍ | ٦٢٥٧١٨٠ | عَشَرَةِ آلافٍ | ٦٢٦٠٠٠٠ |
| مِئَةٍ | ٦٢٥٧٢٠٠ | مِئَةِ ألْفٍ | ٦٣٠٠٠٠٠ |
| ألْفٍ | ٦٢٥٧٠٠٠ | مليونٍ | ٦٠٠٠٠٠٠ |

٥ يُقَرِّبُ طَلالٌ الْأعْدادَ إلى أقْرَبِ ١٠٠٠، اُكْتُبْ عَدَدًا غَيْرَ الْعَدَدِ ٥٠٠٠ وَأكْبَرَ مِنْ ٢٠٠٠ وَيُمْكِنُ تَقْريبُهُ إلى ٥٠٠٠

٥٢٠٠

٦ اِخْتَرِ الْإجابَةَ الصَّحيحَةَ بِوَضْعِ ✓.

الْعَدَدُ ٢ ٩٣٧ ٢٤١ مُقَرَّبًا إلى أقْرَبِ عَشَرَةِ آلافٍ هُوَ

٢ ٩٤٠ ٠٠٠ ☑ ٢ ٩٣٠ ٠٠٠ ☐ ٤٠ ٠٠٠ ☐ ١٠ ٠٠٠ ☐

٧ اُكْتُبْ عَدَدَ الْحَيَواناتِ الَّذي وَرَدَ في تَقْريرِ مَجْموعَتِكَ. قَرِّبْهُ إلى أقْرَبِ عَشَرَةٍ، إلى أقْرَبِ مِئَةٍ، إلى أقْرَبِ ألْفٍ. (اُنْظُرْ إلى الصَّفْحَةِ ١٤)

تم التحميل من موقع مدرستي school-kw.com www.school-kw.com

الدَّرْسُ ٧-٥

# اِسْتِخْدامُ الْبَياناتِ: «مُخَطَّطاتُ كارول»

## Using Data: "Carrol Diagrams"

**تَعَلَّمْ**

صَنَّفَتْ رَوانُ مَجْموعَةً مِنَ الْأَشْكالِ الْهَنْدَسِيَّةِ إلى مُجَسَّماتٍ وَلَيْسَتْ بِمُجَسَّماتٍ كَما في الْجَدْوَلِ الْمُجاوِرِ.

| مُجَسَّمٌ | لَيْسَ بِمُجَسَّمٍ |
|---|---|
| 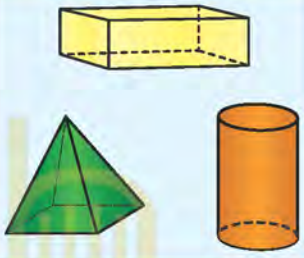 | 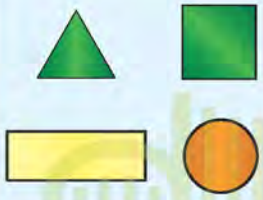 |

ما عَدَدُ الْمُجَسَّماتِ في هذا الْمُخَطَّطِ؟ ٣

إذا كانَ لَدَيْكَ كُرَةٌ، فَأَيْنَ تَضَعُها في الْمُخَطَّطِ أَعْلاهُ؟

في الْجَدْوَلِ تَمَّ تَصْنيفُ مَجْموعَةِ الْبَياناتِ وَفْقَ خاصِّيَّةٍ واحِدَةٍ

وَيُمْكِنُكَ تَصْنيفُ مَجْموعَةٍ مِنَ الْبَياناتِ وَفْقَ أَكْثَرَ مِنْ خاصِّيَّةٍ كَما في الْجَدْوَلِ التّالي:

اِسْتَخْدِمِ الْجَدْوَلَ الَّذي يُصَنِّفُ الْأَعْدادَ: ٢، ٣، ٤، ٥، ٦، ٨، ١١، ١٢، ١٣، ١٦، ٢٧

وَفْقَ خاصِّيَّتَيْنِ وَأَجِبْ عَنِ الْأَسْئِلَةِ التّالِيَةِ:

| | عَدَدٌ زَوْجِيٌّ | عَدَدٌ غَيْرُ زَوْجِيٍّ |
|---|---|---|
| أَصْغَرُ مِنْ ١٠ | ٢، ٤، ٦، ٨ | ٣، ٥ |
| لَيْسَ أَصْغَرَ مِنْ ١٠ | ١٢، ١٦ | ١١، ١٣، ٢٧ |

١ كَمْ عَدَدُ الْأَعْدادِ الزَّوْجِيَّةِ والْأَصْغَرِ مِنْ ١٠؟

٢ كَمْ عَدَدُ الْأَعْدادِ الزَّوْجِيَّةِ؟

تَصْنيفُ الْبَياناتِ في جَداوِلَ وَفْقَ خاصِّيَّةٍ واحِدَةٍ أَوْ أَكْثَرَ مِنْ خاصِّيَّةٍ تُسَمّى «مُخَطَّطاتِ كارول».

**تَعْبيرٌ شَفَهِيٌّ** ما الَّذي تَسْتَفيدُهُ مِنْ تَصْنيفِ مَجْموعَةٍ مِنَ الْبَياناتِ بِاسْتِخْدامِ مُخَطَّطِ كارول؟

يسهل الجدول الاجابة على الاسئلة المتعلقة بمجموعة من البيانات

**تَمَرَّنْ** ١ اِسْتَخْدِمْ مُخَطَّطَ كارول الَّذي يُصَنِّفُ مَجْموعَةً مِنَ الْمُتَعَلِّمينَ بِحَسَبِ الْوَزْنِ، وَأَجِبْ عَنِ الْأَسْئِلَةِ التّالِيَةِ:

| الْوَزْنُ أَكْبَرُ مِنْ ٥٠ كجم | الْوَزْنُ أَقَلُّ مِنْ ٥٠ كجم |
|---|---|
| حامِدٌ، سَعْدٌ، فَوّازٌ، حُسَيْنٌ | نَوّافٌ، بَدْرٌ، مِشْعَلٌ |

أ كَمْ مُتَعَلِّمًا وَزْنُهُ أَكْبَرُ مِنْ ٥٠ كجم؟ ٤

ب ما الْخاصِّيَّةُ الَّتي تَتَحَقَّقُ عِنْدَ بَدْرٍ؟ وزنه اقل من ٥٠ كجم

جـ كَمْ عَدَدُ جَميعِ الْمُتَعَلِّمينَ؟ ٧

تم التحميل من موقع مدرستي الكويتية www.school-kw.com

٢ اِسْتَخْدِمْ مُخَطَّطَ كارول وَأجِبْ عَنِ الْأَسْئِلَةِ التّالِيَةِ:

| | يَلْعَبُ كُرَةَ السَّلَّةِ | لا يَلْعَبُ كُرَةَ السَّلَّةِ |
|---|---|---|
| الطّولُ ١٥٠ سم | عِمادٌ علي | جاسِمٌ |
| الطّولُ لَيْسَ ١٥٠ سم | طارِقٌ | يَعْقوبُ |

أ مَنِ الْمُتَعَلِّمُ الَّذي يَلْعَبُ كُرَةَ السَّلَّةِ وَطولُهُ لَيْسَ ١٥٠ سم؟

طارق

ب مَنِ الْمُتَعَلِّمُ الَّذي لا يَلْعَبُ كُرَةَ السَّلَّةِ وَطولُهُ ١٥٠ سم؟

جاسم

جـ ما الْخاصِّيَّةُ الَّتي اتَّفَقَ فيها عِمادٌ وَطارِقٌ؟

لعب كرة السلة

د إذا كانَ طولُ عَلِيٍّ ١٥٠ سم وَيَلْعَبُ كُرَةَ السَّلَّةِ، فاكْتُبْ اسْمَهُ في الْمُخَطَّطِ أعْلاهُ.

٣ صَنِّفِ الْأَعْدادَ التّالِيَةَ في مُخَطَّطِ كارول الْمُقابِلِ:

٥، ٧، ١٠، ١٣، ١٤، ١٦، ٢١

| عَدَدٌ فَرْدِيٌّ | لَيْسَ عَدَدًا فَرْدِيًّا |
|---|---|
| ٥، ٧، ١٣، ٢١ | ١٠، ١٤، ١٦ |

٤ تَقْييمٌ ذاتِيٌّ صَنِّفِ الْكائِناتِ الْحَيَّةَ التّالِيَةَ في مُخَطَّطِ كارول الْمُقابِلِ.

| | يَطيرُ | لا يَطيرُ |
|---|---|---|
| طائِرٌ | عصفور | نعامة |
| لَيْسَ بِطائِرٍ | فراشة | ضفدع |

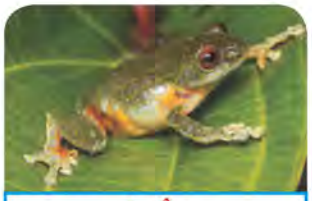

ضِفْدَعٌ

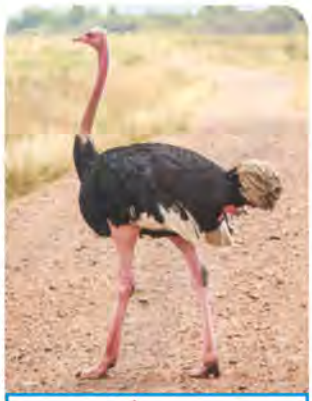

نَعامَةٌ

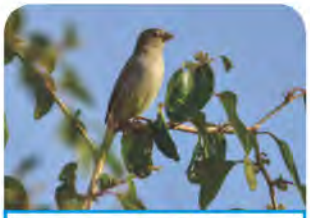

عُصْفورٌ

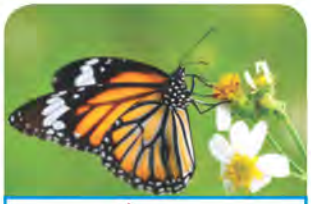

فَراشَةٌ

موقع مدرستي school-kw.com
www.school-kw.com

الدَّرْسُ ٧-٦

# مُراجَعَةُ الْوَحْدَةِ السّابِعَةِ

أوَّلًا:

١ أُكْتُبْ رَمْزَ الْعَدَدِ.

أ مليارٌ وَمِئَةُ أَلْفٍ وَثَلاثُمِئَةٍ ١٠٠١٠٠٣٠٠

ب ٦ مليارات وَ ٧ مَلايينَ وَ ٣٠٠ أَلْفٍ وَ ٨ ٦٠٠٧٣٠٠٠٠٨

جـ ٤٠٠ + ٥٠٠٠ + ٢٠٠٠٠٠ + ٩٠٠٠٠٠٠ + ٣٠٠٠٠٠٠٠ ٣٩٢٠٥٤٠٠

٢ ضَعْ (> أَوْ < أَوْ =).

أ ٩٣٥٠٠٧١٤ > ٦٠٠٧٢١٣٥٨

ب ٦٩٠٠٥٢٨٠٠٤ < ٦٠٠٩٤٧٢٠١٣

جـ مليارانِ وَسَبْعونَ أَلْفًا > ٢٠٧٠٠٠٠٠٠

٣ قَرِّبْ ٥٩٧١٣٥٧٢٦٠٣ إلى أَقْرَبِ:

أ مليارٍ ٦٠٠٠٠٠٠٠٠٠

ب مليونٌ ٥٩٧١٤٠٠٠٠٠٠

جـ مِئَةِ مليونٍ ٥٩٧٠٠٠٠٠٠٠٠

د عَشَرَةُ آلافٍ ٥٩٧١٣٥٧٠٠٠٠

٤ يُوَضِّحُ الْجَدْوَلُ الْمُقابِلُ عَدَدَ مُواطِني بَعْضِ دُوَلِ الْخَليجِ بِحَسَبِ إِحْصائِيَّةِ ٢٠١٨ م.
رَتِّبْ تَصاعُدِيًّا هذِهِ الدُّوَلَ بِحَسَبِ عَدَدِ الْمُواطِنينَ.

| اِسْمُ الدَّوْلَةِ | عَدَدُ الْمُواطِنينَ |
|---|---|
| دَوْلَةُ الْكُوَيْتِ | ١٣٤٤٩٥١ نَسَمَةً |
| سَلْطَنَةُ عُمانٍ | ٢٢٣٢٩٤٩ نَسَمَةً |
| الْمَمْلَكَةُ الْعَرَبِيَّةُ السُّعودِيَّةُ | ٢٠٤٠٠٠٠٠ نَسَمَةٍ |
| دَوْلَةُ الْإِماراتِ الْعَرَبِيَّةِ الْمُتَّحِدَةِ | ١١٢٦٢٢٢ نَسَمَةً |

الامارات - الكويت - عمان
المملكة العربية السعودية

تم التحميل من موقع مدرستي school-kw.com www.school-kw.com

٥ عَدَدٌ يَقَعُ بَيْنَ ١٤٩٩٠٠ ، ١٥٠٠٠٠ ؛ رَقْمُ الْعَشَراتِ فيهِ يَزيدُ عَنْ رَقْمِ الآحادِ بِمِقْدارِ ٧، وَمَجْموعُ رَقْمَيِ الْعَشَراتِ والآحادِ ٩. أُكْتُبْ رَمْزَ هذا الْعَدَدِ. ١٤٩٩٨١

٦ أُكْتُبْ رَمْزَ عَدَدٍ يُساوي تَقْريبًا ٧٠٠٠٠٠٠ وَلا يَحْتَوي عَلى أيِّ رَقْمٍ مُكَرَّرٍ.

٧١٣٦٥٢٤ ≈ ٧٠٠٠٠٠٠ مقربة الى اقرب مليون

٧ اِسْتَخْدِمْ مُخَطَّطَ كارول الَّذي يُصَنِّفُ عَدَدَ الْقُمْصانِ في مَحَلٍّ، لِلْإجابَةِ عَنِ الْأَسْئِلَةِ التّالِيَةِ:

| | قُطْنِيَّةٌ | لَيْسَتْ قُطْنِيَّةً |
|---|---|---|
| بَيْضاءُ | ٣٦ | ٨٥ |
| لَيْسَتْ بَيْضاءَ | ٩٢ | ١١٤ |

أ كَمْ عَدَدُ الْقُمْصانِ الْبَيْضاءِ الْقُطْنِيَّةِ في الْمَحَلِّ؟ ٣٦

ب كَمْ عَدَدُ الْقُمْصانِ الْبَيْضاءِ في الْمَحَلِّ؟ ١٢١

ج كَمْ عَدَدُ الْقُمْصانِ غَيْرِ الْقُطْنِيَّةِ في الْمَحَلِّ؟ ١٩٩

د كَمْ قَميصًا في الْمَحَلِّ؟ ٣٢٧

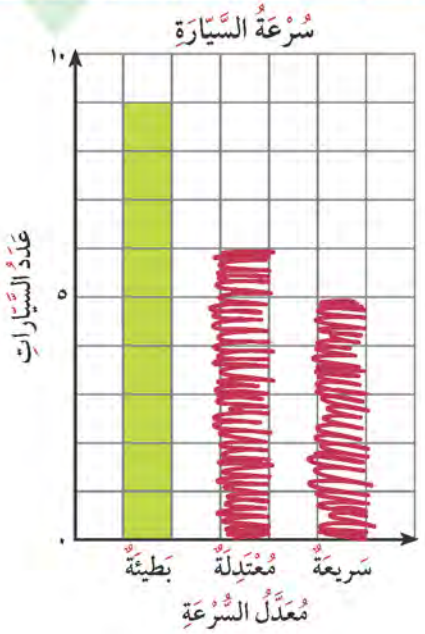

٨ قامَ الْمُتَعَلِّمونَ الْمُشارِكونَ في نَشاطِ أَصْدِقاءِ الشُّرْطَةِ بِجَمْعِ مَعْلوماتٍ حَوْلَ مُعَدَّلِ سُرْعَةِ السَّيّاراتِ الَّتي تَمُرُّ بِالْقُرْبِ مِنْ مَدْرَسَتِهِمْ. يُشيرُ الْجَدْوَلُ إلى نَتائِجِ ٢٠ سَيّارَةً.

| السَّيّارَةُ | ١ | ٢ | ٣ | ٤ | ٥ | ٦ | ٧ | ٨ | ٩ | ١٠ | ١١ | ١٢ | ١٣ | ١٤ | ١٥ | ١٦ | ١٧ | ١٨ | ١٩ | ٢٠ |
|---|---|---|---|---|---|---|---|---|---|---|---|---|---|---|---|---|---|---|---|---|
| بَطيئَةٌ | | × | × | | | × | | | × | × | × | | × | | | × | | × | | |
| مُعْتَدِلَةٌ | × | | | | | | × | × | | | | × | | | | | × | | × | |
| سَريعَةٌ | | | | × | × | | | | | | | | | × | × | | | | | × |

بِهَدَفِ تَبْسيطِ قِراءَةِ النَّتائِجِ، شَرَعَ الْمُتَعَلِّمونَ بِتَمْثيلِ الْمَعْلوماتِ في الرَّسْمِ الْبَيانِيِّ التّالي.
أَكْمِلِ الرَّسْمَ الْبَيانِيَّ.

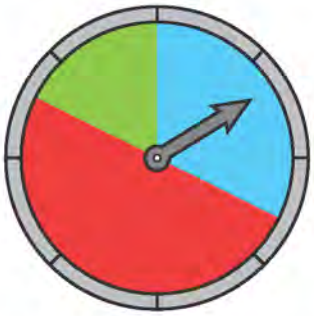

٩ يُمْكِنُ لِهذا الْمُؤَشِّرِ أنْ يَتَوَقَّفَ عَلى ٣ أَلْوانٍ مُخْتَلِفَةٍ. في ما يَلي النَّتائِجُ بَعْدَ ١٠٠ دَوْرَةٍ.

| نَتائِجُ الْمُؤَشِّرِ | |
|---|---|
| أحْمَرُ | ٥٠ |
| أزْرَقُ | ٣٠ |
| أخْضَرُ | ٢٠ |

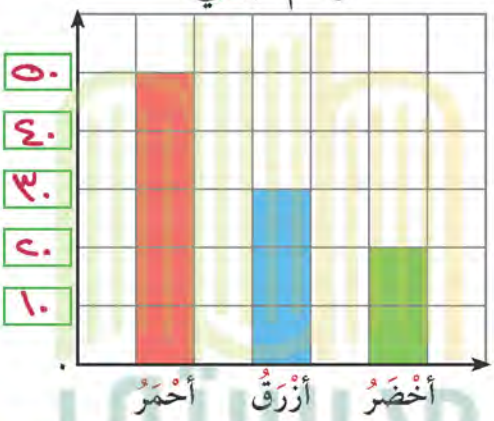

شَرَعَتْ أريجُ بِوَضْعِ هذا الرَّسْمِ الْبَيانِيِّ لِتَمْثيلِ النَّتائِجِ. ساعِدْ أريجَ عَلى إضافَةِ الْأَعْدادِ إلى الْخاناتِ لِإتْمامِ سُلَّمِ الْقِياسِ.

الرَّسْمُ الْبَيانِيُّ

تم التحميل من
موقع مدرستي
school-kw.com
www.school-kw.com

١٠ يُوَضِّحُ الْجَدْوَلُ أدْناهُ أحْجامَ ثَعابينَ كَبيرَةٍ.

| نَوْعُ الثُّعْبانِ | الْوَزْنُ (بِالْكيلوجرامِ) | الطّولُ (بِالْمترِ) |
|---|---|---|
| الْأفْعى الْعاصِرَةُ | ٢٧ | ٤ |
| الْأَصَلَةُ الْبورميّةُ | ٩٠ | ٥ إلى ٧ |
| الْأناكوندا الْخَضْراءُ | ٢٢٧ | ٦ إلى ٩ |
| الْكوبرا الْمَلِكُ | ٩ | ٤ |

أ رَأى أحْمَدُ ثُعْبانًا طولُهُ ٨ أمتارٍ. فَأيُّ نَوْعٍ مِنَ الثَّعابينِ يُمْكِنُ أنْ يَكونَ هذا الثُّعْبانُ ؟

الاناكوندا الخضراء

ب رَأتْ نَعيمَةُ ثُعْبانًا طولُهُ ٦ أمتارٍ. وَيَزِنُ قُرابَةَ ٨٠ كيلوجرامًا. فَأيُّ نَوْعٍ مِنَ الثَّعابينِ يُمْكِنُ أنْ يَكونَ هذا الثُّعْبانُ ؟ الاصلة البورمية

ثانيًا:

اِخْتَرِ الْإجابَةَ الصَّحيحَةَ بِوَضْعِ ✓.

أ الرَّقْمُ الَّذي يَقَعُ في مَنْزِلَةِ مِئاتِ الْملايينِ في الْعَدَدِ ١٣٨٠١٥٠٠٣٧٤ هُوَ

٣ ○ ٥ ○ ٧ ○ ٨ ✓

ب الْقيمَةُ الْمَكانِيَّةُ لِلرَّقْمِ ٦ في الْعَدَدِ ٦٠٠٠٠٨٠٠٠٩٤ هِيَ

٦٠ ○ ٦٠٠٠٠ ○ ٦٠٠٠٠٠٠٠٠٠٠ ✓ ٦٠٠٠٠٠٠٠٠٠٠٠ ○

ج رَمْزُ الْعَدَدِ «ثَلاثَةُ مليارات وَثَلاثونَ مليونًا وَثَلاثُمِئَةٍ» هُوَ

٣٠٣٠٠٠٠٣٠٠ ✓ ٣٠٣٠٣٠٠٠٠٠٠ ○ ٣٠٣٠٣٠٠٣٠٠ ○ ٣٣٠٠٣٠٠٠٠٠٠ ○

د ٧٥٣٠٠٩١٢ ≈ ٨٠٠٠٠٠٠٠٠ مُقَرَّبًا إلى أقْرَبِ

عَشَرَةٍ ○ عَشَرَةِ آلافٍ ○ مِئَةِ أَلْفٍ ○ عَشَرَةِ ملايينَ ✓

هـ الْعَدَدُ الْأَكْبَرُ هُوَ

١١٤٠٠٨١٥٦٠٠ ○ ١١٤٠٠٨٥١٢٠٥ ○ ١٠٤١٢٩٣٨٧٤٥٦ ✓ ١٠٤١٠٩٨٥٦٢٣١ ○

تم التحميل من موقع مدرستي school-kw.com www.school-kw.com

و الْعَدَدُ السّابِقُ مُباشَرَةً لِلْعَدَدِ ٢ ٥٠٠ ٠٠٠ ٠٠٠ هُوَ

٢ ٤٠٠ ٠٠٠ ٠٠٠ ○ ٢ ٤٩٩ ٩٩٩ ٩٩٩ ✓ ٢ ٥٠٠ ٠٠٠ ٠٠١ ○ ٢ ٥٩٩ ٩٩٩ ٩٩٩ ○

ز

| عَدَدُ الْمُتَعَلِّمينَ | الآيْس كريم الْمُفَضَّلُ |
|---|---|
| //// | حَلْوى بِنَكْهَةِ الزُّبْدَةِ |
| ~~////~~ ~~////~~ | شوكولا |
| //// ~~////~~ | فَراوُلَةٌ |
| // ~~////~~ | فانيليا |

سَأَلَتْ مُعَلِّمَةٌ ٣٠ مُتَعَلِّمًا عَنْ نَكْهَةِ الآيْس كريم الْمُفَضَّلَةِ لَدَيْهِمْ. يُبَيِّنُ الْجَدْوَلُ أَعْلاهُ كَيْفَ سَجَّلَتِ الْمُعَلِّمَةُ إجاباتِ الْمُتَعَلِّمينَ.

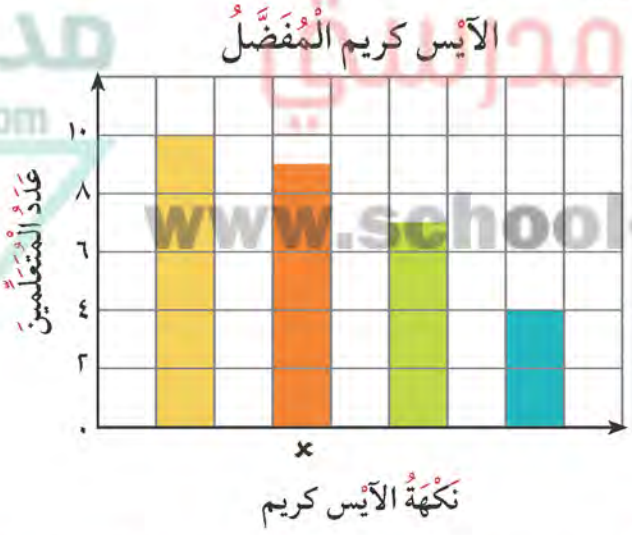


أيُّ نَكْهَةِ آيْس كريم يُقابِلُها × في التَّمْثيلِ الْبَيانِيِّ بِالْأَعْمِدَةِ الْمُوضَّحِ في الشَّكْلِ؟

حَلْوى بِنَكْهَةِ الزُّبْدَةِ ○ شوكولا ○ فَراوُلَةٌ ✓ فانيليا ○

تم التحميل من موقع مدرستي school-kw.com www.school-kw.com

الْوَحْدَةُ الثّامِنَةُ

# جَمْعُ وَطَرْحُ الْأَعْدادِ الْكُلِّيَّةِ

# Adding and Subtracting Whole Numbers

## تَعْدادُ السُّكّانِ — Population Census

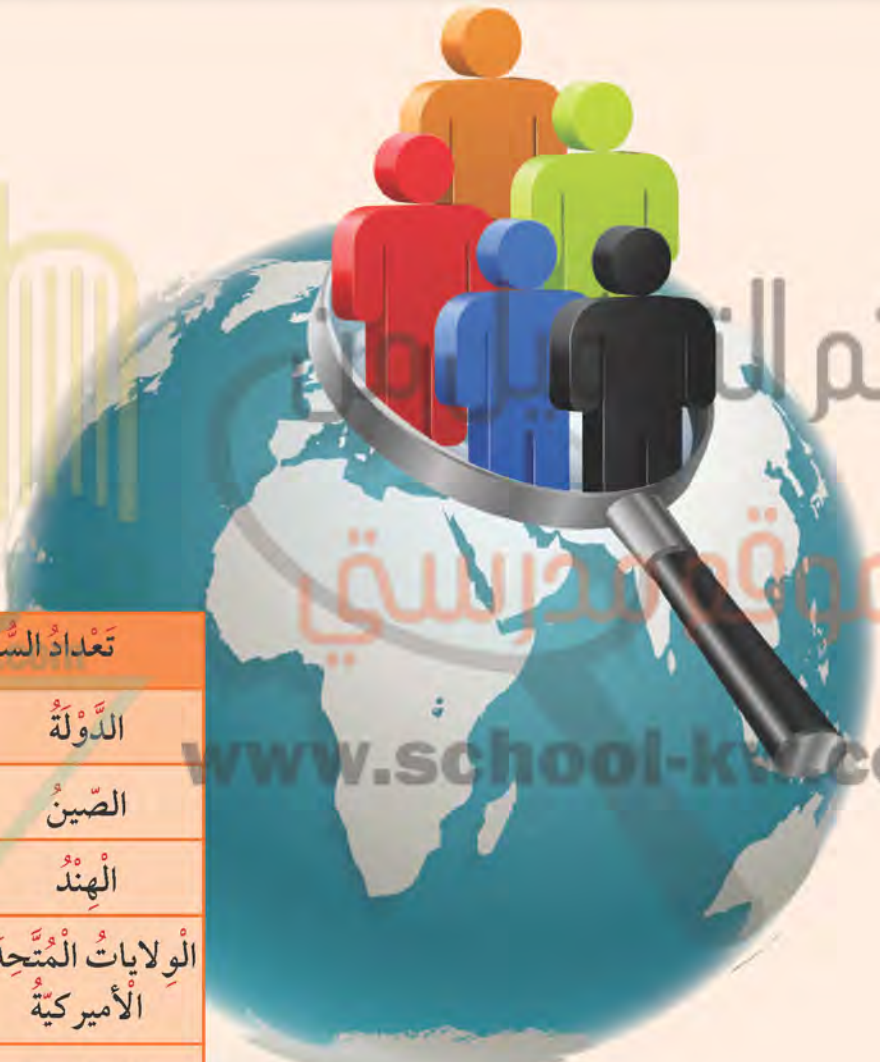

| تَعْدادُ السُّكّانِ لِإِحْدى السَّنَواتِ | |
|---|---|
| الدَّوْلَةُ | عَدَدُ السُّكّانِ |
| الصّينُ | ١ ٣٧٣ ٥٤١ ٢٧٨ نَسَمَةً |
| الْهِنْدُ | ١ ٢٢٦ ٨٨٣ ٥٩٨ نَسَمَةً |
| الْوِلاياتُ الْمُتَّحِدَةُ الْأَميركيّةُ | ٣٢٣ ٩٩٥ ٥٢٨ نَسَمَةً |
| إندونيسيا | ٢٥٨ ٣١٦ ٠٥١ نَسَمَةً |

يُساعِدُنا التَّعْدادُ السُّكّانِيُّ عَلى التَّخْطيطِ لِمُسْتَقْبَلٍ أَفْضَلَ لِلْأَجْيالِ.

قالَ تَعالى: ﴿ يَٰٓأَيُّهَا ٱلنَّاسُ إِنَّا خَلَقْنَٰكُم مِّن ذَكَرٍ وَأُنثَىٰ وَجَعَلْنَٰكُمْ شُعُوبًا وَقَبَآئِلَ لِتَعَارَفُوٓا۟ ۚ إِنَّ أَكْرَمَكُمْ عِندَ ٱللَّهِ أَتْقَىٰكُمْ ۚ إِنَّ ٱللَّهَ عَلِيمٌ خَبِيرٌ ﴿١٣﴾ ﴾ آية ١٣ (سورة الحجرات)

www.school-kw.com

# الرِّياضِيّاتُ في الْمَنْزِلِ Maths at Home

أَهْلِيَ الْأَعِزّاءَ:

سَنَتَعَلَّمُ في هذِهِ الْوَحْدَةِ جَمْعَ وَطَرْحَ الْأَعْدادِ حَتّى الْملايينِ، وَتَقْديرَ نَواتِجِ الطَّرْحِ والْجَمْعِ واسْتِخْدامَ الْبَياناتِ وَتَمْثيلَها.

## مَشْروعُ الْوَحْدَةِ

### عَمَلُ مُجَسَّمِ كُرَةٍ أَرْضِيَّةٍ

**الْأَدَواتُ الْمَطْلوبَةُ:** كُرَةُ فِلّينٍ، أَعْوادٌ خَشَبِيَّةٌ، قُصاصاتٌ وَرَقِيَّةٌ، أَلْوانٌ، خَريطَةٌ.

**طَريقَةُ الْعَمَلِ:**

١ يُقَسَّمُ مُتَعَلِّمو الْفَصْلِ إلى مَجْموعاتٍ.

٢ تَقومُ كُلُّ مَجْموعَةٍ بِعَمَلِ كُرَةٍ أَرْضِيَّةٍ.

٣ يُلْصِقُ الْمُتَعَلِّمونَ الْخَريطَةَ عَلى كُرَةِ الْفِلّينِ.

٤ تَقومُ كُلُّ مَجْموعَةٍ بِرَسْمِ أَعْلامِ بَعْضِ الدُّوَلِ عَلى قُصاصاتٍ وَرَقِيَّةٍ وَلَصْقِها عَلى الْأَعْوادِ الْخَشَبِيَّةِ.

٥ بَعْدَها، يَتِمُّ تَثْبيتُ كُلِّ عَلَمٍ عَلى الدَّوْلَةِ الْمُناسِبَةِ لَهُ.

يُمَثِّلُ الْجَدْوَلُ تَعْدادَ السُّكّانِ في بَعْضِ الدُّوَلِ في سَنَةِ ٢٠٠٥ م:

| اِسْمُ الدَّوْلَةِ | تَعْدادُ السُّكّانِ | اِسْمُ الدَّوْلَةِ | تَعْدادُ السُّكّانِ |
|---|---|---|---|
| دَوْلَةُ الْكُوَيْتِ | ٣٧٥٦٧٦٤ نَسَمَةً | جُمْهورِيَّةُ مِصْرَ الْعَرَبِيَّةُ | ٨٢ ٢٥٧ ٩٣٧ نَسَمَةً |
| الْمَمْلَكَةُ الْعَرَبِيَّةُ السُّعودِيَّةُ | ٢٨ ٧٩٤ ٨٠٤ نَسَمَةٍ | دَوْلَةُ الْإِماراتِ الْعَرَبِيَّةِ الْمُتَّحِدَةِ | ٨ ٥٧٩ ٦٥٣ نَسَمَةً |
| مَمْلَكَةُ الْبَحْرَيْنِ | ١ ٣٢٣ ٣٣٣ نَسَمَةً | مَمْلَكَةُ الْمَغْرِبِ | ٣٢ ٥٩٦ ٨٦٣ نَسَمَةً |
| دَوْلَةُ قَطَرَ | ١ ٧٤٤ ٤٢٢ نَسَمَةً | الْجُمْهورِيَّةُ اللُّبْنانِيَّةُ | ٢ ٢٤٧ ٥٣٩ نَسَمَةً |

### أَنْشِطَةُ الْمَشْروعِ:

- يَتِمُّ تَبادُلُ الْمَعْلوماتِ بَيْنَ كُلِّ مَجْموعَةٍ.
- ما عَدَدُ سُكّانِ دَوْلَةِ الْكُوَيْتِ؟
- بِكَمْ يَزيدُ عَدَدُ سُكّانِ دَوْلَةِ قَطَرَ عَنْ مَمْلَكَةِ الْبَحْرَيْنِ؟
- ما عَدَدُ سُكّانِ جُمْهورِيَّةِ مِصْرَ الْعَرَبِيَّةِ وَمَمْلَكَةِ الْمَغْرِبِ؟

تم التحميل من موقع مدرستي www.schoolkw.com

الدَّرْسُ ٨-١

# الْجَمْعُ والطَّرْحُ

## Addition and Subtraction

تَعَلَّمْ

**١** يُبَيِّنُ الْجَدْوَلُ الْمُقابِلُ إحْدى إحْصائِيّاتِ التَّعْدادِ السُّكّانِيِّ لِبَعْضِ الدُّوَلِ الْعَرَبِيَّةِ.

| اِسْمُ الدَّوْلَةِ | تَعْدادُ السُّكّانِ |
|---|---|
| الْمَمْلَكَةُ الْعَرَبِيَّةُ السُّعودِيَّةُ | ٣١٥٢١٠٠٠ نَسَمَةٍ |
| دَوْلَةُ الْكُوَيْتِ | ٤١٨٣٠٠٠ نَسَمَةٍ |
| جُمْهورِيَّةُ مِصْرَ الْعَرَبِيَّةُ | ٩٤٠٥٣٠٠٠ نَسَمَةٍ |

كَمْ يَبْلُغُ عَدَدُ السُّكّانِ في الْمَمْلَكَةِ الْعَرَبِيَّةِ السُّعودِيَّةِ وَدَوْلَةِ الْكُوَيْتِ؟

٣١٥٢١٠٠٠ + ٤١٨٣٠٠٠ = ؟

يُمْكِنُكَ أنْ تَجْمَعَ بِاتِّباعِ الْخُطُواتِ التّالِيَةِ:

- اِجْمَعِ الآحادَ.
- اِجْمَعِ الْعَشَراتِ.
- اِجْمَعِ الْمِئاتِ ... وَهكَذا

أعِدِ التَّسْمِيَةَ عِنْدَ الْحاجَةِ.

| آحادٌ | عَشَراتٌ | مِئاتٌ | آحادُ الْأُلوفِ | عَشَراتُ الْأُلوفِ | مِئاتُ الْأُلوفِ | آحادُ الْمَلايينِ | عَشَراتُ الْمَلايينِ |
|---|---|---|---|---|---|---|---|
| | | | | | ١ | | |
| ٠ | ٠ | ٠ | ١ | ٢ | ٥ | ١ | ٣ |
| + ٠ | ٠ | ٠ | ٣ | ٨ | ١ | ٤ | |
| ٠ | ٠ | ٠ | ٤ | ٠ | ٧ | ٥ | ٣ |

٣١٥٢١٠٠٠ + ٤١٨٣٠٠٠ = ٣٥٧٠٤٠٠٠

إذًا عَدَدُ السُّكّانِ في الْمَمْلَكَةِ الْعَرَبِيَّةِ السُّعودِيَّةِ وَدَوْلَةِ الْكُوَيْتِ ٣٥٧٠٤٠٠٠ نَسَمَةٍ.

**٢** ما الْفَرْقُ بَيْنَ عَدَدِ سُكّانِ جُمْهورِيَّةِ مِصْرَ الْعَرَبِيَّةِ والْمَمْلَكَةِ الْعَرَبِيَّةِ السُّعودِيَّةِ؟

٩٤٠٥٣٠٠٠ − ٣١٥٢١٠٠٠ = ؟

يُمْكِنُكَ أنْ تَطْرَحَ بِاتِّباعِ الْخُطُواتِ التّالِيَةِ:

- اِطْرَحِ الآحادَ.
- اِطْرَحِ الْعَشَراتِ.
- اِطْرَحِ الْمِئاتِ ... وَهكَذا

أعِدِ التَّسْمِيَةَ عِنْدَ الْحاجَةِ.

| آحادٌ | عَشَراتٌ | مِئاتٌ | آحادُ الْأُلوفِ | عَشَراتُ الْأُلوفِ | مِئاتُ الْأُلوفِ | آحادُ الْمَلايينِ | عَشَراتُ الْمَلايينِ |
|---|---|---|---|---|---|---|---|
| | | | | | ١٠ | ٣ | |
| ٠ | ٠ | ٠ | ٣ | ٥ | ~~٥~~ | ~~٤~~ | ٩ |
| − ٠ | ٠ | ٠ | ١ | ٢ | ٥ | ١ | ٣ |
| ٠ | ٠ | ٠ | ٢ | ٣ | ٥ | ٢ | ٦ |

٩٤٠٥٣٠٠٠ − ٣١٥٢١٠٠٠ = ٦٢٥٣٢٠٠٠

إذًا الْفَرْقُ بَيْنَ عَدَدِ سُكّانِ جُمْهورِيَّةِ مِصْرَ الْعَرَبِيَّةِ والْمَمْلَكَةِ الْعَرَبِيَّةِ السُّعودِيَّةِ ٦٢٥٣٢٠٠٠ نَسَمَةٍ.

تم التحميل من موقع مدرستي school-kw.com www.school-kw.com

**لاحِظْ**

بِكَمْ يَزيدُ عَدَدُ سُكّانِ الْمَمْلَكَةِ الْعَرَبِيَّةِ السُّعودِيَّةِ عَنْ عَدَدِ سُكّانِ دَوْلَةِ الْكُوَيْتِ؟

٣١٥٢١٠٠٠ - ٤١٨٣٠٠٠ = ٢٧٣٣٨٠٠٠

**تَذَكَّرْ** اِطْرَحْ، ما الْفَرْقُ، كَمِ الْباقي، كَمْ يَزيدُ، كَمْ يَنْقُصُ، ما زِيادَةُ جَميعُها تَدُلُّ عَلى عَمَلِيَّةِ الطَّرْحِ.

**تَمَرَّنْ** ١ أَوْجِدِ النّاتِجَ.

أ
١
٦١٣٢
+ ١٥٧٤
٧٧٠٦

ب
١٢ ٥ ١٥ ٢
٣٥٠٦٤
- ١٧٠٣٨
١٨٠٢٦

جـ
١ ١ ١ ١
٥٤٠٦٣
٩٧١٤
+ ٥٣٢٦١
١١٧٠٣٨

٢ اِجْمَعْ:

أ ٩٣٠٠٤٠٠ ، ١٧٠٠٠٦٠٠

٩٣٠٠٤٠٠
+ ١٧٠٠٠٦٠٠
٢٦٣٠١٠٠٠

ب ٦٤٥٠١٨ ، ٩٠٠٣٥٧٤ ، ٦٦٣

٦٤٥٠١٨
٩٠٠٣٥٧٤
٦٦٣
١٩٤ +
٩٨٤٣٢٥٥

٣ اِطْرَحْ ٩٤٣٠٠٥١٢ مِنْ ١٠٠٠٠٠٠٠٠

١٠٠٠٠٠٠٠ - ٩٤٣٠٠٥١٢ = ٥٦٩٩٤٨٨

٤ أَخْطَأَ نَبيلٌ في حَلِّ السُّؤالِ التّالي.
اِكْتَشِفِ الْخَطَأَ الَّذي وَقَعَ فيهِ نَبيلٌ، ثُمَّ صَحِّحْهُ.

٤ ١٠ ٢ ١٧
٩٢٥٠٣٧٤
- ٥١٤٦٢٩٣
٤١٠٦١٨١

نسي نبيل ان يعيد القسمة عند الحاجة

٥ في عامِ ٢٠١٥ م بَلَغَ عَدَدُ سُكّانِ جُمْهورِيَّةِ تركيا ٧٨٧٤١٠٥٣ نَسَمَةً، وفي عامِ ٢٠١٦ م بَلَغَ عَدَدُهُمْ ٨٠٢٧٤٦٠٤ نَسَمَةٍ. ما مِقْدارُ الزِّيادَةِ في عَدَدِ السُّكّانِ في جُمْهورِيَّةِ تركيا في العامِ ٢٠١٦ م عَنِ الْعامِ ٢٠١٥ م؟

٧ ٩ ٤ ٥ ١٠
٨٠٢٧٤٦٠٤
- ٧٨٧٤١٠٥٣
١٥٣٣٥٥١

تم التحميل من موقع مدرستي school-kw.com www.school-kw.com

٦ ضَعْ كُلَّ بِطاقَةٍ في أَحَدِ الْمُرَبَّعاتِ أَدْناهُ لِلْحُصولِ عَلى أَكْبَرِ ناتِجٍ.
(اِسْتَعْمِلْ كُلَّ بِطاقَةٍ لِمَرَّةٍ واحِدَةٍ)

٦ ٥ ٤ ٣ ٢ ١

٢ ٤ ٦ + ١ ٣ ٥

---

٧ يُبَيِّنُ الْجَدْوَلُ التّالي عَدَدَ سُكّانِ بَعْضِ الْمُحافَظاتِ في دَوْلَةِ الْكُوَيْتِ بِحَسَبِ إِحْدى الْإِحْصائِيّاتِ.

| الْمُحافَظَةُ | عَدَدُ السُّكّانِ |
|---|---|
| الْجَهْراءُ | ٤٢٠ ٦٧٤ نَسَمَةً |
| حَوَلّي | ٧٣٨ ٨٨١ نَسَمَةً |
| مُبارَكُ الْكَبيرُ | ٢١٠ ٤٧٥ نَسَمَةً |

اِسْتَعِنْ بِالْجَدْوَلِ لِلْإِجابَةِ عَنِ الْأَسْئِلَةِ التّالِيَةِ:

أ ما مَجْموعُ عَدَدِ سُكّانِ مُحافَظَتَيِ الْجَهْراءِ وَحَوَلّي؟

٤٢٠٦٧٤ + ٧٣٨٨٨١ = ١١٥٩٠٥٥

ب كَمْ يَنْقُصُ عَدَدُ سُكّانِ مُحافَظَةِ مُبارَكِ الْكَبيرِ عَنْ عَدَدِ سُكّانِ مُحافَظَةِ حَوَلّي؟

٧٣٨٨٨١ - ٢١٠٤٧٥ = ٥٢٨٤٠٦

---

٨ اِحْكِ مَسْأَلَةً لَفْظِيَّةً مُسْتَخْدِمًا فيها ٤ ٦ ١٣ + ٤٢٨ ٥، ثُمَّ حُلَّها.

---

٩ يَلْعَبُ عُمَرُ عَلى خَطِّ الْأَعْدادِ. يُمْكِنُهُ الْحَرَكَةُ يَمينًا أَوْ يَسارًا. بَدَأَ عُمَرُ اللَّعِبَ عِنْدَ النُّقْطَةِ ٣٥ وَتَحَرَّكَ ١٢ وَحْدَةً إِلى الْيَسارِ ثُمَّ تَحَرَّكَ ٣ وَحَداتٍ. فَعِنْدَ أَيِّ نُقْطَةٍ يُمْكِنُ أَنْ يَنْتَهِيَ؟

١٠ ١٥ ٢٠ ٢٥ ٣٠ ٣٥ ٤٠ ٤٥ ٥٠

٣٥ - ١٢ = ٢٣

٢٣ - ٣ = ٢٠

---

١٠ ما الْفَرْقُ بَيْنَ عَدَدِ سُكّانِ مَمْلَكَةِ الْبَحْرَيْنِ وَمَمْلَكَةِ الْمَغْرِبِ. (أُنْظُرْ إِلى الصَّفْحَةِ ٣٢)

٣٢٥٩٦٨٦٣ - ١٣٢٣٣٣ = ٣١٢٧٣٥٣٠

تم التحميل من موقع مدرستي school-kw.com
www.school-kw.com

الدَّرْسُ ٨-٢

# تَقْديرُ نَواتِجِ الْجَمْعِ والطَّرْحِ

## Estimating Sums and Differences

**تَعَلَّمْ**

يُوَضِّحُ الْجَدْوَلُ عَدَدَ الذُّكورِ والْإناثِ في دَوْلَةِ الْكُوَيْتِ بِحَسَبِ إحْصاءِ عامِ ٢٠١٥ م.

قَدِّرْ مَجْموعَ عَدَدِ الْإناثِ والذُّكورِ في دَوْلَةِ الْكُوَيْتِ.

| النَّوْعُ | الْعَدَدُ |
|---|---|
| الْإناثُ | ٦٧٣ ٤٥٣ |
| الذُّكورُ | ٦٤٨ ٢١١ |

٦٧٣ ٤٥٣ + ٦٤٨ ٢١١ ≈ ؟

٣ ٥ ٤ ٣ ٧ ٦
+ ١ ١ ٢ ٨ ٤ ٦
٧ ٠ ٠ ٠ ٠ ٠
+ ٠ ٠ ٠ ٠ ٠ ٦
١ ٣ ٠ ٠ ٠ ٠ ٠

فَيَكونُ ٦٧٣ ٤٥٣ + ٦٤٨ ٢١١ ≈ ١٣٠٠٠٠٠

إذًا مَجْموعُ عَدَدِ الْإناثِ والذُّكورِ في دَوْلَةِ الْكُوَيْتِ يُساوي ١٣٠٠٠٠٠ تَقْريبًا.

**أُرْبُطْ** قَدِّرْ ناتِجَ: ٦٥ ١٩٧ − ٤ ٥٢٧

٧ ٩ ١ ٥ ٦
− ٧ ٢ ٥ ٤
٠ ٠ ٠ ٥ ٦
− ٠ ٠ ٠ ٥
٠ ٠ ٠ ٠ ٦

**تَذَكَّرْ** عِنْدَ تَقْديرِ ناتِجِ جَمْعِ أَوْ طَرْحِ عَدَدَيْنِ يُقَرَّبُ كُلٌّ مِنْهُما إلى الْمَنْزِلَةِ نَفْسِها وَهِيَ عادَةً أَكْبَرُ مَنْزِلَةٍ لِأَصْغَرِ الْعَدَدَيْنِ.

إذًا ٦٥ ١٩٧ − ٤ ٥٢٧ ≈ ٦٠٠٠٠

**تَعْبيرٌ شَفَهِيٌّ** اُذْكُرْ مَوْقِفًا اسْتَخْدَمْتَ فيهِ التَّقْديرَ؟

تم التحميل من موقع مدرستي www.school-kw.com

تَمَرَّنْ ١ قَدِّرِ النّاتِجَ.

أ
٢٣٤٥٦ ← ٢٠٠٠٠
+ ١٩٣٤١ ← + ٢٠٠٠٠
٤٠٠٠٠

ب
٩٨١٤ ← ١٠٠٠٠
− ٢٦١٧ ← − ٣٠٠٠
٧٠٠٠

جـ
٢٥٤٣٢ ← ٢٥٠٠٠
− ٢٣١٧ ← − ٢٠٠٠
٢٣٠٠٠

د
٩٩١٤ ← ١٠٠٠٠
٣٦٠٣٥ ← ٣٦٠٠٠
+ ٢١٨٠ ← + ٢٠٠٠
٤٨٠٠٠

٢ يُوَضِّحُ الْجَدْوَلُ عَدَدَ الْعامِلينَ في الْقِطاعِ الْحُكومِيِّ في دَوْلَةِ الْكُوَيْتِ بِحَسَبِ إِحْدى الْإِحْصائِيّاتِ.

| عَدَدُ الْعامِلينَ في الْقِطاعِ الْحُكومِيِّ | |
|---|---|
| كُوَيْتِيٌّ | ٢١٩٩٩٥ |
| غَيْرُ كُوَيْتِيٍّ | ٨٠٢٧٧ |

أ قَدِّرْ مَجْموعَ عَدَدِ الْعامِلينَ في الْقِطاعِ الْحُكومِيِّ.
٢٢٠٠٠٠ + ٨٠٠٠٠ = ٣٠٠٠٠٠

ب قَدِّرْ الْفَرْقَ بَيْنَ عَدَدِ الْعامِلينَ الْكُوَيْتِيّينَ وَغَيْرِ الْكُوَيْتِيّينَ.
٢٢٠٠٠٠ − ٨٠٠٠٠ = ١٤٠٠٠٠

٣ في إِحْصائِيَّةِ عام ٢٠٠٥م في دَوْلَةِ الْكُوَيْتِ، بَلَغَ عَدَدُ الْأَوْلادِ دونَ الرّابِعَةَ عَشْرَةَ ٦٣٥٠٨٢ نَسَمَةً، وَبَلَغَ عَدَدُ الْمُسِنّينَ فَوْقَ الْخامِسَةِ والسِّتّينَ ٦٣٧٣٤ نَسَمَةً. قَدِّرِ الْفَرْقَ بَيْنَ عَدَدِ الْأَوْلادِ وَعَدَدِ الْمُسِنّينَ. ٦٤٠٠٠٠ − ٦٠٠٠٠ = ٥٨٠٠٠٠

٤ تَقْييمٌ ذاتِيٌّ اِخْتَرِ الْإِجابَةَ الصَّحيحَةَ بِوَضْعِ ✓.

أيُّ عَدَدٍ مِمّا يَلي أَقْرَبُ إِلى النّاتِجِ التَّقْديرِيِّ لِـ ٥٢٠٩٣ − ١٣٦٤؟

١٠٠٠٠ ○ ٤٠٠٠٠ ○ ٥٠٠٠٠ ✓ ٦٠٠٠٠ ○

تم التحميل من موقع مدرستي school-kw.com www.school-kw.com

الدَّرْسُ ٨-٣

# اِسْتِخْدامُ الْبَياناتِ: مُخَطَّطاتُ ڤن

## Using Data: Venn Diagrams

**تَعَلَّمْ**

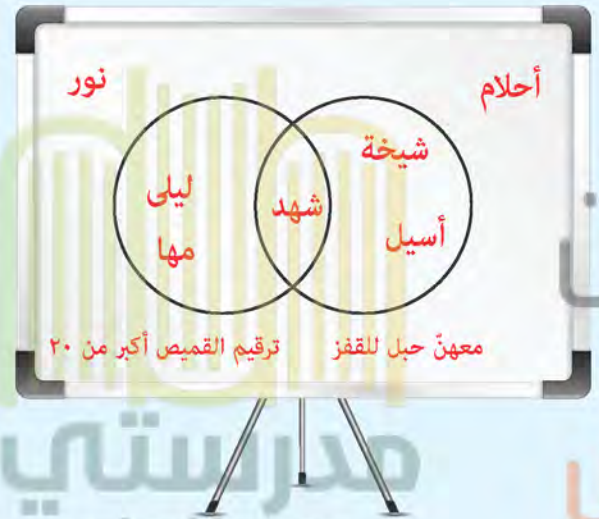

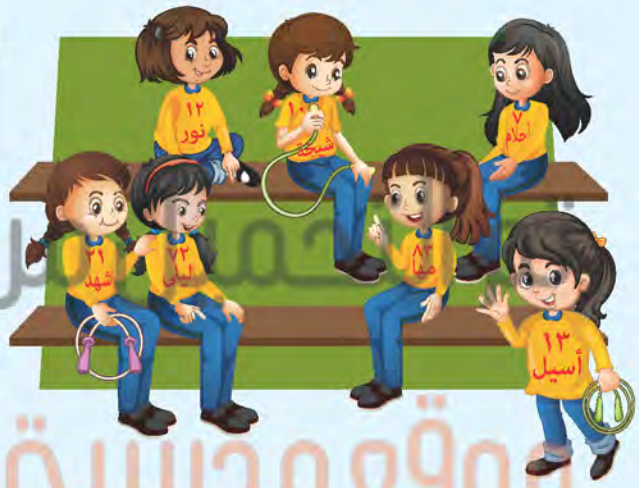

سَجَّلَتِ الْمُعَلِّمَةُ أَسْماءَ الْمُتَعَلِّماتِ عَلى لَوْحَةٍ وَحَوَّطَتْ أَسْماءَ الْمُتَعَلِّماتِ اللَّواتي مَعَهُنَّ حَبْلٌ لِلقَفْزِ، وَحَوَّطَتْ أَسْماءَ الْمُتَعَلِّماتِ اللَّواتي تَرْقيمُ قُمْصانِهِنَّ أَكْبَرُ مِنْ ٢٠ فَحَصَلَتْ عَلى التَّمْثيلِ التّالي وَيُسَمّى مُخَطَّطَ ڤن.

اِسْتَعِنْ بِمُخَطَّطِ ڤن وَأَجِبْ عَنِ الْأَسْئِلَةِ التّالِيَةِ:

١ مَنْ مَعَهُنَّ حَبْلٌ لِلْقَفْزِ؟ شَيْخَةُ، أَسيلُ، شَهْدُ

٢ مَنْ تَرْقيمُ قُمْصانِهِنَّ أَكْبَرُ مِنْ ٢٠؟ لَيْلى، مَها، شَهْدُ

٣ ما الْأَسْماءُ الَّتي سُجِّلَتْ في الْمَرَّتَيْنِ؟ شَهْدُ

٤ مَنْ لَيْسَ مَعَها حَبْلٌ لِلْقَفْزِ وَلا تَرْقيمُ قَميصِها أَكْبَرُ مِنْ ٢٠؟ أَحْلامُ، نورُ

**لاحِظْ**

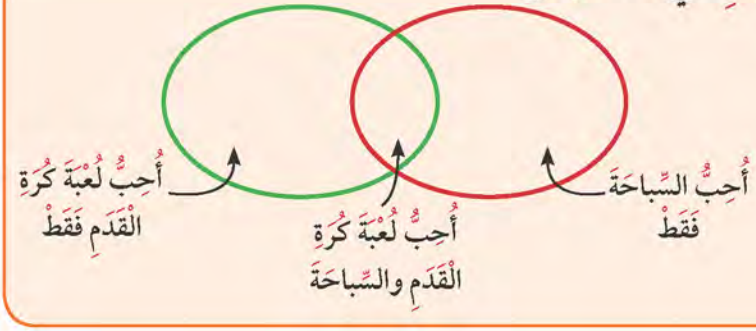

أُكْتُبِ اسْمَكَ في الْمَكانِ الْمُناسِبِ في مُخَطَّطِ ڤن، ثُمَّ اطْلُبْ مِنْ خَمْسَةٍ مِنْ زُمَلائِكَ أَنْ يَكْتُبَ كُلٌّ مِنْهُمُ اسْمَهُ في الْمَكانِ الْمُناسِبِ أَيْضًا.

موقع مدرستي
school-kw.com
www.school-kw.com

**تَعْبيرٌ شَفَهِيٌّ** كَم اسْمًا في الْحَلَقَةِ الْحَمْراءِ؟ وَكَم اسْمًا في الْحَلَقَةِ الْخَضْراءِ؟

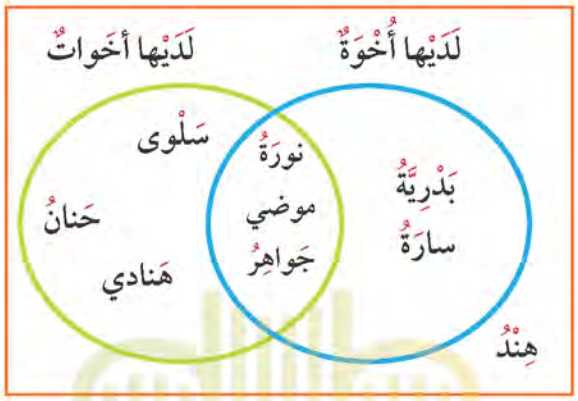

**تَمَرَّنْ** ١ اِسْتَعِنْ بِمُخَطَّطِ ڤن الَّذي يُوَضِّحُ تَصْنيفَ بَعْضِ الْمُتَعَلِّماتِ، وَأَجِبْ عَنِ الْأَسْئِلَةِ التّالِيَةِ:

أ كَمْ عَدَدُ الْمُتَعَلِّماتِ اللَّواتي عِنْدَهُنَّ أُخْوَةٌ فَقَطْ؟

ب كَمْ عَدَدُ الْمُتَعَلِّماتِ اللَّواتي عِنْدَهُنَّ أَخَواتٌ؟

ج كَمْ عَدَدُ اللَّواتي لَدَيْهِنَّ أُخْوَةٌ وَأَخَواتٌ مَعًا؟

د مَنْ مِنَ الْمُتَعَلِّماتِ لَيْسَ لَدَيْها أُخْوَةٌ أَوْ أَخَواتٌ؟

هـ ضَعِ اسْمِكَ في الْمَكانِ الْمُناسِبِ في هذا الْمُخَطَّطِ؟

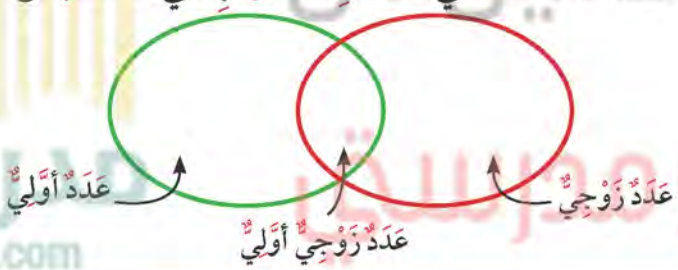

٢ أُكْتُبِ الْأَعْدادَ ٢، ٣، ٤، ٥، ٦، ٧ في الْمَكانِ الْمُناسِبِ في مُخَطَّطِ ڤن التّالي:

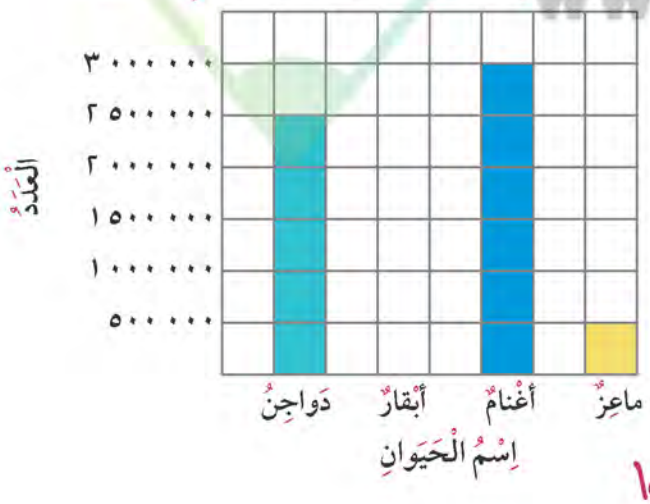

٣ إذا عَلِمْتَ أَنَّ عَدَدَ الْأَبْقارِ في الْمَزْرَعَةِ ١٥٠٠٠٠٠ بَقَرَةٍ، وَضِّحْ ذلِكَ عَلى التَّمْثيلِ الْبَيانِيِّ بِالْأَعْمِدَةِ ثُمَّ اسْتَخْدِمْهُ، وَأَجِبْ عَنِ الْأَسْئِلَةِ التّالِيَةِ:

(أَعْدادُ بَعْضِ الْحَيَواناتِ في إِحْدى الْمَزارِعِ الْعالَمِيَّةِ)

أ أَيُّ الْحَيَواناتِ أَقَلُّ عَدَدًا؟ الماعز

ب أَيُّهُما أَكْثَرُ، الدَّواجِنُ أَمِ الْأَغْنامُ؟ الاغنام

ج ما الْفَرْقُ بَيْنَ عَدَدِ الْأَبْقارِ وَعَدَدِ الْأَغْنامِ؟ ١٥٠٠٠٠٠

د أَيُّ الْحَيَواناتِ الَّتي لَوْ أُضِفْنا إِلَيْها ١٠٠٠٠٠٠ أَصْبَحَ عَدَدُها مُساوِيًا لِعَدَدِ الدَّواجِنِ؟ الابقار

تم التحميل من موقع مدرستي school-kw.com www.school-kw.com

الدَّرْسُ ٨-٤

# اِسْتِخْدامُ الْبَياناتِ: التَّمْثيلُ الْبَيانِيُّ بِالْأَعْمِدَةِ الْمُزْدَوِجَةِ

## Using Data: Double Bar Graph

**تَعَلَّمْ**

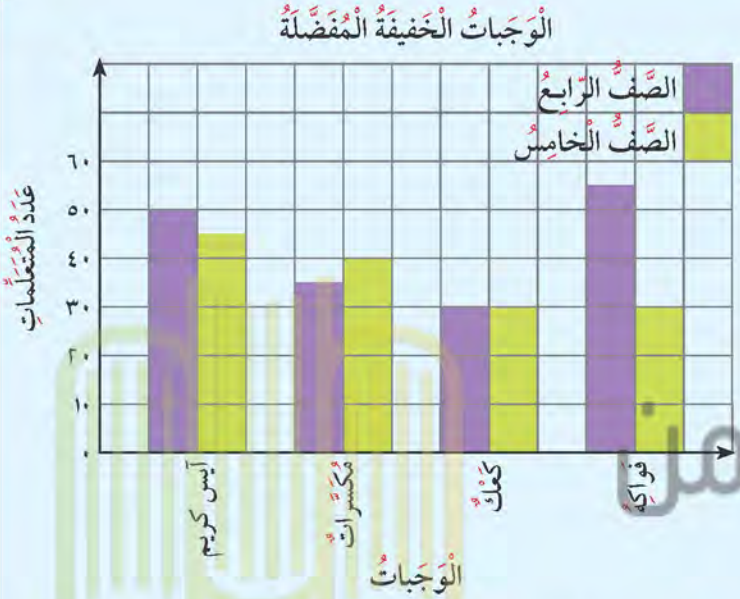

أَجْرَتْ سِهامُ مَسْحًا لِمُتَعَلِّماتٍ في الصَّفِّ الرّابِعِ والصَّفِّ الْخامِسِ عَنِ الْوَجَباتِ الْخَفيفَةِ الَّتي يُفَضِّلْنَ تَناوُلَها وَمَثَّلَتْ نَتيجَةَ الْمَسْحِ بِالتَّمْثيلِ الْبَيانِيِّ الْمُجاوِرِ.

هَلْ تَعْرِفُ اسْمَ التَّمْثيلِ الْبَيانِيِّ؟

يُسَمّى تَمْثيلًا بَيانِيًّا بِالْأَعْمِدَةِ الْمُزْدَوِجَةِ وَهُوَ يُقارِنُ بَيْنَ مَجْموعَتَيْنِ مِنَ الْبَياناتِ.

أَكْمِلْ:

١ ما الْوَجْبَةُ الْأَكْثَرُ تَفْضيلًا لِمُتَعَلِّماتِ الصَّفِّ الْخامِسِ؟ آيس كريم

٢ ما الْوَجْبَةُ الْأَكْثَرُ تَفْضيلًا لِمُتَعَلِّماتِ الصَّفِّ الرّابِعِ؟ فواكه

٣ ما الْوَجْبَةُ الَّتي تَساوى في تَفْضيلِها عَدَدُ مُتَعَلِّماتِ الصَّفَّيْنِ الرّابِعِ والْخامِسِ؟ كعك

٤ ما عَدَدُ مُتَعَلِّماتِ الصَّفِّ الرابِعِ اللَّواتي يُفَضِّلْنَ الْمُكَسَّراتِ؟ ٣٥ متعلمة

٥ بِكَمْ يَزيدُ عَدَدُ مُتَعَلِّماتِ الصَّفِّ الرّابِعِ عَنْ عَدَدِ مُتَعَلِّماتِ الصَّفِّ الْخامِسِ اللَّواتي يُفَضِّلْنَ الْفَواكِهَ؟ ٢٥ متعلمة

**لاحِظْ**

أَكْمِلِ الْجَدْوَلَ مُسْتَخْدِمًا التَّمْثيلَ الْبَيانِيَّ أَعْلاهُ.

| الْوَجَباتُ الْمُفَضَّلَةُ / الصَّفُّ | آيس كريم | مُكَسَّراتٌ | كَعْكٌ | فَواكِهُ |
|---|---|---|---|---|
| الرّابِعُ | ٥٠ | ٣٥ | ٣٠ | ٥٥ |
| الْخامِسُ | ٤٥ | ٤٠ | ٣٠ | ٣٠ |

تم التحميل من موقع مدرستي school-kw.com www.school-kw.com

تَمَرَّنْ

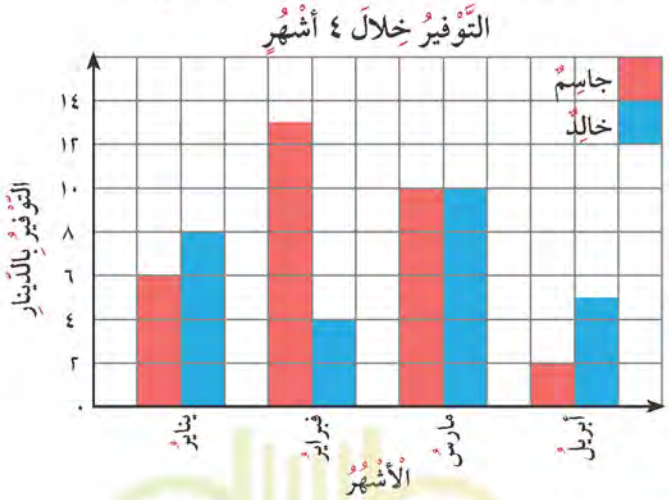

١ اِسْتَخْدِمِ التَّمْثيلَ الْبَيانِيَّ أَدْناهُ الَّذي يُبَيِّنُ ما وَفَّرَهُ جاسِمٌ وَخالِدٌ خِلالَ ٤ أَشْهُرٍ مِنَ الْمَصْروفِ الشَّهْرِيِّ في الْإِجابَةِ عَنِ الْأَسْئِلَةِ التّالِيَةِ:

أ ما الْمَبْلَغُ الَّذي وَفَّرَهُ خالِدٌ خِلالَ شَهْرِ فبراير؟ ٤

ب ما الْمَبْلَغُ الَّذي وَفَّرَهُ جاسِمٌ في شَهْرِ يناير؟ ٦

ج ما الشَّهْرُ الَّذي وَفَّرَ فيهِ خالِدٌ أَكْثَرَ مَبْلَغٍ؟ مارس

د ما الشَّهْرُ الَّذي وَفَّرَ فيهِ جاسِمٌ أَقَلَّ مَبْلَغٍ؟ ابريل

هـ ما الشَّهْرُ الَّذي تَساوى التَّوْفيرُ فيهِ عِنْدَ جاسِمٍ وَخالِدٍ؟ مارس

و ما الْمَبْلَغُ الَّذي وَفَّرَهُ جاسِمٌ خِلالَ ٤ أَشْهُرٍ؟ ٦ + ١٣ + ١٠ + ٢ = ٣١

ز مِنْ خِلالِ التَّمْثيلِ الْبَيانِيِّ، أَيُّهُما وَفَّرَ مَبْلَغًا أَكْثَرَ خِلالَ ٤ أَشْهُرٍ؟ جاسم

ح كَمْ يَحْتاجُ خالِدٌ زِيادَةً عَمّا وَفَّرَهُ في شَهْرِ فبراير لِيَتَساوى مَعْ ما وَفَّرَهُ جاسِمٌ في نَفْسِ الشَّهْرِ؟

١٣ - ٤ = ٩

---

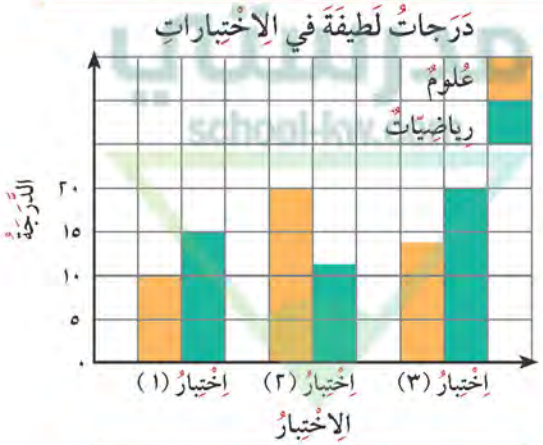

٢ التَّمْثيلُ الْبَيانِيُّ الْمُقابِلُ يُمَثِّلُ دَرَجاتِ لَطيفَةَ خِلالَ ثَلاثَةِ اخْتِباراتٍ بِمادَّتَيِ الْعُلومِ والرِّياضِيّاتِ.

اِخْتَرِ الْجَدْوَلَ الَّذي يُعَبِّرُ عَنِ التَّمْثيلِ الْبَيانِيِّ.

| | اِخْتِبارُ (١) | اِخْتِبارُ (٢) | اِخْتِبارُ (٣) |
|---|---|---|---|
| عُلومٌ | ١٠ | ٢٠ | ١٥ |
| رِياضِيّاتٌ | ١٥ | ١٢ | ٢٠ |

| | اِخْتِبارُ (١) | اِخْتِبارُ (٢) | اِخْتِبارُ (٣) |
|---|---|---|---|
| عُلومٌ | ١٥ | ١٢ | ٢٠ |
| رِياضِيّاتٌ | ١٠ | ٢٠ | ١٤ |

| | اِخْتِبارُ (١) | اِخْتِبارُ (٢) | اِخْتِبارُ (٣) |
|---|---|---|---|
| عُلومٌ | ١٠ | ٢٠ | ١٤ |
| رِياضِيّاتٌ | ١٥ | ١٢ | ٢٠ |

| | اِخْتِبارُ (١) | اِخْتِبارُ (٢) | اِخْتِبارُ (٣) |
|---|---|---|---|
| عُلومٌ | ١٠ | ١٢ | ١٤ |
| رِياضِيّاتٌ | ١٥ | ٢٠ | ٢٠ |

www.school-kw.com

الدَّرْسُ ٨-٥

# مُراجَعَةُ الْوَحْدَةِ الثّامِنَةِ

أوَّلًا: ١ أوْجِدِ النّاتِجَ:

أ
١٤٨٩١٣
+ ٥٦٠٩٢٧
٧٠٩٨٤٠

ب
٨٠٠٥٣٦
- ٥٦٤٨٣
٧٤٤٠٥٣

جـ
٨٠٥٤٢
١٤٣٩١٢
+ ٥٤٠٣٨
٢٨٨٤٩٢

٢ في الْجَدْوَلِ الْمُقابِلِ، تُوَضِّحُ إحْصائِيَّةُ عَدَدِ سُكّانِ بَعْضِ الدُّوَلِ الْأوروبيَّةِ عامَ ٢٠١٥ م.

| الدَّوْلَةُ | عَدَدُ السُّكّانِ |
|---|---|
| فرنسا | ٦٦٠٣٠٠٠٠ نَسَمَةٍ |
| ألمانيا | ٨١٠٨٣٠٠٠ نَسَمَةٍ |
| إسبانيا | ٤٦٤٦٤٠٠٠ نَسَمَةٍ |

أ ما مَجْموعُ عَدَدِ السُّكّانِ في فرنسا وَألمانيا؟

٦٦٠٣٠٠٠٠ + ٨١٠٨٣٠٠٠ = ١٤٧١١٣٠٠٠

ب بِكَمْ يَزيدُ عَدَدُ سُكّانِ ألمانيا عَنْ عَدَدِ سُكّانِ إسبانيا؟

٨١٠٨٣٠٠٠ - ٤٦٤٦٤٠٠٠ = ٣٤٦١٩٠٠٠

٣ قَدِّرْ ناتِجَ جَمْعِ الْعَدَدَيْنِ ٨٤٩١٥ ، ٣٠٧٥١

٨٤٩١٥ ← ٨٠٠٠٠
+ ٣٠٧٥١ ← ٣٠٠٠٠
١١٠٠٠٠

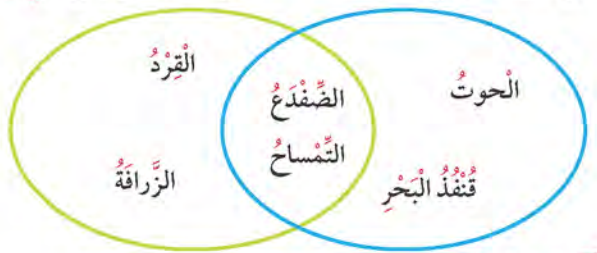

٤ اِسْتَخْدِمْ مُخَطَّطَ ڤن الَّذي يُوَضِّحُ تَصْنيفَ بَعْضِ الْحَيَواناتِ، وَأَجِبْ عَنِ الْأَسْئِلَةِ التّالِيَةِ:

أ أيٌّ مِنَ الْحَيَواناتِ تَعيشُ عَلى الْيابِسَةِ فَقَطْ؟ القرد، الزرافة

ب أيٌّ مِنَ الْحَيَواناتِ تَعيشُ في الْماءِ فَقَطْ؟ الحوت، قنفذ البحر

جـ أيٌّ مِنَ الْحَيَواناتِ يُمْكِنُها الْعَيْشُ في الْماءِ وَعَلى الْيابِسَةِ مَعًا؟ الضفدع، التمساح

www.school-kw.com

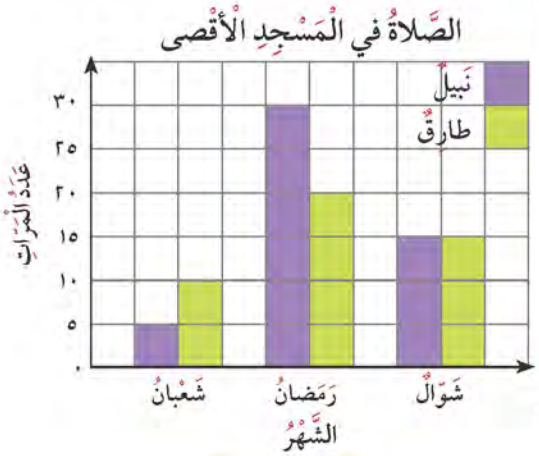

٥ اِسْتَخْدِمِ التَّمْثيلَ الْبَيانِيَّ الْمُجاوِرَ لِلْإِجابَةِ عَنِ الْأَسْئِلَةِ التّالِيَةِ:

أ ما عَدَدُ الصَّلَواتِ الَّتي صَلّاها نَبيلٌ في شَهْرِ شَعْبانَ في الْمَسْجِدِ الْأَقْصى؟ ٥

ب ما عَدَدُ الصَّلَواتِ الَّتي صَلّاها طارِقٌ خِلالَ شَهْرِ رَمَضانَ في الْمَسْجِدِ الْأَقْصى؟ ٢٠

جـ أَيُّهُما أَكْثَرُ ذَهابًا لِلصَّلاةِ في الْمَسْجِدِ الْأَقْصى خِلالَ الْأَشْهُرِ الثَّلاثَةِ؟ نبيل

د ما الشَّهْرُ الَّذي صَلّى فيهِ نَبيلٌ أَكْبَرَ عَدَدٍ مِنَ الصَّلَواتِ في الْمَسْجِدِ الْأَقْصى؟ رمضان

هـ في شَهْرِ رَمَضانَ، بِكَمْ يَزيدُ عَدَدُ صَلَواتِ نَبيلٍ عَنْ عَدَدِ صَلَواتِ طارِقٍ في الْمَسْجِدِ الْأَقْصى؟ ١٠

---

ثانِيًا: اِخْتَرِ الْإِجابَةَ الصَّحيحَةَ بِوَضْعِ ✓.

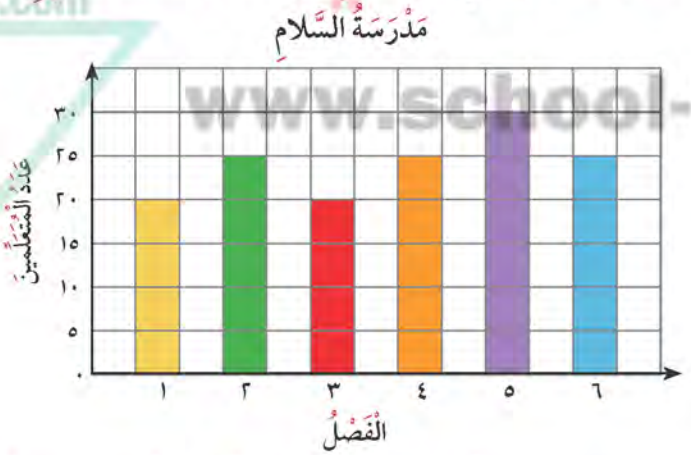

أ يُوَضِّحُ الشَّكْلُ الْبَيانِيُّ عَدَدَ الْمُتَعَلِّمينَ في كُلِّ فَصْلٍ مِنْ فُصولِ الصَّفِّ الرّابِعِ في مَدْرَسَةِ السَّلامِ.

في مَدْرَسَةِ السَّلامِ، كُلُّ فَصْلٍ يَسَعُ ٣٠ مُتَعَلِّمًا. كَمْ عَدَدُ الْمُتَعَلِّمينَ الْإِضافِيّينَ الَّذينَ يُمْكِنُ أَنْ يَلْتَحِقوا بِالْمَدْرَسَةِ لِيَكْتَمِلَ الْعَدَدُ في كُلِّ فَصْلٍ؟

٢٠ ○ ٢٥ ○ ٣٠ ○ ٣٥ ✓

www.school-kw.com

ب اِسْتَلَمَتْ مُنيرَةُ الْجَدْوَلَ الْمُقابِلَ مِنْ مُعَلِّمَتِها وَطَلَبَتْ مِنْها تَحْديدَ التَّمْثيلِ الْبَيانِيِّ الْمُناسِبِ لِبَياناتِ الْجَدْوَلِ.
أيٌّ مِنْ هذِهِ التَّمْثيلاتِ يَجِبُ عَلى مُنيرَةَ اخْتِيارُها؟

| مِقْدارُ ما تُوَفِّرُهُ بَعْضُ الْمُتَعَلِّماتِ | |
|---|---|
| الِاسْمُ | الْمَبْلَغُ |
| سارَةُ | ٢٢ دينارًا |
| بَيانُ | ١٥ دينارًا |
| دانَةُ | ١٧ دينارًا |
| لَيْلى | ١٠ دَنانيرَ |

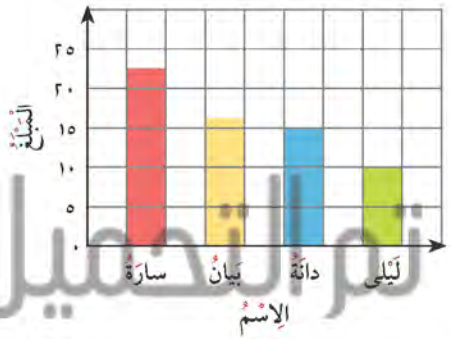


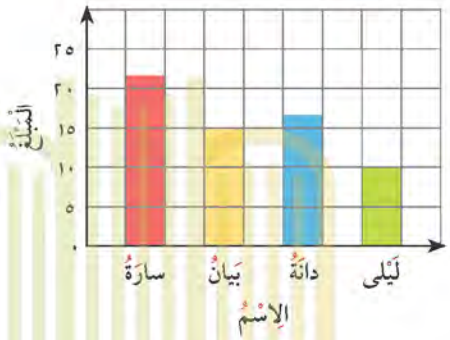


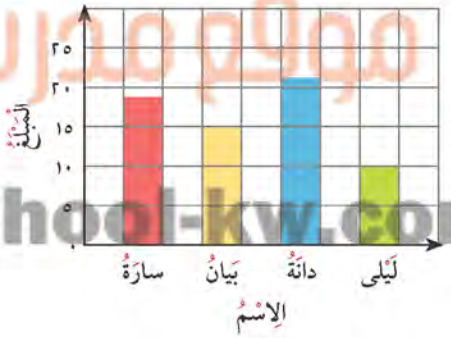


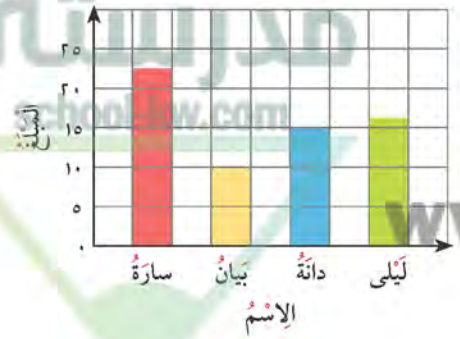


تم التحميل من
موقع مدرستي
www.school-kw.com

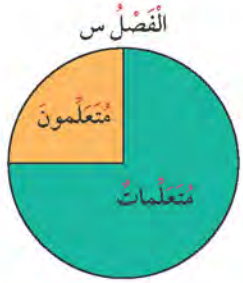

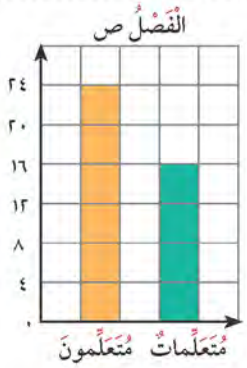

ج في كُلٍّ مِنَ الْفَصْلَيْنِ س ، ص ٤٠ مُتَعَلِّمًا.
عَدَدُ الْمُتَعَلِّماتِ في الْفَصْلِ س أَكْبَرُ مِنْ عَدَدِ الْمُتَعَلِّماتِ في الْفَصْلِ ص. بِكَمْ يَزيدُ عَدَدُ الْمُتَعَلِّماتِ في الْفَصْلِ س عَنْ عَدَدِ الْمُتَعَلِّماتِ في الْفَصْلِ ص؟

١٤ ١٦ ٢٤ ٣٠

الْوَحْدَةُ التّاسِعَةُ

# ضَرْبُ وَقِسْمَةُ الْأَعْدادِ الْكُلِّيَّةِ

# Multiplying and Dividing Whole Numbers

## الصِّناعَةُ والتِّجارَةُ Industry and Commerce

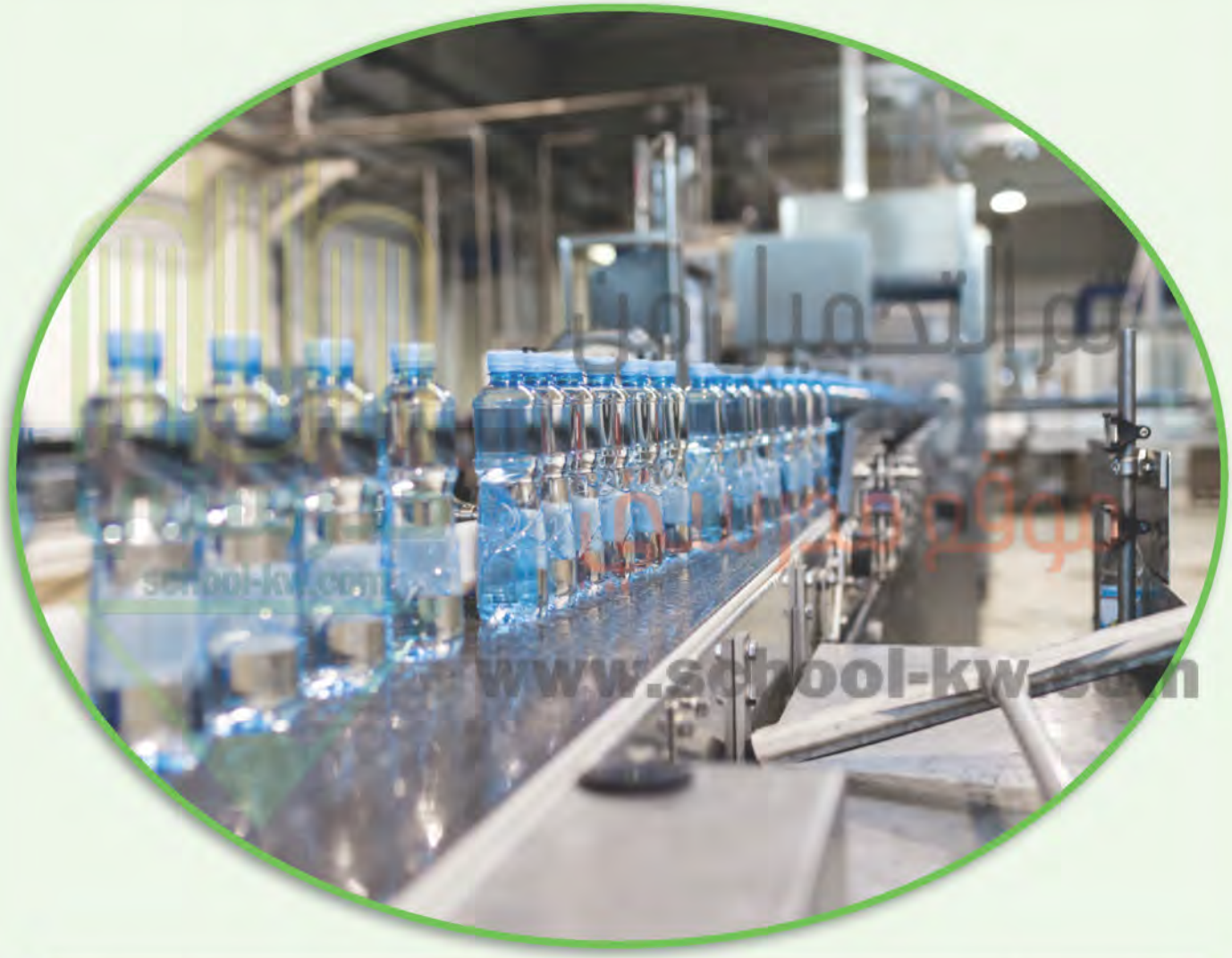

تُساعِدُ الصِّناعَةُ والتِّجارَةُ في الْحَدِّ مِنَ الْفَقْرِ وَتُؤَدّي إلى خَلْقِ وَظائِفَ مُسْتَقِرَّةٍ وَزِيادَةِ دَخْلِ الْفَرْدِ، وَبِالتّالي تَحْسينِ سُبُلِ الْعَيْشِ.

قالَ تَعالى: ﴿ مَّثَلُ ٱلَّذِينَ يُنفِقُونَ أَمْوَٰلَهُمْ فِى سَبِيلِ ٱللَّهِ كَمَثَلِ حَبَّةٍ أَنۢبَتَتْ سَبْعَ سَنَابِلَ فِى كُلِّ سُنۢبُلَةٍ مِّاْئَةُ حَبَّةٍ ۗ وَٱللَّهُ يُضَٰعِفُ لِمَن يَشَآءُ ۗ وَٱللَّهُ وَٰسِعٌ عَلِيمٌ ﴿٢٦١﴾ ﴾ آية ٢٦١ (سورة البقرة)

# الرِّياضِيّاتُ في الْمَنْزِلِ

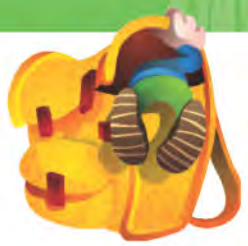

Maths at Home

أَهْلِيَ الْأَعِزّاءَ:

سَنَتَعَلَّمُ في هذِهِ الْوَحْدَةِ خَواصَّ الضَّرْبِ والضَّرْبَ في الْعَدَدِ ١٠ وَمُضاعَفاتِهِ وَضَرْبَ الْأَعْدادِ الْكُلِّيَّةِ بِناتِجٍ لا يَزيدُ عَنْ ١٠٠٠٠٠٠ ، أَنْماطَ الْقِسْمَةِ والْقِسْمَةَ عَلى مُضاعَفاتِ الْعَدَدِ ١٠ ، قِسْمَةَ أَعْدادٍ كُلِّيَّةٍ لا تَزيدُ عَنْ ١٠٠٠٠٠٠ عَلى عَدَدٍ مُكَوَّنٍ رَمْزُهُ مِنْ رَقْمَيْنِ عَلى الْأَكْثَرِ، إيجادَ الْعَدَدِ الْمَجْهولِ.

## مَشْروعُ الْوَحْدَةِ

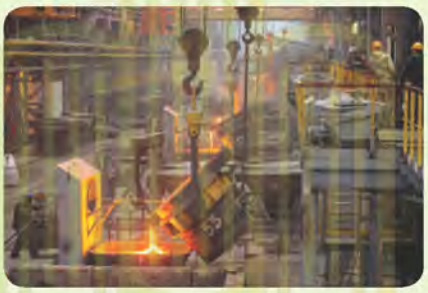

تُعْتَبَرُ الصّينُ أَكْبَرَ مُنْتِجٍ وَمُصَنِّعٍ لِلْحَديدِ، حَيْثُ إِنَّها تَصْنَعُ ٨٠٠ مليونِ طنٍّ وباقي الْعالَمِ يَصْنَعُ ٨٠٠ مليونِ طنٍّ بِإِجْمالِيٍّ عالَمِيٍّ هُوَ مليارٌ وَ٦٠٠ مليونِ طنٍّ.

الطنُّ وَحْدَةٌ لِقِياسِ الْوَزْنِ ، طنٌّ = ١٠٠٠ كيلوجرام

### أَنْشِطَةُ الْمَشْروعِ:

إذا كانَ سِعْرُ طُنِّ الْحَديدِ الْواحِدِ ٦٥ دينارًا، وَكُلُّ مَبْنًى مِنَ الْمَباني التّالِيَةِ يَحْتاجُ إِلى كَمِّيَّةِ الْحَديدِ الْمُوَضَّحَةِ.

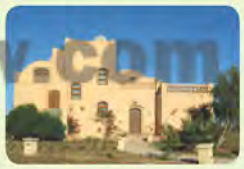

مَنْزِلٌ
٥٠ طنًّا

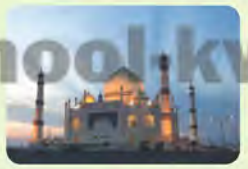

مَسْجِدٌ
٧٣ طنًّا

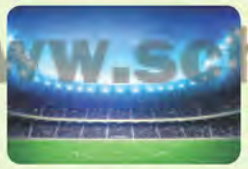

مَلْعَبٌ
٢٠٨ أطنانٍ

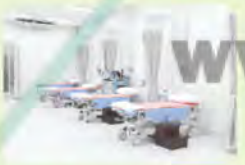

مُسْتَوْصَفٌ
٢٦١ طنًّا

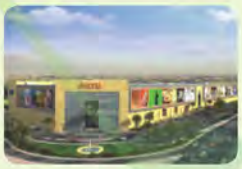

مُجَمَّعٌ
٥٩٤ طنًّا

- يُقَسِّمُ مُتَعَلِّمو الْفَصْلِ إلى مَجْموعاتٍ.
- اِخْتَرْ أَنْتَ وَمَجْموعَتُكَ الْمَبْنى الَّذي تُريدُ بِناءَهُ.
- حَدِّدْ سِعْرَ طنِّ الْحَديدِ لِهذا الْمَبْنى.
- أَوْجِدْ سِعْرَ ما تَحْتاجُ إِلَيْهِ مِنْ حَديدٍ لِلْبِناءِ.
- إذا اشْتَرَيْتَ حَديدًا بِسِعْرِ ٣٤٤٥ دينارًا، فَكَمْ طنًّا مِنَ الْحَديدِ اشْتَرَيْتَ؟
- تَبادَلِ الْأَدْوارَ مَعْ مَجْموعاتِ الْفَصْلِ وَأَوْجِدِ الْأَسْعارَ.

تم التحميل من موقع مدرستي www.school-kw.com

الدَّرْسُ ٩-١

# خَواصُّ الضَّرْبِ والضَّرْبُ في الْعَدَدِ ١٠ وَمُضاعَفاتُهُ

# Multiplication Properties and Multiplying by 10 and their Multiples

## تَعَلَّمْ

بِإمْكانِكَ اسْتِخْدامُ حَقائِقِ الضَّرْبِ الْأساسِيَّةِ والْأنْماطِ لِإيجادِ النّاتِجِ. اِبْحَثْ عَنْ أنْماطٍ وَأكْمِلْ.

**أ**

٢ × ١ = ٢

٢ × ١٠ = ٢٠

٢ × ١٠٠ = ٢٠٠

٢ × ١٠٠٠ = ٢٠٠٠

٢ × ١٠٠٠٠ = ٢٠٠٠٠

٢ × ١٠٠٠٠٠ = ٢٠٠٠٠٠

٢ × ١٠٠٠٠٠٠ = ٢٠٠٠٠٠٠

**ب**

٦ × ٣ = ١٨

٦ × ٣٠ = ١٨٠

٦ × ٣٠٠ = ١٨٠٠

٦ × ٣٠٠٠ = ١٨٠٠٠

٦ × ٣٠٠٠٠ = ١٨٠٠٠٠

٦ × ٣٠٠٠٠٠ = ١٨٠٠٠٠٠

**جـ**

٥ × ٤ = ٢٠

٥ × ٤٠ = ٢٠٠

٥ × ٤٠٠ = ٢٠٠٠

٥ × ٤٠٠٠ = ٢٠٠٠٠

٥ × ٤٠٠٠٠ = ٢٠٠٠٠٠

٥ × ٤٠٠٠٠٠ = ٢٠٠٠٠٠٠

ما هِيَ الْأنْماطُ الَّتي وَجَدْتَها؟

**د**

٤ × ١ = ٤

٤ × ١٠ = ٤٠

٤ × ١٠٠ = ٤٠٠

٤ × ١٠٠٠ = ٤٠٠٠

٤ × ١٠٠٠٠ = ٤٠٠٠٠

٤ × ١٠٠٠٠٠ = ٤٠٠٠٠٠

**هـ**

٧ × ٦ = ٤٢

٧ × ٦٠ = ٤٢٠

٧ × ٦٠٠ = ٤٢٠٠

٧ × ٦٠٠٠ = ٤٢٠٠٠

٧ × ٦٠٠٠٠ = ٤٢٠٠٠٠

**و**

٥ × ٨ = ٤٠

٥ × ٨٠ = ٤٠٠

٥ × ٨٠٠ = ٤٠٠٠

٥ × ٨٠٠٠ = ٤٠٠٠٠

٥ × ٨٠٠٠٠ = ٤٠٠٠٠٠

ما هِيَ الْأنْماطُ الَّتي وَجَدْتَها؟

## أُرْبُطْ

يُمْكِنُكَ اسْتِخْدامُ لَوْحَةِ الْمِئَةِ لِلْعَدِّ بِالْعَشَراتِ فَتَحْصُلُ عَلى ١٠، ٢٠، ٣٠، ٤٠، ٥٠، ...

وَتُسَمّى مُضاعَفاتِ الْعَدَدِ ١٠، وَيُمْكِنُكَ الْحُصولُ عَلى مُضاعَفاتِ أيِّ عَدَدٍ بِالضَّرْبِ في ١، ٢، ٣، ٤، ٥، ...

فَمَثَلًا: مُضاعَفاتُ الْعَدَدِ ٤ هِيَ ٤، ٨، ١٢، ١٦، ...

مُضاعَفاتُ الْعَدَدِ ٩ هِيَ ٩، ١٨، ٢٧، ٣٦، ...

| | | | | | | | | | |
|---|---|---|---|---|---|---|---|---|---|
| ١ | ٢ | ٣ | ٤ | ٥ | ٦ | ٧ | ٨ | ٩ | ١٠ |
| ١١ | ١٢ | ١٣ | ١٤ | ١٥ | ١٦ | ١٧ | ١٨ | ١٩ | ٢٠ |
| ٢١ | ٢٢ | ٢٣ | ٢٤ | ٢٥ | ٢٦ | ٢٧ | ٢٨ | ٢٩ | ٣٠ |
| ٣١ | ٣٢ | ٣٣ | ٣٤ | ٣٥ | ٣٦ | ٣٧ | ٣٨ | ٣٩ | ٤٠ |
| ٤١ | ٤٢ | ٤٣ | ٤٤ | ٤٥ | ٤٦ | ٤٧ | ٤٨ | ٤٩ | ٥٠ |
| ٥١ | ٥٢ | ٥٣ | ٥٤ | ٥٥ | ٥٦ | ٥٧ | ٥٨ | ٥٩ | ٦٠ |
| ٦١ | ٦٢ | ٦٣ | ٦٤ | ٦٥ | ٦٦ | ٦٧ | ٦٨ | ٦٩ | ٧٠ |
| ٧١ | ٧٢ | ٧٣ | ٧٤ | ٧٥ | ٧٦ | ٧٧ | ٧٨ | ٧٩ | ٨٠ |
| ٨١ | ٨٢ | ٨٣ | ٨٤ | ٨٥ | ٨٦ | ٨٧ | ٨٨ | ٨٩ | ٩٠ |
| ٩١ | ٩٢ | ٩٣ | ٩٤ | ٩٥ | ٩٦ | ٩٧ | ٩٨ | ٩٩ | ١٠٠ |

تم التحميل من
موقع مدرستي
www.school-kw.com

## تَعَلَّمْ

أوْجِدِ النّاتِجَ:

أ ٧ × ١٣ = [ ؟ ]

أعِدْ كِتابَةَ ١٣ عَلى شَكْلِ ٣ + ١٠

٧ × ١٣ = ٧ × (٣ + ١٠)

= (٧ × ٣) + (٧ × ١٠)

= ٢١ + ٧٠

= ٩١

فَيَكونُ ٧ × ١٣ = ٩١

ب ٥ × ١٩٨ = [ ؟ ]

أعِدْ كِتابَةَ ١٩٨ عَلى شَكْلِ ٢٠٠ − ٢

٥ × ١٩٨ = ٥ × (٢٠٠ − ٢)

= (٥ × ٢٠٠) − (٥ × ٢)

= ١٠٠٠ − ١٠

= ٩٩٠

فَيَكونُ ٥ × ١٩٨ = ٩٩٠

## لاحِظْ

أكْمِلْ:

أ ٦ × ١٤ = ٦ × (٤ + [ ١٠ ])

ب ٥ × ١٩ = ٥ × (٢٠ − [ ١ ])

جـ ٨ × ١٠٣ = ٨ × ([ ٣ ] + ١٠٠)

د ٣ × ٢٩٦ = ٣ × ([ ٣٠٠ ] − ٤)

هـ ٤ × ٢٠٢ = ٤ × ([ ٢ ] + [ ٢٠٠ ])

و ٢ × ٥٩٧ = ٢ × ([ ٦٠٠ ] − [ ٣ ])

## تَمَرَّنْ ١ أوْجِدِ النّاتِجَ:

أ ١٤ × ١٠٠ = [ ١٤٠٠ ]

ب ١٠٠٠ × ٢٧ = [ ٢٧٠٠٠ ]

جـ ٦٠ × ١٠ = [ ٦٠٠ ]

د ٨٠ × ١٠٠٠ = [ ٨٠٠٠٠ ]

هـ ٢٠٠٠٠ × ٧ = [ ١٤٠٠٠٠ ]

و ٣٠ × ٩٠٠ = [ ٢٧٠٠٠ ]

ز ٥ × ٦٠٠ = [ ٣٠٠٠ ]

ح ٥٠٠ × ٢٠٠٠ = [ ١٠٠٠٠٠٠ ]

ط
٧
× ٧٠٠٠٠
[ ٤٩٠٠٠٠ ]

ي
٣٠٠
× ٨٠
[ ٢٤٠٠٠ ]

ك
٦٠٠٠
× ٩٠
[ ٥٤٠٠٠٠ ]

ل
٤٠
× ٤٠٠
[ ١٦٠٠٠ ]

تم التحميل من موقع مدرستي الكويتية www.school-kw.com

٢ أكْمِلْ:

أ ٨ × ٣٢ = ٨ × ( ٢ + ٣٠ )

= ( ٨ × ٢ ) + ( ٨ × ٣٠ )

= ١٦ + ٢٤٠

= ٢٥٦

ب ٤ × ٩٧ = ٤ × ( ١٠٠ − ٣ )

= ٤ × ١٠٠ − ٤ × ٣

= ٤٠٠ − ١٢

= ٣٨٨

ج ١١ × ١٠٢ = ١١ × ( ٢ + ١٠٠ )

= ( ١١ × ٢ ) + ( ١١ × ١٠٠ )

= ٢٢ + ١١٠٠

= ١١٢٢

د ٢٠ × ٤٩٥ = ٢٠ × ( ٥٠٠ − ٥ )

= ٢٠ × ٥٠٠ − ٢٠ × ٥

= ١٠٠٠٠ − ١٠٠

= ٩٩٠٠

٣ عَدَدُ عُمّالِ مَصْنَعِ أحْذِيَةٍ ٩٠ عامِلًا. إذا كانَ راتِبُ الْعامِلِ الْواحِدِ ٣٠٠ دينارٍ شَهْرِيًّا، فَكَمْ يَتَقاضى جَميعُ الْعُمّالِ في شَهْرٍ واحِدٍ؟ ٩٠ × ٣٠٠ = ٢٧٠٠٠ دينار

٤ لَدى سَعودٍ ٨٠ وَرَقَةً نَقْدِيَّةً فِئَةَ الْعِشْرينَ دينارًا، كَمْ دينارًا لَدى سَعودٍ؟ ٨٠ × ٢٠ = ١٦٠٠

٥ بَدَأَتْ جَميلَةُ الْعَدَّ بِالْأَرْبَعاتِ حَيْثُ كَتَبَتْ: ٨ ، ١٢ ، ١٦ ، ٢٠. ما الْعَدَدُ التّالي الَّذي يَجِبُ عَلَيْها كِتابَتُهُ؟ فَسِّرْ إجابَتَكَ. ٢٤ لأن ٢٠ + ٤ = ٢٤

٦ تَقْييمٌ ذاتِيٌّ ظَلِّلْ ✓ إذا كانَتِ الْعِبارَةُ صَحيحَةً، وَظَلِّلْ ✗ إذا كانَتِ الْعِبارَةُ خَطَأً.

أ ٨٠ × ٧٠٠ = ٥٦٠٠٠ ✓ ✗

ب ٦ × ٥٠٠٠ = ٣٠٠٠ ✓ ✗

ج ٢ × ( ٣٠٠ − ٢ ) = ( ٢ × ٣٠٠ ) − ( ٢ × ٢ ) ✓ ✗

تم التحميل من
موقع مدرستي الكويتية
school-kw.com
www.school-kw.com

الدَّرْسُ ٩-٢

# ضَرْبُ عَدَدٍ مُكَوَّنٍ رَمْزُهُ مِنْ رَقْمٍ واحِدٍ في آخَرَ مُكَوَّنٍ رَمْزُهُ مِنْ رَقْمَيْنِ أَوْ أَكْثَرَ

## Multiplying a 1-Digit Number by a 2-or more Digit Number

### تَعَلَّمْ

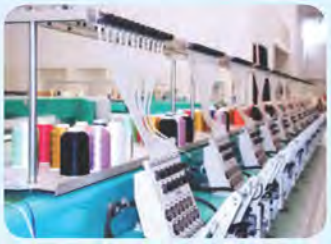

في أَحَدِ مَصانِعِ النَّسيجِ تُنْتِجُ إِحْدى الآلاتِ ٦٢ مترًا مِنَ الْقُماشِ في السّاعَةِ الْواحِدَةِ. فَكَمْ مترًا مِنَ الْقُماشِ تُنْتِجُ في ٥ ساعاتٍ؟ ٥ × ٦٢ = ؟

يُمْكِنُكَ اسْتِخْدامُ الْجَمْعِ الْمُتَكَرِّرِ ٥ × ٦٢ = ٦٢ + ٦٢ + ٦٢ + ٦٢ + ٦٢ = ٣١٠

كَما يُمْكِنُكَ اتِّباعُ الْخُطُواتِ التّالِيَةِ لِإيجادِ النّاتِجِ:

**الْخُطْوَةُ ١ :** اِضْرِبْ بِالآحادِ. أَعِدِ التَّسْمِيَةَ عِنْدَ الْحاجَةِ.

١

٦٢
× ٥
٠

٥ × ٢ آحادٍ = ١٠ آحادٍ

١٠ آحادٍ = ٠ آحادٍ وَ١ عَشَراتٍ

**الْخُطْوَةُ ٢ :** اِضْرِبْ بِالْعَشَراتِ. اِجْمَعِ الْعَشَرَةَ الزّائِدَةَ.

١

٦٢
× ٥
٣١٠

٥ × ٦ عَشَراتٍ = ٣٠ عَشَرَةً

٣٠ عَشَرَةً + ١ عَشَراتٍ = ٣١ عَشَرَةً

٣١ عَشَرَةً = ١ عَشَراتٍ وَ٣ مِئاتٍ

فَيَكونُ ٥ × ٦٢ = ٣١٠ إِذًا تُنْتِجُ الآلَةُ في ٥ ساعاتٍ ٣١٠ أمتارٍ مِنَ الْقُماشِ.

---

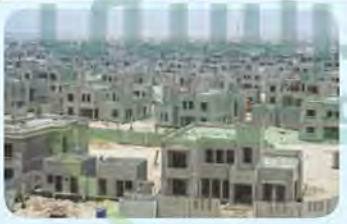

في أَحَدِ مَشاريعِ الإِسْكانِ الَّتي تَقومُ بِها الدَّوْلَةُ، اُتُّفِقَ عَلى بِناءِ ٢٣٥ بِنايَةً، تَتَكَوَّنُ الْبِنايَةُ مِنْ ٤ شِقَقٍ. كَمْ عَدَدُ الشِّقَقِ في هذا الْمَشْروعِ؟

٤ × ٢٣٥ = ؟

يُمْكِنُكَ اسْتِخْدامُ الْجَمْعِ الْمُتَكَرِّرِ ٤ × ٢٣٥ = ٢٣٥ + ٢٣٥ + ٢٣٥ + ٢٣٥ = ٩٤٠

كَما يُمْكِنُكَ اتِّباعُ الْخُطُواتِ التّالِيَةِ لِإيجادِ النّاتِجِ:

**الْخُطْوَةُ ١ :** اِضْرِبْ بِالآحادِ. أَعِدِ التَّسْمِيَةَ عِنْدَ الْحاجَةِ.

٢

٢٣٥
× ٤
٠

٤ × ٥ آحادٍ = ٢٠ آحادًا

٢٠ آحادًا = ٠ آحادٍ و٢ عَشَراتٍ

**الْخُطْوَةُ ٢ :** اِضْرِبْ بِالْعَشَراتِ. اِجْمَعِ الْعَشَرَةَ الزّائِدَةَ. أَعِدِ التَّسْمِيَةَ عِنْدَ الْحاجَةِ.

٢ ١

٢٣٥
× ٤
٤٠

٤ × ٣ عَشَراتٍ = ١٢ عَشَرَةً

١٢ عَشَرَةً + ٢ عَشَراتٍ = ١٤ عَشَرَةً

١٤ عَشَرَةً = ٤ عَشَراتٍ وَ١ مِئاتٍ

**الْخُطْوَةُ ٣ :** اِضْرِبْ بِالْمِئاتِ. اِجْمَعِ الْمِئَةَ الزّائِدَةَ.

٢ ١

٢٣٥
× ٤
٩٤٠

٤ × ٢ مِئاتٍ = ٨ مِئاتٍ

٨ مِئاتٍ + ١ مِئاتٍ = ٩ مِئاتٍ

فَيَكونُ ٤ × ٢٣٥ = ٩٤٠ إِذًا عَدَدُ الشِّقَقِ في الْمَشْروعِ ٩٤٠ شِقَّةً.

تم التحميل من
موقع مدرستي الكويتية
www.school-kw.com

**تَعْبيرٌ شَفَهِيٌّ** ماذا لَوْ كانَ عَدَدُ الْبِناياتِ في الْمَشْروعِ الْإِسْكانِيِّ ١٢٣٥ بِنايَةً؟ اِشْرَحِ الْخُطْوَةَ الرّابِعَةَ في الْحَلِّ.

**تَمَرَّنْ** ١ أكْمِلْ:

أ
١
٣ ٥
× ٦
١ ١ ٣

ب
١
١ ٣ ٦ ٤
× ٢
٢ ٦ ٢ ٩

جـ
٢ ٥ ١
٣ ٠ ٨ ٢ ١
× ٧
١ ٢ ٦ ٩ ٨

٢ أوْجِدِ النّاتِجَ.

أ
٣ ١
٤ ١ ٧
× ٩
٦ ٢ ٤ ٦

ب
٤ ٤
٦ ٥ ١ ٢
× ٤
٢ ٤ ٦ ٨

جـ ٣ × ٤٠٨٣ = ١٢٢٤٩

٣ اِضْرِبْ ٩ في ٩٠٩٠٠ ٩ × ٩٠٩٠٠ = ٨١٨١٠٠

٤ يُنْتِجُ أحَدُ مَصانِعِ الْأَوْراقِ ٩١٥٠ دَفْتَرًا يَوْمِيًّا. فَكَمْ دَفْتَرًا يُنْتِجُ خِلالَ أُسْبوعٍ؟

٧ × ٩١٥٠ = ٦٤٠٥٠

٥ أكْمِلْ:

أ

| × | ٢٠٠٠ | ٢٠٢٠ | ٢٠٠٤ |
|---|---|---|---|
| ٣ | ٦٠٠٠ | ٦٠٦٠ | ٦٠١٢ |

ب

| × | ٣٠ | ١٠٠٧ | ٢٢٠٥١ |
|---|---|---|---|
| ٤٠ | ١٢٠٠ | ٤٠٢٨٠ | ٨٢٠٤٠ |

٦ **تَقْييمٌ ذاتِيٌّ** أوْجِدِ النّاتِجَ: ٩٥٤ × ٥ ٩٥٤ × ٥ = ٤٧٧٠

تم التحميل من موقع مدرستي school-kw.com www.school-kw.com

الدَّرْسُ ٩-٣

# ضَرْبُ عَدَدٍ مُكَوَّنٍ رَمْزُهُ مِنْ رَقْمَيْنِ في آخَرَ مُكَوَّنٍ رَمْزُهُ مِنْ رَقْمَيْنِ أَوْ أَكْثَرَ

## Multiplying a 2-Digit Number by a 2-or more Digit Number

**تَعَلَّمْ**

طَلَبَ أَحَدُ الْمَطاعِمِ مِنَ الْمَصْنَعِ ٥٣ عُلْبَةً مِنَ الصُّحونِ في كُلٍّ مِنْها ١٢ صَحْنًا. كَمْ عَدَدُ الصُّحونِ الَّتي يَحْصُلُ عَلَيْها الْمَطْعَمُ؟ ٥٣ × ١٢ = ؟

حَلَّ كُلٌّ مِنْ إبراهيمَ وَبَدْرٍ الْمَسْأَلَةَ بِطَريقَتَيْنِ مُخْتَلِفَتَيْنِ.

### طَريقَةُ إبْراهيمَ

١٢
× ٥٣
٣٦
٣٠٠
١٠٠
+ ٥٠٠
٦٣٦

ضَرَبْتُ ٣ × ٢، ٣ × ١٠ ثُمَّ ضَرَبْتُ ٥٠ × ٢، ٥٠ × ١٠ وَمِنْ ثَمَّ جَمَعْتُ النَّواتِجَ.

### طَريقَةُ بَدْرٍ

١٢
× ٥٣
٣٦
+ ٦٠٠
٦٣٦

ضَرَبْتُ ٣ × ١٢، ثُمَّ ضَرَبْتُ ٥٠ × ١٢، وَمِنْ ثَمَّ جَمَعْتُ النَّواتِجَ.

فَيَكونُ ٥٣ × ١٢ = ٦٣٦

إذًا يَحْصُلُ الْمَطْعَمُ عَلى ٦٣٦ صَحْنًا.

---

أَوْجِدْ ناتِجَ ٢٤ × ١٣٥

يُمْكِنُكَ اتِّباعُ الْخُطُواتِ التّالِيَةِ لِإيجادِ النّاتِجِ:

**الْخُطْوَةُ ١:** اِضْرِبْ ٤ × ١٣٥
أَعِدِ التَّسْمِيَةَ عِنْدَ الْحاجَةِ.

[١] [٢]
١٣٥
× ٢٤
٥٤٠

**الْخُطْوَةُ ٢:** اِضْرِبْ ٢٠ × ١٣٥
أَعِدِ التَّسْمِيَةَ عِنْدَ الْحاجَةِ.

[١]
[١] [٢]
١٣٥
× ٢٤
٥٤٠
٢٧٠٠

**الْخُطْوَةُ ٣:** اِجْمَعِ النَّواتِجَ.

[١]
[١] [٢]
١٣٥
× ٢٤
[١] ٥٤٠
+ ٢٧٠٠
٣٢٤٠

فَيَكونُ ٢٤ × ١٣٥ = ٣٢٤٠

تم التحميل من موقع مدرستي school-kw.com www.school-kw.com

## تَمَرَّنْ ١ أكْمِلْ:

أ
٥٤
× ٢١
٥٤
+ ٨٠ (١٠)
١١٣٤

ب
٨٤
× ٥٧
٥٨
+ ٥٠ (٢٠)
٤٧٨٨

ج
٦٥٦
× ٣٣
٩٦٨
+ ٩٦٨٠ (١٩٦٨٠)
٢١٦٤٨

(١١ ١١)

## ٢ أوْجِدِ النّاتِجَ.

أ
٩٣
× ٧١
٩٣
+ ٦٥١٠
٦٦٠٣

ب
١٠٥
× ١٨
٨٤٠
+ ١٠٥٠
١٨٩٠

ج
١٧٥٤
× ٦٦
١٠٥٢٤
+ ١٠٥٢٤٠
١١٥٧٦٤

د
٩١٣٠
× ٩٢
١٨٢٦٠
+ ٨٢١٧٠٠
٨٣٩٩٦٠

هـ ٣٧ × ٢٠٥٧ = ٧٦١٠٩

و ١٣٩٥ × ٥٤ = ٢٧٧٥٠٦

## ٣ يُنْتِجُ أحَدُ مَصانِعِ الْعُطورِ ٣٤٥٠ عُبُوَّةً مِنَ الْعِطْرِ في الْيَوْمِ الْواحِدِ، ما كَمِّيَّةُ الْإنْتاجِ في شَهْرِ مارسَ؟ عِلْمًا بِأنَّ الْمَصْنَعَ يَعْمَلُ كُلَّ أيّامِ الْأُسْبوعِ.

٣٤٥٠ × ٣١ = ١٠٦٩٥٠

## ٤ إذا ضَرَبْتَ عَدَدَيْنِ مُكَوَّنٍ رَمْزُ كُلٍّ مِنْهُما مِنْ رَقْمَيْنِ، فَهَلْ يُمْكِنُ أنْ يَكونُ ناتِجُ الضَّرْبِ عَدَدًا مُكَوَّنًا رَمْزُهُ مِنْ رَقْمَيْنِ؟ فَسِّرْ إجابَتَكَ.

كلا ، لاننا عندما نضرب عشرات العدد الاول في العدد الثاني نحصل على عدد مكون رمزه من ٣ او ٤ ارقام

## ٥ أوْجِدْ تَكْلِفَةَ الْحَديدِ اللّازِمَةَ لِبِناءِ مَلْعَبٍ. (أُنْظُرْ إلى الصَّفْحَةِ ٤٦)

٦٥ × ٢٠٨ = ١٣٥٢٠

تم التحميل من موقع مدرستي الكويتية
www.school-kw.com

الدَّرْسُ ٩-٤

# اِسْتِكْشافُ ضَرْبِ عَدَدَيْنِ مُكَوَّنٍ رَمْزُ كُلٍّ مِنْهُما مِنْ ٣ أَرْقامٍ

# Exploring Multiplication of Two 3-Digit Numbers

## تَعَلَّمْ

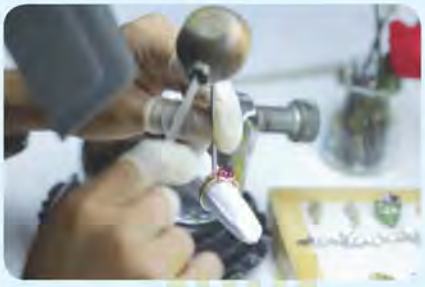

قامَ مَصْنَعُ مُجَوْهَراتٍ بِصِناعَةِ ١٢٣ قِطْعَةَ مُجَوْهَراتٍ تَحْوي الْواحِدَةُ مِنْها ٤٢١ قِطْعَةً مِنَ الْأَحْجارِ الْكَريمَةِ.

ما الْعَدَدُ الْكُلِّيُّ لِلْأَحْجارِ الْكَريمَةِ الَّتي تَمَّ اسْتِخْدامُها؟

١٢٣ × ٤٢١ = ؟

يُمْكِنُكَ إيجادُ النّاتِجِ كالتّالي:

١٢٣ × ٤٢١ = (٣ + ٢٠ + ١٠٠) × ٤٢١

= ٣ × ٤٢١ + ٢٠ × ٤٢١ + ١٠٠ × ٤٢١

= ١٢٦٣ + ٨٤٢٠ + ٤٢١٠٠

= ٥١٧٨٣

| | | | | |
|---|---|---|---|---|
| | | ١ | ٢ | ٤ |
| × | | ٣ | ٢ | ١ |
| | | ٣ | ٦ | ٢ | ١ | ← ٣ × ٤٢١ |
| | | ٠ | ٢ | ٤ | ٨ | ← ٢٠ × ٤٢١ |
| + | | ٠ | ٠ | ١ | ٢ | ٤ | ← ١٠٠ × ٤٢١ |
| | | ٣ | ٨ | ٧ | ١ | ٥ |

فَيَكونُ ١٢٣ × ٤٢١ = ٥١٧٨٣

إذًا عَدَدُ الْأَحْجارِ الْكَريمَةِ الَّتي تَمَّ اسْتِخْدامُها ٥١٧٨٣ قِطْعَةً

## لاحِظْ

أَكْمِلْ:

**أ** ٣٠٥ × ١٧٤

= ٣٠٥ × (٤ + ٧٠ + ١٠٠)

= ٣٠٥ × ٤ + ٣٠٥ × ٧٠ + ٣٠٥ × ١٠٠

= ١٢٢٠ + ٢١٣٥٠ + ٣٠٥٠٠

= ٥٣٠٧٠

**ب** ١٧٤ × ٣٠٥

= ١٧٤ × (٥ + ٣٠٠)

= ١٧٤ × ٥ + ١٧٤ × ٣٠٠

= ٨٧٠ + ٥٢٢٠٠

= ٥٣٠٧٠

ماذا تُلاحِظُ؟

تم التحميل من موقع مدرستي school-kw.com www.school-kw.com

## تَمَرَّنْ

**١** أكْمِلْ:

**أ** ٦١٢ × ٥٣١

= ٦١٢ × (١ + ٣٠ + ٥٠٠)

= ٦١٢ × [١] + ٦١٢ × ٣٠ + [٦١٢] × ٥٠٠

= ٦١٢ + [١٨٣٦٠] + ٣٠٦٠٠٠

= [٣٢٤٩٧٢]

**ب** ٨٢٤ × ١٠٢

= ٨٢٤ × (٢ + ١٠٠)

= ٨٢٤ × [٢] + [٨٢٤] × ١٠٠

= ١٦٤٨ + [٨٢٤٠٠]

= [٨٤٠٤٨]

**جـ**

٣٧٢
× ١٤٢
٧٤٤
١٤٨٨٠
٣٧٢٠٠
٥٢٨٢٤

٣٧٢ × ١٠٠ ⟵ [٣٧٢]

٣٧٢ × ٤٠ ⟵ [١٤٨٨٠]

٣٧٢ × ٢ ⟵ [٧٤٤]

**د**

٤١٥
× ٣١٢
١٢٤٥
٤١٥٠
٨٣٠٠٠
٨٨٣٩٥

٤١٥ × ٣ ⟵ [١٢٤٥]

٤١٥ × ١٠ ⟵ [٤١٥٠]

٤١٥ × ٢٠٠ ⟵ [٨٣٠٠٠]

**هـ**

٣٤
× ٢٣
١٩٦
٤١٥
٧٨٤
٦٩١٠
٨٩٠٠٠
٤٤٧٠١

**و**

٣١٨
× ٢٠٧
٦٢١
٠٠٠
١٩٠٠٦٥
٦٢٧٠٧٥

تم التحميل من
موقع مدرستي
www.school-kw.com

الدَّرْسُ ٩-٥

# ضَرْبُ عَدَدَيْنِ مُكَوَّنٍ رَمْزُ كُلٍّ مِنْهُما مِنْ ٣ أَرْقامٍ

# Multiplying Two 3-Digit Numbers

## تَعَلَّمْ

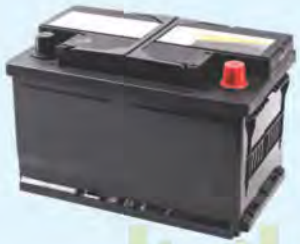

يَعْمَلُ والِدُ أُسامَةَ تاجِرًا لِبَطّارِيّاتِ السَّيّاراتِ.

إذا اشْتَرى والِدُ أُسامَةَ ٣٤١ بَطّارِيَّةً، سِعْرُ الْبَطّارِيَّةِ الْواحِدَةِ ١١٢ ريالًا، فَكَمْ دَفَعَ والِدُ أُسامَةَ ثَمَنًا لِلْبَطّارِيّاتِ؟

٣٤١ × ١١٢ = ؟

| | | | |
|---|---|---|---|
| | ١ | ١ | ٢ |
| × | ٣ | ٤ | ١ |
| | ١ | ١ | ٢ | ١ |
| | ٤ | ٤ | ٨ | ٠ |
| + | ٣ | ٣ | ٦ | ٠ | ٠ |
| | ٣ | ٨ | ١ | ٩ | ٢ |

١ × ١١٢ ←

٤٠ × ١١٢ ←

٣٠٠ × ١١٢ ←

فَيَكونُ ٣٤١ × ١١٢ = ٣٨ ١٩٢

إذًا ما دَفَعَهُ والِدُ أُسامَةَ ٣٨ ١٩٢ ريالًا.

تم التحميل من
موقع مدرستي
مدرستي
school-kw.com
www.school-kw.com

أَوْجِدْ ناتِجَ ١٢٦ × ٦٠٣

يُمْكِنُكَ اتِّباعُ الْخُطُواتِ التّالِيَةِ لِإيجادِ النّاتِجِ:

**الْخُطْوَةُ ١:** اِضْرِبْ ٦ × ٦٠٣
أَعِدِ التَّسْمِيَةَ عِنْدَ الْحاجَةِ.

| | | | |
|---|---|---|---|
| | | | ١ |
| | ٦ | ٠ | ٣ |
| × | | ١ | ٢ | ٦ |
| | ٣ | ٦ | ١ | ٨ |

**الْخُطْوَةُ ٢:** اِضْرِبْ ٢٠ × ٦٠٣

| | | | |
|---|---|---|---|
| | ٦ | ٠ | ٣ |
| × | | ١ | ٢ | ٦ |
| | ٣ | ٦ | ١ | ٨ |
| ١ | ٢ | ٠ | ٦ | ٠ |

**الْخُطْوَةُ ٣:** اِضْرِبْ ١٠٠ × ٦٠٣

| | | | |
|---|---|---|---|
| | ٦ | ٠ | ٣ |
| × | | ١ | ٢ | ٦ |
| | ٣ | ٦ | ١ | ٨ |
| ١ | ٢ | ٠ | ٦ | ٠ |
| ٦ | ٠ | ٣ | ٠ | ٠ |

**الْخُطْوَةُ ٤:** اِجْمَعِ النَّواتِجَ.

| | | | | | |
|---|---|---|---|---|---|
| | | ٦ | ٠ | ٣ | |
| × | | ١ | ٢ | ٦ | |
| | | ٣ | ٦ | ١ | ٨ |
| | ١ | ٢ | ٠ | ٦ | ٠ |
| + | ٦ | ٠ | ٣ | ٠ | ٠ |
| | ٧ | ٥ | ٩ | ٧ | ٨ |

فَيَكونُ ١٢٦ × ٦٠٣ = ٧٥ ٩٧٨

## تَمَرَّنْ

**١** أكْمِلْ:

**أ**

| | | | |
|---|---|---|---|
| | ٢ | ٣ | ٢ |
| × | ٢ | ٢ | ١ |
| | ٤ | ٦ | ٤ |
| ٤ | ٦ | ٤ | ٠ |
| + ٤ | ٣ | ٢ | ٠ |
| ٤ | ٨ | ٣ | ٠ |

**ب**

| | | | |
|---|---|---|---|
| | ١ | ٠ | ١ |
| × | ٣ | ٠ | ٢ |
| | ٣ | ٠ | ٣ |
| | ٠ | ٠ | ٠ |
| + | ٠ | ٢ | ٠ |
| | ٣ | ٠ | ٥ |

**جـ**

| | | | |
|---|---|---|---|
| | ٨ | ٢ | ١ |
| × | ٢ | ٧ | ٣ |
| | ٦ | ٥ | ٢ |
| | ٠ | ٦ | ٩ | ٨ |
| + | ٠ | ٠ | ٤ | ٨ | ٣ |
| | ٦ | ١ | ٦ | ٧ | ٤ |

**٢** أوْجِدِ النّاتِجَ.

**أ**

| | | | |
|---|---|---|---|
| | ٦ | ٥ | ٠ |
| × | ٤ | ٢ | ٣ |
| | ١ | ٩ | ٥ | ٠ |
| | ١ | ٣ | ٠ | ٠ | ٠ |
| + | ٢ | ٦ | ٠ | ٠ | ٠ |
| | ٢ | ٧ | ٤ | ٩ | ٥ | ٠ |

**ب**

| | | | |
|---|---|---|---|
| | ٨ | ٠ | ٢ |
| × | ٤ | ٠ | ٧ |
| | ٢ | ٣ | ٨ |
| | ٠ | ٠ | ٠ | ٠ |
| + | ٦ | ٥ | ٠ | ١ |
| | ٣ | ٤ | ٦ | ٢ | ٨ |

**جـ**

| | | | |
|---|---|---|---|
| | ٢ | ٨ | ٤ |
| × | ٩ | ١ | ٧ |
| | ٣ | ٣ | ٨ | ٤ |
| | ٠ | ٨ | ٢ | ٤ |
| + | ٠ | ٤ | ٧ | ٣ | ٣ |
| | ٨ | ٥ | ٦ | ٣ | ٤ |

**٣** وَزْنُ كَرْتونٍ فارِغٍ ٥٠٠ جرام، وُضِعَ فيهِ ٤٢٥ قِطْعَةَ حَلْوى، وَزْنُ الْقِطْعَةِ الْواحِدَةِ ٢٣٠ جرامًا.
أُحْسُبْ وَزْنَ الْكَرْتونِ والْحَلْوى مَعًا.

٥٠٠ + (٤٢٥ × ٢٣٠) = ٥٠٠ + ٩٧٧٥٠ = ٩٨٢٥٠

**٤** اِحْكِ مَسْأَلَةً لَفْظِيَّةً تَسْتَخْدِمُ فيها ٢١٧ × ٥٠٣، ثُمَّ حُلَّها.

**٥** ما أَقَلُّ عَدَدٍ مِنَ الْمَنازِلِ في ناتِجِ ضَرْبِ عَدَدَيْنِ مُكَوَّنٍ رَمْزُ كُلٍّ مِنْهُما مِنْ ٣ أَرْقامٍ؟ وَضِّحْ إجابَتَكَ.

١٥ رقام لانه عند ضرب مئات العدد الاول في العدد الثاني نحصل على مكون رمزه من ٥ او ١٦ رقام

**٦** تَقْييمٌ ذاتِيٌّ كَمْ يَدْفَعُ صاحِبُ مَكْتَبَةٍ ثَمَنًا لِكَرْتونٍ يَحوي ٢٦٥ دَفْتَرًا، إذا كانَ سِعْرُ الدَّفْتَرِ الْواحِدِ ٣٧٥ فِلْسًا؟

٢٦٥ × ٣٧٥ = ٩٩٣٧٥

تم التحميل من موقع مدرستي kw
www.school-kw.com

الدَّرْسُ ٩-٦

# ضَرْبُ ثَلاثَةِ أعْدادٍ أوْ أكْثَرَ

## Multiplying Three or More Numbers

**تَعَلَّمْ**

مَصْنَعُ أقْلامٍ يَضَعُ ٦ أقْلامٍ في كُلِّ عُلْبَةٍ، كَمْ عَدَدُ الْأقْلامِ في ٥ كَرْتوناتٍ إذا كانَ الْكَرْتونُ الْواحِدُ يَتَّسِعُ لِـ ٤ عُلَبٍ؟ ٦ × ٥ × ٤ = ؟

إلَيْكَ بَعْضَ الطُّرُقِ لِإيجادِ ناتِجِ ضَرْبِ ثَلاثَةِ أعْدادٍ. اِخْتَرْ أيَّ عَدَدَيْنِ لِتَبْدَأَ بِهِما:

**طَريقَةُ ١**

٦ × ٥ × ٤

= ٣٠ × ٤

= ١٢٠

**طَريقَةُ ٢**

٦ × ٥ × ٤

= ٦ × ٢٠

= ١٢٠

**طَريقَةُ ٣**

٦ × ٥ × ٤

= ٢٤ × ٥

= ١٢٠

فَيَكونُ ٦ × ٥ × ٤ = ١٢٠ إذًا عَدَدُ الْأقْلامِ ١٢٠ قَلَمًا

**تَعْبيرٌ شَفَهِيٌّ** أيٌّ مِنَ الطُّرُقِ الثَّلاثِ السّابِقَةِ يُمْكِنُ حَلُّها ذِهْنِيًّا؟ فَسِّرْ إجابَتَكَ.

**لاحِظْ**

لِإيجادِ ناتِجِ: ١٠ × ٩ × ٨ يُمْكِنُكَ اسْتِخْدامُ إحْدى الطُّرُقِ:

**طَريقَةُ ١**

١٠ × ٩ × ٨

= ٩٠ × ٨

= ٧٢٠

**طَريقَةُ ٢**

١٠ × ٩ × ٨

= ١٠ × ٧٢

= ٧٢٠

**طَريقَةُ ٣**

١٠ × ٩ × ٨

= ٨٠ × ٩

= ٧٢٠

إذًا ١٠ × ٩ × ٨ = ٧٢٠

**أُرْبُطْ** أوْجِدِ النّاتِجَ: ٤ × ٦ × ٢ × ٧

إلَيْكَ إحْدى الطُّرُقِ لِإيجادِ النّاتِجِ.

٤ × ٦ × ٢ × ٧ = (٤ × ٦) × (٢ × ٧)

= ٢٤ × ١٤

= ٣٣٦

| | | | |
|---|---|---|---|
| | | ١ | |
| | | ١ | ٤ |
| × | | ٤ | ٢ |
| | ١ | ٦ | ٥ |
| + | | ٠ | ٨ | ٢ |
| | ٣ | ٣ | ٦ |

أوْجِدِ النّاتِجَ بِطَريقَةٍ أُخْرى. (٤×٢)×(٦×٧) = ٨×٢٤ = ٣٣٦



تم التحميل من موقع مدرستي school-kw.com www.school-kw.com

## تَمَرَّنْ

١ أَوْجِدِ النّاتِجَ.

أ ٩ × ٥ × ٦ = ٢٧٠

ب ١١ × ٧ × ٩ = ٦٩٣

جـ ٢ × ٥ × ٤٨ = ٤٨٠

د ٤ × ٣٤ × ٢٥ = ٣٤٠٠

هـ ٤ × ٣ × ٨ × ٧ = ٦٧٢

و ١٥ × ٩ × ١٠ × ١١ = ١٤٨٥٠

تم التحميل من
موقع مدرستي
مدرستي
school-kw.com
www.school-kw.com

٢ أُكْتُبْ ثَلاثَةَ أَعْدادٍ فَرْدِيَّةٍ مُخْتَلِفَةٍ أَصْغَرَ مِنْ ١٠، أَوْجِدْ ناتِجَ ضَرْبِها.

٧ × ٥ × ٣ = ١٠٥

٣ مَصْنَعٌ فيهِ ٤ أَقْسامٍ في كُلِّ قِسْمٍ ١٤ آلَةً، يَعْمَلُ عَلى كُلِّ آلَةٍ ١٢ عامِلًا، فَكَمْ عَدَدُ الْعُمّالِ في الْأَقْسامِ الْأَرْبَعَةِ؟

١٤ × ١٤ × ١٢ = ٦٧٢

٤ قامَتْ إِحْدى الشَّرِكاتِ بِإِنْتاجِ آلَةِ طِباعَةٍ ليزر تَطْبَعُ الْأَوْراقَ بِمُعَدَّلِ ٥٢ وَرَقَةً في الدَّقيقَةِ الْواحِدَةِ. ما عَدَدُ الْأَوْراقِ الَّتي تَطْبَعُها الآلَةُ خِلالَ ٣ ساعاتٍ؟

٥٢ × ٣ × ٦٠ = ٩٣٦٠

٥ تَقْييمٌ ذاتِيٌّ أَوْجِدِ النّاتِجَ: ٩ × ٩ × ٩ ٧٢٩

الدَّرْسُ ٩-٧

# أَنْماطُ الْقِسْمَةِ والْقِسْمَةُ عَلى مُضاعَفاتِ الْعَدَدِ ١٠ إلى الْمليونِ

## Division Patterns and Dividing by Multiples of 10 up to Millions

### تَعَلَّمْ

بِإمْكانِكَ اسْتِخْدامُ حَقائِقِ الْقِسْمَةِ والْأَنْماطِ لِإيجادِ النّاتِجِ. اِبْحَثْ عَنْ أَنْماطٍ وَأَكْمِلْ.

**أ**
٧ ÷ ١ = ٧
٧٠ ÷ ١٠ = ٧
٧٠٠ ÷ ١٠٠ = ٧
٧٠٠٠ ÷ ١٠٠٠ = ٧
٧٠٠٠٠ ÷ ١٠٠٠٠ = ٧
٧٠٠٠٠٠ ÷ ١٠٠٠٠٠ = ٧

**ب**
٨ ÷ ٢ = ٤
٨٠ ÷ ٢٠ = ٤
٨٠٠ ÷ ٢٠٠ = ٤
٨٠٠٠ ÷ ٢٠٠٠ = ٤
٨٠٠٠٠ ÷ ٢٠٠٠٠ = ٤
٨٠٠٠٠٠ ÷ ٢٠٠٠٠٠ = ٤

ما هِيَ الأَنْماطُ الَّتي وَجَدْتَها؟

.....

**جـ**
٢١ ÷ ٧ = ٣
٢١٠ ÷ ٧ = ٣٠
٢١٠٠ ÷ ٧ = ٣٠٠
٢١٠٠٠ ÷ ٧ = ٣٠٠٠
٢١٠٠٠٠ ÷ ٧ = ٣٠٠٠٠

**د**
٥٤ ÷ ٦ = ٩
٥٤٠ ÷ ٦ = ٩٠
٥٤٠٠ ÷ ٦ = ٩٠٠
٥٤٠٠٠ ÷ ٦ = ٩٠٠٠
٥٤٠٠٠٠ ÷ ٦ = ٩٠٠٠٠

ما هِيَ الأَنْماطُ الَّتي وَجَدْتَها؟

.....

**هـ**
٦ ÷ ٣ = ٢
٦٠ ÷ ٣٠ = ٢
٦٠٠ ÷ ٣٠٠ = ٢٠
٦٠٠٠ ÷ ٣٠٠٠ = ٢٠٠
٦٠٠٠٠ ÷ ٣٠٠٠٠ = ٢٠٠٠
٦٠٠٠٠٠ ÷ ٣٠٠٠٠٠ = ٢٠٠٠٠

**و**
٢٠ ÷ ٥ = ٤
٢٠٠ ÷ ٥٠ = ٤
٢٠٠٠ ÷ ٥٠٠ = ٤٠
٢٠٠٠٠ ÷ ٥٠٠٠ = ٤٠٠
٢٠٠٠٠٠ ÷ ٥٠٠٠٠ = ٤٠٠٠

ما هِيَ الأَنْماطُ الَّتي وَجَدْتَها؟

تم التحميل من
موقع مدرستي
مدرستي
school-kw.com
www.school-kw.com

**لاحِظْ** أوْجِدِ النّاتِجَ.

أ ١٢ ÷ ٤ = ٣
١٢٠ ÷ ٤ = ٣٠

ب ٣ ÷ ١ = ٣
٣٠٠٠٠ ÷ ١٠٠٠ = ٣٠

جـ ٤٠ ÷ ٥ = ٨
٤٠٠٠ ÷ ٥٠ = ٨٠

**تَمَرَّنْ** ١ أوْجِدِ النّاتِجَ.

أ ٥٠ ÷ ١٠ = ٥

ب ٩٠٠٠ ÷ ١٠٠٠ = ٩

جـ ٢٧٠ ÷ ٩ = ٣٠

د ٣٢٠٠ ÷ ٨٠ = ٤٠

هـ ٢٨٠٠٠ ÷ ٤٠٠٠ = ٧

و ٣٠٠٠٠ ÷ ٦٠ = ٥٠٠

ز ٧٢٠٠٠ ÷ ٩٠٠٠ = ٨

ح ١٦٠٠ ÷ ٤٠ = ٤٠

ط ٨٠٠ ÷ ١٠٠ = ٨

ي ٢٠٠٠ ÷ ٢٠٠٠ = ١

ك ١٥٠٠٠٠ ÷ ٣٠٠٠ = ٥٠

ل ١٤٠٠٠ ÷ ٧٠ = ٢٠٠

٢ يَعْمَلُ ٢٤٠ عامِلًا في أحَدِ الْمَصانِعِ لِإنْتاجِ الْمَوادِّ الْغِذائِيَّةِ، تَمَّ تَقْسيمُهُمْ إلى مَجْموعاتٍ مُتَساوِيَةٍ تَضُمُّ الْمَجْموعَةُ الْواحِدَةُ ٤٠ عامِلًا، فَما عَدَدُ الْمَجْموعاتِ؟ ٢٤٠ ÷ ٤٠ = ٦

٣ أُكْتُبْ عِبارَتَيْ قِسْمَةٍ يَكونُ لَها نَفْسُ ناتِجِ ١٠٠ ÷ ٨ = ٩٠
٨١٠ ÷ ٩ ، ٨١٠٠٠ ÷ ٩٠٠

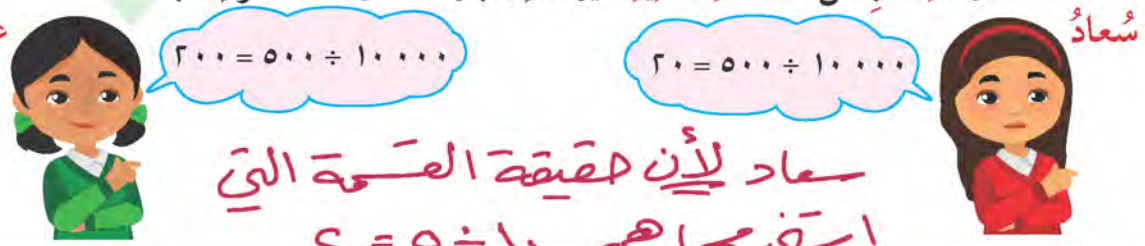

٤ قامَتْ سُعادُ وَعائِشَةُ بِحَلِّ الْمَسْأَلَةِ التّالِيَةِ. أيُّهُما إجابَتُها صَحيحَةٌ؟ فَسِّرْ إجابَتَكَ.

سعاد لأن حقيقة القسمة التي استخدمها هي ١٠ ÷ ٥ = ٢

٥ **تَقْييمٌ ذاتِيٌّ** اِخْتَرِ الْإجابَةَ الصَّحيحَةَ بِوَضْعِ عَلامَةِ (✓).

٥٦٠٠٠٠ ÷ ٧٠ =

○ ٨٠ ○ ٨٠٠ ● ٨٠٠٠ ○ ٨٠٠٠٠

تم التحميل من موقع مدرستي school-kw.com www.school-kw.com

الدَّرْسُ ٩-٨

# الْقِسْمَةُ عَلى عَدَدٍ مُكَوَّنٍ رَمْزُهُ مِنْ رَقْمٍ واحِدٍ

## Dividing by a 1-Digit Number

**تَعَلَّمْ**

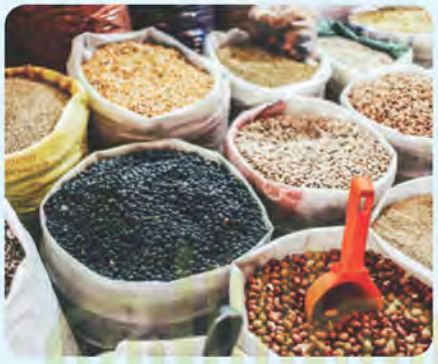

وَضَعَ أَحَدُ تُجّارِ الْحُبوبِ ٤٢٧ كيلوجرامًا مِنَ الْأُرُزِّ في أَكْياسٍ سَعَةُ الْكيسِ الْواحِدِ ٣ كيلوجراماتٍ.

ما عَدَدُ الْأَكْياسِ الَّتي اسْتَخْدَمَها التّاجِرُ؟ وَما كَمِّيَّةُ الْأُرُزِّ الْباقِيَةُ؟

٤٢٧ ÷ ٣ = [ ؟ ] والْباقي [ ؟ ]

يُمْكِنُ إِجْراءُ عَمَلِيَّةِ الْقِسْمَةِ بِاتِّباعِ الْخُطُواتِ التّالِيَةِ:

**الْخُطْوَةُ ١:** اِقْسِمِ الْمِئاتِ.

١
٣ ) ٤٢٧
− ٣ اِقْسِمْ ٤ ÷ ٣
١ اِضْرِبْ ١ × ٣
اِطْرَحْ ٤ − ٣
قارِنْ ١ < ٣

**الْخُطْوَةُ ٢:** أَنْزِلِ الْعَشَراتِ، ثُمَّ اقْسِمْ.

١٤
٣ ) ٤٢٧
− ٣
١٢ اِقْسِمْ ١٢ ÷ ٣
− ١٢ اِضْرِبْ ٤ × ٣
٠٠ اِطْرَحْ ١٢ − ١٢
قارِنْ ٠ < ٣

**الْخُطْوَةُ ٣:** أَنْزِلِ الآحادَ، ثُمَّ اقْسِمْ.

١٤٢ ب ١
٣ ) ٤٢٧
− ٣
١٢
− ١٢
٠٧ اِقْسِمْ ٧ ÷ ٣
− ٠٦ اِضْرِبْ ٢ × ٣
١ اِطْرَحْ ٧ − ٦
قارِنْ ١ < ٣

فَيَكونُ ٤٢٧ ÷ ٣ = ١٤٢ والْباقي ١

يُمْكِنُكَ التَّحَقُّقُ مِنْ صِحَّةِ الْإِجابَةِ بِاتِّباعِ التّالي: ١٤٢ × ٣ + ١ = ٤٢٦ + ١ = ٤٢٧

إِذًا اسْتَخْدَمَ التّاجِرُ ١٤٢ كيسًا في كُلِّ كيسٍ ٣ كيلوجراماتٍ، وَيَبْقى لَدَيْهِ كيلوجرامٌ واحِدٌ مِنَ الْأُرُزِّ.

**تَعْبيرٌ شَفَهِيٌّ** لِماذا نَحْتاجُ إِلى مُقارَنَةِ الْباقي بِالْمَقْسومِ عَلَيْهِ عِنْدَ إِجْراءِ عَمَلِيَّةِ الْقِسْمَةِ؟

لنتأكد ان الباقي اصغر من المقسوم عليه

تم التحميل من موقع مدرستي school-kw.com www.school-kw.com

## تَمَرَّنْ

**١** أكْمِلْ:

**أ**

٦ ٥ ا ب ٠
٢ ١ ٣ | ٢
− ٢
١ ١
− ١ ٠
٢ ١ ٠
− ١ ٢
٠ ٠

**ب**

١ ٣ ٢ ب ٣
٧ ٢ ٩ | ٤
− ٨
٢ ١
− ١ ٢
٠ ٠ ٧
− ٤
٣

**جـ**

٢ ١ ا ب ٢
٦ ٨ ٧ | ٧
− ٧
٠ ٨
− ٧
١ ٦
− ٤ ١
٠ ٢

**٢** أوْجِدِ النّاتِجَ ثُمَّ تَحَقَّقْ مِنْ صِحَّتِهِ.

**أ**

١٤٣ ب ٢
٧ ١ ٧ | ٥
− ٥
٢١
− ٢٠
١٧
− ١٥
٢

التحقق: ٥×١٤٣ + ٢ = ٧١٧

**ب**

٢ ٢ ٣ ب ٢
٨ ٦ ٩ | ٣
− ٩
٠٦
− ٦
٠٨
− ٦
٢

التحقق: ٣×٢٢٣ + ٢ = ٩٦٨

**جـ** ٨٠٤ ÷ ٦ = ١٣٤

التحقق ١٣٤ × ٦ = ٨٠٤

**٣** أكْمِلِ الْجَدْوَلَ بِحَسَبِ الْقاعِدَةِ الْمُعْطاةِ.

**أ**

| اِضْرِبْ في ٢ ثُمَّ اجْمَعْ ٥ | |
|---|---|
| ٣ | ١١ |
| ٤ | ١٣ |
| ١٠ | ٢٥ |

**ب**

| اِقْسِمْ عَلى ٣ ثُمَّ اطْرَحْ ٤ | |
|---|---|
| ١٥ | ١ |
| ٣٠ | ٦ |
| ١٢ | ٠ |

**٤** تَقْييمٌ ذاتِيٌّ أوْجِدِ النّاتِجَ: ٩٩٩ ÷ ٤ ٢٤٩ والباقي ٣

تم التحميل من موقع مدرستي school-kw.com
www.school-kw.com

الدَّرْسُ ٩-٩

# الْقِسْمَةُ عَلى عَدَدٍ مُكَوَّنٍ رَمْزُهُ مِنْ رَقْمٍ واحِدٍ مَعْ وُجودِ أَصْفارٍ في ناتِجِ الْقِسْمَةِ

## Dividing by a 1-Digit Number with Zeros in the Quotient

### تَعَلَّمْ

بَلَغَتْ أَرْباحُ إِحْدى شَرِكاتِ الْمَشاريعِ الصَّغيرَةِ في أَحَدِ الْأَشْهُرِ ٨٢٤ دينارًا وَكانَ عَدَدُ الْمُساهِمينَ في هذِهِ الشَّرِكَةِ ٨ أَشْخاصٍ. وُزِّعَتِ الْأَرْباحُ بَيْنَهُمْ بِالتَّساوي، فَما نَصيبُ كُلِّ مُساهِمٍ؟

٨٢٤ ÷ ٨ = ؟

يُمْكِنُ إِجْراءُ عَمَلِيَّةِ الْقِسْمَةِ بِاتِّباعِ الْخُطُواتِ التّالِيَةِ:

**الْخُطْوَةُ ١:** اِقْسِمِ الْمِئاتِ.

١
٨ | ٨٢٤
− ٨
٠

اِقْسِمْ ٨ ÷ ٨
اِضْرِبْ ١ × ٨
اِطْرَحْ ٨ − ٨
قارِنْ ٠ < ٨

**الْخُطْوَةُ ٢:** أَنْزِلِ الْعَشَراتِ، ثُمَّ اقْسِمْ.

١٠
٨ | ٨٢٤
− ٨
٠٢
− ٠
٢٤

اِقْسِمْ ٢ ÷ ٨
اِضْرِبْ ٠ × ٨
اِطْرَحْ ٢ − ٠
قارِنْ ٢ < ٨

**الْخُطْوَةُ ٣:** أَنْزِلِ الْآحادَ، ثُمَّ اقْسِمْ.

١٠٣
٨ | ٨٢٤
− ٨
٠٢
− ٠
٢٤
− ٢٤
٠

اِقْسِمْ ٢٤ ÷ ٨
اِضْرِبْ ٣ × ٨
اِطْرَحْ ٢٤ − ٢٤
قارِنْ ٠ < ٨

فَيَكونُ ٨٢٤ ÷ ٨ = ١٠٣ يُمْكِنُكَ التَّحَقُّقُ مِنْ صِحَّةِ الْإِجابَةِ بِاتِّباعِ التّالي: ١٠٣ × ٨ = ٨٢٤

إِذًا نَصيبُ كُلِّ مُساهِمٍ ١٠٣ دَنانيرَ

**تَعْبيرٌ شَفَهِيٌّ** لِماذا وَضَعْتَ صِفْرًا في ناتِجِ الْقِسْمَةِ لِلعَشَراتِ؟

### لاحِظْ

أَكْمِلْ.

أ

٣ ٤ ١ ب ٢
٩ | ١٢٨٩
− ٩
٣٨
− ٣٦
٢٩
− ٢٧
٢

ب

٠ ١ ب ٠
٦ | ٩٠٠
− ٦
٣٠
− ٣٠
٠٠

تم التحميل من موقع مدرستي www.school-kw.com

## تَمَرَّنْ

**١** أكْمِلْ:

**أ**

| | | | |
|---|---|---|---|
| | ٨ | ٠ | ب ٣ |
| ٥ | ٥ | ٤ | ٣ |
| | ٥ | | |
| | ٠ | ٤ | |
| | | ٠ | |
| | | ٤ | ٣ |
| | | ٤ | ٠ |
| | | ٠ | ٣ |

**ب**

| | | | |
|---|---|---|---|
| | ٠ | ٥ | ب ٠ |
| ٣ | ٢ | ٨ | ٥ ٠ |
| | ٢ | ٧ | |
| | | ٥ | ٠ ١ |
| | | ١ | ٥ |
| | | ٠ | ٠ ٠ |

**جـ**

| | | | |
|---|---|---|---|
| | ٩ | ٣ | ب ٠ |
| أ | ١ | ٠ | ٧ ٠ ١ ٨ |
| | | | ٦ |
| | | ١ | ٠ |
| | | ١ | ٠ ١ |
| | | | ٠ |
| | | | ١ ٨ |
| | | | ١ ٨ |
| | | | ٠ ٠ |

**٢** أوْجِدِ النّاتِجَ ثُمَّ تَحَقَّقْ مِنْ صِحَّتِهِ.

**أ** ١٠٧

٧ ) ٧٤٩

٧ −

٠٤

٠ −

٤٩

٤٩ −

٠٠

**ب** ٠٧٤

٦ ) ٤٤٤

٤٢ −

٢٤

٢٤ −

٠٠

**جـ** ٢٥٧٩ ÷ ٤ = ٦٤٤ والباقي ٣

**٣** عِنْدَ قِسْمَةِ عَدَدٍ مُكَوَّنٍ رَمْزُهُ مِنْ ثَلاثَةِ أَرْقامٍ عَلى عَدَدٍ مُكَوَّنٍ رَمْزُهُ مِنْ رَقْمٍ واحِدٍ وَكانَ الْباقي ٨، فَكَمْ يَكونُ الْمَقْسومُ عَلَيْهِ؟ وَضِّحْ ذلِكَ. ٩ لأن ٩ > ٨

**٤**

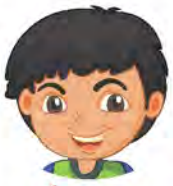

قامَ مِشْعَلٌ وَفَوّازٌ بِإيجادِ ناتِجِ ٤٣٢ ÷ ٤، أَيُّهُما إجابَتُهُ صَحيحَةٌ؟ فَسِّرْ ذلِكَ.

مِشْعَلٌ

| | | |
|---|---|---|
| | | ١٨ |
| | ٤ | ٤٣٢ |
| | | ٤ − |
| | | ٠٣٢ |
| | | ٣٢ − |
| | | ٠ |

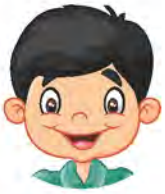

فَوّازٌ

| | | |
|---|---|---|
| | | ١٠٨ |
| | ٤ | ٤٣٢ |
| | | ٤ − |
| | | ٠٣ |
| | | ٠ − |
| | | ٣٢ |
| | | ٣٢ − |
| | | ٠٠ |

فواز لأن مشعل نسي ان يضع صفراً في ناتج القسمة للعشرات

**٥** تَقْييمٌ ذاتِيٌّ قامَ أَحَدُ مَحَلّاتِ الْأَزْهارِ بِتَوْزيعِ ١١٢ وَرْدَةً بِالتَّساوي عَلى ٨ مَزْهَرِيّاتٍ، فَكَمْ وَرْدَةً سَيَضَعُ في كُلِّ مَزْهَرِيَّةٍ؟ ١١٢ ÷ ٨ = ١٤

موقع مدرستي school-kw.com

الدَّرْسُ ٩-١٠

# الْقِسْمَةُ عَلى عَدَدٍ مُكَوَّنٍ رَمْزُهُ مِنْ رَقْمَيْنِ

# Dividing by a 2-Digit Number

## تَعَلَّمْ

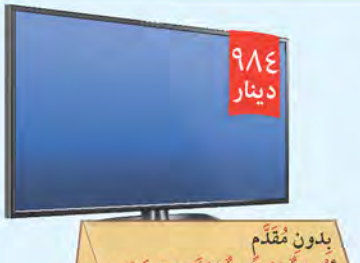

أعْلَنَ أحَدُ مَحَلّاتِ بَيْعِ الْأجْهِزَةِ الْكَهْرَبائِيَّةِ عَنِ الْعَرْضِ الْمُقابِلِ:

أوْجِدْ قيمَةَ الْقِسْطِ الشَّهْرِيِّ.

٩٨٤ ÷ ٢٤ = ؟

يُمْكِنُ إجْراءُ عَمَلِيَّةِ الْقِسْمَةِ بِاتِّباعِ الْخُطُواتِ التّالِيَةِ:

**الْخُطْوَةُ ١:** اِقْسِمِ الْمِئاتِ.

٠
٢٤ ) ٩٨٤
− ٠
٩

اِقْسِمْ ٩ ÷ ٢٤
اِضْرِبْ ٠ × ٢٤
اِطْرَحْ ٩ − ٠
قارِنْ ٩ > ٢٤

**الْخُطْوَةُ ٢:** أنْزِلِ الْعَشَراتِ، ثُمَّ اقْسِمْ.

٠٤
٢٤ ) ٩٨٤
− ٠
٩٨
− ٩٦
٠٢

اِقْسِمْ ٩٨ ÷ ٢٤
اِضْرِبْ ٤ × ٢٤
اِطْرَحْ ٩٨ − ٩٦
قارِنْ ٢ > ٢٤

**الْخُطْوَةُ ٣:** أنْزِلِ الآحادَ، ثُمَّ اقْسِمْ.

٤١
٢٤ ) ٩٨٤
− ٠
٩٨
− ٩٦
٢٤
− ٢٤
٠٠

اِقْسِمْ ٢٤ ÷ ٢٤
اِضْرِبْ ١ × ٢٤
اِطْرَحْ ٢٤ − ٢٤
قارِنْ ٠ < ٢٤

فَيَكونُ ٩٨٤ ÷ ٢٤ = ٤١ يُمْكِنُكَ التَّحَقُّقُ مِنْ صِحَّةِ الْإجابَةِ بِاتِّباعِ التّالي: ٤١ × ٢٤ = ٩٨٤

إذًا قيمَةُ الْقِسْطِ الشَّهْرِيِّ ٤١ دينارًا.

## اُرْبُطْ

أوْجِدِ النّاتِجَ: ٤٢١٣ ÷ ٥٢ = ؟

**الْخُطْوَةُ ١:** اِقْسِمِ الآلافَ.

٠
٥٢ ) ٤٢١٣
− ٠
٤

اِقْسِمْ ٤ ÷ ٥٢
اِضْرِبْ ٠ × ٥٢
اِطْرَحْ ٤ − ٠
قارِنْ ٤ < ٥٢

**الْخُطْوَةُ ٢:** أنْزِلِ الْمِئاتِ، ثُمَّ اقْسِمْ.

٠٠
٥٢ ) ٤٢١٣
− ٠٠
٤٢
− ٠٠
٤٢

اِقْسِمْ ٤٢ ÷ ٥٢
اِضْرِبْ ٠ × ٥٢
اِطْرَحْ ٤٢ − ٠
قارِنْ ٤٢ < ٥٢

**الْخُطْوَةُ ٣:** أنْزِلِ الْعَشَراتِ، ثُمَّ اقْسِمْ.

٠٠٨
٥٢ ) ٤٢١٣
− ٠٠
٤٢
− ٠٠
٤٢١
− ٤١٦
٠٠٥

اِقْسِمْ ٤٢١ ÷ ٥٢
اِضْرِبْ ٨ × ٥٢
اِطْرَحْ ٤٢١ − ٤١٦
قارِنْ ٥ > ٥٢

**الْخُطْوَةُ ٤:** أنْزِلِ الآحادَ، ثُمَّ اقْسِمْ.

١٠٠٨
٥٢ ) ٤٢١٣
− ٠٠
٤٢
− ٠٠
٤٢١
− ٤١٦
٥٣
− ٥٢
١

اِقْسِمْ ٥٣ ÷ ٥٢
اِضْرِبْ ١ × ٥٢
اِطْرَحْ ٥٣ − ٥٢
قارِنْ ١ < ٥٢

إذًا ٤٢١٣ ÷ ٥٢ = ٨١ والْباقي ١

يُمْكِنُ التَّحَقُّقُ مِنْ صِحَّةِ النّاتِجِ بِاتِّباعِ التّالي: ٨١ × ٥٢ + ١ = ٤٢١٣

تم التحميل من موقع مدرستي www.school-kw.com

## تَمَرَّنْ ١ أكْمِلْ:

أ
٣ ١ ٠ ب ٠
٤٢ | ٦ ٤ ٥
- ٢ ٤
٦ ٢ ١
- ٦ ٢ ١
٠ ٠ ٠

ب
٤ ٠ ١ ب ٣٠
٦٤ | ٦ ٨ ٢
- ٦ ٥ ٢
٠ ٣ ٠

جـ
٠ ٣ ٢ ٠ ب ٥
٢٣ | ٥ ٩ ٧
- ٦ ٩
٩ ٦ ٠
- ٩ ٦
٥ ٠ ٠

## ٢ أوْجِدِ النّاتِجَ.

أ
١١٨ ب ٠
٣٢ | ٣٧٧٦
- ٣٢
٥٧
- ٣٢
٢٥٦
- ٢٥٦
٠٠٠

ب
١٤ ب ٠
٤٧ | ٦٥٨
- ٤٧
١٨٨
- ١٨٨
٠٠٠

جـ
٤٣ ب ١
٥٦ | ٢٤٠٩
- ٢٢٤
١٦٩
- ١٦٨
١

د ٩٧٥ ÷ ٦٥ = ١٥

هـ ٨٤٢٦ ÷ ٨١ = ١٤ والباقي ٢

## ٣ في إحْدى الشَّرِكاتِ كانَتْ تَكْلِفَةُ زِيادَةِ رَواتِبِ الْمُوَظَّفينَ ٢٠٥٠ دينارًا مُوَزَّعَةً بِالتَّساوي عَلى ٥٠ مُوَظَّفًا. ما مِقْدارُ الزِّيادَةِ في راتِبِ كُلِّ مُوَظَّفٍ؟

٢٠٥٠ ÷ ٥٠ = ٤١

## ٤ إذا اشْتَرَيْتَ حَديدًا بِسِعْرِ ١٦٩٦٥ دينارًا، فَكَمْ طِنًّا مِنَ الْحَديدِ اشْتَرَيْتَ؟ وَما هُوَ الْبِناءُ الَّذي يَحْتاجُ إلى تِلْكَ الْكَمِّيَّةِ مِنَ الْحَديدِ لِبِنائِهِ؟ (اُنْظُرْ إلى الصَّفْحَةِ ٤٦)

١٦٩٦٥ ÷ ٦٥ = ٢٦١ المستوصف

تم التحميل من موقع مدرستي school-kw.com

الدَّرْسُ ٩-١١

# إيجادُ الْعَدَدِ الْمَجْهولِ

## Finding the Unknown Number

### تعلَّمْ

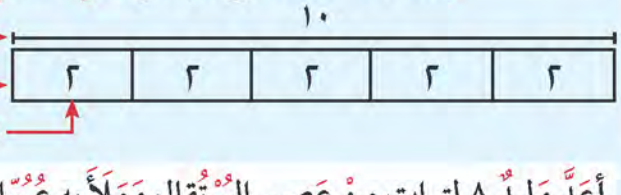

عِنْدَما نَتَحَدَّثُ عَنْ مَجْموعاتٍ مُتَساوِيَةٍ يُمْكِنُ اسْتِخْدامُ التَّمْثيلِ التّالي:

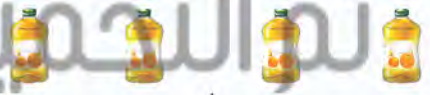

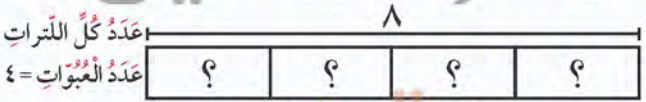

أَعَدَّ وَليدٌ ٨ لتراتٍ مِنْ عَصيرِ الْبُرْتُقالِ وَمَلأَ بِهِ عُبُوّاتٍ لَها السَّعَةُ نَفْسُها، ثُمَّ باعَها.

فَكَمْ لترًا مِنَ الْعَصيرِ في الْعُبُوَّةِ الْواحِدَةِ؟

يُعَبَّرُ عَنِ التَّمْثيلِ السّابِقِ بِاسْتِخْدامِ الضَّرْبِ أَوِ الْقِسْمَةِ.

٤ × [؟] = ٨ أو ٨ ÷ ٤ = [؟]

في كُلِّ عُبُوَّةٍ ٢ لترٍ مِنَ الْعَصيرِ.

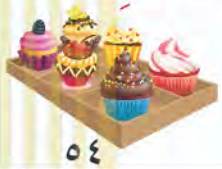

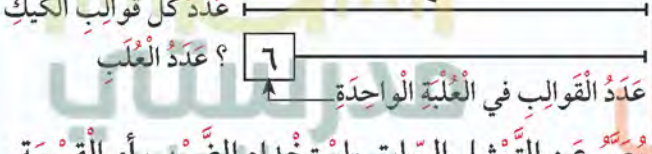

تُديرُ وَفاءُ مَشْروعًا صَغيرًا فَهِيَ تَخْبِزُ قوالِبَ كيك وَتَبيعُها. فَإِذا خَبَزَتْ ٥٤ قالِبًا وَوَضَعَتْ كُلَّ ٦ قَوالِبَ في عُلْبَةٍ، فَكَمْ عَدَدُ الْعُلَبِ؟

يُعَبَّرُ عَنِ التَّمْثيلِ السّابِقِ بِاسْتِخْدامِ الضَّرْبِ أَوِ الْقِسْمَةِ.

[؟] × ٦ = ٥٤ أو ٥٤ ÷ ٦ = [؟]

عَدَدُ الْعُلَبِ ٩ عُلَبٍ.

### لاحِظْ

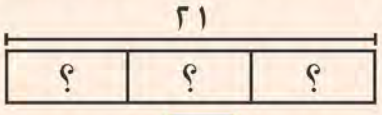

يَعْمَلُ ٢١ مُهَنْدِسًا كَمُشْرِفينَ عَلى الآلاتِ في أَحَدِ مَصانِعِ السَّجّادِ، إِذا قُسِّمَ الْعَمَلُ بَيْنَهُمْ إِلى ٣ فَتَراتٍ زَمَنِيَّةٍ مُتَساوِيَةٍ. فَكَمْ مُهَنْدِسًا يَعْمَلُ في الْفَتْرَةِ الزَّمَنِيَّةِ الْواحِدَةِ؟

٣ × [؟] = ٢١

فَكِّرْ ٢١ ÷ ٣ = [٧] إِذًا ٣ × [٧] = ٢١

إِذًا يَعْمَلُ في الْفَتْرَةِ الزَّمَنِيَّةِ الْواحِدَةِ ٧ مُهَنْدِسينَ.

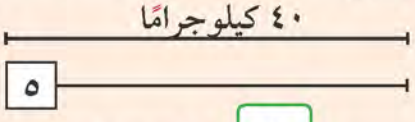

يُوَزِّعُ عامِلُ مَصْبَغَةٍ مَوادَّ التَّنْظيفِ في عُلَبٍ تَسَعُ الْواحِدَةُ مِنها ٥ كيلوجراماتٍ. إِلى كَمْ عُلْبَةً يَحْتاجُ لِيُوَزِّعَ ٤٠ كيلوجرامًا مِنْ مادَّةِ التَّنْظيفِ.

[؟] × ٥ = ٤٠

فَكِّرْ ٤٠ ÷ ٥ = [٨] إِذًا [٨] × ٥ = ٤٠

إِذًا يَحْتاجُ إِلى ٨ عُلَبٍ لِيُوَزِّعَ بِها مادَّةَ التَّنْظيفِ.

تم التحميل من موقع مدرستي www.school-ly.com

## تَمَرَّنْ ١ أوْجِدِ الْعَدَدَ الْمَجْهولَ.

**أ**

٨٠

| | | | | | | | | | |
|---|---|---|---|---|---|---|---|---|---|
| ؟ | ؟ | ؟ | ؟ | ؟ | ؟ | ؟ | ؟ | ؟ | ؟ |

١٠ × [٨] = ٨٠

حُلّ ٨٠ ÷ ١٠ = [٨]

**ب**

٩٠٠

٣٠٠ ؟ عَدَدُ الْمَجْموعاتِ

[٣] × ٣٠٠ = ٩٠٠

حُلّ ٩٠٠ ÷ ٣٠٠ = [٣]

**جـ**

٧٢٠

| | | | | | | | | |
|---|---|---|---|---|---|---|---|---|
| ؟ | ؟ | ؟ | ؟ | ؟ | ؟ | ؟ | ؟ | ؟ |

٩ × [٨٠] = ٧٢٠

حُلّ ٧٢٠ ÷ ٩ = [٨٠]

**د**

١٢٠٠

٢٠٠ ؟ عَدَدُ الْمَجْموعاتِ

[٦] × ٢٠٠ = ١٢٠٠

حُلّ ١٢٠٠ ÷ ٢٠٠ = [٦]

**هـ**

١٤٠٠

| | |
|---|---|
| ؟ | ؟ |

٢ × [٧٠٠] = ١٤٠٠

حُلّ ١٤٠٠ ÷ ٢ = [٧٠٠]

**و**

٢٠٠٠٠

٥٠٠٠ ؟ عَدَدُ الْمَجْموعاتِ

[٤] × ٥٠٠٠ = ٢٠٠٠٠

حُلّ ٢٠٠٠٠ ÷ ٥٠٠٠ = [٤]

## ٢ اِسْتَخْدِمْ ▭▭▭ أوْ ▭═▭ لِتوجِدَ الْعَدَدَ الْمَجْهولَ.

**أ** ٥ × [٥٠] = ٢٥٠

**ب** [٤] × ٧٠٠ = ٢٨٠٠

## ٣ تَقْييمٌ ذاتِيٌّ اِخْتَرِ الإجابَةَ الصَّحيحَةَ بِوَضْعِ ✓.

**أ**

٣٦٠٨

| | | | |
|---|---|---|---|
| ؟ | ؟ | ؟ | ؟ |

عَدَدُ الْعَناصِرِ في كُلِّ مَجْموعَةٍ هُوَ

٩٢ ○ ٨٠٢ ○ ٩٠٢ ● ٩٠٤ ○

**ب**

١٢٦

٢١

عَدَدُ الْمَجْموعاتِ هُوَ

٦ ● ٥ ○ ٤ ○ ٣ ○

تم التحميل من موقع مدرستي school-kw.com www.school-kw.com

الدَّرْسُ ٩-١٢

# مُراجَعَةُ الْوَحْدَةِ التّاسِعَةِ

أوَّلًا:

١ أوْجِدِ النّاتِجَ.

أ ٦٣ × ١٠٠ = ٦٣٠٠

ب ١٢٠٠٠٠ ÷ ١٠٠٠ = ١٢٠

جـ ٢٤٠٠٠ ÷ ٣٠ = ٨٠٠

د ٤٠٠ × ٥٠٠ = ٢٠٠٠٠٠

هـ ٨٠٠ × ٨٠ = ٦٤٠٠٠

و ٤٢ × ١٠٠٠ = ٤٢٠٠٠

ز ٣٦٠٠٠ ÷ ٤ = ٩٠٠٠

ح ٥٤٠٠٠ ÷ ٦٠ = ٩٠٠

ط ٦٥٢ ÷ ٤ = ١٦٣
- ٤
٢٥
- ٢٤
١٢
- ١٢
٠

ي ٣٧٥ × ٢٩
٣٣٧٥
+ ٧٥٠٠
١٠٨٧٥

ك ٤٨٣ ÷ ٢٣ = ٢١
- ٤٦
٢٣
- ٢٣
٠

ل ٢٠٨ × ٤ = ٨٣٢

م ١٣٩٥ ÷ ٣١ = ٤٥

ن ٤٣٩٦ × ٥٢ = ٢٢٨٥٩٢

٢ أكْمِلْ:

أ ٩ × ٥٤ = ٩ × (٤ + ٥٠)
= ٩ × ٤ + ٩ × ٥٠
= ٣٦ + ٤٥٠
= ٤٨٦

ب ٣٢ × ١٣ = ٣٢ × (٣ + ١٠ + ٢٠٠)
= ٣٢ × ٣ + ٣٢ × ١٠ + ٣٢ × ٢٠٠
= ٩٦ + ٣٢٠ + ٦٤٠٠
= ٦٨١٦

تم التحميل من موقع مدرستي www.school-kw.com

جـ
٤
٣ ٢ ٥
× ٨
١ ٨ ٨ ٠

د
١ ٥ ٧
× ٦
٩ ٤ ٢

هـ
١ ٢
٤ ٧ ٥
× ٣
١ ٧ ٢ ٢

٣ كانَ عَدَدُ الْعُمّالِ الَّذينَ يَحُقُّ لَهُمُ التَّصْويتَ في انْتِخاباتِ نِقابَةِ الْعُمّالِ ٩٤٤٠ عامِلًا مُوَزَّعينَ بِالتَّساوي على ٨ لِجانٍ انْتِخابِيَّةٍ. كَمْ عَدَدُ الْعُمّالِ في كُلِّ لَجْنَةٍ انْتِخابِيَّةٍ؟

٩٤٤٠ ÷ ٨ = ١١٨٠

٤ يَتَقاضى هاشِمٌ راتِبًا شَهْرِيًّا قَدْرُهُ ٢٣٤٥ دينارًا. أُحْسُبْ ما يَتَقاضاهُ هاشِمٌ خِلالَ سَنَتَيْنِ.

٢٣٤٥ × ٢٤ = ٥٦٢٨٠

٥ أَيُّهُما أَكْبَرُ، ٢٠٥ × ٩٠ أَمْ ٢٠٠ × ٩٥؟ وَضِّحْ إِجابَتَكَ.

٢٠٥ × ٩٠ = (٢٠٠ + ٥) × ٩٠ = (٢٠٠ × ٩٠) + (٥ × ٩٠)

٢٠٠ × ٩٥ = ٢٠٠ × (٩٠ + ٥) = (٢٠٠ × ٩٠) + (٢٠٠ × ٥)

(٥ × ٢٠٠) > (٥ × ٩٠)

اذاً ٢٠٠ × ٩٥ اكبر من ٢٠٥ × ٩٠

٦ تَحْتاجُ حِصَّةٌ إلى ٤٠٠ جرامٍ مِنَ الزَّيْتِ لِصِناعَةِ ٤ قِطَعِ صابونٍ، إلى كَمِ جرامًا مِنَ الزَّيْتِ تَحْتاجُ لِصِناعَةِ ٢٨ قِطْعَةَ صابونٍ؟

٢٨ ÷ ٤ = ٧

٧ × ٤٠٠ = ٢٨٠٠

٧ لَدى إيمانَ ١٢ قِطْعَةً مِنَ الْأَسْلاكِ وَ٤٠ خَرَزَةً دائِرِيَّةً وَ٤٨ خَرَزَةً مُسَطَّحَةً. تَسْتَخْدِمُ إيمانُ قِطْعَةَ سِلْكٍ واحِدَةً وَ١٠ خَرَزاتٍ دائِرِيَّةٍ وَ٨ خَرَزاتٍ مُسَطَّحَةٍ لِصُنْعِ سِوارٍ واحِدٍ. إذا صَنَعَتْ إيمانُ جَميعَ الْأَساوِرِ بِنَفْسِ الطَّريقَةِ، فَكَمْ عَدَدُ الْأَساوِرِ الَّتي يُمْكِنُها صُنْعُها؟

٤ اساور

تم التحميل من موقع مدرستي school-kw.com
موقع مدرستي www.school-kw.com

ثانيًا:

١ ظَلِّلْ ✓ إذا كانَتِ الْعِبارَةُ صَحيحَةً، وَظَلِّلْ ✗ إذا كانَتِ الْعِبارَةُ خَطأً.

أ ٤٠٠ ÷ ٥٠ = ٨٠ ✓

ب ٣ × ٤٠ × ٢٠ = ٢٤٠٠ ✗

٢ اِخْتَرِ الْإجابَةَ الصَّحيحَةَ بِوَضْعِ ✓.

أ ٦٠٠٠ ÷ ٣٠ =

٢٠ ٢٠٠ ٣٠٠ ٢٠٠٠

ب ٢ × ☐ = ١٨٢

٦١ ٨١ ٩١ ١٩٠

جـ ٦٠ × ٤٠ =

٢٤ ١٠٠ ٢٤٠ ٢٤٠٠

د مَعْ أحْمَدَ ١٦ ثَمَرَةَ خَوْخ. أكَلَ مِنْها ٤ ثَمَراتٍ، ثُمَّ قَسَّمَ ثَمَراتِ الْخَوْخِ الْمُتَبَقِّيَةَ بِالتَّساوي عَلى سَلَّتَيْنِ. كَمْ عَدَدُ ثَمَراتِ الْخَوْخِ الَّتي وَضَعَها أحْمَدُ في كُلِّ سَلَّةٍ؟

٦ ٨ ١٠ ١٢

تم التحميل من موقع مدرستي www.school-kw.com

# الْوَحْدَةُ الْعاشِرَةُ

# الْوَقْتُ

# Time

## الصِّحَّةُ والرِّياضَةُ Health and Sport

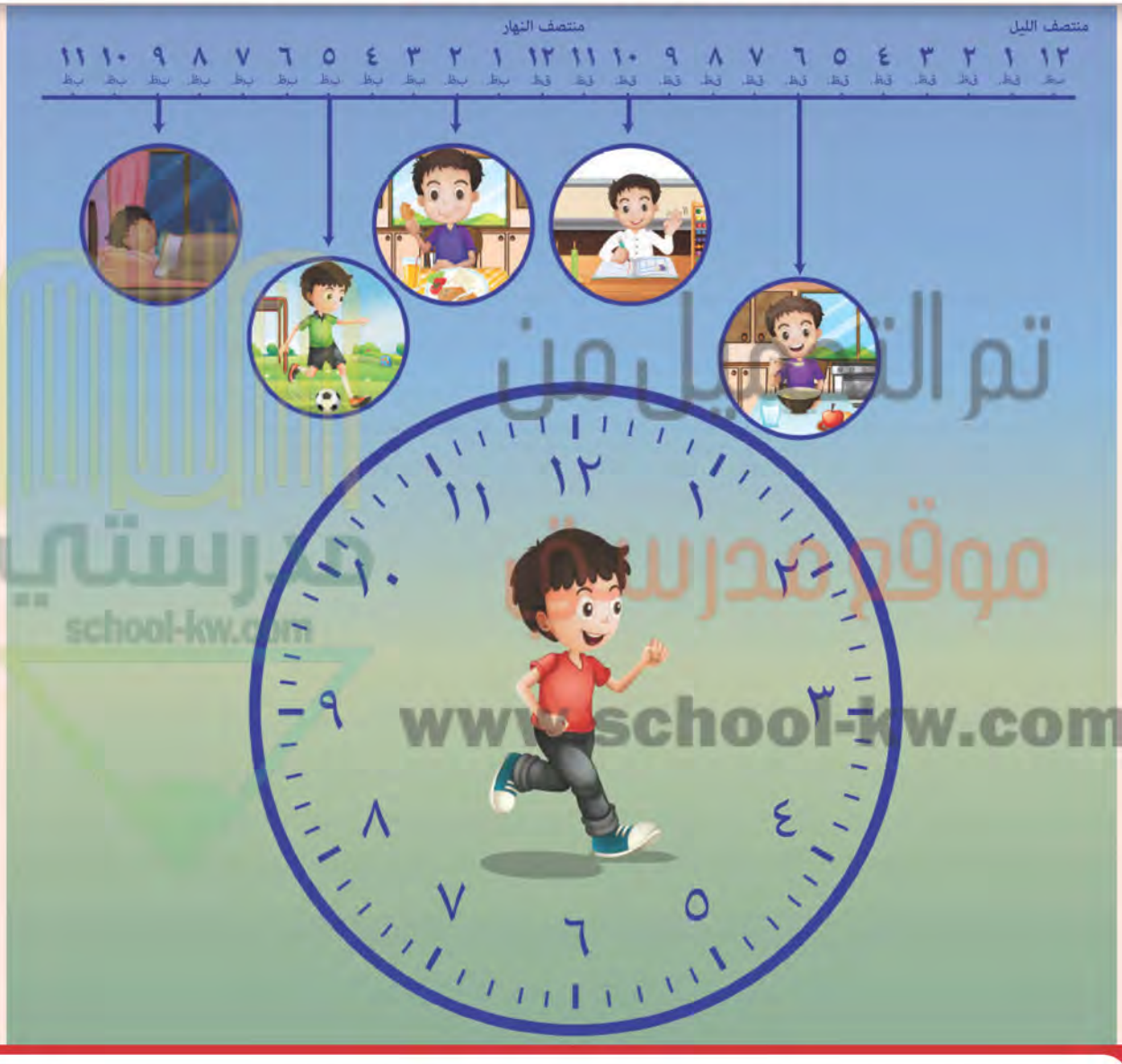


تم التحميل من موقع مدرستي
www.school-kw.com

يَخْتَلِفُ الْوَقْتُ بِاخْتِلافِ الْمَكانِ، فَعِنْدَما تَكونُ نائِمًا لَيْلًا يَكونُ الْمُتَعَلِّمونَ في الْوِلاياتِ الْمُتَّحِدَةِ الْأَمريكيَّةِ يَتَناوَلونَ طَعامَ الْغَداءِ.

خَصِّصْ وَقْتًا لِمُمارَسَةِ الرِّياضَةِ مِنْ خِلالِ تَنْظيمِ وَقْتِكَ، فَذلِكَ يُساعِدُكَ عَلى إِنْجازِ أَعْمالِكَ في وَقْتٍ أَقَلَّ.

# الرِّياضِيّاتُ في الْمَنْزِلِ Maths at Home

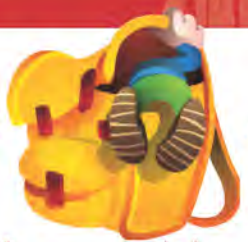

أهْلِيَ الْأعِزّاءَ:

سَنَتَعَلَّمُ في هذِهِ الْوَحْدَةِ قِراءَةَ السّاعَةِ، وَحداتِ الْوَقْتِ، إيجادَ الْمُدَّةِ، الرُّزْنامَةَ.

## مَشْروعُ الْوَحْدَةِ

هَيّا نَلْعَبُ.

**الْأدَواتُ الْمَطْلوبَةُ:** أوْراقٌ ، حَبْلٌ ، كُرَةُ سَلَّةٍ ، ساعَةُ إيقافٍ ، نموذَجُ ساعَةٍ.

**طَريقَةُ الْعَمَلِ:**

١ تَقومُ الْمُعَلِّمَةُ بِتَجْهيزِ بِطاقاتٍ لِلْمَجْموعاتِ عَلَيْها النَّشاطُ الْمَطْلوبُ لِكُلِّ يَوْمٍ.

٢ يُقَسَّمُ مُتَعَلِّمو الْفَصْلِ إلى ٤ مَجْموعاتٍ، وَيَتِمُّ تَوْزيعُ الْأدْوارِ في ما بَيْنَهُمْ، واخْتِيارُ قائِدٍ لِكُلِّ مَجْموعَةٍ.

٣ يَقومُ كاتِبُ كُلِّ مَجْموعَةٍ بِمَلْءِ الْبَياناتِ الْمَطْلوبَةِ.

| مَجْموعَةُ ( _____ ) | | | | |
|---|---|---|---|---|
| الْيَوْمُ | نَوْعُ النَّشاطِ | وَقْتُ بَدْءِ النَّشاطِ | وَقْتُ نِهايَةِ النَّشاطِ | مُدَّةُ النَّشاطِ |
| الْأحَدُ | نَطُّ الْحَبْلَ ٣٥ قَفْزَةً | | | |
| الْإثْنَيْنُ | الْجَرْيُ حَوْلَ مَلْعَبِ الْمَدْرَسَةِ ٣ دَوْراتٍ | | | |
| الثُّلاثاءُ | إدْخالُ كُرَةِ السَّلَّةِ في السَّلَّةِ ٥ مَرّاتٍ | | | |
| الْأرْبِعاءُ | الْمَشْيُ في ساحَةِ الْمَدْرَسَةِ ١٠٠ خُطْوَةٍ | | | |
| الْخَميسُ | تَسْليمُ الْبِطاقاتِ | | | |

٤ تُجْمَعُ الْبِطاقاتُ في لَوْحَةٍ واحِدَةٍ.

٥ يُحَدِّدُ الْمُعَلِّمُ الْمَجْموعَةَ الَّتي سَجَّلَتْ أفْضَلَ نَتيجَةٍ وَهِيَ الَّتي أنْجَزَتِ النَّشاطَ في أقْصَرِ مُدَّةٍ في كُلِّ نَشاطٍ.

**أنْشِطَةُ الْمَشْروعِ:**

١ كُلُّ مَجْموعَةٍ تُمَثِّلُ وَقْتَ بِدايَةِ نَشاطِها عَلى نَموذَجِ ساعَةٍ.

٢ ما مُدَّةُ نَشاطِ يَوْمِ الْأحَدِ؟

٣ ما الْفَرْقُ بَيْنَ مُدَّةِ نَشاطِكَ وَمُدَّةِ نَشاطِ مَجْموعَةٍ أُخْرى يَوْمَ الْإثْنَيْنِ؟

٤ ما الْوَقْتُ الَّذي اسْتَغْرَقَتْهُ في نَشاطِ يَوْمِ الثُّلاثاءِ؟

٥ اُكْتُبْ وَقْتَ نِهايَةِ نَشاطِ يَوْمِ الْأرْبِعاءِ بِطَريقَتَيْنِ مُخْتَلِفَتَيْنِ.

تم التحميل من
موقع مدرستي
مدرستي
school-kw.com
www.school-kw.com

الدَّرْسُ ١٠-١

# قِراءَةُ السّاعَةِ

## Reading a Clock

### تَعَلَّمْ

تَعَرَّفْتَ سابِقًا عَلى السّاعَةِ الرَّقْمِيَّةِ والسّاعَةِ ذاتِ الْعَقْرَبَيْنِ. هَلْ شاهَدْتَ ساعَةً ذاتَ ثَلاثَةِ عَقارِبَ؟

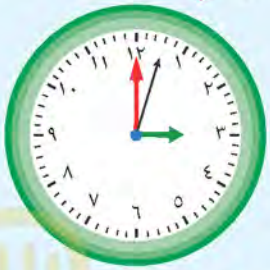

الشَّكْلُ يُوَضِّحُ ساعَةً ذاتَ ثَلاثَةِ عَقارِبَ.

الْعَقْرَبُ الْأَخْضَرُ يُشيرُ إلى عَدَدِ السّاعاتِ
والْعَقْرَبُ الْأَحْمَرُ يُشيرُ إلى عَدَدِ الدَّقائِقِ.

أَمّا الْعَقْرَبُ الْأَسْوَدُ فَيُشيرُ إلى أَجْزاءِ الدَّقيقَةِ وَتُسَمّى **الثَّواني** وَكُلُّ حَرَكَةٍ لِهذا الْعَقْرَبِ تَقيسُ ثانِيَةً واحِدَةً.
وَعِنْدَما يَدورُ عَقْرَبُ الثَّواني دَوْرَةً كامِلَةً، يَكونُ قَدِ اسْتَغْرَقَ دَقيقَةً واحِدَةً.

إذًا دَقيقَةٌ واحِدَةٌ = ٦٠ ثانِيَةً

**السّاعَةُ ذاتُ الْعَقارِبِ**

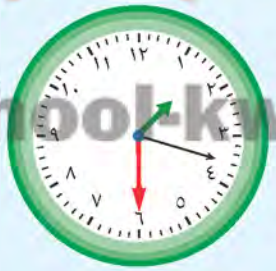

**السّاعَةُ الرَّقْمِيَّةُ**

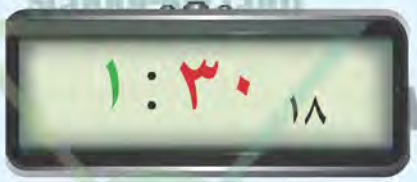


يُمْكِنُكَ كِتابَةُ الْوَقْتِ الْمُوَضَّحِ عَلى السّاعَةِ بِعِدَّةِ طُرُقٍ:

السّاعَةُ الْواحِدَةُ والنِّصْفُ وَثَمانِيَ عَشْرَةَ ثانِيَةً

السّاعَةُ ١ وَ ٣٠ دَقيقَةً وَ ١٨ ثانِيَةً

١ : ٣٠ : ١٨

**تَعْبيرٌ شَفَهِيٌّ** ما هُوَ أَكْبَرُ عَدَدٍ مِنَ الثَّواني يُمْكِنُ أَنْ تُبَيِّنَهُ السّاعَةُ الرَّقْمِيَّةُ؟ فَسِّرْ إجابَتَكَ.

٥٩ لأن ٦٠ ثانية = ١ دقيقة

موقع مدرستي
www.school-ky.com

## أُرْبُطْ

يَبْدَأُ الْعَمَلُ الْيَوْمِيُّ في الْمَحَلّاتِ التِّجارِيَّةِ السّاعَةَ ١٠ : ٠٠ وَيَنْتَهي السّاعَةَ ٢٢ : ٠٠ وَيَتَخَلَّلُهُ فَتْرَةُ راحَةٍ لِلْمُوَظَّفينَ مِنَ السّاعَةِ ١٣ : ٣٠ إلى ١٦ : ٣٠

بَدْءُ الْعَمَلِ

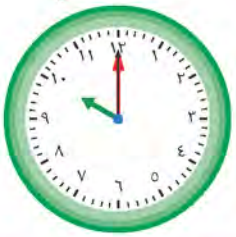

بَدْءُ راحَةِ الْمُوَظَّفينَ

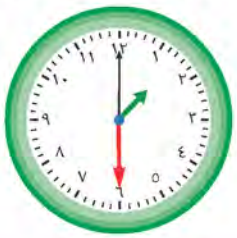

نِهايَةُ الْعَمَلِ

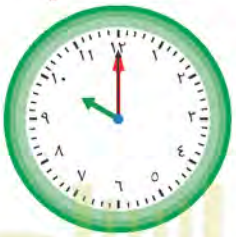

أُكْتُبْ (ق. ظ. أوْ ب. ظ.) أمامَ كُلِّ عِبارَةٍ:

- بَدْءُ الْعَمَلِ الْيَوْمِيِّ في الْمَحَلّاتِ التِّجارِيَّةِ ق.ظ
- فَتْرَةُ راحَةِ الْمُوَظَّفينَ الْيَوْمِيَّةِ ب.ظ
- نِهايَةُ الْعَمَلِ الْيَوْمِيِّ في الْمَحَلّاتِ التِّجارِيَّةِ ب.ظ

**تَذَكَّرْ**

قَبْلَ الظُّهْرِ (ق. ظ.)

بَعْدَ الظُّهْرِ (ب. ظ.)

## تَمَرَّنْ

١ أكْمِلْ كَما في الْمِثالِ:

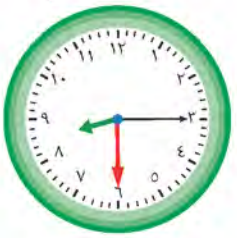

أ الذَّهابُ إلى النَّوْمِ

١٥ : ٣٠ : ٨ ب. ظ.

١٥ : ٣٠ : ٢٠

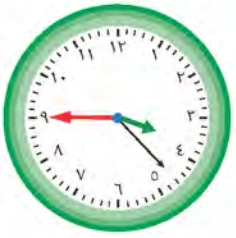

ب الذَّهابُ إلى النّادي

٢٣ : ٤٥ : ٣ ب.ظ

٢٣ : ٤٥ : ١٥

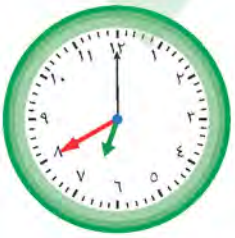

ج وَقْتُ الْعَشاءِ

٠٠ : ٤٠ : ٦ ب.ظ

٠٠ : ٤٠ : ١٨

موقع مدرستي
school-kw.com
www.school-kw.com

٢ أُكْتُبِ الْوَقْتَ بِطُرُقٍ مُخْتَلِفَةٍ:

أ

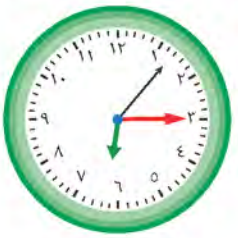

٦ : ١٥ : ٠٧

الساعة السادسة والربع وسبعة ثواني

الساعة ٦ و ١٥ دقيقة و ٧ ثوان

ب

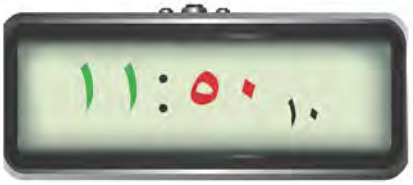


الساعة الحادية عشرة وخمسون دقيقة وعشر ثوان

الساعة ١١ و ٥٠ دقيقة و ١٠ ثوان

١١ : ٥٠ : ١٠

٣ اِقْرَأِ الْوَقْتَ ثُمَّ ارْسُمِ الْعَقْرَبَ النّاقِصَ في كُلِّ ساعَةٍ:

أ ٢ : ٤٠ : ٢٥

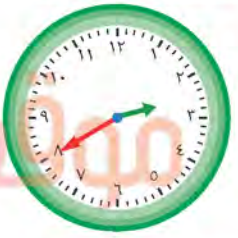

ب ١١ : ١٥ : ٥٠

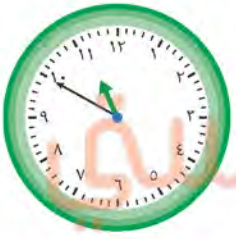

جـ ٩ : ٣٠ : ٠٥

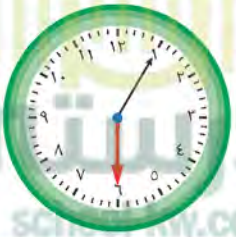

٤ أَكْمِلِ النَّمَطَ الَّذي يُظْهِرُ الْوَقْتَ:

أ ٩ : ٥٦ : ١٣ ، ٩ : ٥٧ : ١٣ ، ٩ : ٥٨ : ١٣ ، ٩ : ٥٩ : ١٣ ، ١٠ : ٠٠ : ١٣

ب ٣ : ١٥ : ٢٠ ، ٣ : ١٥ : ٣٠ ، ٣ : ١٥ : ٤٠ ، ٣ : ١٥ : ٥٠ ، ٣ : ١٦ : ٠٠

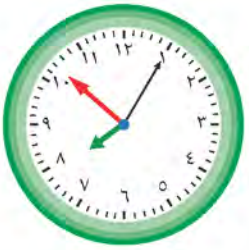

٥ تَقْييمٌ ذاتِيٌّ حَوِّطِ الْوَقْتَ الَّذي تُشيرُ إِلَيْهِ السّاعَةُ:

٧ : ٥٢ : ٥٠ ٧ : ١٢ : ٠٥

٨ : ٥٢ : ٠٥ ٧ : ٥٢ : ٠٥

www.schoolky.com

الدَّرْسُ ١٠ - ٢

# وَحداتُ الْوَقْتِ

## Units of Time

### تَعَلَّمْ

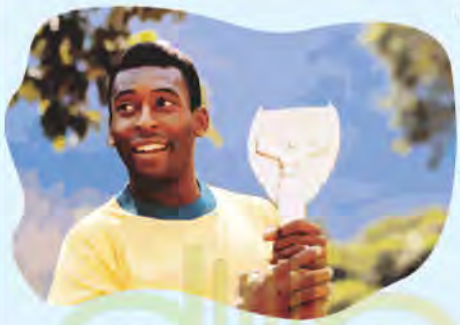

مِنْ مَشاهيرِ كُرَةِ الْقَدَمِ الْعالَمِيَّةِ اللّاعِبُ الْبرازيليُّ «بيليه» والْمُلَقَّبُ بِالْجَوْهَرَةِ السَّوْداءِ والَّذي وُلِدَ عامَ ١٩٤٠ م وَنالَ لَقَبَ لاعِبِ الْقَرْنِ عامَ ١٩٩٩ م في الْعَقْدِ الْخامِسِ مِنْ عُمْرِهِ بَعْدَ اعْتِزالِهِ.

في أيِّ قَرْنٍ نالَ اللَّقَبَ؟ وَكَمْ كانَ يَبْلُغُ مِنَ الْعُمْرِ؟

الْقَرْنُ والْعَقْدُ مِنْ وَحَداتِ قِياسِ الزَّمَنِ.

الْقَرْنُ = ١٠٠ سَنَةٍ
الْعَقْدُ = ١٠ سَنَواتٍ

يُمْكِنُنا الْقَوْلُ إنَّ بيليه نالَ لَقَبَ لاعِبِ الْقَرْنِ الْعِشْرينَ في كُرَةِ الْقَدَمِ وَكانَ يَبْلُغُ مِنَ الْعُمْرِ ٥٩ سَنَةً.

### أُرْبُطْ

يُقاسُ الزَّمَنُ بِوَحَداتٍ مُخْتَلِفَةٍ:

| | |
|---|---|
| الدَّقيقَةُ = ٦٠ ثانِيَةً | السَّنَةُ = ١٢ شَهْرًا |
| السّاعَةُ = ٦٠ دَقيقَةً | السَّنَةُ ≈ ٥٢ أُسْبوعًا |
| الْيَوْمُ = ٢٤ ساعَةً | السَّنَةُ الشَّمْسِيَّةُ ≈ ٣٦٥ يَوْمًا |
| الْأُسْبوعُ = ٧ أيّامٍ | السَّنَةُ الْقَمَرِيَّةُ ≈ ٣٥٤ يَوْمًا |
| الشَّهْرُ ≈ ٤ أسابيعَ | الْقَرْنُ = ١٠ عُقودٍ |

### تَعْبيرٌ شَفَهِيٌّ

١ في أيِّ قَرْنٍ الْعامُ الْحالِيُّ؟ وَضِّحْ ذلِكَ. لأن القرن الواحد والعشرين لأن ٢٠٠٠ < ٢٠١٨ < ٢١٠٠

٢ في أيِّ عَقْدٍ عُمْرُكَ الآنَ؟ وَضِّحْ ذلِكَ.

تم التحميل من
مدرستي
school-kw.com
www.school-kw.com

## تَمَرَّنْ

**١** أكْمِلْ:

أ تَوَلّى الشَّيْخُ صَباحٌ الْأَحْمَدُ الصَّباحُ مَقاليدَ الْحُكْمِ عامَ ٢٠٠٦ م، أيْ في الْقَرْنِ _____ .

ب قالَ عُثْمانُ: عُمْرُ جَدّي الآنَ ٦ عُقودٍ كامِلَةٍ مِنَ الزَّمَنِ، فَإِنَّ عُمْرَهُ _____ سَنَةً.

**٢** أكْمِلْ:

أ ٨ دَقائِقَ = ٤٨٠ ثانِيَةً

ب ٥٠٠ عَقْدٍ = ٥٠ قَرْنًا

جـ ١٥ قَرْنًا = ١٥٠٠ سَنَةٍ

د ٩١ يَوْمًا = ١٣ أُسْبوعًا

هـ ١٠ أيّامٍ = ٢٤٠ ساعَةً

و ٤٨ شَهْرًا = ٤ سَنَواتٍ

**٣** ضَعْ رَمْزَ الْعَلاقَةِ الْمُناسِبَ (> أوْ < أوْ =).

أ سَنَتانِ < ٢٠ شَهْرًا

ب ٩٥ دَقيقَةً > ساعَتانِ

جـ ٨ أسابيعَ = ٥٦ يَوْمًا

د ٢٨ سَنَةً > ٣ عُقودٍ

هـ ١٠ سَنَواتٍ > قَرْنٌ واحِدٌ

و ٢٥٠ ثانِيَةً < ٤ دَقائِقَ

**٤** رَتِّبْ ما يَلي تَرْتيبًا تَصاعُدِيًّا:

ساعَةٌ واحِدَةٌ ، ٧٠ دَقيقَةً ، ١٥٠٠ ثانِيَةٍ

١٥٠٠ ثانية ، ساعة واحدة ، ٧٠ دقيقة

**٥** تَقْييمٌ ذاتِيٌّ اِخْتَرِ الْإِجابَةَ الصَّحيحَةَ بِوَضْعِ ✓.

عَدَدُ الدَّقائِقِ في الْيَوْمِ الْواحِدِ = _____ دَقيقَةً.

٢٤ ○ ٦٠ ○ ١٤٤٠ ● ٨٦٤٠٠ ○

تم التحميل من موقع مدرستي www.schoolsy.com

الدَّرْسُ ١٠-٣

# إيجادُ الْمُدَّةِ

## Finding the Time Period

### تَعَلَّمْ

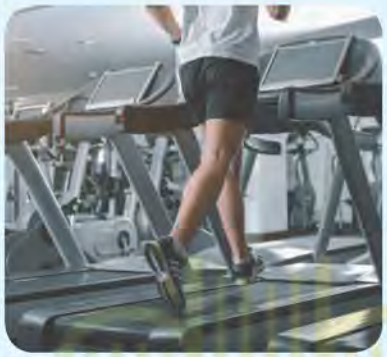

يَذْهَبُ خالِدٌ في نِهايَةِ الْأُسْبوعِ إلى النّادي لِمُمارَسَةِ الرِّياضَةِ.
يَبْدَأُ التَّدْريبَ السّاعَةَ ١:١٥ ب. ظ. وَيَنْتَهي السّاعَةَ ٣:٥٠ ب. ظ. ما الْمُدَّةُ الَّتي يَسْتَغْرِقُها خالِدٌ في التَّدْريبِ؟

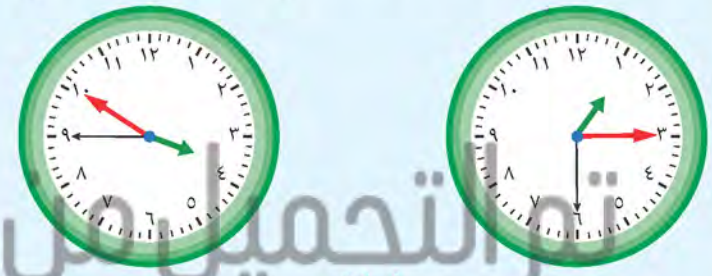

بِدايَةُ التَّدْريبِ ← الْمُدَّةُ ← نِهايَةُ التَّدْريبِ

؟

يُمْكِنُكَ إيجادُ الْمُدَّةِ بِاتِّباعِ الْخُطُواتِ التّالِيَةِ:

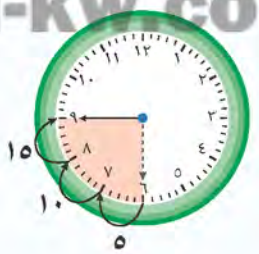

**الْخُطْوَةُ ١:** عُدَّ الثَّوانِيَ.

١٥ ثانِيَةً

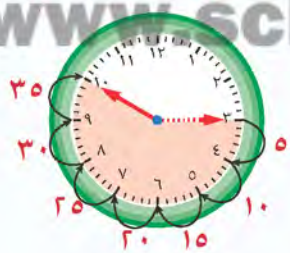

**الْخُطْوَةُ ٢:** عُدَّ الدَّقائِقَ.

٣٥ دَقيقَةً

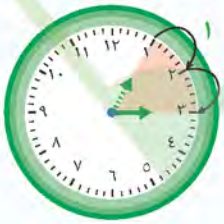

**الْخُطْوَةُ ٣:** عُدَّ السّاعاتِ.

ساعَتانِ

فَتَكونُ الْمُدَّةُ مِنْ ١:١٥ ب. ظ. إلى ٣:٥٠ ب. ظ. هِيَ ساعَتانِ وَ٣٥ دَقيقَةً وَ١٥ ثانِيَةً.
إذًا، الْمُدَّةُ الَّتي يَسْتَغْرِقُها خالِدٌ في التَّدْريبِ هِيَ ساعَتانِ وَ٣٥ دَقيقَةً وَ١٥ ثانِيَةً.

**تَعْبيرٌ شَفَهِيٌّ** صِفْ طَريقَةً أُخْرى لِإيجادِ الْمُدَّةِ الَّتي يَسْتَغْرِقُها خالِدٌ في التَّدْريبِ. وَضِّحْ ذلِكَ.

طرح الثواني ٤٥ - ٣٠ = ١٥ ثانية
طرح الدقائق ٥٠ - ١٥ = ٣٥ دقيقة
طرح الساعات ٣ - ١ = ٢ ساعة

تم التحميل من موقع مدرستي school-kw.com www.school-kw.com

## تَمَرَّنْ

١ أَوْجِدِ الْمُدَّةَ في كُلٍّ مِمّا يَلي (يُمْكِنُكَ الِاسْتِعانَةُ بِنَموذَجِ ساعَةٍ):

أ ١٠ : ١٥ : ٧ ق. ظ. إلى ٣٠ : ٢٠ : ١١ ق. ظ. ٤ ساعات و ٥ دقائق و ٢٠ ثانية

ب ١٤ : ٤١ : ٣ ب. ظ. إلى ٥٠ : ٤٨ : ٩ ب. ظ. ٦ ساعات و ٧ دقائق و ٣٦ ثانية

جـ ٢٢ : ٠٥ : ١٠ ق. ظ. إلى ٣٣ : ١٩ : ٢ ب. ظ. ٤ ساعات و ١٤ دقيقة و ١١ ثانية

٢ الرِّياضَةُ الْمُفَضَّلَةُ لَدى أَحْمَدَ رُكوبُ الدَّرّاجاتِ. بَدَأَ التَّدْريبُ عِنْدَ السّاعَةِ ٣٠ : ٢٠ : ١٠ ق. ظ. واسْتَمَرَّ لِمُدَّةِ ٣ ساعاتٍ وَ١٥ دَقيقَةً وَ٤٢ ثانِيَةً. مَتى أَنْهى أَحْمَدُ التَّدْريبَ؟

١٢ : ٣٦ : ١ ب.ظ

٣ الْجَدْوَلُ يُوَضِّحُ مَوْعِدَ وُصولِ الطّائِرَةِ الْكُوَيْتِيَّةِ إلى بَعْضِ الْمُدُنِ الْعَرَبِيَّةِ، إذا أَقْلَعَتِ الطّائِرَةُ مِنَ الْكُوَيْتِ السّاعَةَ ١٥ : ١١ ق. ظ.، فاحْسُبْ:

| الْمَدينَةُ | مَوْعِدُ الْوُصولِ |
|---|---|
| دِمَشْقُ | ٣٧ : ١٢ ب. ظ. |
| الْقاهِرَةُ | ٣٠ : ٢ ب. ظ. |
| بَيْروتُ | ١٠ : ١ ب. ظ. |

أ مُدَّةَ الرِّحْلَةِ مِنَ الْكُوَيْتِ إلى الْقاهِرَةِ.

٣ ساعات و ١٥ دقيقة

ب مُدَّةَ الرِّحْلَةِ مِنَ الْكُوَيْتِ إلى بَيْروتَ.

ساعة واحدة و ٥٥ دقيقة

جـ إذا تَأَخَّرَ مَوْعِدُ إقْلاعِ الطّائِرَةِ الْكُوَيْتِيَّةِ الْمُتَّجِهَةِ إلى دمشق لِمُدَّةِ ساعَةٍ وَ٢٣ دَقيقَةً، فَما الْوَقْتُ الْمُتَوَقَّعُ لِوصولِ الطّائِرَةِ؟ ٢:٠٠ ب.ظ

٤ أُحْسُبِ الْمُدَّةَ الَّتي اسْتَغْرَقَها نَشاطُ نَطِّ الْحَبْلِ في مَجْموعَتِكَ. (اُنْظُرْ إلى الصَّفْحَةِ ٧٤)

الدَّرْسُ ١٠-٤

# الرُّزْنامَةُ

## Calendar

### تَعَلَّمْ

تَقولُ هُدى إنَّ يَوْمَ ميلادي هُوَ التّاسِعُ والْعِشْرونَ مِنْ شَهْرِ فبرايرَ عامَ ٢٠٠٨ م، وَهُوَ سَنَةٌ كَبيسَةٌ.

فَما هِيَ السَّنَةُ الْكَبيسَةُ؟

تَعْلَمُ أنَّ السَّنَةَ الْبَسيطَةَ عَدَدُ أيّامِها ٣٦٥ يَوْمًا تَقْريبًا

عِنْدَما يَكونُ شَهْرُ فبرايرَ ٢٨ يَوْمًا.

أمّا السَّنَةُ الْكَبيسَةُ فَعَدَدُ أيّامِها ٣٦٦ يَوْمًا تَقْريبًا

عِنْدَما يَكونُ عَدَدُ أيّامِ شَهْرِ فبرايرَ ٢٩ يَوْمًا،

وَيَتَكَرَّرُ ذلِكَ كُلَّ ٤ سَنَواتٍ.

عَدَدُ شُهورِ السَّنَةِ الْميلاديَّةِ ١٢ شَهْرًا.

عَدَدُ شُهورِ السَّنَةِ الْهِجْريَّةِ ١٢ شَهْرًا.

| شُهورُ السَّنَةِ الْميلاديَّةِ | شُهورُ السَّنَةِ الْهِجْريَّةِ |
|---|---|
| 1 يناير | ١ مُحَرَّمٌ |
| 2 فبراير | ٢ صَفَرٌ |
| 3 مارس | ٣ رَبيعُ الْأَوَّلُ |
| 4 أبريل | ٤ رَبيعُ الآخَرُ |
| 5 مايو | ٥ جُمادى الْأولى |
| 6 يونيو | ٦ جُمادى الآخِرَةُ |
| 7 يوليو | ٧ رَجَبٌ |
| 8 أغسطس | ٨ شَعْبانُ |
| 9 سبتمبر | ٩ رَمَضانُ |
| 10 أكتوبر | ١٠ شَوّالٌ |
| 11 نوفمبر | ١١ ذو الْقِعْدَةِ |
| 12 ديسمبر | ١٢ ذو الْحِجَّةِ |

### لاحِظْ

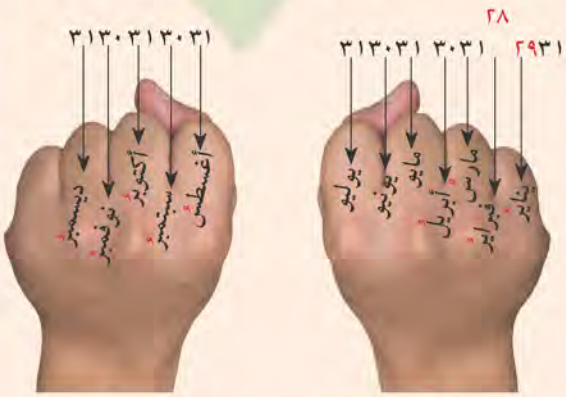

في السَّنَةِ الْهِجْريَّةِ (الْقَمَريَّةِ) تُحَدَّدُ بِدايَةُ كُلِّ شَهْرٍ وَعَدَدُ أيّامِ كُلِّ شَهْرٍ بِحَسَبِ رُؤْيَةِ هِلالِ الْقَمَرِ. أمّا في السَّنَةِ الْميلاديَّةِ فَإلَيْكَ هذِهِ الطَّريقَةَ لِمَعْرِفَةِ عَدَدِ أيّامِ كُلِّ شَهْرٍ. يَسْتَخْدِمُ بَعْضُ الْأَشْخاصِ قَبْضَتَي الْيَدِ كَما في الشَّكْلِ الْمَرْسومِ حَيْثُ النُّتوءُ يُوَضِّحُ شَهْرًا عَدَدُ أيّامِهِ ٣١ يَوْمًا. أمّا الْمُنْخَفَضُ فَيُوَضِّحُ شَهْرًا عَدَدُ أيّامِهِ أقَلُّ مِنْ ٣١ يَوْمًا.

أكْمِلْ:

| عَدَدُ الْأَشْهُرِ الَّتي عَدَدُ أيّامِها ٣١ يَوْمًا | عَدَدُ الْأَشْهُرِ الَّتي عَدَدُ أيّامِها ٣٠ يَوْمًا | عَدَدُ الْأَشْهُرِ الَّتي عَدَدُ أيّامِها أقَلُّ مِنْ ٣٠ يَوْمًا |
|---|---|---|
| ٧ | ٤ | ١ |

تم التحميل من موقع مدرستي www.school-kw.com

**تَعْبيرٌ شَفَهِيٌّ** هَلِ السَّنَةُ الْحالِيَّةُ بَسيطَةٌ أَمْ كَبيسَةٌ؟ وَضِّحْ ذلِكَ.

**تَمَرَّنْ** ١ أَكْمِلْ:

أ الشَّهْرُ الْخامِسُ الْميلادِيُّ هُوَ مايو

ب الشَّهْرُ الْخامِسُ الْهِجْرِيُّ هُوَ جمادى الاولى

جـ الشَّهْرُ الْأَوَّلُ الْهِجْرِيُّ هُوَ محرم

د الشَّهْرُ الْأَخيرُ الْميلادِيُّ هُوَ ديسمبر

٢ أُكْتُبِ الشَّهْرَ الْهِجْرِيَّ الَّذي تَقَعُ فيهِ الْمُناسَباتُ التّالِيَةُ:

أ مَوْلِدُ الرَّسولِ الْكَريمِ مُحَمَّدٍ (ﷺ) ربيع الاول

ب عيدُ الْفِطْرِ الْمُبارَكُ شوال

جـ عيدُ الْأَضْحى الْمُبارَكُ ذو الحجة

د الْإِسْراءُ والْمِعْراجُ رجب

٣ يَتَدَرَّبُ سَعْدٌ عَلى السِّباحَةِ مَرَّةً واحِدَةً كُلَّ أُسْبوعٍ بِانْتِظامٍ. إِذا كانَ التَّدْريبُ الْأَوَّلُ يُصادِفُ يَوْمَ الْجُمْعَةِ الْمُوافِقَ ١٥ مارِسَ، فَمَتى يَكونُ مَوْعِدُ التَّدْريبِ الثّالِثِ لَهُ؟ ٢٩ مارس

٤ يَقولُ فَيْصَلٌ: وُلِدْتُ في سَنَةٍ كَبيسَةٍ وَتُقَدِّمُ لي أُمّي هَدِيَّةً في يَوْمِ ميلادي، وَحَصَلْتُ عَلى الْهَدِيَّةِ الثّالِثَةِ في عامِ ٢٠١٦ م. هَلْ يُمْكِنُكَ أَنْ تَعْرِفَ تاريخَ ميلادي؟ عام ٢٠١٢ م

٥ **تَقْييمٌ ذاتِيٌّ** اِخْتَرِ الْإِجابَةَ الصَّحيحَةَ بِوَضْعِ ✓.

إِذا عَلِمْتَ أَنَّ عامَ ٢٠٢٠ م هُوَ سَنَةٌ كَبيسَةٌ، فَإِنَّ السَّنَةَ الْكَبيسَةَ التّالِيَةَ مُباشَرَةً هِيَ

٢٠١٦ م ◯ ٢٠٢١ م ◯ ٢٠٢٤ م ● ٢٠٢٥ م ◯

مدرستي school-kw.com www.school-kw.com

الدَّرْسُ ١٠-٥

# مُراجَعَةُ الْوَحْدَةِ الْعاشِرَةِ

أوَّلًا:

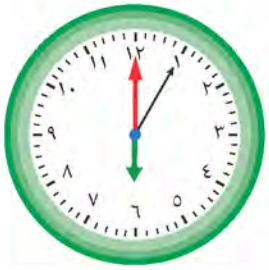

١ أُكْتُبِ الْوَقْتَ بِطُرُقٍ مُخْتَلِفَةٍ.

الساعة السادسة وخمس ثواني

٦:٠٠:٠٥

الساعة ٦ و ٥ ثوان

٢ بَدَأَ عادِلٌ رِحْلَتَهُ في تَمامِ السّاعَةِ ٣٠ : ٤٠ : ٥ ب. ظ. ، وانْتَهَتِ الرِّحْلَةُ السّاعَةَ ٤٥ : ٢٠ : ٨ ب. ظ.
ما الْمُدَّةُ الَّتي اسْتَغْرَقَتْها الرِّحْلَةُ؟ ١٥ : ٤٠ : ٢

٣ إذا كانَ الْيَوْمُ هُوَ يَوْمَ الْأَحَدِ، فَأَيُّ يَوْمٍ مِنْ أَيّامِ الْأُسْبوعِ يُصادِفُ بَعْدَ ٢٠ يَوْمًا؟ يوم السبت

٤ أُحْسُبْ عَدَدَ الثَّواني في ساعَةٍ واحِدَةٍ وَ٣ دَقائِقَ.
ساعة واحدة و ٣ دقائق = ٦٠ دقيقة + ٣ دقائق = ٦٣ دقيقة = ٣٧٨٠ ثانية

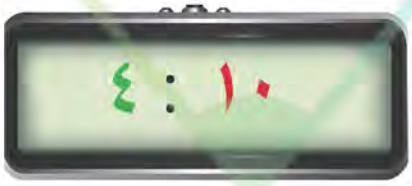

٥ بَعْدَ عَوْدَةِ هِنْدَ مِنَ الْمَدْرَسَةِ، بَدَأَتْ بِمُساعَدَةِ والِدَتِها في أَعْمالِ الْمَنْزِلِ بِحَسَبِ الْوَقْتِ الَّذي تُشيرُ إِلَيْهِ السّاعَةُ الْمُجاوِرَةُ، وانْتَهَتْ مِنْ ذلِكَ السّاعَةَ ٥:٥٥ مَساءً.

ما الزَّمَنُ الْمُسْتَغْرَقُ لِهذا النَّشاطِ؟ ساعة واحدة و ٤٥ دقيقة

ثانيًا:

١ ظَلِّلْ ✓ إذا كانَتِ الْعِبارَةُ صَحيحَةً، وَظَلِّلْ ✗ إذا كانَتِ الْعِبارَةُ خَطَأً.

أ ٥ ساعاتٍ = ٣٠٠ ثانِيَةٍ ✓

ب وَقْفَةُ عَرَفاتٍ يَوْمَ ٩ ذي الْحِجَّةِ ✗

جـ تَحْتَفِلُ دَوْلَةُ الْكُوَيْتِ بِيَوْمِ التَّحْريرِ في السّادِسِ والْعِشْرينَ مِنْ شَهْرِ فبراير ✗

تم التحميل من موقع مدرستي www.schoolw.com

٢ اِخْتَرِ الْإِجابَةَ الصَّحيحَةَ بِوَضْعِ ✓.

أ ٩ قُرونٍ = _____ عَقْدٍ

٩ ○ ٩٠ ● ٩٠٠ ○ ٩٠٠٠ ○

ب عَدَدُ الْأَشْهُرِ الَّتي عَدَدُ أَيّامِها ٣١ يَوْمًا _____ أَشْهُرٍ

٤ ○ ٥ ○ ٦ ○ ٧ ●

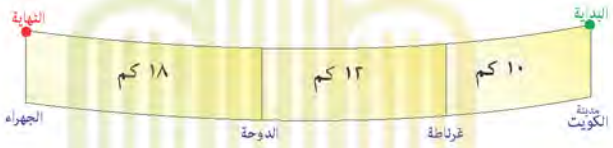

جـ في سِباقِ الدَّرّاجاتِ قَطَعَ أَحْمَدُ الْمَسافَةَ مِنْ مَدينَةِ الْكُوَيْتِ إِلى غَرْناطَةَ خِلالَ رُبْعِ ساعَةٍ. فَإِنَّ الزَّمَنَ اللّازِمَ لِقَطْعِ الْمَسافَةِ الْمُتَبَقِّيَةِ وَبِنَفْسِ السُّرْعَةِ هُوَ:

٦٠ دَقيقَةً ○ ٤٥ دَقيقَةً ● ٣٠ دَقيقَةً ○ ١٥ دَقيقَةً ○

د يُمارِسُ خالِدٌ كُرَةَ الْقَدَمِ سِتَّةَ أَيّامٍ في الْأُسْبوعِ. يَتَدَرَّبُ لِمُدَّةِ ٤٥ دَقيقَةً لِكُلِّ يَوْمٍ مِنَ الْأَيّامِ الثَّلاثَةِ الْأُولى، وَفي الثَّلاثَةِ أَيّامِ التّالِيَةِ يَتَدَرَّبُ لِمُدَّةِ ٢٠ دَقيقَةً لِكُلِّ يَوْمٍ. ما مَجْموعُ الْوَقْتِ الَّذي يُمارِسُ فيهِ خالِدٌ كُرَةَ الْقَدَمِ خِلالَ السِّتَّةِ أَيّامٍ بِالسّاعاتِ وَالدَّقائِقِ؟

ساعَتانِ وَ٢٠ دَقيقَةً ○ ساعَتانِ وَ٥٥ دَقيقَةً ○ ٣ ساعاتٍ وَ٥ دَقائِقَ ○ ٣ ساعاتٍ وَ١٥ دَقيقَةً ●

هـ يُوَضِّحُ الْجَدْوَلُ التّالي بِدايَةَ عَرْضِ فيلمٍ ما. إِذا اسْتَمَرَّ هذا النَّمَطُ، فَما هِيَ بِدايَةُ الْوَقْتِ لِلْعَرْضِ الرّابِعِ.

| الْعَرْضُ | الْأَوَّلُ | الثّاني | الثّالِثُ | الرّابِعُ |
|---|---|---|---|---|
| بِدايَةُ الْوَقْتِ | ٢ : ٠٠ مَساءً | ٣ : ٣٠ مَساءً | ٥ : ٠٠ مَساءً | ؟ |

٥ : ٣٠ مَساءً ○ ٦ : ٠٠ مَساءً ○ ٦ : ٣٠ مَساءً ● ٧ : ٠٠ مَساءً ○

www.school-kw.com

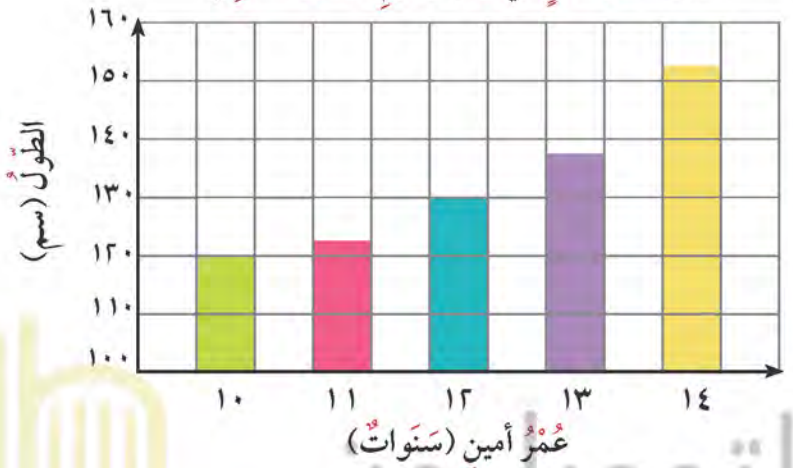

و يُوَضِّحُ التَّمْثيلُ بِالْأَعْمِدَةِ طولَ قامَةِ أمينٍ بِالسّنتيمتراتِ في ذِكْرى يَوْمِ ميلادِهِ السَّنَوِيِّ.
بَيْنَ أيِّ عُمْرَيْنِ كانَ مِقْدارُ الزِّيادَةِ في طولِ قامَةِ أمينٍ أكْبَرَ؟

طولُ قامَةِ أمينٍ في ذِكْرى يَوْمِ ميلادِهِ السَّنَوِيِّ

١٠ وَ ١١ ◯ ١١ وَ ١٢ ◯ ١٢ وَ ١٣ ◯ ١٣ وَ ١٤ ●

ز يُوَضِّحُ الْجَدْوَلُ التّالي قِراءاتِ دَرَجاتِ الْحَرارَةِ بِأَوْقاتٍ مُخْتَلِفَةٍ في أَرْبَعَةِ أيّامٍ.

| | دَرَجاتُ الْحَرارَةِ | | | |
|---|---|---|---|---|
| | ٦ صَباحًا | ٩ صَباحًا | الظُّهْرُ | ٣ مَساءً | ٨ مَساءً |
| الْإِثْنَيْنُ | ١٥° | ١٧° | ٢٠° | ٢١° | ١٩° |
| الثُّلاثاءُ | ١٥° | ١٥° | ١٥° | ١٠° | ٩° |
| الْأَرْبِعاءُ | ٨° | ١٠° | ١٤° | ١٣° | ١٥° |
| الْخَميسُ | ٨° | ١١° | ١٤° | ١٧° | ٢٠° |

مَتى سُجِّلَتْ أعْلى دَرَجَةِ حَرارَةٍ؟

ظُهْرَ يَوْمِ الْإِثْنَيْنِ ◯ السّاعَةَ الثّالِثَةَ مَساءً يَوْمَ الْإِثْنَيْنِ ● ظُهْرَ يَوْمِ الثُّلاثاءِ ◯ السّاعَةَ الثّالِثَةَ مَساءً يَوْمَ الْأَرْبِعاءِ ◯

تم التحميل من موقع مدرستي school-kw.com www.school-kw.com

# الْوَحْدَةُ الْحادِيَةَ عَشْرَةَ

# الْأَعْدادُ الْعَشْرِيَّةُ

# Decimal Numbers

## سِباقُ السُّرْعَةِ Speed Race

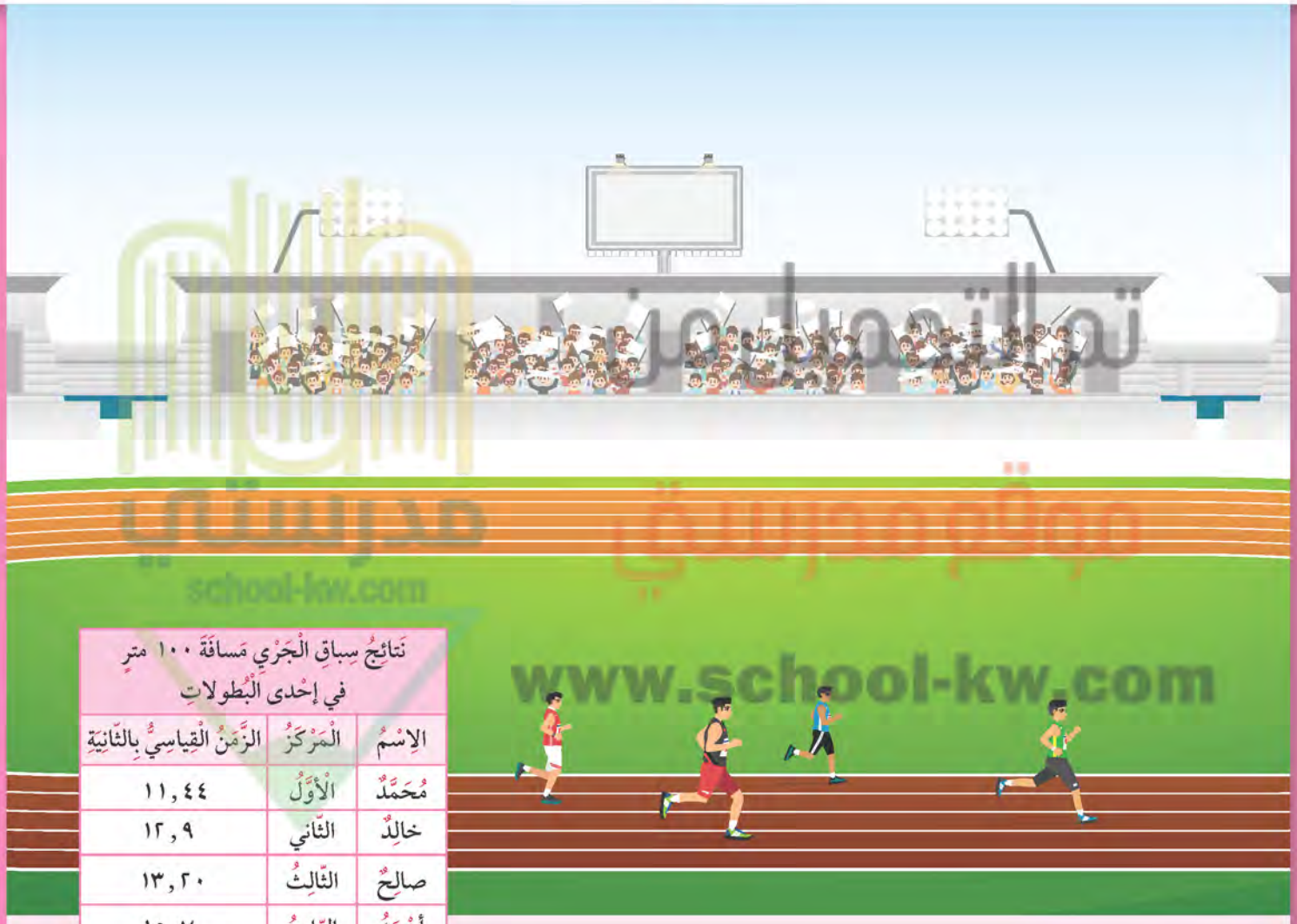

| نَتائِجُ سِباقِ الْجَرْيِ مَسافَةَ ١٠٠ مترٍ في إِحْدى الْبُطولاتِ | | |
|---|---|---|
| الاِسْمُ | الْمَرْكَزُ | الزَّمَنُ الْقِياسِيُّ بِالثّانِيَةِ |
| مُحَمَّدٌ | الْأَوَّلُ | ١١,٤٤ |
| خالِدٌ | الثّاني | ١٢,٩ |
| صالِحٌ | الثّالِثُ | ١٣,٢٠ |
| أَحْمَدُ | الرّابِعُ | ١٥,٧ |

بَدَأَتِ الْأَلْعابُ الْأولمبيّةُ قَبْلَ حَوالى أَلْفَيْنِ وَثَمانِمِئَةِ سَنَةٍ بِلُعْبَةٍ واحِدَةٍ هِيَ لُعْبَةُ الْجَرْيِ السَّريعِ، ثُمَّ أُدْخِلَتْ مُبارَياتُ الْعَرَباتِ والْمُصارَعَةِ وَرَمْيِ الرُّمْحِ وَغَيْرِها.

يَجِبُ أَنْ يَتَحَلّى الْمُشارِكونَ في الْمُسابَقاتِ بِروحِ الْمُنافَسَةِ الشَّريفَةِ.

www.school-kw.com

# الرِّياضِيّاتُ في الْمَنْزِلِ Maths at Home

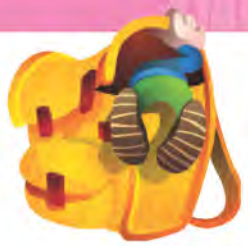

أَهْلِيَ الْأَعِزّاءَ:

سَنَتَعَلَّمُ في هذِهِ الْوَحْدَةِ قِراءَةَ وَكِتابَةَ وَتَمْثيلَ الْأَعْدادِ الْعَشْرِيَّةِ، اِسْتِكْشافَ عَلاقاتِ الْقِيَمِ الْمَكانِيَّةِ فيها، مُقارَنَةَ وَتَرْتيبَ الْأَعْدادِ الْعَشْرِيَّةِ وَتَقْريبَها، جَمْعَ الْأَعْدادِ الْعَشْرِيَّةِ وَطَرْحَها.

## مَشْروعُ الْوَحْدَةِ

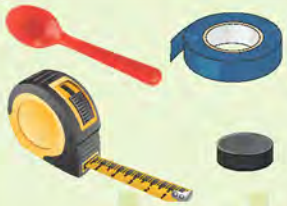

### لَوحَةُ تَسْجيلِ الْأَرْقامِ

**الْأَدَواتُ الْمَطْلوبَةُ:** شَريطٌ لاصِقٌ مُلَوَّنٌ، مِلْعَقَةٌ بلاستيكيّةٌ، قُرْصٌ، شَريطٌ متريٌّ.

**طَريقَةُ الْعَمَلِ:**

- اِخْتَرْ مَكانًا مُناسِبًا تَلْعَبُ فيه اللُّعْبَةَ.
- حَدِّدْ مَوْقِعَ كُلٍّ مِنْ خَطِّ الِانْطِلاقِ وَخَطِّ النِّهايَةِ، وَثَبِّتْ شَريطًا لاصِقًا مُلَوَّنًا عِنْدَ كُلِّ مَوْقِعٍ مِنْهُما.
- ضَعْ قُرْصًا عَلى خَطِّ الِانْطِلاقِ. اِسْتَخْدِمِ الْمِلْعَقَةَ لِتَقْذِفَ الْقُرْصَ بِاتِّجاهِ خَطِّ النِّهايَةِ شَرْطَ أَلّا تَتَعَدّاهُ.
- قِسْ مَدى قُرْبِ الْقُرْصِ مِنْ خَطِّ النِّهايَةِ.
- اِسْتَخْدِمْ أَجْزاءَ مِنَ الْمِئَةِ مِنَ الْمِتْرِ لِتَقيسَ تِلْكَ الْمَسافَةَ.
- دَوِّنْ عَلى لَوْحَةِ النَّتائِجِ الرَّقْمَ الَّذي سَجَّلَهُ كُلُّ لاعِبٍ.
- اِعْرِضِ اللَّوْحَةَ. أَيٌّ مِنَ الزُّمَلاءِ كانَ قُرْصُهُ الْأَقْرَبُ إِلى خَطِّ النِّهايَةِ مِنْ دونِ أَنْ يَتَجاوَزَهُ؟

**أَنْشِطَةُ الْمَشْروعِ:**

- يَقومُ كُلُّ لاعِبٍ بِقِراءَةِ النَّتيجَةِ الَّتي سَجَّلَها، ثُمَّ كِتابَتِها في صورَةٍ أُخْرى.
- اِخْتَرْ ٣ نَتائِجَ وَرَتِّبْها تَصاعُدِيًّا.
- اِخْتَرْ إِحْدى النَّتائِجِ وَقَرِّبْها إِلى أَقْرَبِ عَدَدٍ كُلِّيٍّ.
- ما الْفَرْقُ بَيْنَ النَّتيجَةِ الَّتي سَجَّلْتَها والنَّتيجَةِ الَّتي سَجَّلَها زَميلُكَ؟

اِقْتَرِحْ أَنْشِطَةً أُخْرى لِلْمَشْروعِ.

تم التحميل من موقع مدرستي school-kw.com www.school-kw.com

الدَّرْسُ ١١-١

# اِسْتِكْشافُ الْأَجْزاءِ مِنْ عَشَرَةٍ

## Exploring Tenths

**تَعَلَّمْ**

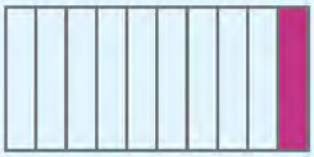

تَعَلَّمْتَ أنَّ الْجُزْءَ الْواحِدَ مِنْ عَشَرَةِ أجْزاءٍ مُتَطابِقَةٍ يُكْتَبُ في صورَةِ كَسْرٍ اعْتِيادِيٍّ $\frac{١}{١٠}$

وَسَتَتَعَلَّمُ كِتابَتَهُ في صورَةٍ أُخْرى، تُسَمّى الصّورَةَ الْعَشْرِيَّةَ:

$\frac{١}{١٠} = ٠,١$

٠,١ ← تُسَمّى فاصِلَةً عَشْرِيَّةً.

الْعَدَدُ ٠,١ يُسَمّى كَسْرًا عَشْرِيًّا. يُقْرَأُ «واحِدُ جُزْءٍ مِنْ عَشَرَةٍ»

وَيُمْكِنُكَ اسْتِخْدامُ لَوْحَةِ الْقيمَةِ الْمَكانِيَّةِ في كِتابَةِ رَمْزِهِ كالتّالي:

| أجْزاءٌ مِنْ عَشَرَةٍ | آحادٌ |
|---|---|
| ١ | ٠ |

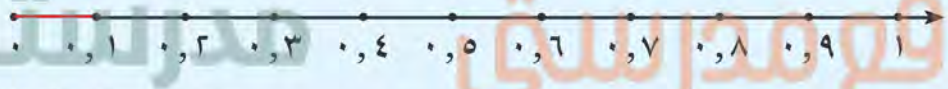

كَما يُمْكِنُكَ تَمْثيلُ الْكَسْرِ الْعَشْرِيِّ ٠,١ عَلى خَطِّ الْأَعْدادِ:

يُمْكِنُ كِتابَةُ أيِّ عَدَدٍ مِنَ الْأَعْشارِ بِشَكْلِ كَسْرٍ اعْتِيادِيٍّ أَوْ كَسْرٍ عَشْرِيٍّ.

موقع مدرستي
www.school-kw.com

**لاحِظْ**

أكْمِلِ الْجَدْوَلَ.

| شَبَكَةُ الْأَعْشارِ أَوْ خَطُّ الْأَعْدادِ | الْكَسْرُ الِاعْتِيادِيُّ | الْكَسْرُ الْعَشْرِيُّ | الِاسْمُ اللَّفْظِيُّ لِلْكَسْرِ الْعَشْرِيِّ |
|---|---|---|---|
| 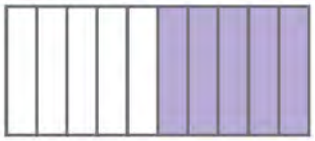 | $\frac{٥}{١٠}$ | ٠,٥ | خَمْسَةُ أجْزاءٍ مِنْ عَشَرَةٍ |
| 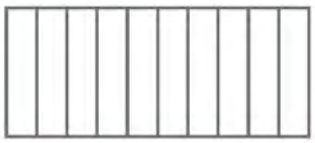 | $\frac{٨}{١٠}$ | ٠,٨ | ثَمانِيَةُ أجْزاءٍ مِنْ عَشَرَةٍ |
| 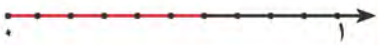 | $\frac{٦}{١٠}$ | ٠,٦ | ستة اجزاء من عشرة |

## أُرْبُطْ

سَبَقَ أنْ تَعَلَّمْنا أنَّ $\frac{١٠}{١٠} = ١$

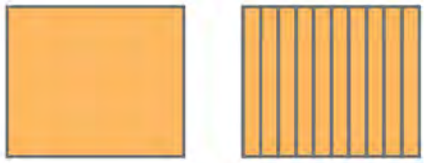

يُمْكِنُكَ كِتابَةُ الْعَدَدِ الْكَسْرِيِّ $١\frac{٣}{١٠}$ في الصّورَةِ الْعَشْرِيَّةِ.

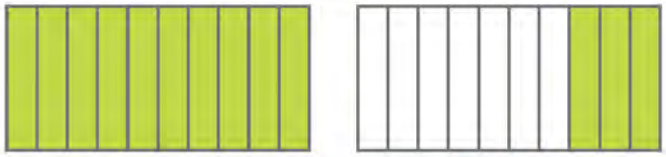

حَيْثُ $١\frac{٣}{١٠}$ يَعْني ١ صَحيحٍ وَ $\frac{٣}{١٠}$

تَعَلَّمْنا أنَّ $\frac{٣}{١٠} = ٠,٣$

لِذلِكَ $١\frac{٣}{١٠} = ١,٣$ وَيُسَمّى عَدَدًا عَشْرِيًّا. وَيُقْرَأُ «واحِدٌ صَحيحٌ وَثَلاثَةُ أجْزاءٍ مِنْ عَشَرَةٍ»

يُمْكِنُكَ اسْتِخْدامُ لَوْحَةِ الْقيمَةِ الْمَكانِيَّةِ في كِتابَةِ رَمْزِهِ كالتّالي:

| أجْزاءٌ مِنْ عَشَرَةٍ | آحادٌ |
|---|---|
| ٣ | ١ |

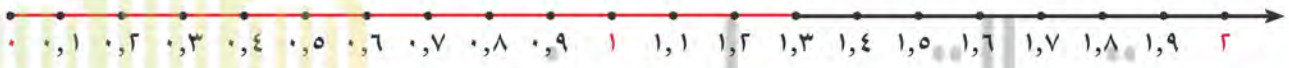

كَما يُمْكِنُكَ تَمْثيلُ الْعَدَدِ الْعَشْرِيِّ ١,٣ عَلى خَطِّ الْأَعْدادِ:

**الْعَدَدُ الْعَشْرِيُّ** هُوَ عَدَدٌ رَمْزُهُ يَتَكَوَّنُ مِنْ عَدَدٍ كُلِّيٍّ إلى يَسارِ الْفاصِلَةِ وَأجْزاءٍ عَشْرِيَّةٍ إلى يَمينِ الْفاصِلَةِ.

## تَمَرَّنْ

١ أُكْتُبِ الْكَسْرَ الِاعْتِيادِيَّ والْكَسْرَ الْعَشْرِيَّ الدّالَّ عَلى الْأَجْزاءِ الْمُظَلَّلَةِ.

أ

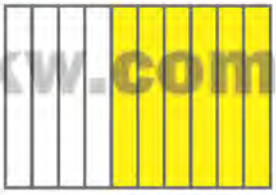

$\frac{٦}{١٠}$ ٠,٦

ب

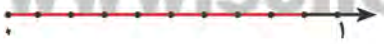


$\frac{٩}{١٠}$ ٠,٩

جـ

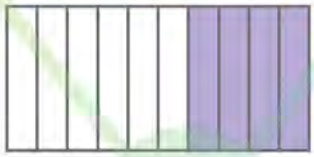

$\frac{٤}{١٠}$ ٠,٤

٢ أُكْتُبِ الْعَدَدَ الْكَسْرِيَّ والْعَدَدَ الْعَشْرِيَّ الدّالَّ عَلى الْأَجْزاءِ الْمُظَلَّلَةِ.

أ

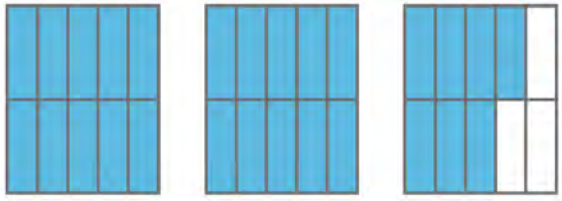

$٢\frac{٧}{١٠}$ ٢,٧

ب

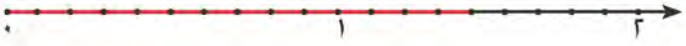


$١\frac{٤}{١٠}$ ١,٤

موقع مدرستي school-kw.com
www.school-kw.com

٣ أُكْتُبْ في الصّورَةِ الْعَشْرِيَّةِ.

أ تِسْعَةُ أَجْزاءٍ مِنْ عَشَرَةٍ ٠,٩

ب خَمْسَةُ أَجْزاءٍ مِنْ عَشَرَةٍ ٠,٥

جـ سِتَّةٌ صَحيحٌ وَسَبْعَةُ أَجْزاءٍ مِنْ عَشَرَةٍ ٦,٧

د $\frac{٣}{١٠}$ ٠,٣

هـ ٢ $\frac{١}{١٠}$ ٢,١

و ٧١ $\frac{٢}{١٠}$ ٧١,٢

٤ أُكْتُبِ الاسْمَ اللَّفْظِيَّ.

أ ٠,٤ اربعة اجزاء من عشرة

ب ٢٠,٨ عشرون صحيح وثمانية اجزاء من عشرة

جـ ٨,٦ ثمانية صحيح وستة اجزاء من عشرة

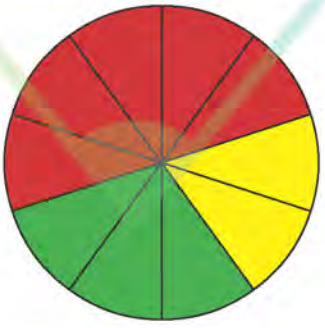

٥ أُكْتُبْ ما تُمَثِّلُهُ كُلٌّ مِنَ الْأَجْزاءِ الْمُلَوَّنَةِ مِنَ الدّائِرَةِ بِشَكْلِ كَسْرٍ اعْتِيادِيٍّ وَكَسْرٍ عَشْرِيٍّ.

| اللَّوْنُ | الْكَسْرُ الاعْتِيادِيُّ | الْكَسْرُ الْعَشْرِيُّ |
|---|---|---|
| أَصْفَرُ | $\frac{٢}{١٠}$ | ٠,٢ |
| أَخْضَرُ | $\frac{٣}{١٠}$ | ٠,٣ |
| أَحْمَرُ | $\frac{٥}{١٠}$ | ٠,٥ |

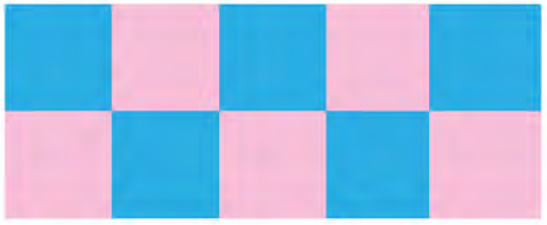

٦ تَقْييمٌ ذاتِيٌّ صَنَعَتْ فاطِمَةُ غِطاءً مِنْ قِطَعِ قُماشٍ مُلَوَّنَةٍ.

أُكْتُبِ الْكَسْرَ الاعْتِيادِيَّ والْكَسْرَ الْعَشْرِيَّ الدّالَّ عَلى الْقِطَعِ الزَّرْقاءِ مِنَ الْغِطاءِ. $\frac{٥}{١٠}$ ، ٠,٥

www.school-kw.com

الدَّرْسُ ١١-٢

# اِسْتِكْشافُ الْأَجْزاءِ مِنْ مِئَةٍ

## Exploring Hundredths

### تَعَلَّمْ

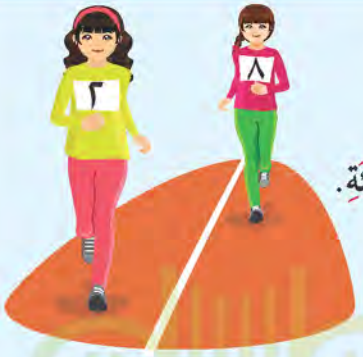

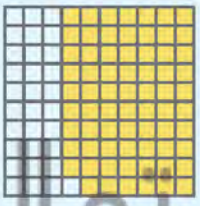

تَفَوَّقَتْ هَنادي عَلى زَميلَتِها مَرْيَمَ في تَدْريباتِ سِباقِ الْجَرْيِ بِفارِقِ $\frac{٦٩}{١٠٠}$ مِنَ الثّانِيَةِ. وَتَفَوَّقَتْ عَلَيْها في الْبُطولَةِ الْمَدْرَسِيَّةِ بِفارِقِ $\frac{٦}{١٠٠}$ مِنَ الثّانِيَةِ. بِإِمْكانِكَ اسْتِخْدامُ الْكُسورِ الْعَشْرِيَّةِ لِتُبَيِّنَ الْأَجْزاءَ مِنَ الْمِئَةِ.

$\frac{٦٩}{١٠٠}$ = ٠,٦٩ وَتُقْرَأُ تِسْعَةٌ وَسِتّونَ جُزْءًا مِنَ الْمِئَةِ

| أَجْزاءٌ مِنْ مِئَةٍ | أَجْزاءٌ مِنْ عَشَرَةٍ | آحادٌ |
|---|---|---|
| ٩ | ٦ | ٠ , |

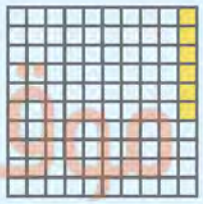

$\frac{٦}{١٠٠}$ = ٠,٠٦ وَتُقْرَأُ سِتَّةُ أَجْزاءٍ مِنْ مِئَةٍ

| أَجْزاءٌ مِنْ مِئَةٍ | أَجْزاءٌ مِنْ عَشَرَةٍ | آحادٌ |
|---|---|---|
| ٦ | ٠ | ٠ , |

تم التحميل من موقع مدرستي www.school-kw.com

**تَعْبيرٌ شَفَهِيٌّ** أُذْكُرِ الْقيمَةَ الْمَكانِيَّةَ لِلرَّقْمِ ٦ في الْكَسْرَينِ الْعَشْرِيَّيْنِ ٠,٦٩ ، ٠,٠٦. ماذا تُلاحِظُ؟

**لاحِظْ** أَكْمِلِ الْجَدْوَلَ.

| شَبَكَةُ الْمِئاتِ | الْكَسْرُ الِاعْتِيادِيُّ | الْكَسْرُ الْعَشْرِيُّ | الِاسْمُ اللَّفْظِيُّ لِلْكَسْرِ الْعَشْرِيِّ |
|---|---|---|---|
| 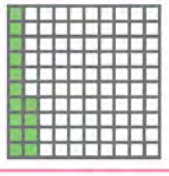 | $\frac{١٤}{١٠٠}$ | ٠,١٤ | أَرْبَعَةَ عَشَرَ جُزْءًا مِنْ مِئَةٍ |
| 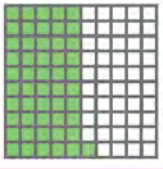 | $\frac{٥١}{١٠٠}$ | ٠,٥١ | واحد وخمسون جزءاً من مئة |

## أُرْبُطْ

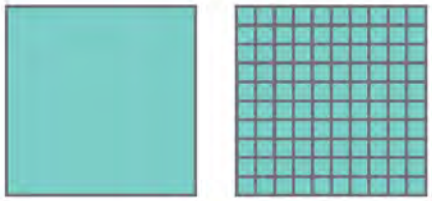

سَبَقَ أنْ تَعَلَّمْنا أنَّ $\frac{١٠٠}{١٠٠}$ = ١

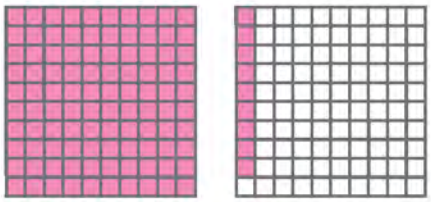

يُمْكِنُكَ كِتابَةُ الْعَدَدِ الْكَسْرِيِّ ١ $\frac{٩}{١٠٠}$ في الصّورَةِ الْعَشْرِيَّةِ.

حَيْثُ ١ $\frac{٩}{١٠٠}$ يَعْني ١ صَحيحٍ وَ $\frac{٩}{١٠٠}$

تَعَلَّمْنا أنَّ $\frac{٩}{١٠٠}$ = ٠,٠٩

لِذلِكَ ١ $\frac{٩}{١٠٠}$ = ١,٠٩ وَيُسَمّى عَدَدًا عَشْرِيًّا

وَيُقْرَأُ «واحِدٌ صَحيحٌ وَتِسْعَةُ أجْزاءٍ مِنْ مِئَةٍ».

يُمْكِنُكَ اسْتِخْدامُ لَوْحَةِ الْقيمَةِ الْمكانِيَّةِ في كِتابَةِ رَمْزِهِ كالتّالي:

| أجْزاءٌ مِنْ مِئَةٍ | أجْزاءٌ مِنْ عَشَرَةٍ | آحادٌ |
|---|---|---|
| ٩ | ٠ | ١ |

## تَمَرَّنْ

**١** أُكْتُبْ في الصّورَةِ الْعَشْرِيَّةِ.

أ ١ $\frac{٢١}{١٠٠}$ ١,٢١

ب ٧ $\frac{٤٣}{١٠٠}$ ٧,٤٣

جـ ١٤ $\frac{٢}{١٠٠}$ ١٤,٠٢

د اِثْنانِ وَثَمانونَ جُزْءًا مِنْ مِئَةٍ ٠,٨٢

هـ أرْبَعَةُ أجْزاءٍ مِنْ مِئَةٍ ٠,٠٤

و خَمْسَةٌ صَحيحٌ وَسَبْعَةُ أجْزاءٍ مِنْ مِئَةٍ ٥,٠٧

**٢** أُكْتُبِ الاِسْمَ اللَّفْظِيَّ.

أ ٠,٧٥ خمسة وسبعون جزءاً من مئة

ب ٠,٠٨ ثمانية أجزاء من مئة

جـ ٣٩,١٦ تسعة وثلاثون صحيح وستة عشر جزء من مئة

**٣** طولُ نَوالَ ١ مترٍ وَ ٤٥ سم. أُكْتُبِ الْعَدَدَ الْكَسْرِيَّ والْعَدَدَ الْعَشْرِيَّ الدّالَّ عَلى طولِ نَوالَ بِالْأمتارِ.

١ $\frac{٤٥}{١٠٠}$ ، ١,٤٥ متر

**٤** تَقولُ شَيْماءُ ٣ $\frac{٧}{١٠٠}$ = ٣,٧ فَهَلْ تُوافِقُها الرَّأْيَ؟ وَضِّحْ إجابَتَكَ. لا ٣ $\frac{٧}{١٠٠}$ = ٣,٠٧

**٥** اِخْتَرْ إحْدى النَّتائِجِ واكْتُبْها في صورَةٍ أُخْرى. (أُنْظُرْ إلى الصَّفْحَةِ ٨٨)

تم التحميل من موقع مدرستي school-kw.com
www.school-kw.com

الدَّرْسُ ١١-٣

# اِسْتِكْشافُ عَلاقاتِ الْقِيَمِ الْمَكانِيَّةِ في الْأَعْدادِ الْعَشْرِيَّةِ

## Exploring Decimal Place Value Relationships

**تَعَلَّمْ**

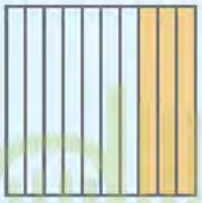

قَطَعَتْ إِحْدى الْعَدّاءاتِ سِباقَ الـ ٢٠٠ مترٍ في ٢٢,٣ ثانِيَةً. غالِبًا ما تُذْكَرُ مُدَّةُ السِّباقاتِ بِأَجْزاءٍ مِنَ الْمِئَةِ. إِنَّ الْعَدَدَ ٠,٣ يَعْني ثَلاثَةَ أَجْزاءٍ مِنْ عَشَرَةٍ. كَيْفَ نُعيدُ كِتابَةَ ٠,٣ عَلى شَكْلِ أَجْزاءٍ مِنْ مِئَةٍ؟

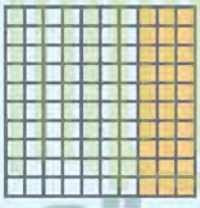

أ مَثَّلَ أَحْمَدُ ٠,٣ عَلى شَبَكَةِ الْأَجْزاءِ مِنْ عَشَرَةٍ.

كَمْ عَدَدُ الْأَعْمِدَةِ الْمُظَلَّلَةِ؟

ب ظَلَّلَ أَحْمَدُ عَلى شَبَكَةِ الْأَجْزاءِ مِنْ مِئَةِ الْأَعْمِدَةَ نَفْسَها الْمُمَثَّلَةَ سابِقًا.

قُمْ بِعَدِّ الْمُرَبَّعاتِ الَّتي ظَلَّلَها.

نُلاحِظُ أَنَّ ٠,٣ ، ٠,٣٠ كَسْرانِ عَشْرِيّانِ مُتَكافِئانِ.

فَيَكونُ ٠,٣ = ٠,٣٠

موقع مدرستي
school-kw.com
www.school-kw.com

**أُرْبُطْ**

١ ظَلِّلْ ما يُمَثِّلُ الْكَسْرَ الْعَشْرِيَّ.

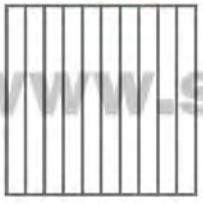

٠,٧

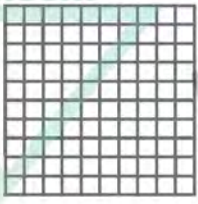

٠,٧

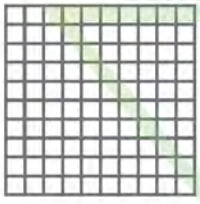

٠,٠٧

هَلْ ٠,٧ ، ٠,٠٧ كَسْرانِ عَشْرِيّانِ مُتَكافِئانِ؟

فَسِّرْ إِجابَتَكَ. لا لِأَنَّ ٠,٧ = ٠,٧٠ وأن ٠,٧٠ > ٠,٠٧ اذاً ٠,٧ > ٠,٠٧

٢ أُكْتُبْ في صورَةِ أَجْزاءٍ مِنْ عَشَرَةٍ.

أ

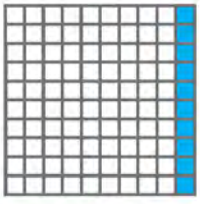

٠,١٠ = ١ ر

ب

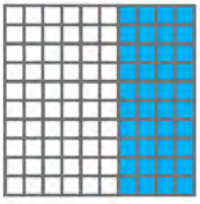

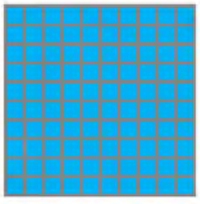

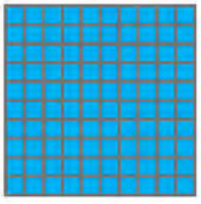

٢,٤٠ = ٤ ر

**تَعْبيرٌ شَفَهِيٌّ** هَلْ يُمْكِنُ كِتابَةُ $\frac{٨}{١٠}$ في صورَةِ ٠,٨٠؟ فَسِّرْ إجابَتَكَ. نعم لان $\frac{٨}{١٠}$ هي ٨ اجزاء من عشرة اي أن ٠,٨ و ٠,٨ = ٠,٨٠ اذا"

**تَمَرَّنْ** ١ أُنْظُرْ إلى الشَّبَكَتَيْنِ وَأجِبْ عَنِ الْأَسْئِلَةِ التّالِيَةِ:

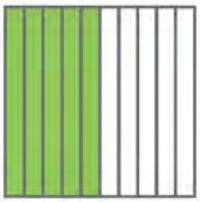

$\frac{٨}{١٠}$ تكتب ٠,٨

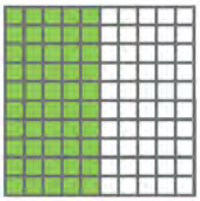

أ ما الْكَسْرُ الْعَشْرِيُّ الَّذي تُبَيِّنُهُ شَبَكَةُ الْأَجْزاءِ مِنْ عَشَرَةٍ؟ ٠,٥

ب ما الْكَسْرُ الْعَشْرِيُّ الَّذي تُبَيِّنُهُ شَبَكَةُ الْأَجْزاءِ مِنْ مِئَةٍ؟ ٠,٥٠

جـ هَلِ الْكَسْرانِ الْعَشْرِيّانِ مُتَكافِئانِ؟ نعم

٢ أُكْتُبْ كَسْرَيْنِ عَشْرِيَّيْنِ مُتَكافِئَيْنِ يُعَبِّرانِ عَنِ الْجُزْءِ الْمُظَلَّلِ عَلى الشَّبَكَةِ.

أ 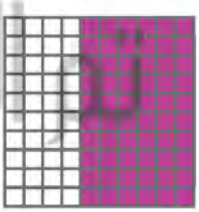

٠,٦ ، ٠,٦٠

ب 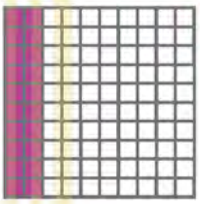

٠,٢ ، ٠,٢٠

٣ أُكْتُبْ في صورَةِ أجْزاءٍ مِنْ مِئَةٍ.

أ ٠,٤ ٠,٤٠ | ب ٣,٥ ٣,٥٠ | جـ سِتَّةُ أجْزاءٍ مِنْ عَشَرَةٍ ٠,٦٠

٤ أُكْتُبْ في صورَةِ أجْزاءٍ مِنْ عَشَرَةٍ.

أ ٤,٩٠ ٤,٩ | ب ٠,٧٠ ٠,٧ | جـ عَشَرَةُ أجْزاءٍ مِنْ مِئَةٍ ٠,١

٥ أُكْتُبِ الْقيمَةَ الْمَكانِيَّةَ لِلرَّقْمِ الَّذي تَحْتَهُ خَطٌّ.

| ٠,٣٨ | ٠,٤٢ | ٣,٩٥ | ١٦,٢ |
|---|---|---|---|
| ٠,٠٨ | ٠,٤٠ | ٠,٠٥ | ٦,٠ |

٦ **تَقْييمٌ ذاتِيٌّ** صِلِ الْكُسورَ الْعَشْرِيَّةَ الْمُتَكافِئَةَ.

| | | |
|---|---|---|
| ٠,٩ | ٠,٨٠ | ٠,١ |
| ٠,٠٩ | ٠,١٠ | ٠,٩٠ | ٠,٠٨ | ٠,٨ |

التحميل من موقع مدرستي www.school-kw.com

الدَّرْسُ ١١-٤

# مُقارَنَةُ الْكُسورِ في الصّورَةِ الْعَشْرِيَّةِ وَتَرْتيبُها

# Comparing and Ordering Fractions in Decimal Forms

## تَعَلَّمْ

نَظَّمَتْ إحْدى الْمَدارِسِ مُسابَقَةً لِلْوَثْبِ الْعالي، وَسَجَّلَتِ النَّتائِجَ لِلْمُتَبارينَ كَما هُوَ مُوَضَّحٌ في الْجَدْوَلِ الْمُقابِلِ. رَتِّبِ النَّتائِجَ تَنازُلِيًّا،

| اِسْمُ اللّاعِبِ | مَشاري | سَلْمانُ | عُمَرُ |
|---|---|---|---|
| النَّتيجَةُ | ١,٢٧ م | ١,٣ م | ١,٢٩ م |

أيٌّ مِنَ اللّاعِبينَ حَصَلَ عَلى الْمَرْكَزِ الْأَوَّلِ؟

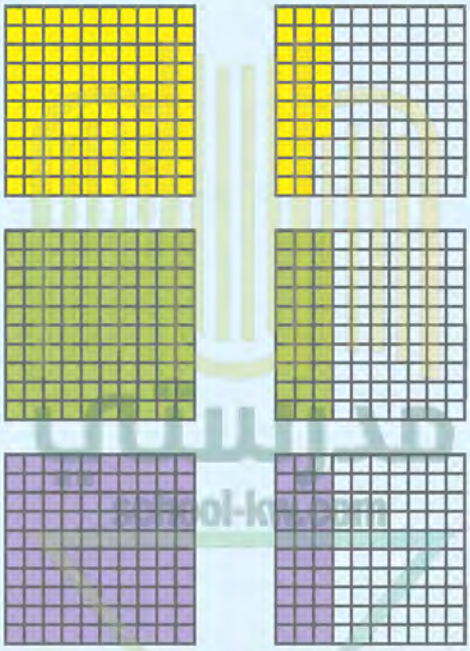

يُمْكِنُكَ اسْتِخْدامُ الشَّبَكاتِ لِلْمُقارَنَةِ بَيْنَ الْأَعْدادِ.

لاحِظْ أنَّ: ١,٣ < ١,٢٩

١,٢٩ > ١,٢٧

فَيَكونُ الْعَدَدُ الْأَكْبَرُ هُوَ ١,٣

الْعَدَدُ الْأَصْغَرُ هُوَ ١,٢٧

إذًا النَّتائِجُ مُرَتَّبَةٌ تَنازُلِيًّا: ١,٣ ، ١,٢٩ ، ١,٢٧

فَيَكونُ الْحاصِلُ عَلى الْمَرْكَزِ الْأَوَّلِ هُوَ سَلْمانَ.

وَيُمْكِنُكَ الْمُقارَنَةُ بِاتِّباعِ الْخُطُواتِ التّالِيَةِ:

| | أَجْزاءٌ مِنْ مِئَةٍ | أَجْزاءٌ مِنْ عَشَرَةٍ | آحادٌ |
|---|---|---|---|
| نَتيجَةُ سَلْمانَ | | ٣ | ١ |
| نَتيجَةُ عُمَرَ | ٩ | ٢ | ١ |

١ = ١

٠,٣ > ٠,٢

فَيَكونُ ١,٣ > ١,٢٩

| | أَجْزاءٌ مِنْ مِئَةٍ | أَجْزاءٌ مِنْ عَشَرَةٍ | آحادٌ |
|---|---|---|---|
| نَتيجَةُ مَشاري | ٧ | ٢ | ١ |
| نَتيجَةُ عُمَرَ | ٩ | ٢ | ١ |

١ = ١

٠,٢ = ٠,٢

٠,٠٧ < ٠,٠٩

فَيَكونُ ١,٢٧ < ١,٢٩

وَبِذلِكَ يُمْكِنُنا تَرْتيبُ النَّتائِجِ تَنازُلِيًّا كالتّالي: ١,٣ ، ١,٢٩ ، ١,٢٧

تم التحميل من
موقع مدرستي
www.schoolkw.com

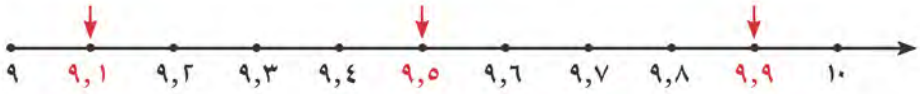

**أُرْبُطْ** رَتِّبِ الْأَعْدادَ الْعَشْرِيَّةَ التّالِيَةَ تَصاعُدِيًّا: ٩,٥ ، ٩,٩ ، ٩,١

يُمْكِنُكَ اسْتِخْدامُ خَطِّ الْأَعْدادِ لِلْمُقارَنَةِ والتَّرْتيبِ.

لاحِظْ أنَّ: ٩,١ < ٩,٥ < ٩,٩ ، فَيَكونُ التَّرْتيبُ التَّصاعُدِيُّ هُوَ: ٩,١ ، ٩,٥ ، ٩,٩

**تَعْبيرٌ شَفَهِيٌّ** أيُّهُما أكْبَرُ ٠,٧ أمْ ٠,٣٢؟ فَسِّرْ إجابَتَكَ. ٠,٧ > ٠,٣

اذاً ٠,٧ > ٠,٣٢

**تَمَرَّنْ** ١ ضَعْ رَمْزَ الْعَلاقَةِ الْمُناسِبَ (> أوْ < أوْ =).

| | | | |
|---|---|---|---|
| أ ٠,٨ > ٠,٩ | ب ٠,٢٧ < ٠,٢٨ | جـ ٠,٥ < ٠,١٩ | |
| د ٨,٣ = ٨,٣٠ | هـ ٥٣ < ٥,٧ | و ٢,٥٩ < ٢٥,٩ | |

٢ رَتِّبْ تَصاعُدِيًّا.

٠,٦ ، ٠,١ ، ٠,٩ ، ٠,٤

٠,١ / ٠,٤ / ٠,٦ / ٠,٩

٣ رَتِّبْ تَنازُلِيًّا.

٣,٨ ، ٥,٣ ، ١,٩ ، ٣,٨٢

٥,٣ / ٣,٨٢ / ٣,٨ / ١,٩

٤ يَقولُ عيسى «بِما أنَّ ٥ < ٥٠ لِذلِكَ ٠,٥ < ٠,٥٠». هَلْ تُوافِقُهُ الرَّأْيَ؟ وَضِّحْ ذلِكَ.

لا لأن الكسرين ٠,٥ و ٠,٥٠ متكافئان اذاً ٠,٥ = ٠,٥٠

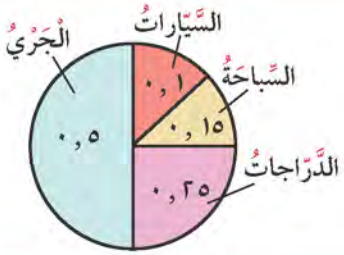

٥ يُوَضِّحُ التَّمثيلُ الْبيانِيُّ بِالدّائِرَةِ أسْعارَ مُلْصَقاتٍ لِبَعْضِ السِّباقاتِ بِالدّولارِ الْأميركيِّ. رَتِّبْ أسْعارَ الْمُلْصَقاتِ تَرْتيبًا تَصاعُدِيًّا.

٠,١ ، ٠,١٥ ، ٠,٢٥ ، ٠,٥

٦ **تَقْييمٌ ذاتِيٌّ** رَتِّبِ الْأَعْدادَ الْعَشْرِيَّةَ التّالِيَةَ تَنازُلِيًّا:

١,٧٩ | ٣ | ٢,٠٦ | ١,٧٤

٣ / ٢,٠٦ / ١,٧٩ / ١,٧٤

موقع مدرستي
www.school-kw.com

الدَّرْسُ ١١-٥

# تَقْريبُ الْأَعْدادِ الْعَشْرِيَّةِ

## Rounding Decimal Numbers

### تَعَلَّمْ

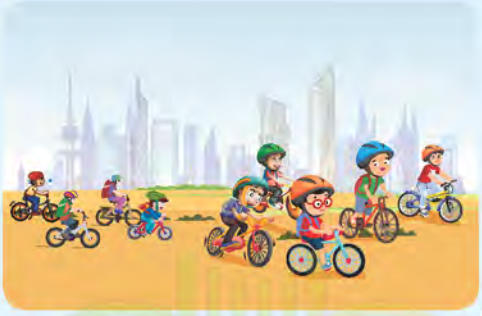

ثَمَّةَ مَجْموعَتانِ مِنَ الْمُتَعَلِّمينَ، ذَهَبَتْ كُلُّ مَجْموعَةٍ في رِحْلَةٍ بِالدَّرّاجَةِ الْهَوائِيَّةِ. قَطَعَتِ الْمَجْموعَةُ الْأُولى ٨,٧٤ كم وَقَطَعَتِ الْمَجْموعَةُ الثّانِيَةُ ٩,٢١ كم.

كَمْ كيلومترًا تَقْريبًا قَطَعَتْهُ كُلُّ مَجْموعَةٍ؟

لِتَعْرِفَ الْإِجابَةَ عَلَيْكَ تَقْريبُ كُلٍّ مِنَ الْمَسافَتَيْنِ إِلى أَقْرَبِ عَدَدٍ كُلِّيٍّ؟

لِتَقْريبِ الْعَدَدَيْنِ ٨,٧٤ ، ٩,٢١ إِلى أَقْرَبِ عَدَدٍ كُلِّيٍّ:

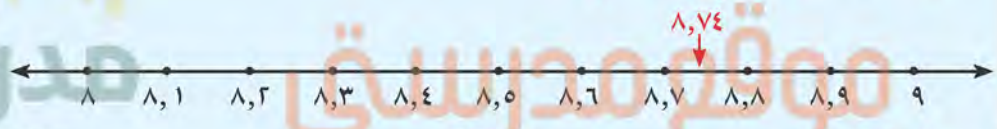

يُمْكِنُكَ اسْتِخْدامُ خَطِّ الْأَعْدادِ لِتَقْريبِ الْعَدَدِ ٨,٧٤ إِلى أَقْرَبِ عَدَدٍ كُلِّيٍّ.

لاحِظْ أَنَّ الْعَدَدَ ٨,٧٤ يَقَعُ بَيْنَ الْعَدَدَيْنِ الْكُلِّيَّيْنِ ٨ ، ٩

وَهُوَ أَقْرَبُ إِلى الْعَدَدِ ٩ فَيَكونُ ٨,٧٤ ≈ ٩

إِذًا الْمَجْموعَةُ الْأُولى قَطَعَتْ ٩ كم تَقْريبًا

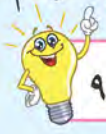

يُمْكِنُكَ اسْتِخْدامُ خُطُواتِ التَّقْريبِ لِتَقْريبِ الْعَدَدِ ٩,٢١ إِلى أَقْرَبِ عَدَدٍ كُلِّيٍّ.

- حَدِّدِ الرَّقْمَ في الْمَنْزِلَةِ الْمُرادِ التَّقْريبُ إِلَيْها ٩,٢١
- اُنْظُرِ الرَّقْمَ إِلى يَمينِهِ مُباشَرَةً ٩,٢١
- قارِنْ هذا الرَّقْمَ بِـ ٥ ٢ < ٥

يَبْقى الرَّقْمُ الْمُحَدَّدُ في مَنْزِلَةِ التَّقْريبِ كَما هُوَ، واسْتَبْدِلِ الْأَرْقامَ الَّتي إِلى يَمينِهِ بِالْأَصْفارِ.

فَيَكونُ ٩,٢١ ≈ ٩

إِذًا الْمَجْموعَةُ الثّانِيَةُ قَطَعَتْ ٩ كم تَقْريبًا.

٩,٠٠ = ٩

**تَذَكَّرْ** خُطُواتِ التَّقْريبِ

١ حَدِّدِ الرَّقْمَ في الْمَنْزِلَةِ الْمُرادِ التَّقْريبُ إِلَيْها.

٢ اُنْظُرِ الرَّقْمَ إِلى يَمينِهِ مُباشَرَةً.

٣ إِذا كانَ أَصْغَرَ مِنْ ٥، يَبْقى الرَّقْمُ الْمُحَدَّدُ كَما هُوَ، أَمّا إِذا كانَ ٥ أَوْ أَكْبَرَ، فَأَضِفْ ١ إِلى الرَّقْمِ الْمُحَدَّدِ.

٤ اِسْتَبْدِلْ صِفْرًا مَكانَ كُلِّ رَقْمٍ إِلى يَمينِ الرَّقْمِ الْمُحَدَّدِ.

تم التحميل من موقع مدرستي school-kw.com www.school-kw.com

**تَعْبيرٌ شَفَهِيٌّ** عِنْدَ تَقْريبِكَ الْمَسافَةَ الَّتي قَطَعَتْها الْمَجْموعَةُ الْأولى والْمَسافَةَ الَّتي قَطَعَتْها الْمَجْموعَةُ الثّانِيَةُ إلى أقْرَبِ عَدَدٍ كُلِّيٍّ، ماذا لاحَظْتَ؟

المسافتان قريبتا الى العدد نفسه ٨,٧٤ = ٩ و ٩,٢١ = ٩

**تَمَرَّنْ**

**١** قَرِّبْ إلى أقْرَبِ عَدَدٍ كُلِّيٍّ مُسْتَخْدِمًا خَطَّ الْأعْدادِ أوْ خُطُواتِ التَّقْريبِ.

أ ١,٦ ≈ ٢ | ب ٠,٩٢ ≈ ١ | جـ ٣,٢٧ ≈ ٣

د ٩,٥ ≈ ١٠ | هـ ١٥,٨٨ ≈ ١٦ | و ٢٠,١ ≈ ٢٠

ز ثَلاثَةٌ صَحيحٌ وَخَمْسَةٌ وَسَبْعونَ جُزْءًا مِنْ مِئَةٍ ≈ ٤

ح واحِدٌ وَسِتّونَ صَحيحٌ وَأرْبَعَةُ أجْزاءٍ مِنْ عَشَرَةٍ ≈ ٦١

**٢** في مُسابَقَةِ رَمْيِ الْقُرْصِ، رَمى أحَدُ اللّاعِبينَ الْقُرْصَ مَسافَةً قَدْرُها ٦٨,١٩ مِترًا. قَرِّبْ هذا الْعَدَدَ إلى أقْرَبِ عَدَدٍ كُلِّيٍّ. ٦٨,١٩ = ٦٨

**٣**

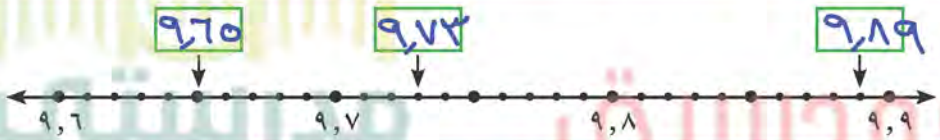

أكْمِلْ:

**٤** قالَ كَريمٌ: «إنَّ تَقْريبَ الْعَدَدِ ١٧,٠٥ إلى أقْرَبِ عَدَدٍ كُلِّيٍّ يُعْطي الْإجابَةَ نَفْسَها عِنْدَما نُقَرِّبُ الْعَدَدَ ١٧,٥٠ إلى أقْرَبِ عَدَدٍ كُلِّيٍّ». هَلْ هُوَ عَلى صَوابٍ؟ فَسِّرْ إجابَتَكَ. لا لأن ١٧,٠٥ = ١٧

اما ١٧,٥٠ = ١٨

**٥** أُكْتُبْ أكْبَرَ عَدَدٍ عَشْرِيٍّ يَحْتَوي على مَنْزِلَةٍ عَشْرِيَّةٍ واحِدَةٍ عِنْدَ تَقْريبِهِ إلى أقْرَبِ عَدَدٍ كُلِّيٍّ يُساوي تَقْريبًا ١٢. وَضِّحْ ذلِكَ. ١٢,٤

**٦** اِخْتَرِ الْإجابَةَ الصَّحيحَةَ بِوَضْعِ ✓.

الْعَدَدُ الْأقْرَبُ إلى ٣٠ هُوَ

| ٣٠,٧ | ٣٠,٥٥ | ٢٩,٥ | ٢٩,١٨ |
|---|---|---|---|
| ○ | ○ | ● | ○ |

**٧** اِخْتَرْ إحْدى النَّتائِجِ الْمُسَجَّلَةِ وَقَرِّبْها إلى أقْرَبِ عَدَدٍ كُلِّيٍّ. (اُنْظُرْ إلى الصَّفْحَةِ ٨٨)

موقع مدرستي www.school-kw.com

الدَّرْسُ ١١-٦

# جَمْعُ الْأَعْدادِ الْعَشْرِيَّة

## Adding Decimal Numbers

تَعَلَّمْ

**١** يُمارِسُ فَهْدٌ رِياضَةَ الْجَرْيِ، حَيْثُ جَرى يَوْمَ الْجُمْعَةِ لِمُدَّةِ ٠,٥ ساعَةٍ وَيَوْمَ الْأَحَدِ ٠,٤ ساعَةٍ. ما الزَّمَنُ الَّذي قَضاهُ فَهْدٌ في الْجَرْيِ خِلالَ الْيَوْمَيْنِ مَعًا؟ ٠,٥ + ٠,٤ = ☐

يُمْكِنُكَ اسْتِخْدامُ شَبَكَةِ الْأَعْشارِ.

| الْخُطْوَةُ ١: قُمْ بِتَلْوينِ ما يُمَثِّلُ ٠,٥ | الْخُطْوَةُ ٢: اِسْتَخْدِمْ لَوْنًا آخَرَ لِتَلْوينِ ما يُمَثِّلُ ٠,٤ | الْخُطْوَةُ ٣: لِإيجادِ النّاتِجِ، قُمْ بِكِتابَةِ الْكَسْرِ الْعَشْرِيِّ لِلْأَجْزاءِ الْمُلَوَّنَةِ. |
|---|---|---|
| 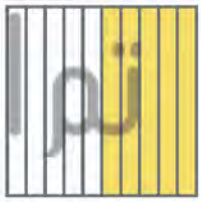 ٠,٥ | 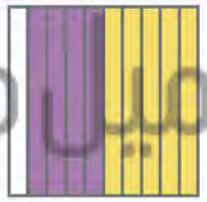 ٠,٥ + ٠,٤ | 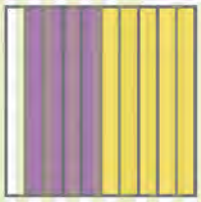 ٠,٩ |

إذًا ٠,٥ + ٠,٤ = ٠,٩ فَيَكونُ الزَّمَنُ الَّذي قَضاهُ فَهْدٌ في الْجَرْيِ خِلالَ الْيَوْمَيْنِ ٠,٩ ساعَةٍ.

يُمْكِنُكَ الْجَمْعُ بِاتِّباعِ الْخُطُواتِ التّالِيَةِ:

| الْخُطْوَةُ ١: ضَعِ الْكَسْرَيْنِ الْعَشْرِيَّيْنِ تَحْتَ بَعْضِهِما كَما كُنْتَ تَجْمَعُ الْأَعْدادَ الْكُلِّيَّةَ مَعَ التَّأْكيدِ عَلى وَضْعِ الْفَواصِلِ الْعَشْرِيَّةِ تَحْتَ بَعْضِها. | الْخُطْوَةُ ٢: قُمْ بِعَمَلِيَّةِ الْجَمْعِ لِلْأَجْزاءِ مِنْ عَشَرَةٍ، وَضَعِ الْفاصِلَةَ الْعَشْرِيَّةَ، ثُمَّ اجْمَعِ الْأَعْدادَ الْكُلِّيَّةَ. |
|---|---|
| ٠,٥<br>+ ٠,٤<br>٠ | ٠,٥<br>+ ٠,٤<br>٠,٩ |

**٢** كَيْفَ يُمْكِنُ إيجادُ ناتِجِ: ٠,٥٧ + ٠,٣٤؟

يُمْكِنُكَ اسْتِخْدامُ شَبَكَةِ الْأَجْزاءِ مِنْ مِئَةٍ.

| الْخُطْوَةُ ١: قُمْ بِتَلْوينِ ما يُمَثِّلُ ٠,٥٧ | الْخُطْوَةُ ٢: اِسْتَخْدِمْ لَوْنًا آخَرَ لِتَلْوينِ ما يُمَثِّلُ ٠,٣٤ | الْخُطْوَةُ ٣: لِإيجادِ النّاتِجِ، قُمْ بِكِتابَةِ الْكَسْرِ الْعَشْرِيِّ الدّالِّ عَلى الْأَجْزاءِ الْمُلَوَّنَةِ. |
|---|---|---|
| 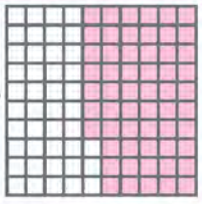 ٠,٥٧ | 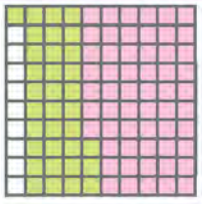 ٠,٥٧ + ٠,٣٤ | 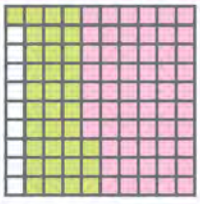 ٠,٩١ |

إذًا ٠,٥٧ + ٠,٣٤ = ٠,٩١

تم التحميل من موقع مدرستي school-kw.com www.school-kw.com

يُمْكِنُكَ الْجَمْعُ بِاتِّباعِ الْخُطُواتِ التّالِيَةِ:

| الْخُطْوَةُ ١ : اُكْتُبِ الْكَسْرَيْنِ تَحْتَ بَعْضِهِما كَما كُنْتَ تَجْمَعُ الْأَعْدادَ الْكُلِّيَّةَ مَعَ التَّأْكيدِ عَلى وَضْعِ الْفَواصِلِ الْعَشْرِيَّةِ تَحْتَ بَعْضِها. | الْخُطْوَةُ ٢ : اِجْمَعِ الْأَجْزاءَ مِنْ مِئَةٍ، أَعِدِ التَّسْمِيَةَ عِنْدَ الْحاجَةِ. | الْخُطْوَةُ ٣ : اِجْمَعِ الْأَجْزاءَ مِنْ عَشَرَةٍ وَضَعِ الْفَواصِلَ، ثُمَّ اجْمَعِ الْأَعْدادَ الْكُلِّيَّةَ. |
|---|---|---|
| ٠,٥٧<br>+ ٠,٣٤ | ١<br>٠,٥٧<br>+ ٠,٣٤<br>١ | ١<br>٠,٥٧<br>+ ٠,٣٤<br>٠,٩١ |

## أُرْبُطْ

أَوْجِدِ النّاتِجَ:

أ ٠,٧ + ٠,١٣

تَذَكَّرْ ٠,٧ = ٠,٧٠

فَيَكونُ ٠,٧٠ + ٠,١٣ = ٠,٨٣

ب ٦ + ١,٤

تَذَكَّرْ ٦ = ٦,٠

فَيَكونُ ٦,٠ + ١,٤ = ٧,٤

## تَمَرَّنْ ١

أَوْجِدِ النّاتِجَ:

أ
٠,٢
+ ٠,٣
٠,٥

ب
١
٠,٦٢
+ ٠,١٩
٠,٨١

جـ
١
٠,٥
+ ٠,٨٣
١,٣٣

د
١
٦,٠٧
+ ٩,٠٩
١٥,١٦

هـ
١ ١
٨,٨٤
+ ٢,١٩
١١,٠٣

و
٣,٧٢
+ ٥
٨,٧٢

ز
١
٣,٤١
١,٣٥
+ ٠,٩
٥,٦٦

ح ٠,٣ + ٠,٦ = ٠,٩

ط ٠,٢٥ + ٠,٤٣ = ٠,٦٨

ي ٠,٧ + ٠,٨٢ = ١,٥٢

ك ٩ + ١,٧٢ + ٢,٤ = ١٣,١٢

٢ اِشْتَرَتْ هُدى باقَةً واحِدَةً مِنْ كُلِّ نَوْعٍ مِنَ الْأَزْهارِ. فَما هُوَ الْمَبْلَغُ الَّذي دَفَعَتْهُ؟

٢٣٠٠ + ٣٧٠٠ + ٤٢٠٠ = ١٠٢٠٠ دنانير

أَزْهارٌ لِلْبَيْعِ بِالْباقَةِ
السَّوْسَنُ ٢,٣٠٠ دينارٍ
الْوَرْدُ ٣,٧٠٠ دَنانيرَ
النَّرْجِسُ ٤,٢٠٠ دَنانيرَ

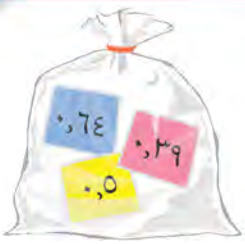

٣ سَحَبَتْ فايِزَةُ بِطاقَتَيْنِ وَجَمَعَتِ الْعَدَدَيْنِ الْمَكْتوبَيْنِ. أَجِبْ بِكَلِمَةِ (مُسْتَحيلٌ – عَلى الْأَرْجَحِ – مُؤَكَّدٌ)

أ حَصَلَتْ فايِزَةُ عَلى مَجْموعٍ يُساوي ٢ مستحيل

ب حَصَلَتْ فايِزَةُ عَلى مَجْموعٍ أَكْبَرَ مِنْ ١ على الارجح

الدَّرْسُ ١١-٧

# طَرْحُ الْأَعْدادِ الْعَشْرِيَّةِ

## Subtracting Decimal Numbers

تَعَلَّمْ

**١** كَيْفَ يُمْكِنُ إيجادُ ناتِجِ ٠,٧ − ٠,٤؟

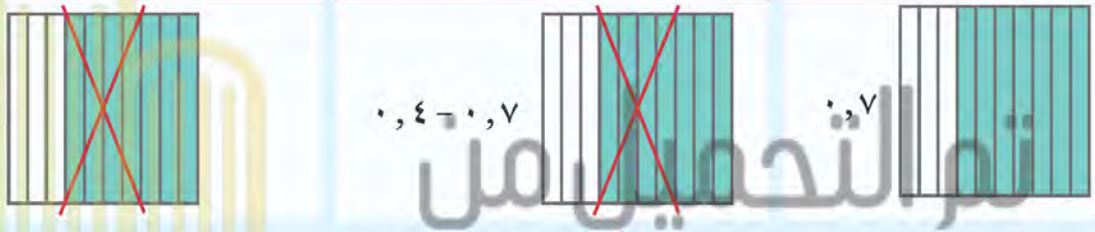

يُمْكِنُكَ اسْتِخْدامُ شَبَكَةِ الْأَعْشارِ.

**الْخُطْوَةُ ١:** قُمْ بِتَلْوينِ ما يُمَثِّلُ ٠,٧

**الْخُطْوَةُ ٢:** قُمْ بِشَطْبِ ما يُمَثِّلُ ٠,٤ مِنَ الْجُزْءِ الْمُلَوَّنِ.

**الْخُطْوَةُ ٣:** قُمْ بِكِتابَةِ الْكَسْرِ الْعَشْرِيِّ الدّالِّ عَلى الْجُزْءِ الْمُلَوَّنِ الْباقي.

إذًا ٠,٧ − ٠,٤ = ٠,٣

يُمْكِنُكَ الطَّرْحُ بِاتِّباعِ الْخُطُواتِ التّالِيَةِ:

**الْخُطْوَةُ ١:** ضَعِ الْكَسْرَيْنِ الْعَشْرِيَّيْنِ تَحْتَ بَعْضِهِما كَما كُنْتَ تَطْرَحُ الْأَعْدادَ الْكُلِّيَّةَ مَعَ التَّأْكيدِ عَلى وَضْعِ الْفَواصِلِ الْعَشْرِيَّةِ تَحْتَ بَعْضِها.

**الْخُطْوَةُ ٢:** قُمْ بِعَمَلِيَّةِ الطَّرْحِ لِلْأَجْزاءِ مِنْ عَشَرَةٍ وَضَعِ الْفاصِلَةَ الْعَشْرِيَّةَ، ثُمَّ اطْرَحِ الْأَعْدادَ الْكُلِّيَّةَ.

٠,٧
− ٠,٤

٠,٧
− ٠,٤
٠,٣

**٢** كَيْفَ يُمْكِنُ إيجادُ ناتِجِ: ٠,٤ − ٠,١٢؟

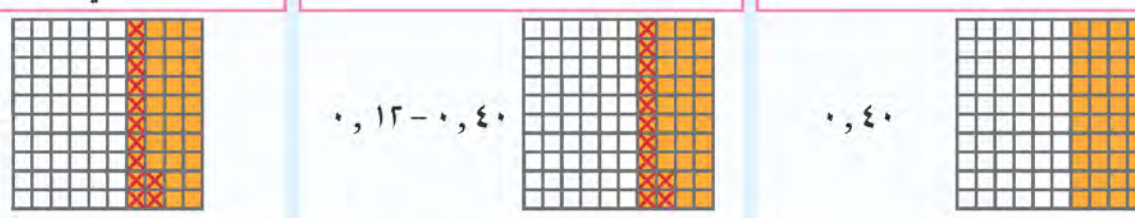

يُمْكِنُكَ اسْتِخْدامُ شَبَكَةِ الْأَجْزاءِ مِنْ مِئَةٍ.

تَعْلَمُ أَنَّ ٠,٤ = ٠,٤٠
فَيَكونُ ٠,٤ − ٠,١٢ = ٠,٤٠ − ٠,١٢

**الْخُطْوَةُ ١:** قُمْ بِتَلْوينِ ما يُمَثِّلُ ٠,٤٠

**الْخُطْوَةُ ٢:** قُمْ بِشَطْبِ ما يُمَثِّلُ ٠,١٢ مِنَ الْجُزْءِ الْمُلَوَّنِ.

**الْخُطْوَةُ ٣:** قُمْ بِكِتابَةِ الْكَسْرِ الْعَشْرِيِّ الدّالِّ عَلى الْجُزْءِ الْمُلَوَّنِ الْباقي.

إذًا ٠,٤ − ٠,١٢ = ٠,٢٨

تم التحميل من
www.school-kw.com

يُمْكِنُكَ الطَّرْحُ بِاتِّباعِ الْخُطُواتِ التّالِيَةِ:

**الْخُطْوَةُ ١ :** أُكْتُبِ الْكَسْرَيْنِ الْعَشْرِيَّيْنِ تَحْتَ بَعْضِهِما كَما كُنْتَ تَطْرَحُ الْأَعْدادَ الْكُلِّيَّةَ مَعَ التَّأْكِيدِ عَلى وَضْعِ الْفَواصِلِ الْعَشْرِيَّةِ تَحْتَ بَعْضِها .

**الْخُطْوَةُ ٢ :** اِطْرَحِ الْأَجْزاءَ مِنْ مِئَةٍ، أَعِدِ التَّسْمِيَةَ عِنْدَ الْحاجَةِ.

**الْخُطْوَةُ ٣ :** اِطْرَحِ الْأَجْزاءَ مِنْ عَشَرَةٍ وَضَعِ الْفاصِلَةَ الْعَشْرِيَّةَ، ثُمَّ اطْرَحِ الْأَعْدادَ الْكُلِّيَّةَ.

٠,٤٠
− ٠,١٢

**تَذَكَّرْ** ٠,٤ = ٠,٤٠

١٠
٠,~~٤~~~~٠~~
− ٠,١٢
٨

١٠ ٣
٠,~~٤~~ ٠
− ٠,١٢
٠,٢٨

**أُرْبُطْ** أَوْجِدِ النّاتِجَ: ٣ − ١,٦٤ = ؟ لِطَرْحِ ١,٦٤ مِنْ ٣، ضَعْ ٣ في صورَةِ ٣,٠٠

٣,٠٠
− ١,٦٤

٩
٢ ١٠ ١٠
~~٣~~,~~٠~~~~٠~~
− ١,٦٤
٦

٩
٢ ١٠ ١٠
~~٣~~,~~٠~~~~٠~~
− ١,٦٤
٣٦

٩
٢ ١٠ ١٠
~~٣~~,~~٠~~~~٠~~
− ١,٦٤
١,٣٦

إِذًا ٣ − ١,٦٤ = ١,٣٦

**تَمَرَّنْ** ١ أَوْجِدِ النّاتِجَ.

أ
٠,٦
− ٠,٤
٠,٢

ب
١٠ ٦
٠,٧٠
− ٠,٦٥
٠,٠٥

جـ
٩ ١٠ ١٠ ٧
٨,٠٠
− ٢,٥١
٥,٤٩

د
١١ ١ ١٥ ١
٢,٢٥
− ١,٣٧
٠,٨٨

هـ ٠,٥ − ٠,٢ = ٠,٣

و ٠,١٩ − ٠,٠٧ = ٠,١٢

٢ في إِحْدى الرِّياضاتِ الْأولمبيَّةِ لِلْوَثْبِ الطَّويلِ كانَ الرَّقْمُ الْقِياسِيُّ لِلرِّجالِ ٨,٩٥ أمتارٍ، بَيْنَما الرَّقْمُ الْقِياسِيُّ لِلسَّيِّداتِ هُوَ ٧,٥٢ أمتارٍ. ما الْفَرْقُ بَيْنَ طولَيِ الْقَفْزَتَيْنِ؟ ٨,٩٥ − ٧,٥٢ = ١,٤٣ متر

٣ اِحْكِ مَسْأَلَةً لَفْظِيَّةً تَسْتَخْدِمُ فيها ٤ − ١,٥ ، ثُمَّ حُلَّها.

٤ **تَقْييمٌ ذاتِيٌّ** أَوْجِدِ النّاتِجَ: ٩ − ٠,٢٣ = ٨,٧٧

تم التحميل من موقع مدرستي school-kw.com www.school-kw.com

الدَّرْسُ ١١-٨

# مُراجَعَةُ الْوَحْدَةِ الْحادِيَةَ عَشْرَةَ

أوَّلًا: ١ أُكْتُبْ في الصّورَةِ الْعَشْرِيَّةِ.

أ 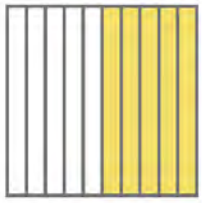

٠,٥

ب 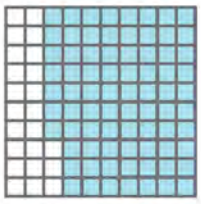

٠,٧٧

جـ 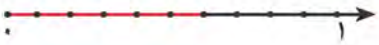


٠,٦

د 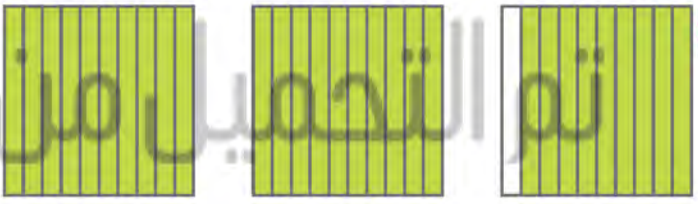

٢,٩

هـ 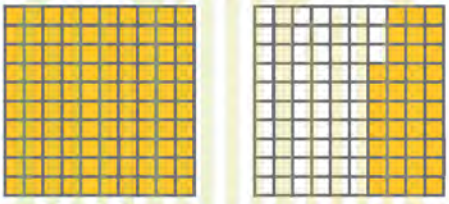

١,٣٧

٢ أُكْتُبْ في الصّورَةِ العَشْرِيَّةِ.

أ $\frac{٧}{١٠}$ ٠,٧ | ب ٥٠ $\frac{٣٥}{١٠٠}$ ٥٠,٣٥ | جـ تِسْعَةٌ صَحيحٌ وَسِتَّةُ أجْزاءٍ مِنْ مِئَة. ٩,٠٦

٣ ضَعْ رَمْزَ الْعَلاقَةِ الْمُناسِبَ (> أوْ < أوْ =).

أ ٠,١٧ < ٠,٩ | ب ٤,٧ = ٤,٧٠ | جـ ١٣ > ١,٣

٤ أ رَتِّبْ تَصاعُدِيًّا:

٠,٨ ، ٠,١٣ ، ٠,٨٢ ، ٠,٦

٠,١٣ / ٠,٦ / ٠,٨ / ٠,٨٢

ب رَتِّبْ تَنازُلِيًّا:

٢,٥٤ ، ٦ ، ١,٩٩ ، ٢,٧

٦ / ٢,٧ / ٢,٥٤ / ١,٩٩

٥ قَرِّبْ إلى أقْرَبِ عَدَدٍ كُلِّيٍّ:

أ ٧,٩٢ ≈ ٨ | ب ٢١,٠٨ ≈ ٢١ | جـ ٠,٥٣ ≈ ١

تم التحميل من موقع مدرستي school-kw.com www.school-kw.com

**٦** أوْجِدِ النّاتِجَ:

أ
$$\begin{array}{r} ٦,٩ \\ +\ ٠,٧ \\ \hline ٧,٦ \end{array}$$

ب
$$\begin{array}{r} ٦,٠ \\ -\ ٢,٨ \\ \hline ٣,٢ \end{array}$$

جـ ٠,٧٨ + ٠,٢٢ = ١

د ٧,٣ − ١,٢٤ = ٦,٠٦

**٧** صِلْ كُلَّ عَدَدَيْنِ عَشْرِيَّيْنِ ناتِجُ جَمْعِهِما يُساوي ١,٥ :

| | | | |
|---|---|---|---|
| ٠,٦ | ١,٢ | ١ | ٠,٨ |
| ٠,٥ | ٠,٣ | ٠,٧ | ١,٤ |

**٨** في أحَدِ سِباقاتِ الْعَدْوِ أنْهى يوسُفُ السِّباقَ في زَمَنٍ قَدْرُهُ ٥٩,٧٦ ثانِيَةً، أمّا ناصِرٌ فَأنْهى السِّباقَ في زَمَنٍ قَدْرُهُ ٤٧,٩ ثانِيَةً. أوْجِدِ الْفَرْقَ بَيْنَهُما.

٥٩,٧٦ − ٤٧,٩ = ١١,٨٦ ثانية

**٩** لَدى نَوّافٍ ١٠ رِيالاتٍ سُعودِيَّةٍ، اِشْتَرى عَصيرَ فاكِهَةٍ ثَمَنُهُ ٢,٥ رِيالٍ وَشَطيرَةً ثَمَنُها ٤,٢٥ رِيالاتٍ.

كَمِ الْباقي مَعْ نَوّافٍ؟ ١٠ − (٢,٥ + ٤,٢٥) = ١٠ − ٦,٧٥ = ٣,٢٥ ريالات

**١٠**

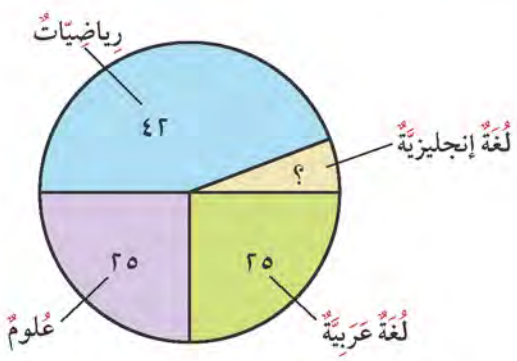

يُوَضِّحُ التَّمْثيلُ الْبيانِيُّ بِالدّائِرَةِ تَوْزيعَ ١٠٠ مُتَعَلِّمٍ عَلى الْأَنْشِطَةِ الْمَدْرَسِيَّةِ.

اِسْتَعِنْ بِالتَّمْثيلِ الْبيانِيِّ وَأجِبْ عَنِ الْأَسْئِلَةِ التّالِيَةِ:

أ أُكْتُبِ الْكَسْرَ الْعَشْرِيَّ الدّالَّ عَلى عَدَدِ الْمُشارِكينَ في نَشاطِ الرِّياضِيّاتِ. ٠,٤٢

ب أُكْتُبِ الْكَسْرَ الْعَشْرِيَّ الدّالَّ عَلى عَدَدِ الْمُشارِكينَ في نَشاطِ اللُّغَةِ الْإنجليزِيَّةِ. ٠,٠٨

جـ ما مَجْموعُ الْكَسْرَيْنِ الْعَشْرِيَّيْنِ؟ وَما الْفَرْقُ بَيْنَهُما؟

٠,٥٠ ، ٠,٣٤

ثانيًا: ١ ظَلِّلْ (✓) إذا كانَتِ الْعِبارَةُ صَحيحَةً، وَظَلِّلْ (×) إذا كانَتِ الْعِبارَةُ خَطأً.

أ ٨,٦ < ٨,٤٣ ✓

ب ٧,٩ = ٧ ٩/١٠٠ ✓

جـ ١ = ٠,٤ + ٠,٦ ×

---

٢ اِخْتَرِ الْإجابَةَ الصَّحيحَةَ بِوَضْعِ (✓).

أ رَمْزُ الْعَدَدِ «اِثْنانِ صَحيحٌ وَخَمْسَةُ أجْزاءٍ مِنْ عَشَرَةٍ» هُوَ

٥,٢ ○ ٢,٥ ✓ ٢,٠٥ ○ ٠,٢٥ ○

---

ب سَأَلَتْ لَيْلى ٢٠ مِنْ زَميلاتِها في الْفَصْلِ أيُّ عَصيرٍ يفَضِّلونَهُ بَيْنَ عَصيرِ الْبُرْتُقالِ والْمانجو والْأناناسِ.

وَأظْهَرَتْ لَيْلى الْمُعْطَياتِ الَّتي تَوَصَّلَتْ إلَيْها في الرَّسْمِ.

كَما وَضَعَتْ لَيْلى رَسْمًا دائِرِيًّا اعْتِمادًا عَلى الْمُعْطَياتِ ذاتِها.

أيٌّ مِمّا يَلي هُوَ الرَّسْمُ الدّائِرِيُّ الَّذي يُمَثِّلُ تِلْكَ الْمُعْطَياتِ؟

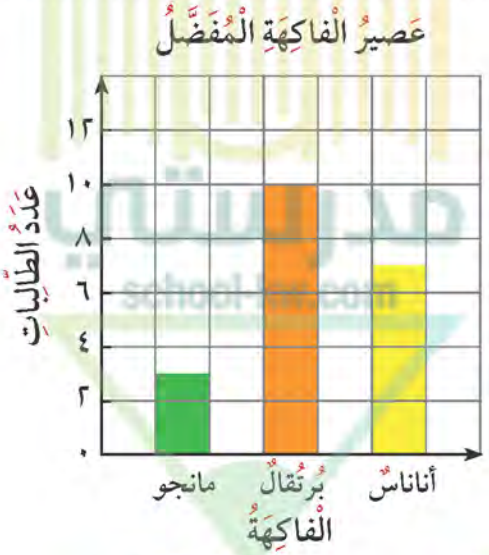


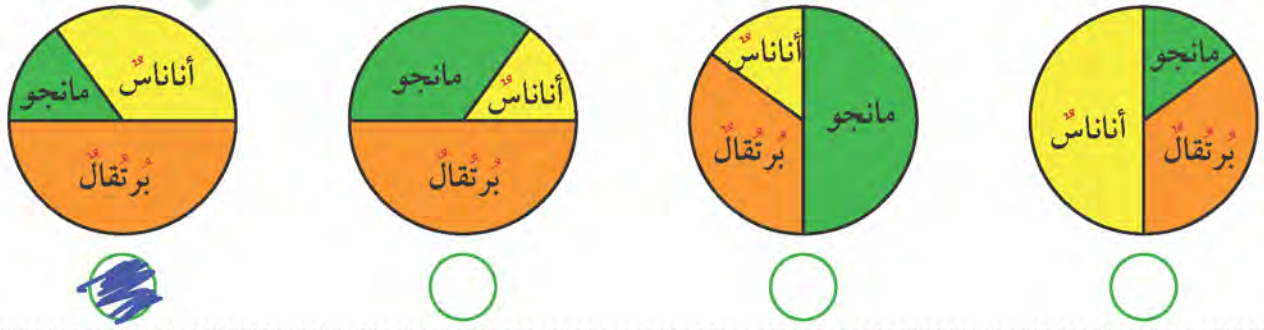


○ ○ ○ ✓

---

جـ ٦,٥٧ مُقَرَّبًا إلى أقْرَبِ عَدَدٍ كُلِّيٍّ هُوَ

٥ ○ ٦ ○ ٦,٦ ○ ٧ ✓

# الْوَحْدَةُ الثّانِيَةَ عَشْرَةَ

# الْقِياسُ

# Measurement

## مُشْتَرَياتي

## My Shopping List

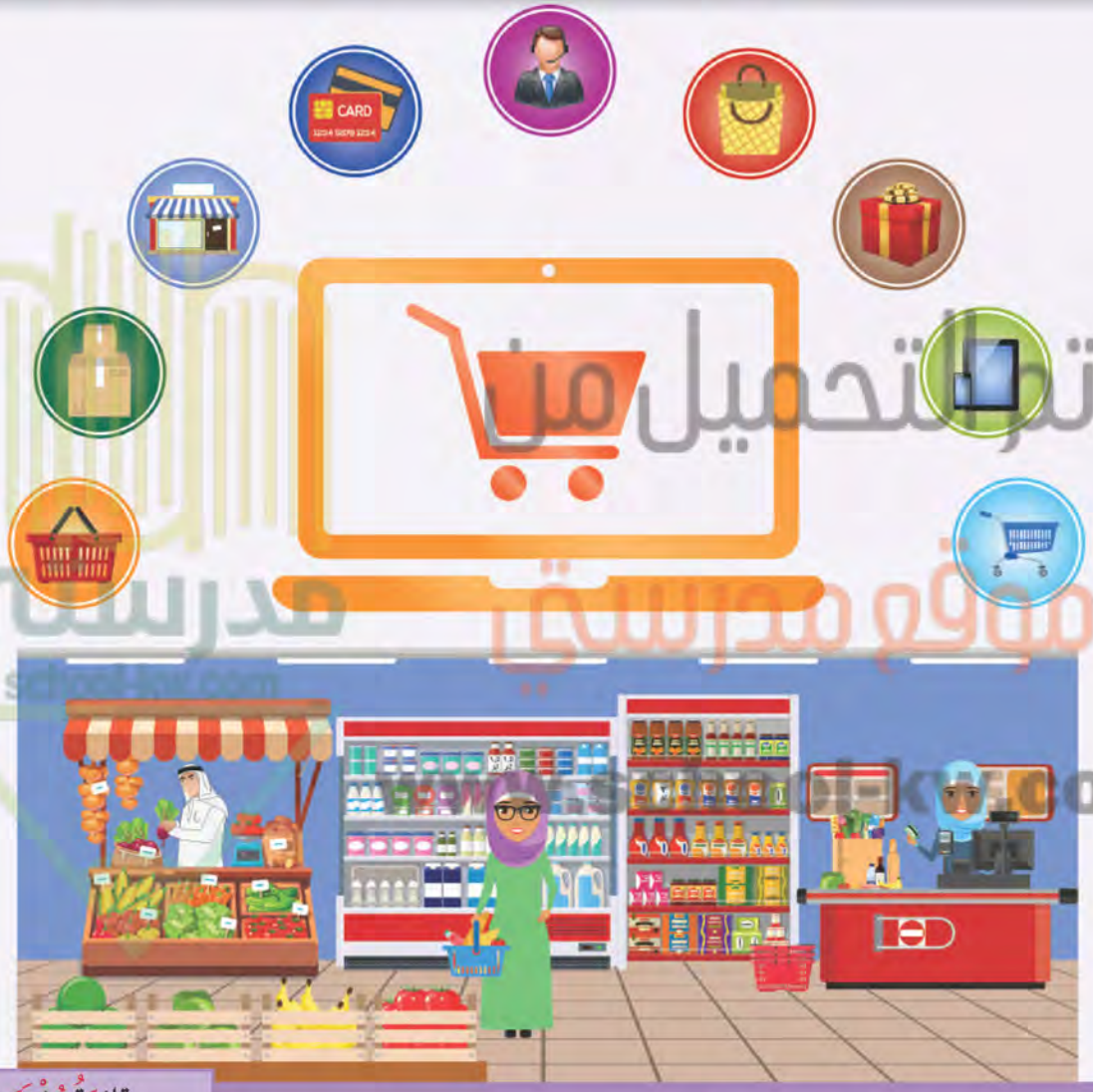


نَحْتاجُ إلى مَعْرِفَةِ أطْوالِ أوْ أوْزانِ أوْ سَعاتِ بَعْضِ الْأشْياءِ الَّتي نَرْغَبُ في شِرائِها. يَسْتَخْدِمُ الْباعَةُ الْأدَواتِ الْمُناسِبَةَ لِقِياسِ كُلٍّ مِنْ: الْأطْوالُ، الْأوْزانُ، السَّعاتُ.

| قائِمَةُ مُشْتَرَياتي | |
|---|---|
| حَليبٌ | ١ لترٍ |
| عَصيرُ بُرْتُقالٍ | ٢٥٠ مِلّيلترًا |
| طَماطِمُ | ٢ كيلواجرامٍ |
| مِفْرَشُ طاوِلَةٍ | ٣ أمتارٍ |

قالَ تَعالى: ﴿ يَٰبَنِيٓ ءَادَمَ خُذُواْ زِينَتَكُمۡ عِندَ كُلِّ مَسۡجِدٖ وَكُلُواْ وَٱشۡرَبُواْ وَلَا تُسۡرِفُوٓاْۚ إِنَّهُۥ لَا يُحِبُّ ٱلۡمُسۡرِفِينَ ٣١ ﴾
آية ٣١ (سورة الأعراف)

تحميل من موقع مدرستي
www.school-ly.com

# الرِّياضِيّاتُ في الْمَنْزِلِ Maths at Home

أَهْلِيَ الْأَعِزّاءَ:

سَنَتَحَدَّثُ في هذِهِ الْوَحْدةِ عَنِ الطّولِ، الْوَزْنِ، السَّعةِ، واسْتِخْدامِ النُّقودِ في حَلِّ الْمَسائِلِ.

## مَشْروعُ الْوَحْدَةِ

### مُشْتَرَياتي

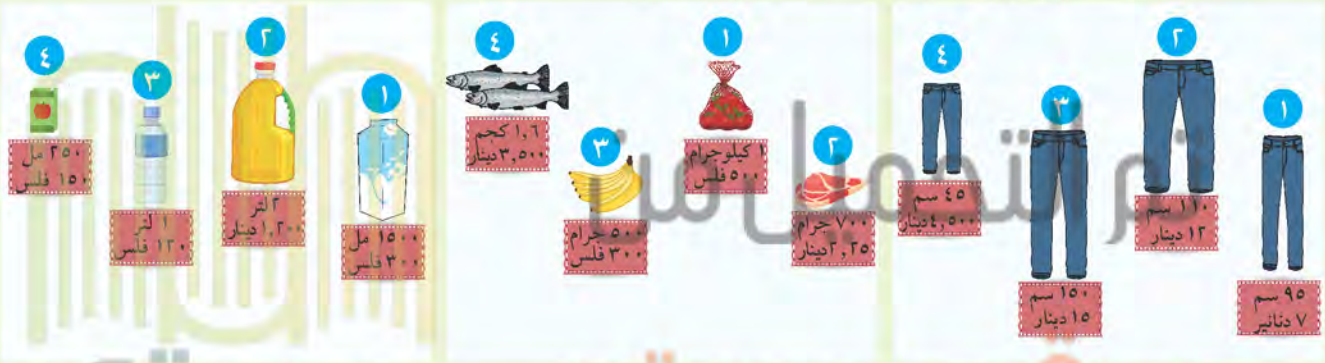

إِلَيْكَ بَعْضَ الْعُروضِ الَّتي تُقَدَّمُ في أَحَدِ مَراكِزِ التَّسَوُّقِ.

الْمَجْموعَةُ الْأُولى — الْمَجْموعَةُ الثّانِيَةُ — الْمَجْموعَةُ الثّالِثَةُ

### طَريقَةُ الْعَمَلِ:

قُمْ بِاخْتِيارِ عُنْصُرٍ واحِدٍ مِنْ كُلِّ مَجْموعَةٍ، واكْتُبْ رَقْمَ الْعُنْصُرِ في الْجَدْوَلِ، ثُمَّ أَكْمِلِ الْجَدْوَلَ.

| | | الطّولُ | | السِّعْرُ | |
|---|---|---|---|---|---|
| الْمَجْموعَةُ الْأُولى | رَقْمُ الْعُنْصُرِ _____ | بِالسّنتيمترِ _____ | بِالْمترِ _____ | بِالْفِلْسِ _____ | بِالدّينارِ _____ |
| | | الْوَزْنُ | | السِّعْرُ | |
| الْمَجْموعَةُ الثّانِيَةُ | رَقْمُ الْعُنْصُرِ _____ | بِالْجرامِ _____ | بِالْكيلوجرامِ _____ | بِالْفِلْسِ _____ | بِالدّينارِ _____ |
| | | السَّعَةُ | | السِّعْرُ | |
| الْمَجْموعَةُ الثّالِثَةُ | رَقْمُ الْعُنْصُرِ _____ | بِالْمِلّيلترِ _____ | بِاللّترِ _____ | بِالْفِلْسِ _____ | بِالدّينارِ _____ |

### أَنْشِطَةُ الْمَشْروعِ:

١ ما ثَمَنُ ٣ بَنْطَلوناتٍ طولُ كُلٍّ مِنْها ٩٥ سم بِالْفِلْسِ؟

٢ اُكْتُبْ ما يُمْكِنُكَ شِراؤُهُ مِنَ الْمَجْموعَةِ الثّانِيَةِ بِثَمَنِ دينارٍ واحِدٍ.

٣ ماذا يُمْكِنُكَ أَنْ تَشْتَرِيَ بِنِصْفِ دينارٍ مِنَ الْمَجْموعَةِ الثّالِثَةِ؟

موقع مدرستي
school-kw.com
www.school-kw.com

# الطّولُ

## The Length

### تَعَلَّمْ

اِشْتَرَتْ مُنيرَةُ قِطْعَةَ قُماشٍ طولُها ٣ أمتارٍ.

**١** كَمْ يَبْلُغُ طولُ قِطْعَةِ الْقُماشِ بِالسّنتيمترِ؟

٣ م = [ ؟ ] سم

يُمْكِنُكَ التَّحْويلُ مِنْ مترٍ إلى سنتيمترٍ بِالضَّرْبِ في ١٠٠

٣ × ١٠٠ = ٣٠٠ فَيَكونُ ٣ م = ٣٠٠ سم

إذًا طولُ قِطْعَةِ الْقُماشِ = ٣٠٠ سم

**٢** كَمْ يَبْلُغُ طولُ قِطْعَةِ الْقُماشِ بِالْمِلّيمترِ؟

٣ م = [ ؟ ] مم

يُمْكِنُكَ التَّحْويلُ مِنْ مترٍ إلى مِلّيمترٍ بِالضَّرْبِ في ١٠٠٠

٣ × ١٠٠٠ = ٣٠٠٠ فَيَكونُ ٣ م = ٣٠٠٠ مم

إذًا طولُ قِطْعَةِ الْقُماشِ = ٣٠٠٠ مم

لِلتَّحْويلِ مِنَ الْوَحَداتِ الْأَكْبَرِ إلى الْوَحَداتِ الْأَصْغَرِ نَسْتَخْدِمُ عَمَلِيَّةَ الضَّرْبِ.

**تَذَكَّرْ**

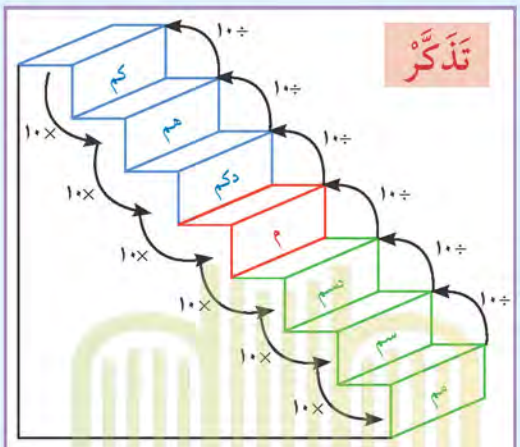


١ م = ١٠ دسم

١ م = ١٠٠ سم

١ م = ١٠٠٠ مم

---

قَطَعَ فَهْدٌ مَسافَةَ ٩٠٠٠ مترٍ بِسَيّارَتِهِ لِلذَّهابِ إلى السّوقِ.

أَحْسُبْ هذِهِ الْمَسافَةَ بِالْكيلومترِ.

٩٠٠٠ م = [ ؟ ] كم

يُمْكِنُكَ التَّحْويلُ مِنْ مترٍ إلى كيلومترٍ بِالْقِسْمَةِ على ١٠٠٠

٩٠٠٠ ÷ ١٠٠٠ = ٩ فَيَكونُ ٩٠٠٠ م = ٩ كم

إذًا قَطَعَ فَهْدٌ مَسافَةَ ٩ كم لِلذَّهابِ إلى السّوقِ.

لِلتَّحْويلِ مِنَ الْوَحَداتِ الْأَصْغَرِ إلى الْوَحَداتِ الْأَكْبَرِ نَسْتَخْدِمُ عَمَلِيَّةَ الْقِسْمَةِ.

**تَذَكَّرْ**

١ كم = ١٠ هم

١ كم = ١٠٠ دكم

١ كم = ١٠٠٠ م

تم التحميل من
مدرستي الكويتية
school-kw.com
www.school-kw.com

## تَمَرَّنْ

**١** اِخْتَرْ وَحْدَةَ الْقِياسِ الْمِتريّةَ الْأَنْسَبَ لِقِياسِ الْأَبْعادِ الْحَقيقِيَّةِ لِكُلٍّ مِمّا يَلي:

**أ**

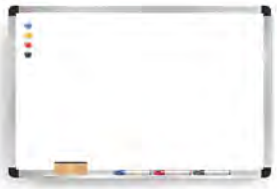

مترٌ أوْ كيلومترٌ

**ب**

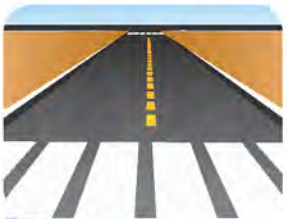

سنتيمترٌ أوْ كيلومترٌ

**جـ**

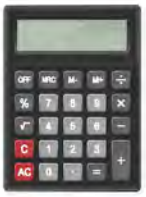

ديسّيمترٌ أوْ مترٌ

**د**

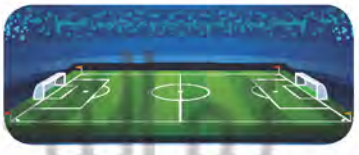

كيلومترٌ أوْ مترٌ

**هـ**

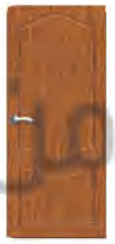

مترٌ أوْ كيلومترٌ

**و**

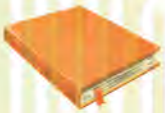

سنتيمترٌ أوْ مترٌ

**٢** أكْمِلْ:

**أ** ٥٠٠٠ م = ٥ كم

**ب** ٤ م = ٤٠٠ دسم

**جـ** ١٧٠ مم = ١٧ سم

**د** ٧٣٠٠٠٠ م = ٧٣٠ كم

**هـ** ٤٤ م = ٤٤٠٠ سم

**و** ٦ كم = ٦٠٠٠٠ دسم

**٣** ضَعْ رَمْزَ الْعَلاقَةِ الْمُناسِبَ (> أوْ < أوْ =) :

**أ** ٤ كم = ٤٠٠٠ م

**ب** ٣٠ م < ٣٠ دسم

**جـ** ٥ م > ٦٠٠٠ مم

**د** ١٢٠ سم < ١٥ دسم

**هـ** ٩٠٠٠٠ مم < ٩٠٠ سم

**و** ٧٠٠ م < ٧٠٠٠ سم

موقع مدرستي
school-kw.com
www.school-kw.com

٤ يَبْعُدُ مَنْزِلُ طارِقٍ عَنْ مَنْزِلِ عَلِيٍّ ٥٠٠٠ م، بَيْنَما يَبْعُدُ مَنْزِلُ سُلْطانَ عَنْ مَنْزِلِ عَلِيٍّ ٨ كم.
أَيُّهُما أَقْرَبُ إلى مَنْزِلِ عَلِيٍّ؟ وَضِّحْ ذلِكَ. ٥٠٠٠م < ٨ كم منزل طارق اقرب الى منزل علي

٥ اِشْتَرى سالِمٌ قَلَمًا طولُهُ ١٢ سم واشْتَرى مُحَمَّدٌ قَلَمًا طولُهُ ١٢٠ مم، فَهَلْ لَهُما الطّولُ نَفْسُهُ؟
فَسِّرْ إجابَتَكَ. نعم ١٢٠ ÷ ١٠ = ١٢ اذا ١٢٠ مم = ١٢ كم

٦ إذا قالَ لَكَ صَديقُكَ إنَّ طولَكَ ١٧٠ مِلّيمترًا، فَهَلْ قَوْلُهُ مَعْقولٌ؟ فَسِّرْ إجابَتَكَ.
لا لان الميليمتر وحدة قياس صغيرة جدا

٧ قالَ ناصِرٌ: اِشْتَرَيْتُ قِطْعَةً خَشَبِيَّةً طولُها ٢٠ سنتيمترًا، أَحْتاجُ إلى ٤ قِطَعٍ خَشَبِيَّةٍ أُخْرى لَها الطّولُ نَفْسُهُ لِصِناعَةِ مِسْطَرَةٍ خَشَبِيَّةٍ طولُها مترٌ واحِدٌ. هَلْ تُوافِقُهُ الرَّأْيَ؟
نعم لان ٢٠ سم × ٥ = ١٠٠ سم و ١٠٠ سم = ١ متر

٨ اِخْتَرِ الإجابَةَ الصَّحيحَةَ بِوَضْعِ ✓.

أ الْقِياسُ الْمُخْتَلِفُ هُوَ

| ٤٠٠٠ مم | ٤ كم | ٤٠ م | ٤٠٠٠ سم |
|---|---|---|---|
| ○ | ● | ○ | ○ |

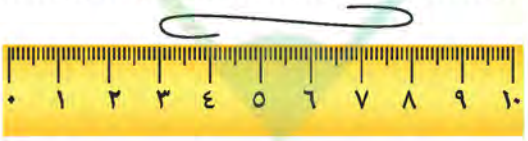

ب لَوْ قُمْنا بِسَحْبِ الْخَيْطِ لِيُصْبِحَ مُسْتَقيمًا، فَما هُوَ الطّولُ الْأَقْرَبُ إِلَيْهِ مِمّا يَلي؟

| ٥ سم | ٧ سم | ٨ سم | ٩ سم |
|---|---|---|---|
| ○ | ● | ○ | ○ |

٩ تَقْييمٌ ذاتِيٌّ ظَلِّلْ ✓ إذا كانَتِ الْعِبارَةُ صَحيحَةً، وَظَلِّلْ ✗ إذا كانَتِ الْعِبارَةُ خَطَأً.

أ الْوَحْدَةُ الْأَنْسَبُ لِقِياسِ الْمَسافَةِ بَيْنَ بَلَدَيْنِ هِيَ السّنتيمترُ. ✓ ●

ب ١ كم = ١٠٠٠٠٠٠ مم ● ✗

موقع مدرستي school-kw.com www.school-kw.com

الدَّرْسُ ١٢ - ٢

# الْوَزْنُ

## The Weight

### تَعَلَّمْ

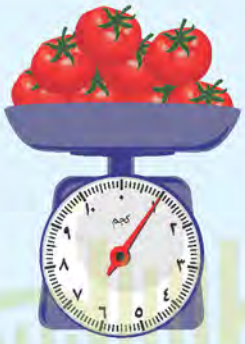

اِشْتَرَتْ أُمُّ سارَةَ طَماطِمَ مِنْ سوقِ الْخُضارِ. كَمْ وَزْنُ الطَّماطِمِ؟

يُمْكِنُ أنْ تَقولَ إنَّ وَزْنَ الطَّماطِمِ = ١ كيلوجرامٍ أوْ ١٠٠٠ جرامٍ

**تَذَكَّرْ**

١ كيلوجرامٍ = ١٠٠٠ جرامٍ

١ كجم = ١٠٠٠ جم

### أُرْبُطْ

**١** حَوِّلْ إلى جرامٍ:

**أ** ٤ كيلوجراماتٍ

يُمْكِنُكَ التَّحْويلُ مِنْ كيلوجرامٍ إلى جرامٍ بِالضَّرْبِ في ١٠٠٠.

٤ × ١٠٠٠ = ٤٠٠٠

٤ كجم = ٤٠٠٠ جم

**ب** ٢٠ كيلوجرامًا

٢٠ × ١٠٠٠ = ٢٠٠٠٠

٢٠ كجم = ٢٠٠٠٠ جم

**٢** حَوِّلْ إلى كيلوجرامٍ:

**أ** ٩٠٠٠ جرامٍ

يُمْكِنُكَ التَّحْويلُ مِنْ جرامٍ إلى كيلوجرامٍ بِالْقِسْمَةِ عَلى ١٠٠٠.

٩٠٠٠ ÷ ١٠٠٠ = ٩

٩٠٠٠ جم = ٩ كجم

**ب** ١٤٠٠٠ جرامٍ

١٤٠٠٠ ÷ ١٠٠٠ = ١٤

١٤٠٠٠ جم = ١٤ كجم

### لاحِظْ

أكْمِلْ:

**أ**

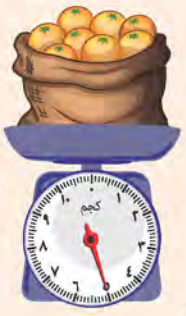

٥ كجم

٥٠٠٠ جم

**ب**

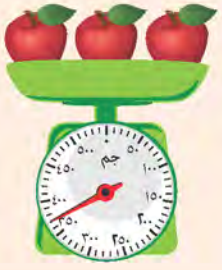

٣٧٠ جم

تم التحميل من موقع مدرستي school-kw.com www.school-kw.com

تَمَرَّنْ ١ أكْمِلْ:

أ ٣ كجم = ٣٠٠٠ جم

ب ٦٠٠٠ جم = ٦ كجم

جـ ٧٠ كجم = ٧٠٠٠٠ جم

د ١٣٠٠٠ جم = ١٣ كجم

هـ ١٢٥ كجم = ١٢٥٠٠٠ جم

و ٩٤٠٠٠٠ جم = ٩٤٠ كجم

٢ وَزْنُ مِشْبَكِ الْوَرَقِ جرامٌ واحِدٌ، كَمْ عَدَدُ مَشابِكِ الْوَرَقِ في ١ كيلوجرامٍ مِنْها؟

١ كجم = ١٠٠٠ جم عدد مشابك الورق في ١ كجم يساوي ١٠٠٠

٣ وَزْنُ قِطْعَةِ النُّقودِ تُساوي ٥ جراماتٍ، فَما وَزْنُ ٦٠٠ قِطْعَةِ نُقودٍ بِالْكيلوجرامِ؟

٦٠٠ × ٥ جم = ٣٠٠٠ جم ، ٣٠٠٠ جم = ٣ كجم ، وزن ٦٠٠ قطعة نقود من فئة ٥ فلس يساوي ٣ كجم

٤ وَزْنُ قِطْعَةِ النُّقودِ يُساوي ١١ جرامًا، ما عَدَدُ قِطَعِ النُّقودِ الَّتي وَزْنُها ١١ كيلوجرامًا؟

١١ كجم = ١١٠٠٠ جم ، ١١٠٠٠ ÷ ١١ = ١٠٠٠ عدد قطع نقود من فئة ١٠ فلس يساوي ١٠٠٠

٥ أرادَ أحْمَدُ مَعْرِفَةَ وَزْنِ قِطَّتِهِ، وَزَنَ أحْمَدُ نَفْسَهُ، وَرَأى أنَّ الْميزانَ يُشيرُ إلى ٥٧ كجم، ثُمَّ وَقَفَ عَلى الْميزانِ مَرَّةً أُخْرى حامِلًا قِطَّتَهُ وَرَأى أنَّ الْميزانَ يُشيرُ إلى ٦٢ كجم. ما وَزْنُ الْقِطَّةِ بِالْكيلوجرامِ؟

٥ كجم

٦ تَقْييمٌ ذاتِيٌّ اِخْتَرِ الْإجابَةَ الصَّحيحَةَ بِوَضْعِ ✓.

أ الْوَحْدَةُ الْأَنْسَبُ لِقِياسِ وَزْنِ بَيْضَةِ دَجاجَةٍ هِيَ

السّنتيمترُ ○ الْجرامُ ● الْمترُ ○ الْكيلوجرامُ ○

ب يُمْكِنُ أنْ يَكونَ وَزْنُ الشَّخْصِ الْبالِغِ هُوَ

١ كجم ○ ٦ كجم ○ ٦٠ كجم ● ٦٠٠ كجم ○

تم التحميل من موقع مدرستي school-kw.com www.school-kw.com

الدَّرْسُ ١٢-٣

# السَّعَةُ

## The Capacity

### تَعَلَّمْ

اِشْتَرَتْ هاجَرُ عُلَبَ عَصيرٍ، ما سَعَةُ كُلِّ عُلْبَةٍ بِالْمِلّيلتر؟

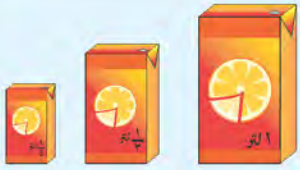

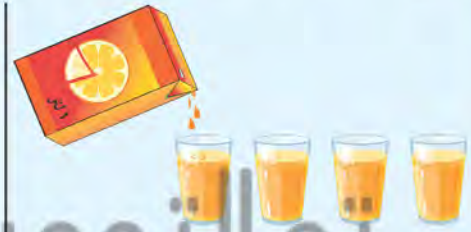

أفْرِغِ الْعَصيرَ مِنْ كُلِّ عُلْبَةٍ في أكْوابٍ سَعَةُ كُلٍّ مِنْها ٢٥٠ مِلّيلترًا. ماذا تُلاحِظُ؟

٤ × ٢٥٠ = ١٠٠٠

١ لتر = ١٠٠٠ مل

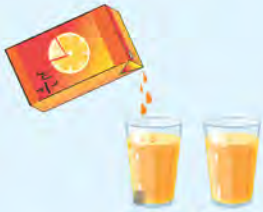

٢ × ٢٥٠ = ٥٠٠

$\frac{١}{٢}$ لتر = ٥٠٠ مل

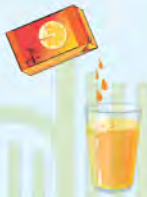

١ × ٢٥٠ = ٢٥٠

$\frac{١}{٤}$ لتر = ٢٥٠ مل

تم التحميل من موقع مدرستي school-kw.com www.school-kw.com

**تَعْبيرٌ شَفَهِيٌّ** ما سَعَةُ عُلْبَةِ الْعَصيرِ بِالْمِلّيلتراتِ إذا مُلِئَ الْعَصيرُ في ٣ أكْوابٍ فَقَطْ؟ وَضِّحْ ذلِكَ.

### أُرْبُطْ

**أ** كَمْ مِلّيلترًا في ٨ لتراتٍ؟

٨ لتراتٍ = [ ؟ ] مل

يُمْكِنُكَ التَّحْويلُ مِنْ لترٍ إلى مِلّيلترٍ بِالضَّرْبِ في ١٠٠٠.

٨ × ١٠٠٠ = ٨٠٠٠

٨ لتراتٍ = ٨٠٠٠ مل

**ب** كَمْ لترًا في ٢٦٠٠٠ مِلّيلترٍ؟

٢٦٠٠٠ مل = [ ؟ ] لترٍ

يُمْكِنُكَ التَّحْويلُ مِنْ مِلّيلترٍ إلى لترٍ بِالْقِسْمَةِ عَلى ١٠٠٠.

٢٦٠٠٠ ÷ ١٠٠٠ = ٢٦

٢٦٠٠٠ مل = ٢٦ لترًا

### لاحِظْ

كَمْ مِلّيلترًا في ثَلاثَةِ لتراتٍ وَنِصْفِ اللّترِ؟

$\frac{١}{٢}$ ٣ لتراتٍ = [ ؟ ] مل

٣ لتراتٍ = ٣٠٠٠ مل، $\frac{١}{٢}$ لترٍ = ٥٠٠ مل

إذًا $\frac{١}{٢}$ ٣ لتراتٍ = ٣٠٠٠ + ٥٠٠ = ٣٥٠٠ مل

## تَمَرَّنْ

**١** أُكْتُبْ وَحْدَةَ قِياسِ السَّعَةِ الْأَنْسَبِ (لترٌ أوْ مل).

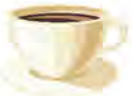

مل

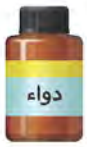


مل

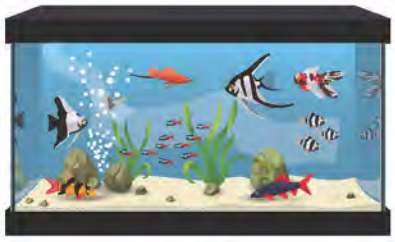

لتر

**٢** حَوِّطِ التَّقديرَ الْأَنْسَبَ لِكَمِّيَّةِ السّائِلِ.

**أ**

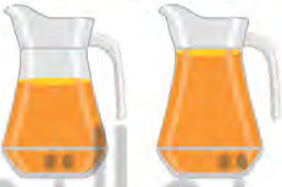

$١\frac{١}{٤}$ لترٍ — $١\frac{٣}{٤}$ لترٍ

**ب**

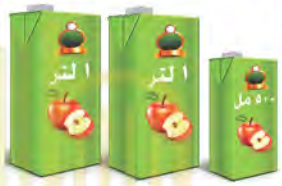


$٢\frac{١}{٤}$ لترٍ — $٢\frac{١}{٢}$ لترٍ

**٣** لَوِّنْ لِتُبَيِّنَ الْكَمِّيّاتِ الْمُوَضَّحَةَ.

**أ** $٢\frac{١}{٢}$ لترٍ

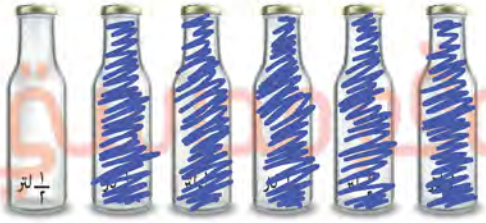


**ب** $٣\frac{٣}{٤}$ لتراتٍ

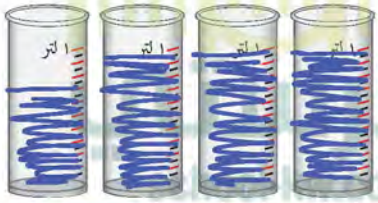


**٤** أكْمِلْ.

**أ** ٥ لتراتٍ = ٥١٠٠ مل

**ب** ٧٠٠٠ مل = ٧ لتراتٍ

**جـ** $\frac{١}{٤}$ لترٍ = ٢٥٠ مل

**د** ٥٠٠ مل = $\frac{١}{٢}$ لترٍ

**هـ** ٢٣٠٠٠ مل = ٢٣ لترًا

**و** $٦\frac{٣}{٤}$ لتراتٍ = ٦٧٥٠ مل

**ز** $٩\frac{١}{٢}$ لتراتٍ = ٩٥٠٠ مل

**ح** ٢٠٠٠٠ مل = ٢٠ لترًا

**٥**

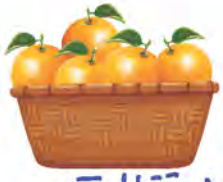

تَسْتَهْلِكُ إيمانُ ٥ بُرْتُقالاتٍ لِعَمَلِ رُبْعِ لترٍ مِنْ عَصيرِ الْبُرْتُقالِ.

كَمْ بُرْتُقالَةً تَسْتَهْلِكُ لِعَمَلِ لترٍ واحِدٍ مِنْ عَصيرِ الْبُرْتُقالِ؟ وَضِّحْ إجابَتَكَ.

$٤ \times \frac{١}{٤}$ لتر = ٤ × ٢٥٠ مل = ١٠٠٠ مل = ١ لتر / ٤ × ٥ = ٢٠ برتقالة

**٦** اِخْتَرْ أَحَدَ الْعَناصِرِ مِنَ الْمَجْموعَةِ الثّالِثَةِ، وَاكْتُبْ سَعَةَ هذا الْعُنْصُرِ مُقَدِّرًا بِاللّتْرِ وَبِالْمِلّيلتر.

(أُنْظُرْ إلى الصَّفْحَةِ ١٠٨)

تم التحميل من موقع مدرستي الكويتية www.school-kw.com

الدَّرْسُ ١٢-٤

# اِسْتِخْدامُ النُّقودِ

## Using Money

### تَعَلَّمْ

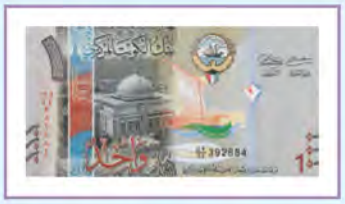

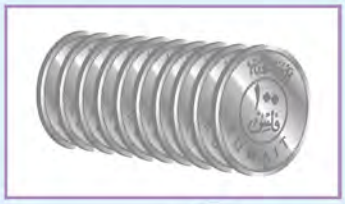

١ دينارٍ = ١٠ 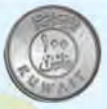

= ١٠ × ١٠٠ = ١٠٠٠

١ دينارٍ = ١٠٠٠ فِلْسْ

$\frac{١}{٢}$ دينارٍ = ٥٠٠ فِلْسْ

$\frac{١}{٤}$ دينارٍ = ٢٥٠ فِلْسْ

تم التحميل من
موقع مدرستي
مدرستي
school-kw.com
www.school-kw.com

### أُرْبُطْ

أ كَمْ فِلْسْ في ٣ دَنانيرَ؟

يُمْكِنُ التَّحْويلُ مِنْ دينارٍ إلى فِلْسْ بِالضَّرْبِ في ١٠٠٠.

٣ × ١٠٠٠ = ٣٠٠٠

٣ دَنانيرَ = ٣٠٠٠ فِلْسْ

ب كَمْ دينارًا في ٥٠٠٠٠ فِلْسْ؟

يُمْكِنُ التَّحْويلُ مِنْ فِلْسْ إلى دينارٍ بِالْقِسْمَةِ عَلى ١٠٠٠.

٥٠٠٠٠ ÷ ١٠٠٠ = ٥٠

٥٠٠٠٠ فِلْسْ = ٥٠ دينارًا

### لاحِظْ

كَمْ تَحْتاجُ مِنَ الْعُمْلاتِ الْمُوَضَّحَةِ لِتَمْثيلِ دينارٍ واحِدٍ.

أ

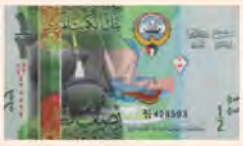

٢ قطعة نقود من فئة $\frac{١}{٢}$ دينار

ب

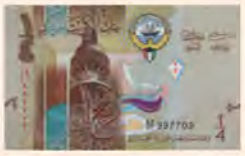

٤ قطع ورقية من فئة $\frac{١}{٤}$ دينار

## تَمَرَّنْ ١ أكْمِلْ:

أ ٣٠٠٠ فِلْسْ = ٣ دَنانيرَ

ب ١١٠٠٠ فِلْسْ = ١١ دينارًا

جـ ٧ دنانيرَ = ٧٠٠٠ فِلْسْ

د ١٢ دينارًا = ١٢٠٠٠ فِلْسْ

هـ ٤٠٠٠٠ فِلْسْ = ٤٠ دينارًا

و ٦٠ دينارًا = ٦٠٠٠٠ فِلْسْ

## ٢ اِسْتَخْدِمِ الْعُمْلاتِ النَّقْدِيَّةَ لِتُبَيِّنَ طُرُقًا أُخْرى لِتَكْوينِ دينارٍ واحِدٍ. اُكْتُبْ عَدَدَ الْقِطَعِ اللّازِمَةِ مِنْ كُلٍّ مِنْها.

| | | | | |
|---|---|---|---|---|
| ٥ | ٩ | ٢ | ١ | – |
| ٣ | ١٠ | ٥ | ٨ | ٤ |
| ٤ | ١٠ | ٤ | – | ٤ |
| ٦ | ٤ | ٤ | ٧ | ١٠ |

## ٣ اِسْتَخْدِمِ الْجَدْوَلَ وَأَجِبْ عَنِ الْأَسْئِلَةِ التّالِيَةِ:

| الصِّنْفُ | السِّعْرُ |
|---|---|
| كيكٌ | ٦٠٠ فِلْسْ |
| حَليبٌ | ٣٠٠ فِلْسْ |
| بُرْتُقالَةٌ | ٥٠ فِلْسْ |
| فَطيرَةٌ | ١٠٠ فِلْسْ |

أ ما الْأَصْنافُ الْمُخْتَلِفَةُ الَّتي يُمْكِنُكَ شِراؤُها بِدينارٍ واحِدٍ؟

كيك وحليب وفطيرة

ب كَمْ عُلْبَةَ حَليبٍ وَفَطيرَةً يُمْكِنُكَ شِراؤُهُما بِنِصْفِ دينارٍ؟

علبة حليب واحد وفطيرتان

جـ كَمْ بُرْتُقالَةً يُمْكِنُكَ شِراؤُها بِرُبْعِ دينارٍ؟

٥ برتقالات

## ٤ مَعْ نَبيلٍ ٢٢ قِطْعَةً نَقْدِيَّةً مِنْ فِئَةِ ١٠٠ فِلْسْ وَ ٣٠ قِطْعَةً نَقْدِيَّةً مِنْ فِئَةِ ٥٠ فِلْسْ وَ١٥ قِطْعَةً نَقْدِيَّةً مِنْ فِئَةِ ٢٠ فِلْسْ. كَمْ دينارًا مَعْ نَبيلٍ؟ وَضِّحْ إجابَتَكَ.

٢٢ × ١٠٠ = ٢٢٠٠ ، ٣٠ × ٥٠ = ١٥٠٠ ،
١٥ × ٢٠ = ٣٠٠

٢٢٠٠ + ١٥٠٠ + ٣٠٠ = ٤٠٠٠ فلس = ٤ دينار

## ٥ تَقْييمٌ ذاتيٌّ ضَعْ رَمْزَ الْعَلاقَةِ الْمُناسِبَ (> أَوْ < أَوْ =).

أ ٢٠ دينارًا < ٢٠٠٠ فِلْسْ

ب ٦٠٠٠ فِلْسْ = ٦ دَنانيرَ

جـ $\frac{١}{٤}$ دينارٍ > ٣٠٠ فِلْسْ

الدَّرْسُ ١٢-٥

# مُراجَعَةُ الْوَحْدَةِ الثّانِيَةَ عَشْرَةَ

أوَّلًا: ١ أكْمِلْ.

أ ٨ م = ٨٠٠ سم | ب ٥ م = ٥٠ دسم | ج ٢٥ كجم = ٢٥٠٠٠ جم

د ٦٥٠٠٠ م = ٦٥ كم | هـ ٤٠٠٠ مم = ٤٠٠ سم | و ٧٠٠ دسم = ٧٠٠٠ سم

ز ١٥ دينارًا = ١٥٠٠٠ فِلْس | ح ٣٠ لترًا = ٣٠٠٠٠ مل | ط ٩٠٠٠٠ جم = ٩٠ كجم

٢ صِلْ كُلَّ وَحْدَةِ قِياسٍ بِما يُناسِبُها.

أ الْكيلوجرامُ • • طولُ غُرْفَةِ الصَّفِّ

ب الْكيلومترُ • • وَزْنُ صُنْدوقِ تُفّاحٍ

ج الْمترُ • • كَمِّيَّةُ الْحَليبِ في الزُّجاجَةِ

د اللّترُ • • الْمَسافَةُ بَيْنَ الْكُوَيْتِ وَمِصْرَ

٣ تَحْتَوي زُجاجَةٌ عَلى ١ لترٍ مِنَ الْماءِ. سَكَبَ جاسِمٌ ٢٥٠ مِلّيلترًا مِنْها في كَأْسٍ. كَمْ تَبَقّى مِنَ الْماءِ في الزُّجاجَةِ؟ ٧٥٠ مليلترًا

٤ تَسْتَخْدِمُ فاطِمَةُ لترًا واحِدًا مِنْ سائِلِ التَّنْظيفِ أُسْبوعِيًّا. وَيَأْتي هذا السّائِلُ في زُجاجاتٍ تَسَعُ كُلٌّ مِنْها ٦٠٠ مل. فَهَلْ تَكْفي زُجاجَتانِ مِنْ هذا السّائِلِ لِتَنْظيفِ الْمَنْزِلِ طيلَةَ الْأُسْبوعِ؟ وَضِّحْ ذلِكَ.

٢ × ٦٠٠ مل = ١٢٠٠ مل

١ لتر = ١٠٠٠ مل ، ١٢٠٠ > ١٠٠٠ تكفي زجاجتين لتنظيف المنزل

ثانِيًا: اِخْتَرِ الْإجابَةَ الصَّحيحَةَ بِوَضْعِ ✓.

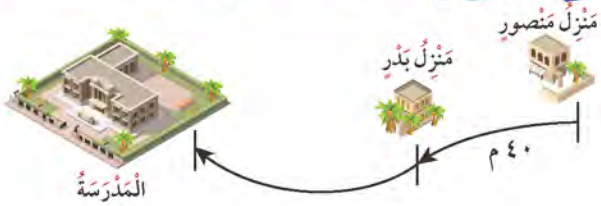


يَسيرُ مَنْصورٌ ٤٠ مترًا عَلى الطَّريقِ مِنْ مَنْزِلِهِ إلى مَنْزِلِ بَدْرٍ، ثُمَّ يُكْمِلُ بَعْدَ ذلِكَ السَّيْرَ في الطَّريقِ لِلْوُصولِ إلى الْمَدْرَسَةِ. فَكَمْ طولُ الطَّريقِ بَيْنَ مَنْزِلِ مَنْصورٍ والْمَدْرَسَةِ؟

٤٠ م ○ | ٨٠ م ○ | ١٠٠ م ✓ | ١٢٠ م ○

الْوَحْدَةُ الثّالِثَةَ عَشْرَةَ

# الْهَنْدَسَةُ

# Geometry

## فَنّانونَ مُبْدِعونَ

## Creative Artists

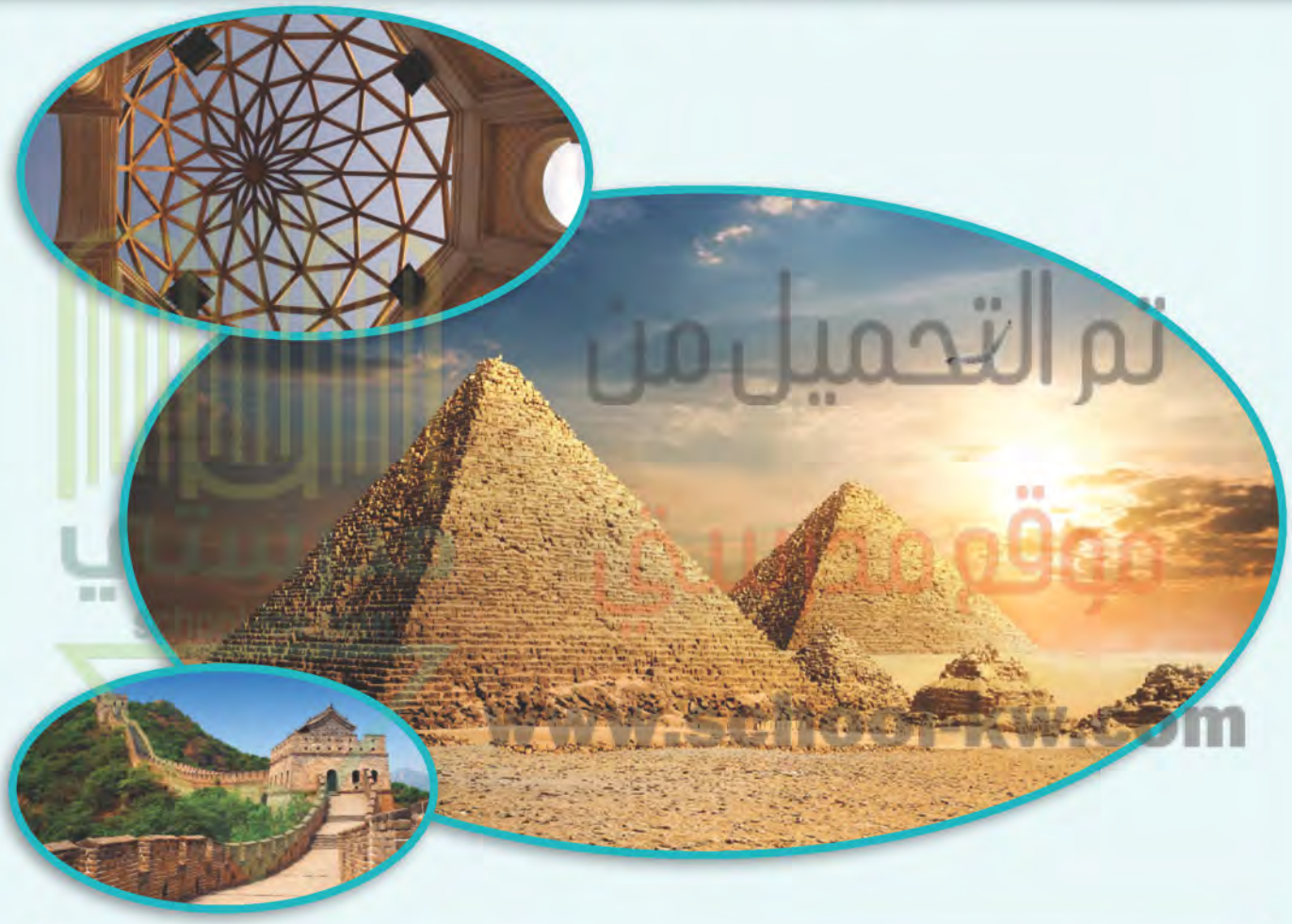

تم التحميل من
موقع مدرستي الكويتية
www.school-kw.com

الْفَنُّ هُوَ قُدْرَةُ الْإِنْسانِ في التَّعْبير عَنْ نَفْسِهِ وَمُحيطِهِ بِشَكْلٍ بَصَرِيٍّ وَحَرَكِيٍّ وَصَوْتِيٍّ، وَقَدْ أَبْدَعَ الْإِنْسانُ مُنْذُ الْقِدَمِ في النَّحْتِ والْبِناءِ والتَّشْكيلِ، وَنَرى ذلِكَ الْإِبْداعَ في الْأَهْراماتِ، سورِ الصّينِ.
هَلْ تَسْتَطيعُ أَنْ تَذْكُرَ بَعْضَ إِبْداعاتِ الْإِنْسانِ؟

الدِّراسَةُ فَنٌّ وَإِبْداعٌ ... فَكُنْ مُتَمَيِّزًا بِها.

# الرِّياضِيّاتُ في الْمَنْزِلِ Maths at Home

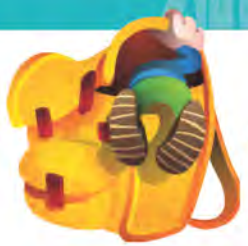

أَهْلِيَ الْأَعِزّاءَ:

سَنَتَعَرَّفُ في هذِهِ الْوَحْدَةِ عَلى الْمُجَسَّماتِ، الْمُسْتَقيماتِ، الْقِطَعِ الْمُسْتَقيمَةِ والزَّوايا، الْمُضَلَّعاتِ، التَّعامُدِ والتَّوازي، خَواصِّ الْمُرَبَّعِ والْمُسْتَطيلِ وَحِسابِ مُحيطِ وَمِساحَةِ كُلٍّ مِنْهُما، إيجادِ مِساحَةِ مَناطِقَ بِالْوَحَداتِ الْمُرَبَّعَةِ وَالْمُقارَنَةِ بَيْنَ مِساحاتِها واسْتِكْشافِ الْحَجْمِ، التَّطابُقِ والتَّناظُرِ، حَرَكَةِ الْأَشْكالِ وَإِحْداثِيّاتٍ عَلى الشَّبَكَةِ.

## مَشْروعُ الْوَحْدَةِ

### اِصْنَعْ هَرَمًا

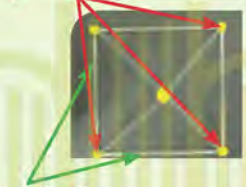

**الْأَدَواتُ الْمَطْلوبَةُ:** ٨ أَعْوادِ مَصّاصٍ طولُ كُلٍّ مِنْها ١٥ سم، صَلْصالٌ، وَرَقٌ مُقَوًّى، مِقَصٌّ، قَلَمٌ، مِسْطَرَةٌ.

**خُطُواتُ الْعَمَلِ:** يُقَسَّمُ مُتَعَلِّمو الْفَصْلِ إلى مَجْموعاتٍ (٢-٣) مُتَعَلِّمينَ.

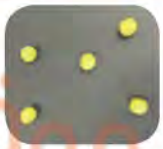

١ شَكِّلْ كُراتٍ صَغيرَةً مِنَ الصَّلْصالِ.

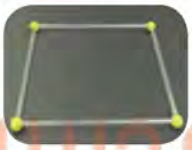

٢ شَكِّلْ قاعِدَةَ الْهَرَمِ مُسْتَخْدِمًا ٤ أَعْوادِ مَصّاصٍ والصَّلْصالَ كَما في الصّورَةِ.

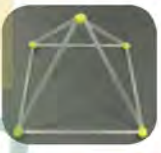

٣ اِسْتَخْدِمِ الْأَعْوادَ الْأَرْبَعَةَ الْباقِيَةَ لِتُكْمِلَ صُنْعَ الْهَرَمِ وَتَحْصُلَ عَلى شَكْلٍ كالْمُوَضَّحِ في الصُّوَرِ.

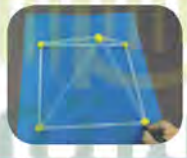

٤ ضَعْ قاعِدَةَ الْهَرَمِ عَلى قِطْعَةِ وَرَقٍ مُقَوًّى، وارْسُمْ خَطًّا بِالْقَلَمِ حَوْلَ الْقاعِدَةِ ثُمَّ قُصَّ الْوَرَقَةَ.

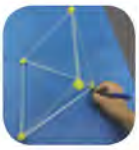

٥ ضَعِ الْهَرَمَ عَلى وَجْهٍ آخَرَ، وارْسُمْ كَما في الْخُطْوَةِ السّابِقَةِ ثُمَّ قُصَّ.

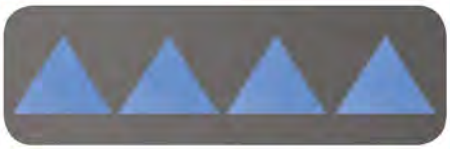

٦ اِصْنَعْ ٤ مُثَلَّثاتٍ مُتَطابِقَةٍ.

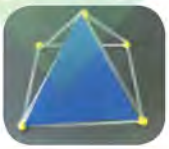

٧ ثَبِّتْ قِطَعَ الْوَرَقِ الْمُقَوّى لِتُكَوِّنَ أَوْجُهَ الْهَرَمِ.

### أَنْشِطَةُ الْمَشْروعِ:

- ماذا تُمَثِّلُ قِطَعُ الصَّلْصالِ في هَرَمِكَ؟ ماذا تُمَثِّلُ أَعْوادُ الْمَصّاصِ في هَرَمِكَ؟
- كَمْ وَجْهًا لِلْهَرَمِ؟ صِفْ أَشْكالَ أَوْجُهِ الْهَرَمِ.

فَكِّرْ وَناقِشْ مَعْ زُمَلائِكَ في الْمَجْموعَةِ كَيْفَ يُمْكِنُ أَنْ تَصْنَعوا مُجَسَّماتٍ مِنَ الصَّلْصالِ وَأَعْوادِ الْمَصّاصِ والْوَرَقِ الْمُقَوّى كَما صَنَعْتُمُ «الْهَرَمَ». اِعْرِضْ عَمَلَكَ عَلى زُمَلائِكَ في الْفَصْلِ، وَتَبادَلوا الْمَعْلوماتِ.

www.school-kw.com

الدَّرْسُ ١٣ - ١

# الْمُجَسَّماتُ

**Solids**

**تَعَلَّمْ**

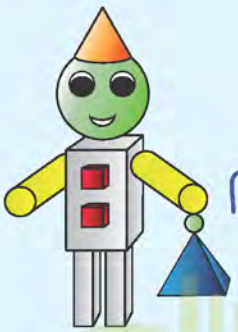

صَمَّمَ راشِدٌ النَّموذَجَ الْمُقابِلَ مُسْتَخْدِمًا بَعْضَ الْمُجَسَّماتِ.

أ سَمِّ الْمُجَسَّماتِ الَّتي اسْتَخْدَمَها راشِدٌ.

مكعب ، كره ، شبه مكعب ، اسطوانة ، مخروط ، هرم

ب هَلْ تَعْرِفُ اسْمَ الْمُجَسَّمِ الْمُلَوَّنِ بِالْأَزْرَقِ؟

يُسَمّى هَرَمًا.

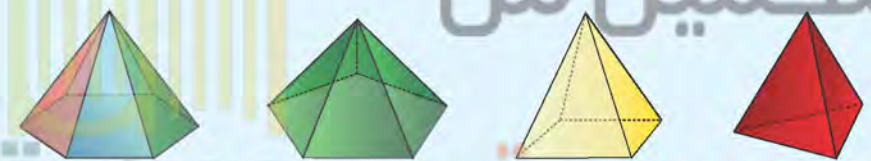

الْهَرَمُ لَهُ أَشْكالٌ مُتَعَدِّدَةٌ مِنْها.

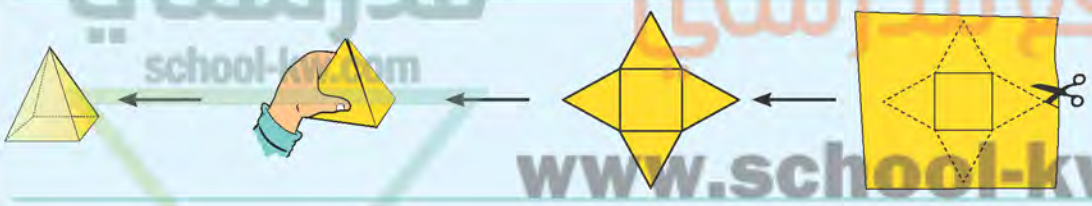

هَيّا نَصْنَعُ هَرَمًا:

إِلَيْكَ بَعْضَ الْمُجَسَّماتِ الْهَنْدَسِيَّةِ.

| مُكَعَّبٌ | كُرَةٌ | شِبْهُ مُكَعَّبٍ | أُسْطُوانَةٌ | مَخْروطٌ | هَرَمٌ |
|---|---|---|---|---|---|
| 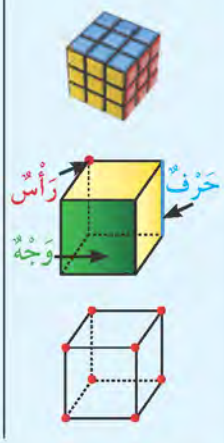 | 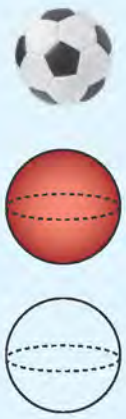 | 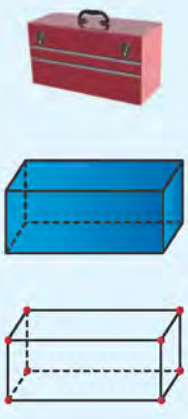 | 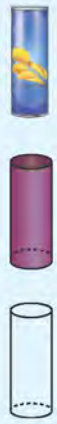 | 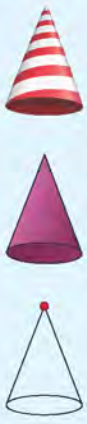 | 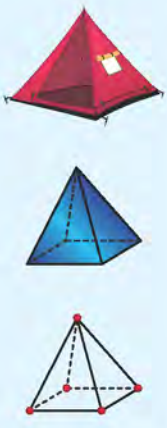 |



تم التحميل من موقع مدرستي school-kw.com www.school-kw.com

**لاحِظْ** أكْمِلْ:

| الْمُجَسَّمُ | عَدَدُ الْأَوْجُهِ | عَدَدُ الْأَحْرُفِ | عَدَدُ الرُّؤوسِ |
|---|---|---|---|
| 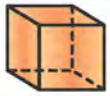 | ٦ | ١٢ | ٨ |
| 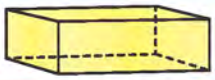 | ٦ | ١٢ | ٨ |
| 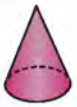 | ١ | ٠ | ١ |
| 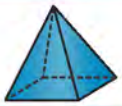 | ٥ | ٨ | ٥ |
| 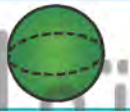 | ٠ | ٠ | ٠ |
| 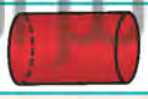 | ٢ | ٦ | ٠ |

**تَعْبيرٌ شَفَهِيٌّ** هَلْ جَميعُ الْمُجَسَّماتِ لَها وُجوهٌ مُسْتَوِيَةٌ؟ وَضِّحْ ذلِكَ.

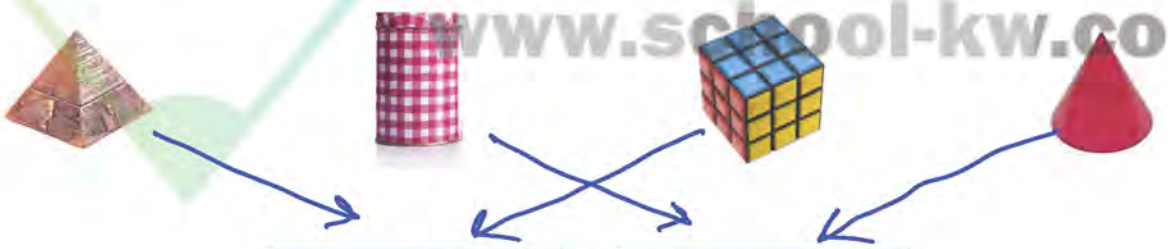

**أَرْبُطْ** حاوِلْ دَحْرَجَةَ كُلِّ مُجَسَّمٍ مِمّا يَلي، ثُمَّ صِلْ بِالْعِبارَةِ الْمُناسِبَةِ.

| يُمْكِنُ دَحْرَجَتُهُ | لا يُمْكِنُ دَحْرَجَتُهُ |
|---|---|

نُلاحِظُ أَنَّ الْمُكَعَّبَ والْهَرَمَ مِنَ الْمُجَسَّماتِ الَّتي لا يُمْكِنُ دَحْرَجَتُها.

تم التحميل من موقع مدرستي school-kw.com www.school-kw.com

تَمَرَّنْ

١ أُكْتُبِ اسْمَ الْمُجَسَّمِ الَّذي يُشابِهُ الْأَشْياءَ التّالِيَةَ:

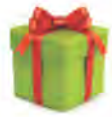

مكعب

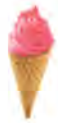

مخروط

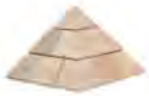

هرم

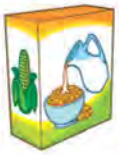

شبه مكعب

٢ أُذْكُرِ اسْمَ الْمُجَسَّمِ الَّذي يُمَثِّلُهُ كُلُّ مُخَطَّطٍ مِمّا يَلي:

أ

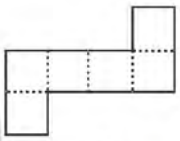

مكعب

ب

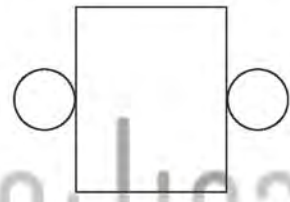

اسطوانة

جـ

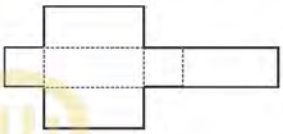

شبه مكعب

د

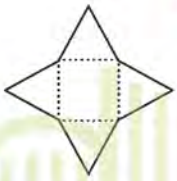

هرم

٣ أَكْمِلِ الْجَدْوَلَ التّالِيَ بِوَضْعِ (✓) في عَمودِ (صَحٌّ) وَوَضْعِ (×) في عَمودِ (خَطأٌ).

الشَّكْلُ (أ)

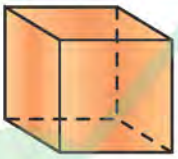

الشَّكْلُ (ب)

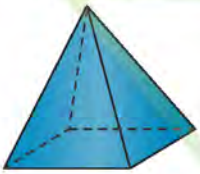

| الْعِبارَةُ | صَحٌّ | خَطأٌ |
|---|---|---|
| الشَّكْلانِ (أ) ، (ب) يَرْتَكِزانِ عَلى وَجْهٍ مُرَبَّعٍ | ✓ | |
| الشَّكْلانِ (أ) ، (ب) لَهُما نَفْسُ عَدَدِ الرُّؤوسِ | | × |
| عَدَدُ أَحْرُفِ الشَّكْلِ (أ) ١٢ حَرْفًا وَعَدَدُ أَوْجُهِ الشَّكْلِ (ب) ٥ أَوْجُهٍ | ✓ | |

٤ تَقْييمٌ ذاتِيٌّ أُكْتُبِ اسْمَ الْمُجَسَّمِ.

أ لَهُ وَجْهٌ واحِدٌ مُرَبَّعٌ وَأَرْبَعَةُ وُجوهٍ مُثَلَّثَةٍ. الهرم

ب لَيْسَ لَدَيْهِ رُؤوسٌ وَلا أَوْجُهٌ مُسْتَوِيَةٌ. الكرة

جـ لَهُ سِتَّةُ وُجوهٍ مُرَبَّعَةٍ واثْنا عَشَرَ حَرْفًا. المكعب

تم التحميل من موقع مدرستي www.school-kw.com

الدَّرْسُ ١٣ - ٢

# الْمُسْتَقيماتُ والْقِطَعُ الْمُسْتَقيمَةُ والزَّوايا

## Lines, Line Segments and Angles

**تَعَلَّمْ**

يوجَدُ حَوْلَنا الْكَثيرُ مِنَ الْخُطوطِ.

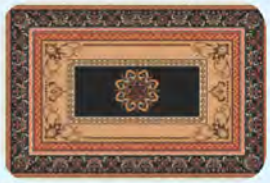

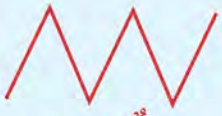

خَطٌّ مُنْكَسِرٌ

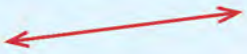

خَطٌّ مُسْتَقيمٌ

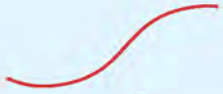

خَطٌّ مُنْحَنٍ

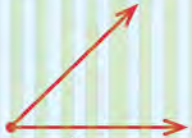

زاوِيَةٌ

وَتَتَشَكَّلُ مِنْ شُعاعَيْنِ لَهُما نُقْطَةُ الْبِدايَةِ نَفْسُها.

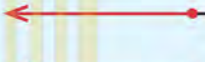

شُعاعٌ

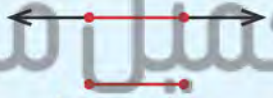

قِطْعَةٌ مُسْتَقيمَةٌ

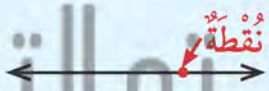


مُسْتَقيمٌ

تم التحميل من
موقع مدرستي
school-kw.com
www.school-kw.com

**أُرْبُطْ** عَقْرَبا السّاعَةِ يُشَكِّلانِ زَوايا مُخْتَلِفَةً.

| | | |
|---|---|---|
| 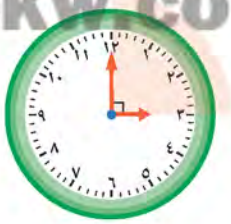 | 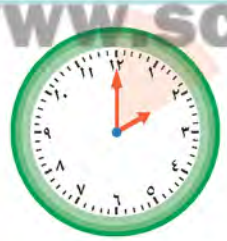 | 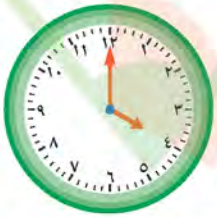 |
| زاوِيَةٌ قائِمَةٌ | زاوِيَةٌ أَصْغَرُ مِنَ الْقائِمَةِ | زاوِيَةٌ أَكْبَرُ مِنَ الْقائِمَةِ |

**لاحِظْ** أُكْتُبْ زاوِيَةً (قائِمَةً - أَصْغَرَ مِنْ قائِمَةٍ - أَكْبَرَ مِنْ قائِمَةٍ).

أ 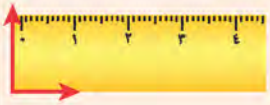

قائمة

ب 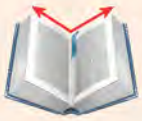

اكبر من قائمة

جـ 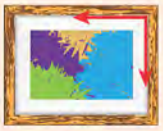

قائمة

د 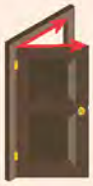

اصغر من قائمة

**تَعْبيرٌ شَفَهِيٌّ** اِبْحَثْ عَنْ أَشْياءَ تُشَكِّلُ زاوِيَةً قائِمَةً في الْفَصْلِ.

**تَمَرَّنْ** ١ أُكْتُبِ اسْمَ الشَّكْلِ.

أ قطعة مستقيمة

ب زاوية

ج مستقيم

د شعاع

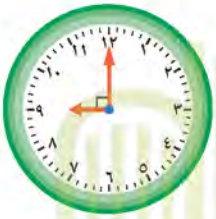

٢ أَكْمِلْ مُسْتَعينًا بِالرَّسْمِ الْمُقابِلِ.

عِنْدَما يُشيرُ عَقْرَبا السّاعَةِ إلى السّاعَةِ التاسعة فَإِنَّهُما يُشَكِّلانِ زاوِيَةً قائمة .

٣ أُكْتُبْ زاوِيَةً (قائِمَةً – أَصْغَرَ مِنَ الْقائِمَةِ – أَكْبَرَ مِنَ الْقائِمَةِ).

أ زاوية اكبر من قائمة

ب زاوية قائمة

ج زاوية اصغر من قائمة

د زاوية قائمة

٤ كَمْ قِطْعَةً مُسْتَقيمَةً في الشَّكْلِ؟ لا قطع

٥ أُرْسُمْ عَلى الشَّبَكَةِ:

أ مُسْتَقيمٌ

ب شُعاعٌ

ج زاوِيَةٌ

٦ **تَقْييمٌ ذاتِيٌّ** حَوِّطِ الْأَحْرُفَ الَّتي تَحْتَوي عَلى زاوِيَةٍ قائِمَةٍ في ما يَلي:

E X C E L L E N T

تم التحميل من موقع مدرستي www.school-kw.com

الدَّرْسُ ١٣-٣

# الْمُسْتَقيماتُ الْمُتَعامِدَةُ والْمُتَوازِيَةُ

# Perpendicular Lines and Parallel Lines

## تَعَلَّمْ

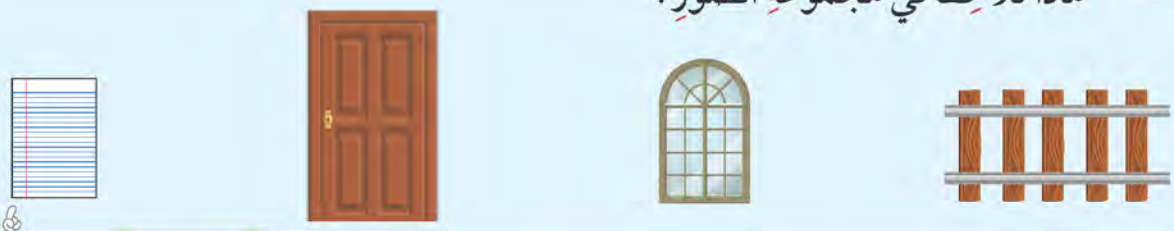

ماذا تُلاحِظُ في مَجْموعَةِ الصُّوَرِ؟

في أ ، ب ، جـ ، د
الْمُسْتَقيمانِ مُتَقاطِعانِ
لاحِظْ في جـ ، د الْمُسْتَقيمانِ مُتَقاطِعانِ وَشَكَّلا ٤ زَوايا قائِمَةٍ حَوْلَ نُقْطَةِ الْتِقائِهِما فَهُما مُسْتَقيمانِ مُتَعامِدانِ.
في هـ ، و ، ز الْمُسْتَقيمانِ لا يَتَقاطَعانِ ، وَيُسَمَّيانِ مُسْتَقيمَيْنِ مُتَوازِيَيْنِ.

مُسْتَقيمانِ مُتَقاطِعانِ

أ

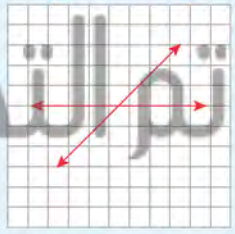

ب

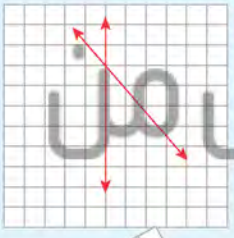

مُسْتَقيمانِ مُتَعامِدانِ

جـ

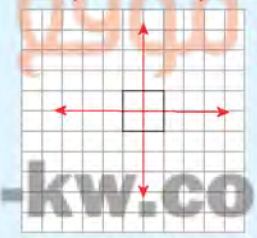

د

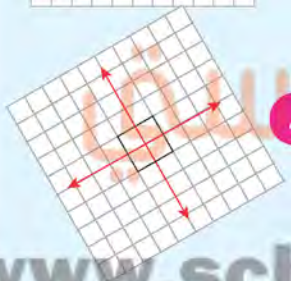

مُسْتَقيمانِ مُتَوازِيانِ

هـ

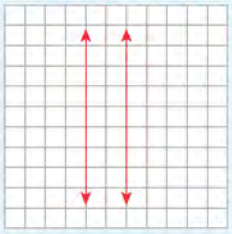

و

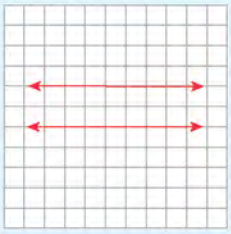

ز

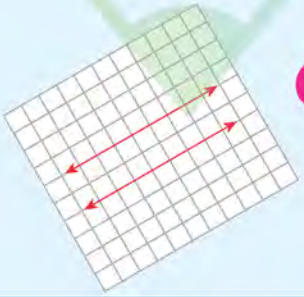

تم التحميل من موقع مدرستي www.school-kw.com

## تَعْبيرٌ شَفَهِيٌّ

١ اِبْحَثْ عَنْ قِطَعِ مُسْتَقيمَةٍ مُتَعامِدَةٍ وَقِطَعِ مُسْتَقيمَةٍ مُتَوازِيَةٍ في الصُّوَرِ أَعْلى الصَّفْحَةِ.

٢ اِقْرَأِ الْحَرْفَ الَّذي يَحْوي قِطَعًا مُسْتَقيمَةً مُتَعامِدَةً وَأُخْرى مُتَوازِيَةً.

M A T H

تَمَرَّنْ

١ أُكْتُبْ: مُسْتَقيمانِ (مُتَعامِدانِ - مُتَقاطِعانِ وَغَيْرُ مُتَعامِدَيْنِ - مُتَوازِيانِ):

أ 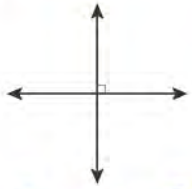

مستقيمان متعامدان

ب 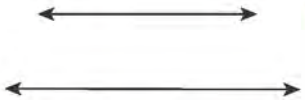

مستقيمان متوازيان

جـ 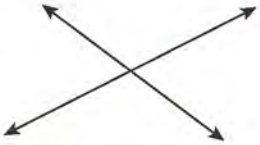

متقاطعان وغير متوازيان

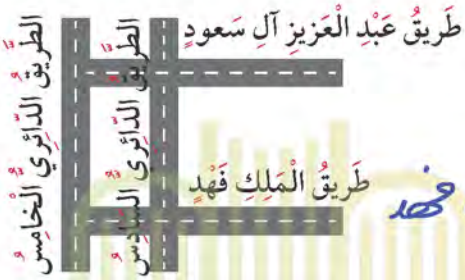

٢ الْمُخَطَّطُ الْمُجاوِرُ يُوَضِّحُ بَعْضَ الطُّرُقِ في دَوْلَةِ الْكُوَيْتِ.

أ سَمِّ طَريقَيْنِ مُتَوازِيَيْنِ. الدائري الخامس والسادس

ب سَمِّ طَريقَيْنِ مُتَعامِدَيْنِ. الدائري الخامس وطريق الملك فهد

٣ 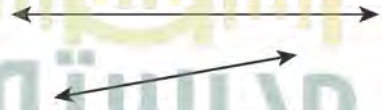

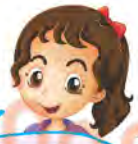

عَلْياءُ: الْمُسْتَقيمانِ في الشَّكْلِ الْمُقابِلِ غَيْرُ مُتَقاطِعَيْنِ.

هَلْ كَلامُ عَلْياءَ صَحيحٌ؟ فَسِّرْ إجابَتَكَ. كلا المستقيمان غير متوازيان وبالتالي فهما غير متقاطعان

٤ تَقْييمٌ ذاتِيٌّ باسْتِخْدامِ الْمِسْطَرَةِ، أُرْسُمْ مُسْتَقيمًا آخَرَ في كُلٍّ مِمّا يَلي لِتَحْصُلَ عَلى:

أ مُسْتَقيمانِ مُتَوازِيانِ.

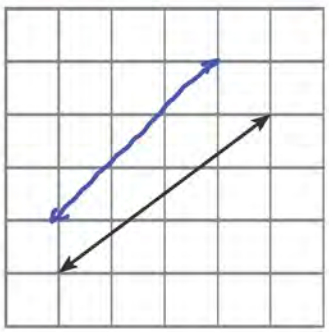

ب مُسْتَقيمانِ مُتَعامِدانِ.

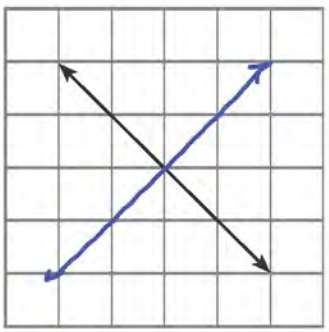

جـ مُسْتَقيمانِ مُتَقاطِعانِ وَغَيْرُ مُتَعامِدَيْنِ.

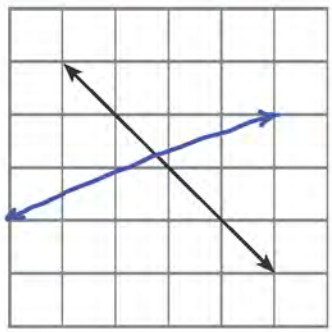

تم التحميل من
مدرستي
school-kw.com
www.school-kw.com

الدَّرْسُ ١٣ - ٤

# الْمُضَلَّعاتُ

## Polygons

**تَعَلَّمْ**

جَمَعَ جابِرٌ بَعْضَ الْمُجَسَّماتِ لَدَيْهِ، ثُمَّ قامَ بِرَسْمِ خَطٍّ حَوْلَ الْوَجْهِ الَّذي يَرْتَكِزُ عَلَيْهِ كُلُّ مُجَسَّمٍ. ما اسْمُ الشَّكْلِ الَّذي حَصَلَ عَلَيْهِ؟ وَكَمْ عَدَدُ أَضْلاعِهِ؟

| الْمُجَسَّمُ | 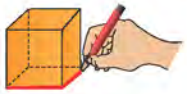 | 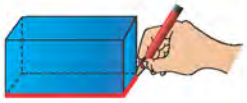 | 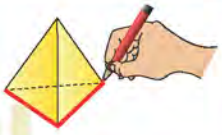 | 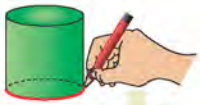 |
|---|---|---|---|---|
| الشَّكْلُ | 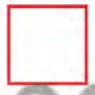 | 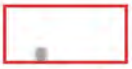 | 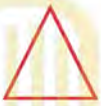 | 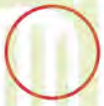 |
| اِسْمُ الشَّكْلِ | مُرَبَّعٌ | مُسْتَطيلٌ | مُثَلَّثٌ | دائِرَةٌ |
| عَدَدُ الْأَضْلاعِ | ٤ | ٤ | ٣ | ٠ |

الْمُضَلَّعُ هُوَ شَكْلٌ بَسيطٌ مُسْتَوٍ مُغْلَقٌ مُكَوَّنٌ مِنْ قِطَعٍ مُسْتَقيمَةٍ.

الْمُرَبَّعُ، الْمُسْتَطيلُ، الْمُثَلَّثُ تُسَمّى مُضَلَّعاتٍ، الدّائِرَةُ لَيْسَتْ مُضَلَّعًا.

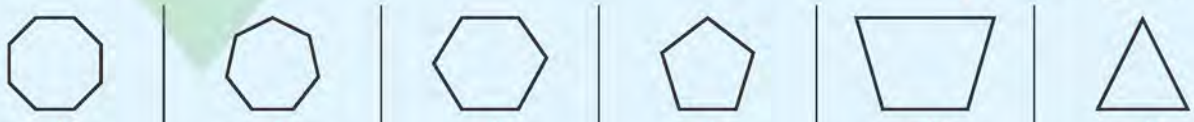

إِلَيْكَ بَعْضَ الْمُضَلَّعاتِ.

| ٣ أَضْلاعٍ | ٤ أَضْلاعٍ | ٥ أَضْلاعٍ | ٦ أَضْلاعٍ | ٧ أَضْلاعٍ | ٨ أَضْلاعٍ |
|---|---|---|---|---|---|
| مُثَلَّثٌ | رُباعِيٌّ | خُماسِيٌّ | سُداسِيٌّ | سُباعِيٌّ | ثُمانِيٌّ |

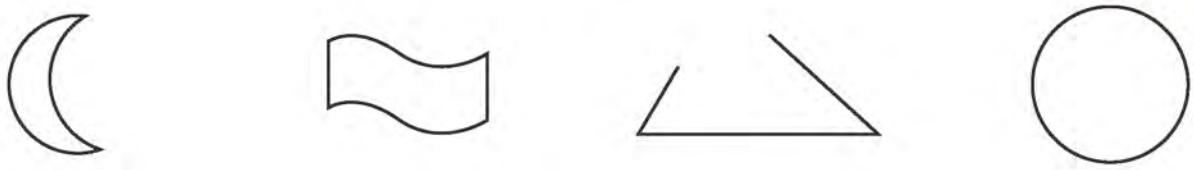

**تَعْبيرٌ شَفَهِيٌّ** هذِهِ بَعْضُ الْأَشْكالِ الْمُسْتَوِيَةِ، وَهِيَ لَيْسَتْ بِمُضَلَّعاتٍ. لِماذا؟ لانها غير مغلقة

تم التحميل من موقع مدرستي www.school-kw.com

تَمَرَّنْ

١ أُكْتُبِ اسْمَ كُلٍّ مِنَ الْمُضَلَّعاتِ الْمُحَدَّدَةِ لِلْأَشْكالِ التّالِيَةِ:

أ 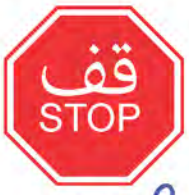


ثماني

ب 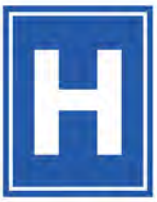


رباعي

ج 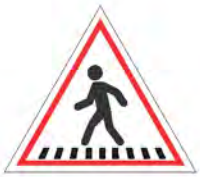

مثلث

٢ حَوِّطِ الشَّكْلَ الَّذي يُمَثِّلُ مُضَلَّعًا.

أ 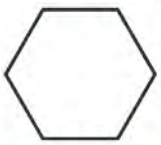

ب 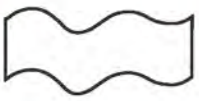

ج 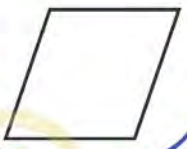

د 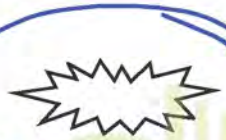

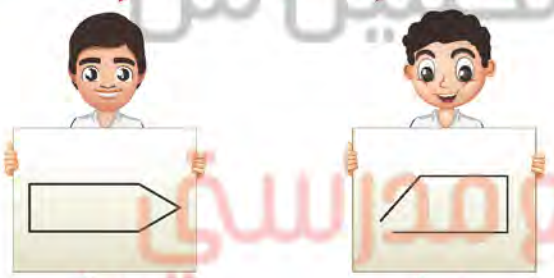

٣ طَلَبَ مُعَلِّمُ الرِّياضِيّاتِ مِنْ جاسِمٍ وَناصِرٍ رَسْمَ مُضَلَّعٍ، أَيُّهُما رَسْمُهُ صَحيحٌ؟ فَسِّرْ إجابَتَكَ.

ناصر لأن الشكل الذي رسمه مضلع

جاسِمٌ ناصِرٌ

٤ إذا رَسَمْتَ مُسْتَقيمًا يَقْسِمُ الْمُرَبَّعَ إلى قِسْمَيْنِ مُتَطابِقَيْنِ، فَماذا تُسَمّي كُلًّا مِنَ الْقِسْمَيْنِ؟
ما الْحُلولُ الْمُمْكِنَةُ؟

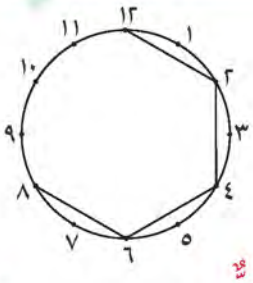

٥ اِخْتَرِ الْإِجابَةَ الصَّحيحَةَ بِوَضْعِ ✓.
أَكْمِلْ رَسْمَ الشَّكْلِ داخِلَ الدّائِرَةِ بِوَصْلِ النُّقْطَتَيْنِ ٨ ، ١٠
النُّقْطَتَيْنِ ١٠ ، ١٢ ، ما الشَّكْلُ الَّذي حَصَلْتَ عَلَيْهِ؟

دائِرَةٌ ○ سُداسِيٌّ ✓ خُماسِيٌّ ○ مُرَبَّعٌ ○

٦ سَمِّ الْمُضَلَّعاتِ الَّتي تُشَكِّلُها أَعْوادُ الْمَصّاصِ في الْهَرَمِ الَّذي صَنَعْتَهُ. (اُنْظُرْ إلى الصَّفْحَةِ ١٢٠)

مثلث ، رباعي

موقع مدرستي
school-kw.com
www.school-kw.com

الدَّرْسُ ١٣ - ٥

# خَواصُّ الْمُرَبَّعِ والْمُسْتَطيلِ

## Square and Rectangle Properties

### تَعَلَّمْ

لَدَيْكَ ٤ أعْوادٍ مُثَلَّجاتٍ لَها نَفْسُ الطّولِ. ثَبِّتْ كُلَّ عودَيْنِ مَعًا عِنْدَ الْأطْرافِ.

ما الْأشْكالُ الَّتي يُمْكِنُ تَكْوينُها إذا اسْتَخْدَمْتَ الْأعْوادَ الْأرْبَعَةَ؟

١

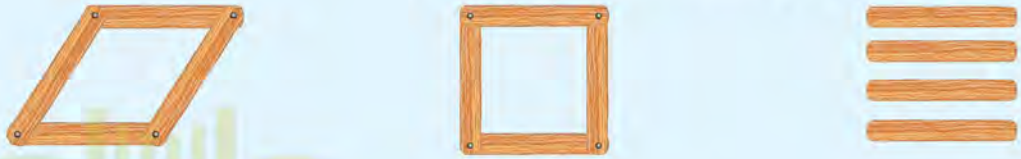

مُرَبَّعٌ — لَيْسَ بِمُرَبَّعٍ

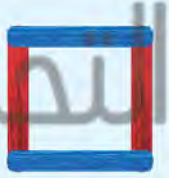

في الْمُرَبَّعِ كُلُّ ضِلْعَيْنِ مُتَقابِلَيْنِ مُتَوازِيانِ.

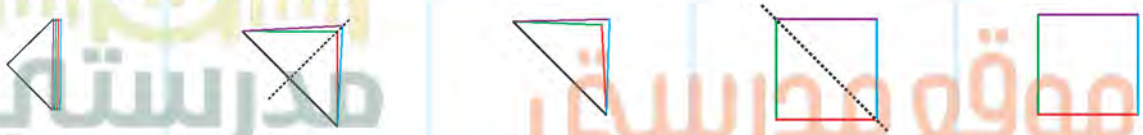

أحْضِرْ وَرَقَةً مُرَبَّعَةَ الشَّكْلِ، ثُمَّ لَوِّنْ كَما في الشَّكْلِ.

اِطْوِ الْوَرَقَةَ عِنْدَ الْخَطِّ الْمُنَقَّطِ. ماذا تُلاحِظُ؟

اِطْوِ الْوَرَقَةَ مَرَّةً أُخْرى كَما هُوَ مُوَضَّحٌ. ماذا تُلاحِظُ؟

أَضْلاعُ الْمُرَبَّعِ مُتَساوِيَةٌ في الطّولِ.

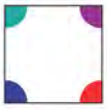

أحْضِرْ وَرَقَةً مُرَبَّعَةَ الشَّكْلِ، ثُمَّ لَوِّنْ كَما في الشَّكْلِ.

اِطْوِ عِنْدَ الْخَطِّ الْمُنَقَّطِ.

اِطْوِ مَرَّةً أُخْرى.

ماذا تُلاحِظُ؟

زَوايا الْمُرَبَّعِ مُتَساوِيَةُ الْقِياسِ.

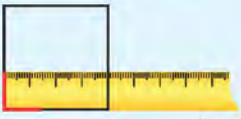

اِسْتَخْدِمِ الْمِسْطَرَةَ لِتُحَدِّدَ نَوْعَ كُلِّ زاوِيَةٍ في الْمُرَبَّعِ.

زاوِيَةٌ قائِمَةٌ

زَوايا الْمُرَبَّعِ قَوائِمُ.

تم التحميل من موقع مدرستي www.school-kw.com

٢ لَدَيْكَ ٤ أعْوادِ مُثَلَّجاتٍ كُلُّ عودَيْنِ لَهُما الطّولُ نَفْسُهُ. ثَبِّتْ كُلَّ عودَيْنِ مُخْتَلِفَي الطّولِ عِنْدَ الْأطْرافِ، ما الْأشْكالُ الَّتي يُمْكِنُ تَكْوينُها إذا اسْتَخْدَمْتَ الْأعْوادَ الْأرْبَعَةَ؟

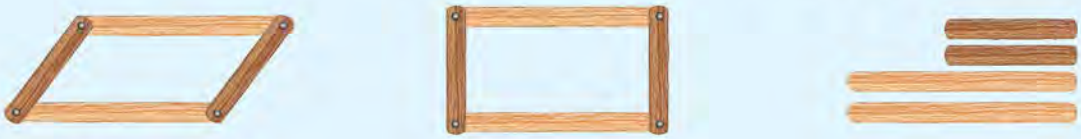

مُسْتَطيلٌ — لَيْسَ بِمُسْتَطيلٍ

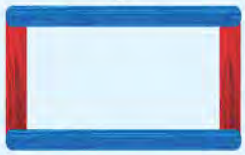


في الْمُسْتَطيلِ كُلُّ ضِلْعَيْنِ مُتَقابِلَيْنِ مُتَوازِيانِ.
الضِّلْعُ الْأطْوَلُ يُسَمّى الطّولَ، الضِّلْعُ الْأقْصَرُ يُسَمّى الْعَرْضَ.

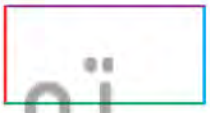

أحْضِرْ وَرَقَةً مُسْتَطيلَةَ الشَّكْلِ، ثُمَّ لَوِّنْ كَما في الشَّكْلِ.

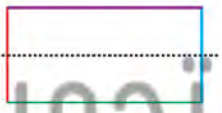

اِطْوِ الْوَرَقَةَ عِنْدَ الْخَطِّ الْمُنَقَّطِ.

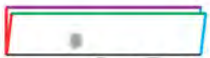

ماذا تُلاحِظُ؟

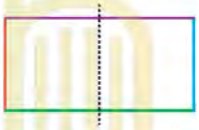

اِفْتَحِ الْوَرَقَةَ، ثُمَّ اطْوِها عِنْدَ الْخَطِّ الْمُنَقَّطِ.

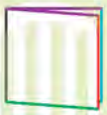

ماذا تُلاحِظُ؟

في الْمُسْتَطيلِ كُلُّ ضِلْعَيْنِ مُتَقابِلَيْنِ مُتَساوِيانِ في الطّولِ

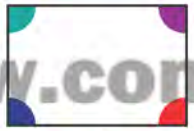

أحْضِرْ وَرَقَةً مُسْتَطيلَةَ الشَّكْلِ، ثُمَّ لَوِّنْ كَما في الشَّكْلِ.

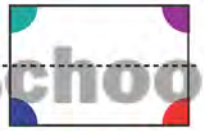

اِطْوِ عِنْدَ الْخَطِّ الْمُنَقَّطِ.

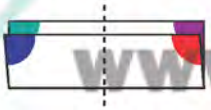

اِطْوِ مَرَّةً أُخْرى.

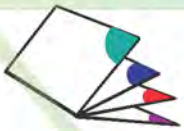

ماذا تُلاحِظُ؟

زَوايا الْمُسْتَطيلِ مُتَساوِيَةُ الْقِياسِ.

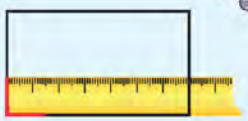

اِسْتَخْدِمِ الْمِسْطَرَةَ لِتُحَدِّدَ نَوْعَ كُلِّ زاوِيَةٍ في الْمُسْتَطيلِ.

← زاوِيَةٌ قائِمَةٌ

زَوايا الْمُسْتَطيلِ قَوائِمُ.

**تَعْبيرٌ شَفَهِيٌّ** ما أوْجُهُ الشَّبَهِ وَالِاخْتِلافِ بَيْنَ الْمُرَبَّعِ وَالْمُسْتَطيلِ؟

كِلاهُما لَدَيهِ ٤ زَوايا قائِمَة وكُل ضِلعَين مُتقابِلين مُتوازِيين ، لكِن المُربع لَدَيهِ ٤ أضلاع مُتساوِيَة الطول ، المُستَطيل كُل ضِلعَين مُتقابِلين مُتساوِيين

تم التحميل من موقع مدرستي school-kw.com
www.school-kw.com

تَمَرَّنْ

١ أُكْتُبِ اسْمَ كُلٍّ مِنَ الْمُضَلَّعاتِ الْمُحَدَّدَةِ بِاللَّوْنِ الْأَزْرَقِ لِلْأَشْكالِ التّالِيَةِ:

أ 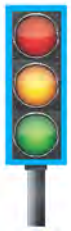
مستطيل

ب 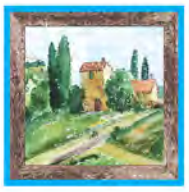
مربع

جـ 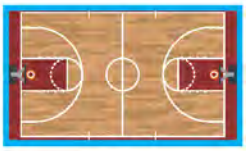
مستطيل

د 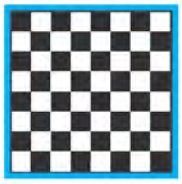
مربع

هـ 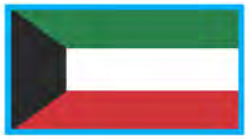
مستطيل

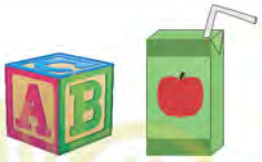

٢ ما الشَّكْلانِ اللَّذانِ حَصَلْتَ عَلَيْهِما عِنْدَما رَسَمْتَ خَطًّا حَوْلَ الْوَجْهِ الَّذي يَرْتَكِزُ عَلَيْهِ كُلٌّ مِنْهُما؟ مستطيل ، مربع

٣ أَكْمِلْ لِتَحْصُلَ عَلى عِبارَةٍ صَحيحَةٍ.

أ لِلْمُرَبَّعِ 4 زَوايا قائِمَةٍ.

ب كُلُّ ضِلْعَيْنِ مُتَقابِلَيْنِ في الْمُسْتَطيلِ متساويان في الطّولِ.

جـ أَطْوالُ أَضْلاعِ الْمُرَبَّعِ متساوية في الطّولِ.

د زَوايا الْمُسْتَطيلِ قوائم .

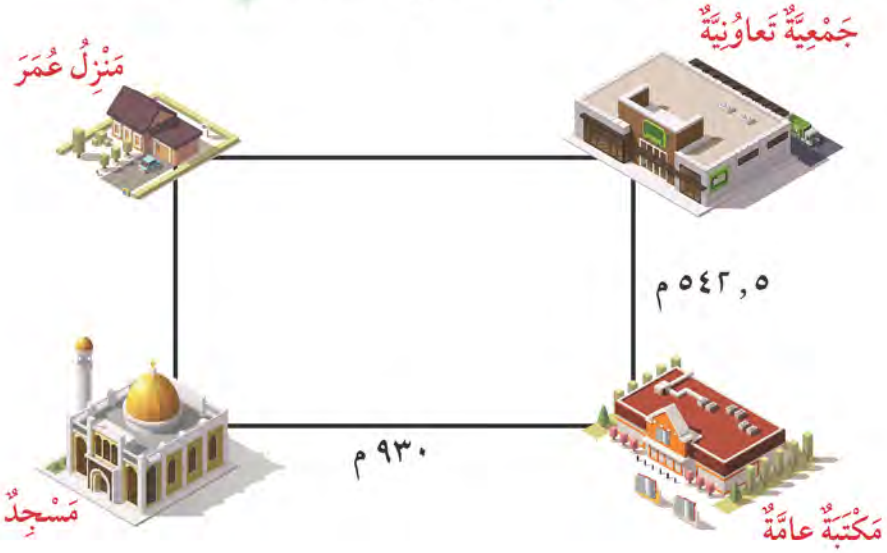

٤ يُوَضِّحُ الشَّكْلُ أَدْناهُ طَريقًا عَلى شَكْلِ مُسْتَطيلٍ، إذا خَرَجَ عُمَرُ مِنْ مَنْزِلِهِ إلى الْجَمْعِيَّةِ التَّعاوُنِيَّةِ، فَما الْمَسافَةُ الَّتي قَطَعَها؟ وَإذا خَرَجَ مِنْ مَنْزِلِهِ إلى الْمَسْجِدِ، فَما هِيَ الْمَسافَةُ الَّتي قَطَعَها؟

٩٣٠ م ، ٥٤٢,٥ م

تم التحميل من موقع مدرستي
مدرستي school-kw.com
www.school-kw.com

٥ صِفِ النَّمَطَ الَّذي اتَّبَعَهُ الْبَنّاؤونَ في رَصْفِ طَريقِ الْمُشاةِ. مستطيلان ثم ٤ مربعات

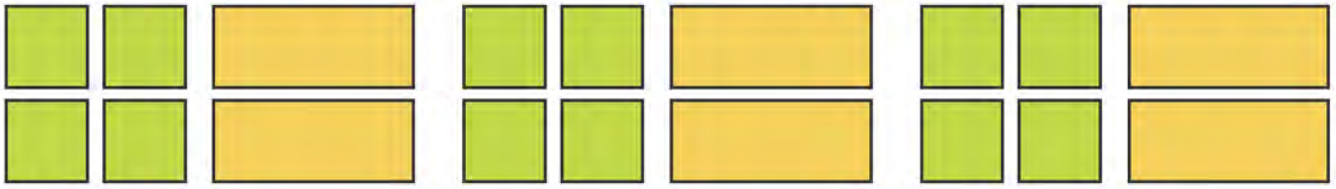

٦ الشَّكْلُ ١ الشَّكْلُ ٢ الشَّكْلُ ٣

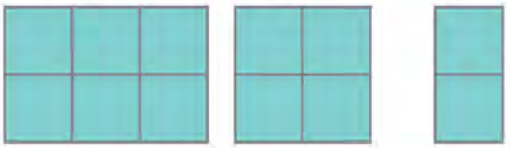

الشكل (٤)

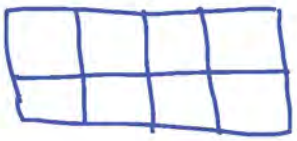

لاحِظِ النَّمَطَ ثُمَّ ارْسُمِ الشَّكْلَ ٤. كَمْ عَدَدُ الْوَحَداتِ الْمُرَبَّعَةِ في الشَّكْلِ ١٠ ؟ (بِدونِ رَسْمٍ)

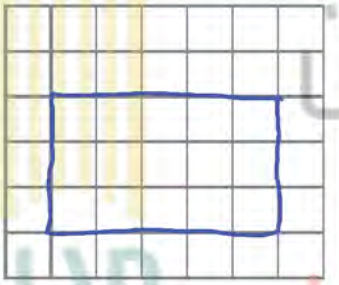

٧ اُرْسُمْ عَلى الشَّبَكَةِ مُسْتَطيلًا طولُهُ ٥ وَحَداتٍ وعَرْضُهُ ٣ وَحَداتٍ.

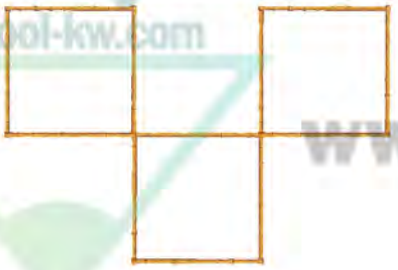

٨ أَحْضِرْ ١٢ عودًا، واصْنَعِ الشَّكْلَ الْمُوَضَّحَ.

حرِّكْ ٣ أعْوادٍ فَقَطْ لِتَحْصُلَ عَلى ٤ مُرَبَّعاتٍ لَها الْقِياسُ نَفْسُهُ (مُتَطابِقَةٌ).

اُرْسُمِ الشَّكْلَ بَعْدَ تَحْريكِ الْأَعْوادِ.

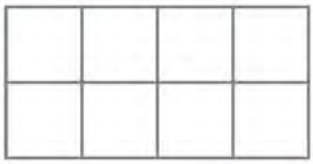

٩ كَمْ عَدَدُ الْمُرَبَّعاتِ في الشَّكْلِ الْمُجاوِرِ؟

١١ مربعاً

١٠ تَقْييمٌ ذاتِيٌّ ظَلِّلْ ✓ إذا كانَتِ الْعِبارَةُ صَحيحَةً، وَظَلِّلْ ✗ إذا كانَتِ الْعِبارَةُ خَطَأً.

أ زَوايا الْمُرَبَّعِ قَوائِمُ. ✓ ✗

ب أَضْلاعُ الْمُسْتَطيلِ مُتَساوِيَةٌ في الطّولِ. ✓ ✗

تم التحميل من موقع مدرستي school-kw.com www.school-kw.com

الدَّرْسُ ١٣ - ٦

# مُحيطُ الْمُرَبَّعِ والْمُسْتَطيلِ

## Perimeter of a Square and a Rectangle

**تَعَلَّمْ**

بِإمْكانِكَ أنْ تَسْتَخْدِمَ شَبَكَةَ مُرَبَّعاتٍ لِإيجادِ طولِ الْخَطِّ حَوْلَ شَكْلٍ ما.

طولُ الْخَطِّ حَوْلَ شَكْلٍ ما يُسَمّى **مُحيطَ** الشَّكْلِ، وَيُمْكِنُكَ إيجادُهُ بِإحْدى الطُّرُقِ:

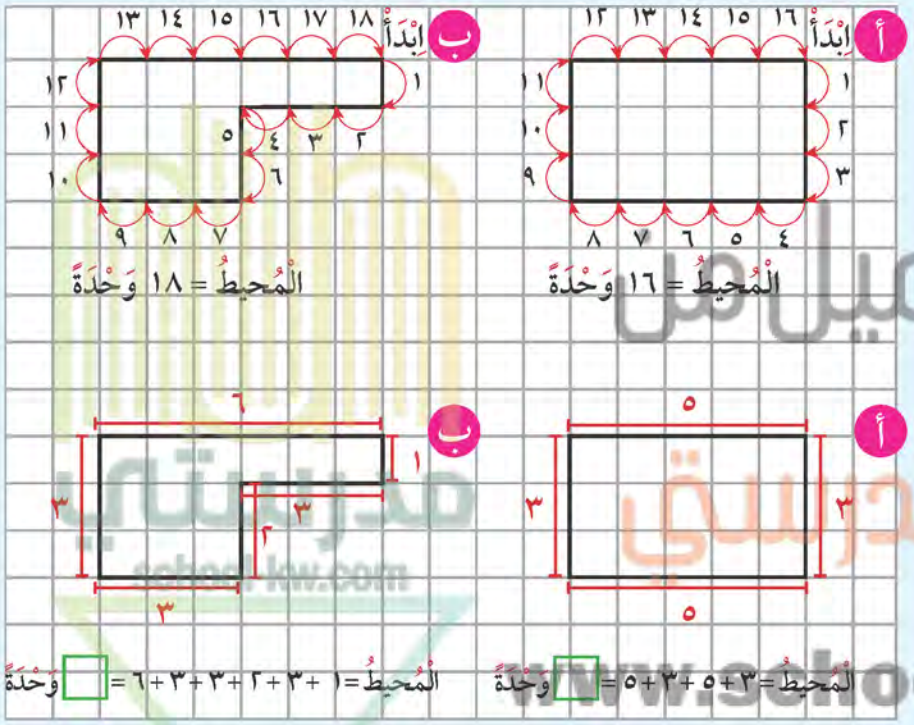

١ عُدَّ الْوَحَداتِ الَّتي تُحيطُ بِالشَّكْلِ.

٢ اِجْمَعْ أطْوالَ أضْلاعِ الشَّكْلِ.

ماذا تُلاحِظُ؟

مُحيطُ أيِّ مُضَلَّعٍ هُوَ مَجْموعُ أطْوالِ أضْلاعِهِ.

تم التحميل من موقع مدرستي
www.school-kw.com

**أُرْبُطْ**

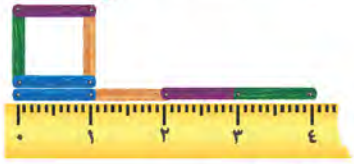

أ أوْجِدْ مُحيطَ الْمُرَبَّعِ.

مُحيطُ الْمُرَبَّعِ = ١ + ١ + ١ + ١

= ٤ × ١ = ٤ سم

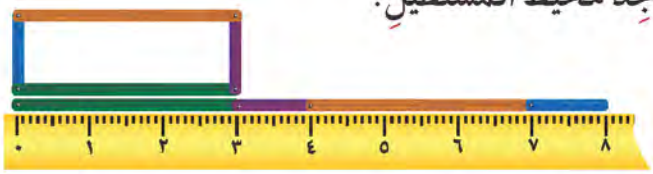

ب أوْجِدْ مُحيطَ الْمُسْتَطيلِ.

مُحيطُ الْمُسْتَطيلِ = ٣ + ١ + ٣ + ١

= ٢ × ٣ + ٢ × ١

= ٦ + ٢ = ٨ سم

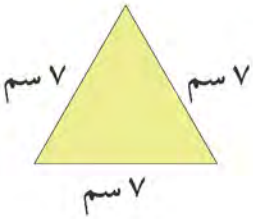

**تَعْبيرٌ شَفَهِيٌّ** هَلْ يُمْكِنُكَ إيجادُ مُحيطِ الْمُثَلَّثِ الْمَرْسومِ بِطَريقَتَيْنِ مُخْتَلِفَتَيْنِ؟ وَضِّحْ ذلِكَ. نعم بأستخدام الجمع المتكرر

٧ + ٧ + ٧ = ٢١ سم

**تَمَرَّنْ** ١ أوْجِدْ مُحيطَ الْأَشْكالِ التّالِيَةِ:

أ

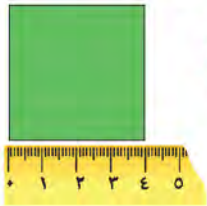

٤ × ٤ = ١٦ سم

ب

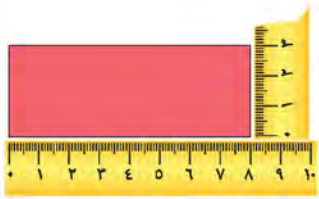

٢ × ٨ + ٢ × ٣ = ٢٢ سم

جـ

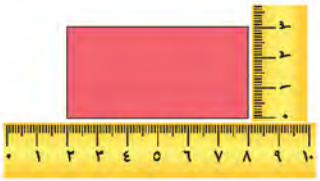

٢ × ٦ + ٢ × ٣ = ١٨ سم

د

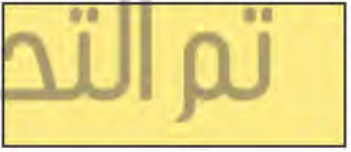


٢ × ١٢ + ٢ × ٥ = ٣٤ سم

هـ

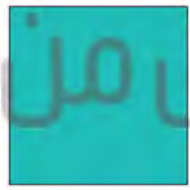


٤ × ٦ = ٢٤ سم

٢ أيُّ شَكْلٍ مِمّا يَلي يُمْكِنُ إيجادُ مُحيطِهِ؟ فَسِّرْ إجابَتَكَ.

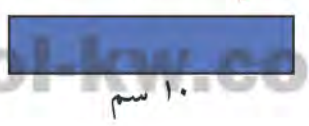


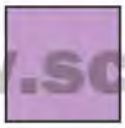


الشكل الثاني ، لان المربع اضلاعه متساوية في الطول

٣ زَيَّنَتْ سَلْوى إطارَ بِطاقَةِ مُعايَدَةٍ عَلى شَكْلِ مُسْتَطيلٍ طولُهُ ١٠ سم وَعَرْضُهُ ٦ سم بِخَيْطٍ ذَهَبِيٍّ. ما طولُ الْخَيْطِ الْمُسْتَخْدَمِ؟ ٢ × ١٠ + ٢ × ٦ = ٣٢ سم

٤ مُرَبَّعٌ مُحيطُهُ ٢٨ سم، فَما طولُ ضِلْعِهِ؟ ٢٨ ÷ ٤ = ٧ سم

٥ مَجْموعُ أطْوالِ أضْلاعِ الْمُسْتَطيلِ ٣٢ م. إذا كانَ عَرْضُ الْمُسْتَطيلِ ٥ م، فَما طولُهُ؟

٣٢ − (٢ × ٥) = ٣٢ − ١٠ = ٢٢ ، ٢٢ ÷ ٢ = ١١ ، طوله ١١ م

٦ أوْجِدْ مُحيطَ قاعِدَةِ الْهَرَمِ الَّذي صَنَعْتَهُ بِالسّنتيمترِ. (اُنْظُرْ إلى الصَّفْحَةِ ١٢٠)

تم التحميل من موقع مدرستي school-kw.com www.school-kw.com

الدَّرْسُ ١٣-٧

# قِياسُ وَمُقارَنَةُ مِساحَةِ أَسْطُحٍ مُسْتَوِيَةٍ

# Measure and Compare the Area of Plane Surfaces

## تَعَلَّمْ

كَمْ عَدَدُ الْبَلاطاتِ الَّتي يَحْتاجُ إِلَيْها طَلالٌ لِتَغْطِيَةِ سَطْحِ أَرْضِيَّةِ الْغُرْفَةِ في مَنْزِلِهِ الْجَديدِ؟

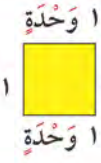

**الْوَحْدَةُ الْمُرَبَّعَةُ** هِيَ مُرَبَّعٌ طولُ ضِلْعِهِ ١ وَحْدَةٍ.

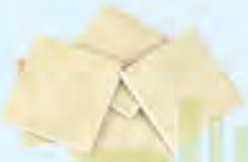

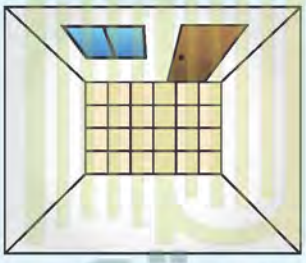

إِنَّ مِساحَةَ (م) مِنْطَقَةٍ ما، هِيَ عَدَدُ الْوَحَداتِ الْمُرَبَّعَةِ اللّازِمَةِ لِتَغْطِيَتِها.

إِذًا، اِحْتاجَ طَلالٌ إِلى ٢٤ بَلاطَةً لِتَغْطِيَةِ سَطْحِ أَرْضِيَّةِ الْغُرْفَةِ.

وَبِالتّالي، يُمْكِنُ الْقَوْلُ إِنَّ مِساحَةَ سَطْحِ أَرْضِيَّةِ الْغُرْفَةِ ٢٤ وَحْدَةً مُرَبَّعَةً.

## لاحِظْ

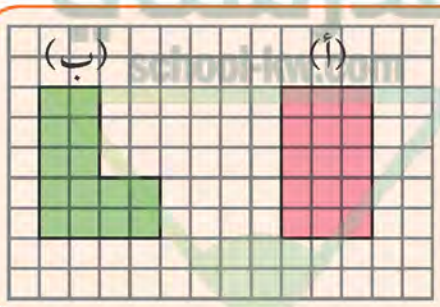


مِساحَةُ الشَّكْلِ (أ) ١٥ وَحْدَةً مُرَبَّعَةً.

مِساحَةُ الشَّكْلِ (ب) ١٤ وَحْدَةً مُرَبَّعَةً.

أَيُّ الشَّكْلَيْنِ أَكْبَرُ مِساحَةً؟ أ

## تَمَرَّنْ

١ اُكْتُبْ مِساحَةَ كُلِّ مِنْطَقَةٍ بِالْوَحَداتِ الْمُرَبَّعَةِ:

أ

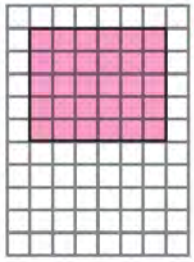

٣٠ وحدة مربعة

ب

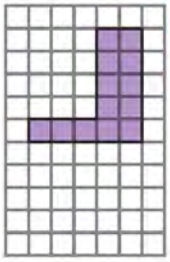

١٣ وحدة مربعة

جـ

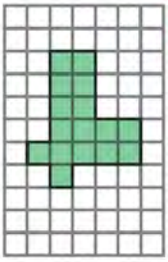

١٦ وحدة مربعة

د

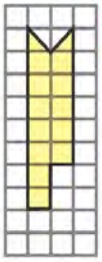

١٣ وحدة مربعة

هـ

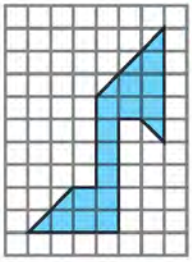

١٧ وحدة مربعة

www.school-kw.com

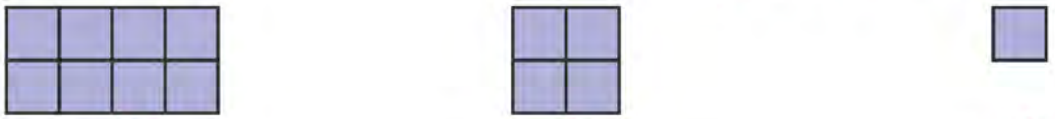

٢ اِسْتَعِنْ بِالْأَشْكالِ التّالِيَةِ لِلْإجابَةِ عَنِ الْأَسْئِلَةِ التّالِيَةِ:

شَكْلُ (١) شَكْلُ (٢) شَكْلُ (٣)

أ كَمْ مِنْطَقَةً مُرَبَّعَةً مِنَ الشَّكْلِ (١) تَحْتاجُ لِتَغْطِيَةِ الْمِنْطَقَةِ في الشَّكْلِ (٢)؟ ٤

ب كَمْ مِنْطَقَةً مُرَبَّعَةً مِنَ الشَّكْلِ (٢) تَحْتاجُ لِتَغْطِيَةِ الْمِنْطَقَةِ في الشَّكْلِ (٣)؟ ٢

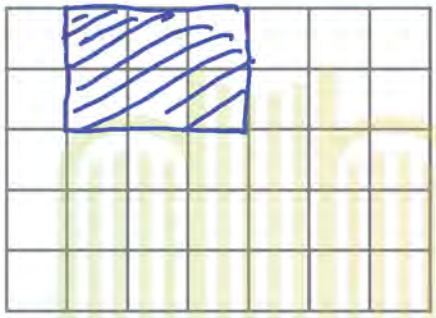

٣ بِاسْتِخْدامِ الشَّبَكَةِ، ظَلِّلْ مِنْطَقَةً مِساحَتُها ٦ وَحَداتٍ مُرَبَّعَةٍ.
أَعْطِ حَلَّيْنِ مُخْتَلِفَيْنِ.

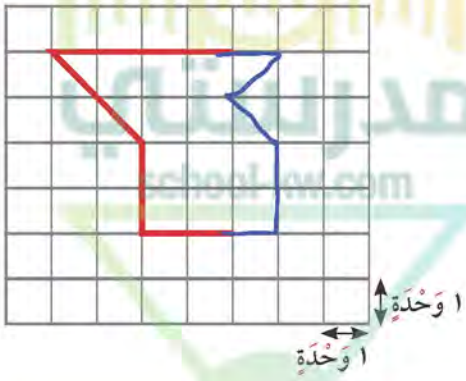

٤ الْمُرَبَّعاتُ في الشَّبَكَةِ مِساحَةُ كُلٍّ مِنْها ١ وَحْدَةٍ مُرَبَّعَةٍ.
أُرْسُمْ خُطوطًا لِإكْمالِ الشَّكْلِ بِحَيْثُ
تَبْلُغُ مِساحَتُهُ ١٣ وَحْدَةً مُرَبَّعَةً.

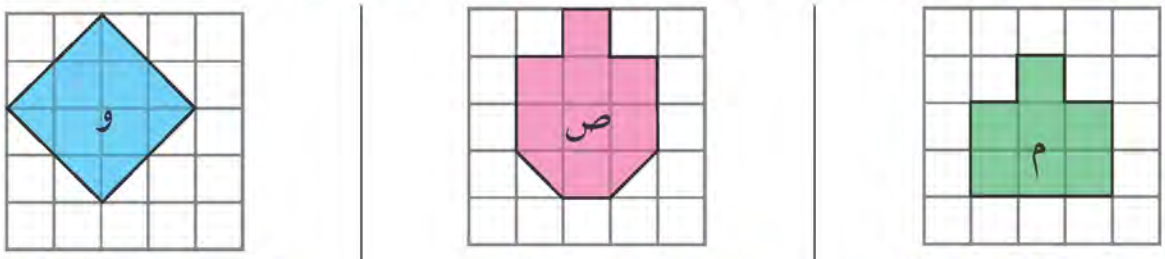

٥ تَقْييمٌ ذاتِيٌّ أَوْجِدْ مِساحَةَ كُلِّ الْمَناطِقِ التّالِيَةِ بِالْوَحَداتِ الْمُرَبَّعَةِ:

٧ وحدات مربعة ٩ وحدات مربعة ٨ وحدات مربعة

رَتِّبِ الْمَناطِقَ مِنَ الْأَكْبَرِ مِساحَةً إِلى الْأَصْغَرِ مِساحَةً لِتَحْصُلَ عَلى رُكْنٍ مِنْ أَرْكانِ الْإِسْلامِ، فَما هُوَ؟ صوم

تم التحميل من
مدرستي الكويتية
www.school-kw.com

الدَّرْسُ ١٣-٨

# مِساحَةُ الْمِنْطَقَةِ الْمُسْتَطيلَةِ والْمِنْطَقَةِ الْمُرَبَّعَةِ

## Area of Rectangle and Square

**تَعَلَّمْ** تَعَلَّمْتُ مِمّا سَبَقَ أنَّ مِساحَةَ مِنْطَقَةٍ ما هِيَ عَدَدُ الْوَحَداتِ الْمُرَبَّعَةِ اللّازِمَةِ لِتَغْطِيَتِها.

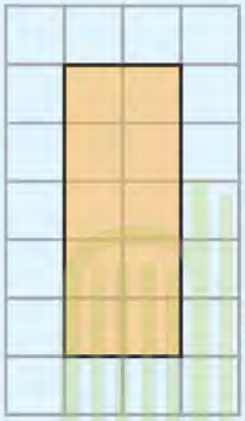

أُحْسُبْ مِساحَةَ الْمَناطِقِ التّالِيَةِ

### أ مِساحَةُ الْمِنْطَقَةِ الْمُسْتَطيلَةِ

= ٢ وَحْدَةٍ مُرَبَّعَةٍ + ٢ وَحْدَةٍ مُرَبَّعَةٍ + ٢ وَحْدَةٍ مُرَبَّعَةٍ + ٢ وَحْدَةٍ مُرَبَّعَةٍ + ٢ وَحْدَةٍ مُرَبَّعَةٍ

= ٥ × ٢ وَحْدَةٍ مُرَبَّعَةٍ = ١٠ وَحَداتٍ مُرَبَّعَةٍ

لاحِظْ طولَ الْمُسْتَطيلِ (ل) = ٥ وَحَداتٍ ، عَرْضُ الْمُسْتَطيلِ (ض) = ٢ وَحْدَةٍ

فَتكونُ مِساحَةُ الْمِنْطَقَةِ الْمُسْتَطيلَةِ (م) = ٥ وَحَداتٍ × ٢ وَحْدَةٍ = ١٠ وَحَداتٍ مُرَبَّعَةٍ

مِساحَةُ الْمِنْطَقَةِ الْمُسْتَطيلَةِ = الطّولَ × الْعَرْضِ

م = ل × ض

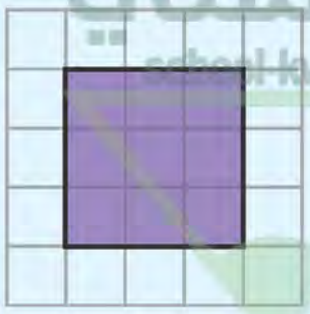

### ب مِساحَةُ الْمِنْطَقَةِ الْمُرَبَّعَةِ

= ٣ وَحَداتٍ مُرَبَّعَةٍ + ٣ وَحَداتٍ مُرَبَّعَةٍ + ٣ وَحَداتٍ مُرَبَّعَةٍ

= ٣ × ٣ وَحَداتٍ مُرَبَّعَةٍ = ٩ وَحَداتٍ مُرَبَّعَةٍ

لاحِظْ طولَ ضِلْعِ الْمُرَبَّعِ (ل) = ٣ وَحَداتٍ

فَتكونُ مِساحَةُ الْمِنْطَقَةِ الْمُرَبَّعَةِ (م) = ٣ وَحَداتٍ × ٣ وَحَداتٍ = ٩ وَحَداتٍ مُرَبَّعَةٍ.

مِساحَةُ الْمِنْطَقَةِ الْمُرَبَّعَةِ = طولَ الضِّلْعِ × نَفْسِهِ

م = ل × ل

**أُرْبُطْ** تُسْتَخْدَمُ الْوَحَداتُ الْمُرَبَّعَةُ لِقِياسِ الْمِساحَةِ. مِثالٌ عَلى ذلِكَ:

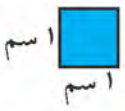

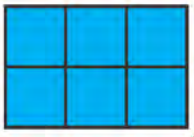

سنتيمترٌ مُرَبَّعٌ

الْمِساحَةُ = ٦ سنتيمتراتٍ مُرَبَّعَةٍ

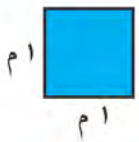

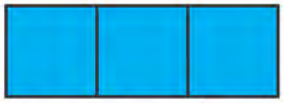

مترٌ مُرَبَّعٌ

الْمِساحَةُ = ٣ أمتارٍ مُرَبَّعَةٍ

تم التحميل من موقع مدرستي
www.school-kw.com

**تَعْبيرٌ شَفَهِيٌّ** في الْمَدْرَسَةِ مَناطِقُ تُقاسُ مِساحَتُها بِالسّنتيمترِ الْمُرَبَّعِ وَمَناطِقُ أُخْرى تُقاسُ مِساحَتُها بِالْمترِ الْمُرَبَّعِ. اُذْكُرْ مِثالًا لِكُلٍّ مِنْها. بالسنتيمتر المربع : الكتاب ، الطاولة
بالمتر : غرفة الفصل ، السبورة

**تَمَرَّنْ** ١ اُكْتُبِ اسْمَ كُلِّ شَكْلٍ، ثُمَّ احْسُبْ مِساحَتَهُ بِالْوَحداتِ الْمُرَبَّعَةِ.

أ

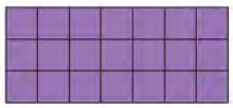

اِسْمُ الشَّكْلِ منطقة مستطيلة
م = ٢١ وحدة مربعة

ب

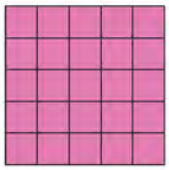

اِسْمُ الشَّكْلِ منطقة مربعة
م = ٢٥ وحدة مربعة

جـ

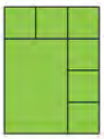

اِسْمُ الشَّكْلِ منطقة مستطيلة
م = ١٢ وحدة مربعة

٢ أَوْجِدْ مِساحَةَ كُلِّ شَكْلٍ.

أ

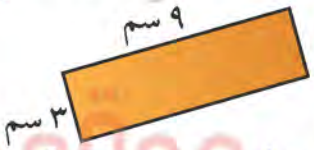


٩ × ٣ = ٢٧ سم²

ب

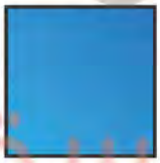


٦ × ٦ = ٣٦ سم²

جـ

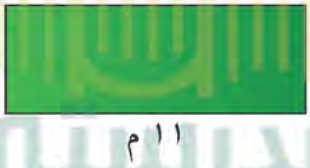


١١ × ٤ = ٤٤ م²

٣ اُحْسُبْ مِساحَةَ أَرْضِ حَديقَةٍ عَلى شَكْلِ مِنْطَقَةٍ مُسْتَطيلَةٍ طولُها ٢٠ مترًا وَعَرْضُها ١٤ مترًا.
٢٠ × ١٤ = ٢٨٠ متر مربع

٤ يُريدُ عيسى طِلاءَ حائِطٍ عَلى شَكْلِ مِنْطَقَةٍ مُرَبَّعَةٍ طولُ ضِلْعِها ٤ أمتارٍ. إذا كانَتْ تَكْلِفَةُ طِلاءِ الْمترِ الْمُرَبَّعِ الْواحِدِ ٩ دَنانيرَ، فَما تَكْلِفَةُ طِلاءِ الْحائِطِ؟ ٤ × ٤ × ٩ = ١٤٤ دينار

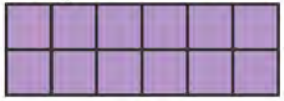

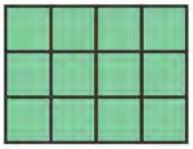

٥ أَوْجِدْ مُحيطَ وَمِساحَةَ كُلٍّ مِنَ الشَّكْلَيْنِ. ماذا تُلاحِظُ؟ الشكلان لهما المساحة نفسها ولكن محيطها مختلف

الْمُحيطُ = ٦ × ٢ + ٢ × ٢ = ١٦ وحدة
الْمُحيطُ = ٤ × ٢ + ٣ × ٢ = ١٤ وحدة
الْمِساحَةُ = ٦ × ٢ = ١٢ وحدة مربعة
الْمِساحَةُ = ٣ × ٤ = ١٢ وحدة مربعة

٦ أَوْجِدْ مِساحَةَ قاعِدَةِ الْهَرَمِ الَّذي صَنَعْتَهُ بِالسّنتيمترِ الْمُرَبَّعِ. (اُنْظُرْ إلى الصَّفْحَةِ ١٢٠)

تم التحميل من موقع مدرستي school-kw.com www.school-kw.com

الدَّرْسُ ١٣ - ٩

# اِسْتِكْشافُ الْحَجْمِ

## Exploring Volume

**تَعَلَّمْ**

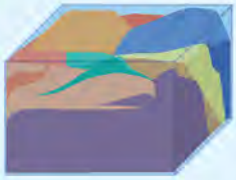

تَعْمَلُ فاطِمَةُ أَعْمالًا فَنِّيَّةً عَنْ طَرِيقِ مَلْءِ صُنْدوقٍ بلاستيكيٍّ شَفّافٍ بِالرَّمْلِ الْمُلَوَّنِ. كَمِّيَّةُ الرَّمْلِ الَّتي اسْتَعْمَلَتْها فاطِمَةُ لِمَلْءِ الصُّنْدوقِ تَدُلُّ عَلى **حَجْمِ** ذلِكَ الصُّنْدوقِ.

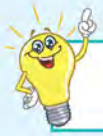

**الْحَجْمُ** هُوَ مِقْدارُ الْحَيِّزِ الَّذي يَشْغَلُهُ الْجِسْمُ.

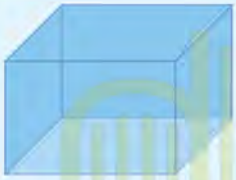

يُقاسُ حَجْمُ الْمُجَسَّمِ بِـ ▢ وَتُسَمّى وَحْدَةً مُكَعَّبَةً.

إِلَيْكَ إِحْدى الطُّرُقِ لِاسْتِكْشافِ الْحَجْمِ:

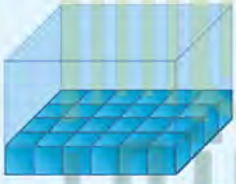

١ اِسْتَخْدِمْ صُنْدوقًا شَفّافًا والْوَحْدَةَ الْمُكَعَّبَةَ ▢.

٢ ضَعْ ▢ داخِلَ الصُّنْدوقِ الشَّفّافِ عَلى شَكْلِ طَبَقاتٍ.

٣ أَكْمِلْ حَتّى يَمْتَلِئَ الصُّنْدوقُ.

٤ عُدَّ الْوَحَداتِ الْمُكَعَّبَةَ الَّتي مَلَأَتِ الصُّنْدوقَ.

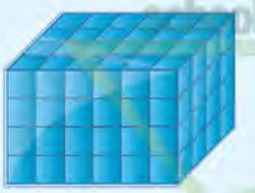

عَدَدُ الْوَحَداتِ الْمُكَعَّبَةِ الَّتي مَلَأَتِ الصُّنْدوقَ تَدُلُّ عَلى حَجْمِهِ.

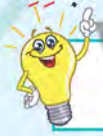

يُقاسُ **حَجْمُ** مُجَسَّمٍ ما بِعَدَدِ الْوَحَداتِ الْمُكَعَّبَةِ الَّتي يَحْوِيها.

www.school-kw.com

**أُرْبُطْ** أَحْسُبْ حَجْمَ كُلِّ مُجَسَّمٍ.

أ

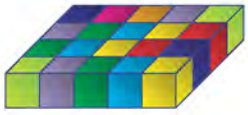

حَجْمُ الْمُجَسَّمِ = ٢٠ وَحْدَةً مُكَعَّبَةً

ب

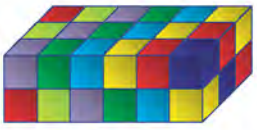

عَدَدُ الْوَحَداتِ الْمُكَعَّبَةِ لِلطَّبَقَةِ الْعُلْيا = ١٨

عَدَدُ الطَّبَقاتِ = ٢

حَجْمُ الْمُجَسَّمِ = ١٨ + ١٨ = ٢ × ١٨

= ٣٦ وَحْدَةً مُكَعَّبَةً

جـ

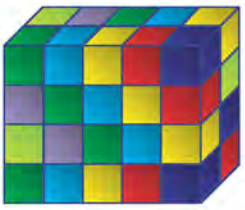

عَدَدُ الْوَحَداتِ الْمُكَعَّبَةِ لِلطَّبَقَةِ الْعُلْيا = ١٠

عَدَدُ الطَّبَقاتِ = ٤

حَجْمُ الْمُجَسَّمِ = ٤ × ١٠

= ٤٠ وَحْدَةً مُكَعَّبَةً

**تَعْبيرٌ شَفَهِيٌّ** هَلْ تَصْلُحُ ■ وَحْدَةٌ مُرَبَّعَةٌ لِقِياسِ حَجْمِ مُجَسَّمٍ ما؟ فَسِّرْ إجابَتَكَ.

كلا نحتاج الى وحدات مكعبة لقياس حجم جسم ما

**تَمَرَّنْ**

١ اِسْتَخْدِمِ الْوَحَداتِ الْمُكَعَّبَةَ لِصُنْعِ الْمُجَسَّماتِ التّالِيَةِ، ثُمَّ أَوْجِدْ حَجْمَها.

أ 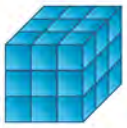

٢٧ وحدة مربعة

ب 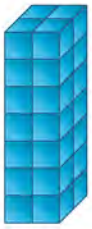

٢٨ وحدة مربعة

جـ 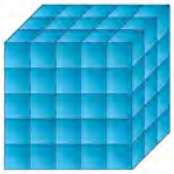

٧٥ وحدة مربعة

٢ أَوْجِدْ حَجْمَ كُلِّ مُجَسَّمٍ.

أ 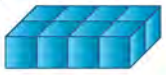

٨ وحدات مربعة

ب 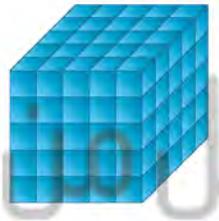

١٢٥ وحدات مربعة

جـ 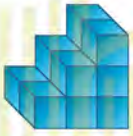

١٢ وحدة مربعة

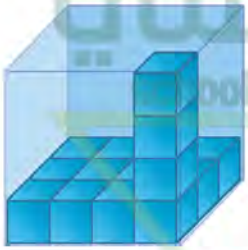

٣ أَكْمِلْ لِإيجادِ حَجْمِ الْمُجَسَّمِ:

أ عَدَدُ الْمُكَعَّباتِ في الطَّبَقَةِ السُّفْلِيَّةِ = ١٢ وَحْدَةً مُكَعَّبَةً

ب عَدَدُ الطَّبَقاتِ = ٤ طَبَقاتٍ

جـ حَجْمُ الْمُجَسَّمِ = ٤ × ١٢ = ٤٨ وَحْدَةً مُكَعَّبَةً

٤ مُجَسَّمٌ حَجْمُهُ ٥٦ وَحْدَةً مُكَعَّبَةً في كُلِّ طَبَقَةٍ ٨ وَحَداتٍ مُكَعَّبَةٍ. كَمْ عَدَدُ طَبَقاتِ الْمُجَسَّمِ؟

٥٦ ÷ ٨ = ٧ وحدات مربعة في كل طبقة

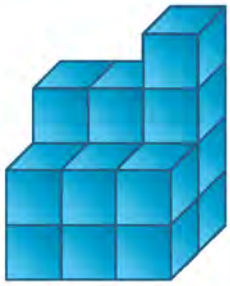

٥ اِخْتَرِ الْإجابَةَ الصَّحيحَةَ بِوَضْعِ ✓.

حَجْمُ الْمُجَسَّمِ الْمَرْسومِ بِالْوَحَداتِ الْمُكَعَّبَةِ يُساوي

١٢ ○ ١٦ ✓ ١٩ ○ ٢٤ ○

٦ **تَقْييمٌ ذاتِيٌّ** مُجَسَّمٌ مُكَوَّنٌ مِنْ ٥ طَبَقاتٍ، في كُلِّ طَبَقَةٍ ٤ وَحَداتٍ مُكَعَّبَةٍ. ما حَجْمُهُ؟

٥ × ٤ = ٢٠ وحدة مربعة

تم التحميل من مدرستي الكويتية www.school-kw.com

# التَّطابُقُ والتَّناظُرُ

# Congruence and Symmetry

تَعَلَّمْ

## التَّطابُقُ

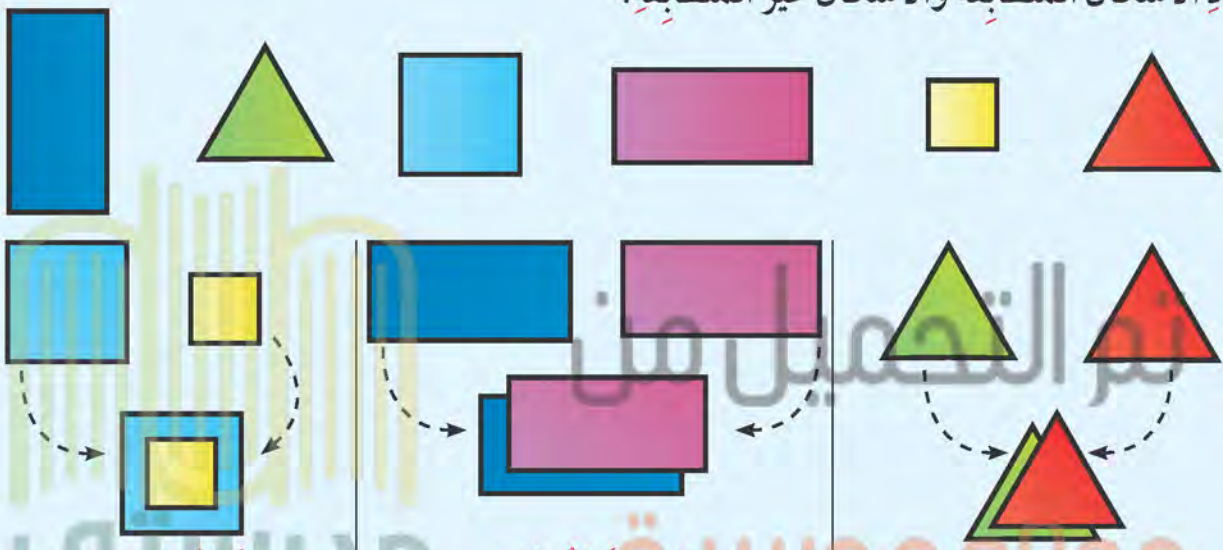

حَدِّدِ الْأَشْكالَ الْمُتَطابِقَةَ والْأَشْكالَ غَيْرَ الْمُتَطابِقَةِ.

لَهُما الشَّكْلُ نَفْسُهُ والْقِياساتُ نَفْسُها
مُتَطابِقانِ

لَهُما الشَّكْلُ نَفْسُهُ والْقِياساتُ نَفْسُها
مُتَطابِقانِ

لَهُما الشَّكْلُ نَفْسُهُ، وَلكِنْ لَيْسَ لَهُما الْقِياساتُ نَفْسُها
غَيْرُ مُتَطابِقَيْنِ

تم التحميل من موقع مدرستي الكويتية www.school-kw.com

## التَّناظُرُ

أَحْضِرْ وَرَقَةً واطْوِها كَما في الصّورَةِ.

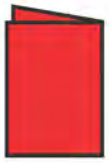

أُرْسُمْ شَكْلًا كَما في الصّورَةِ.

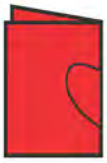

قُصَّ الشَّكْلَ الَّذي رَسَمْتَهُ.

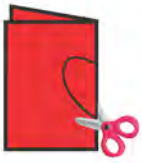

اِفْتَحِ الشَّكْلَ، وارْسُمْ خَطًّا في الْوَسَطِ عِنْدَ خَطِّ الطَّيِّ.

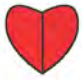

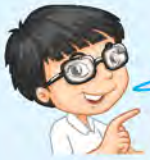

ماذا تُلاحِظُ؟

أُلاحِظُ أَنَّ الْخَطَّ الَّذي رَسَمْتُهُ قَسَّمَ الشَّكْلَ إلى نِصْفَيْنِ مُتَطابِقَيْنِ.

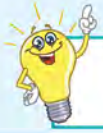

يُسَمّى هذا الْخَطُّ **خَطَّ التَّناظُرِ**.

**خَطُّ التَّناظُرِ** هُوَ الْخَطُّ الَّذي يُمْكِنُ طَيُّ الشَّكْلِ حَوْلَهُ بِحَيْثُ يَنْطَبِقُ النِّصْفانِ انْطِباقًا تامًّا.

## أُرْبُطْ

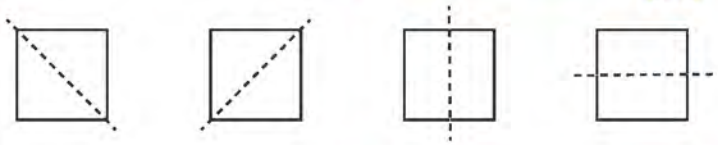

١ اِطْوِ الْمُرَبَّعَ عِنْدَ الْخَطِّ الْمَرْسومِ.

لِلْمُرَبَّعِ ٤ خُطوطِ تَناظُرٍ.

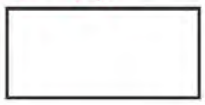

٢ قُمْ بِطَيِّ الْمُسْتَطيلِ بِطُرُقٍ مُخْتَلِفَةٍ.

عَدَدُ خُطوطِ التَّناظُرِ لِلْمُسْتَطيلِ ٢.

## لاحِظْ

أُكْتُبْ عَدَدَ خُطوطِ التَّناظُرِ لِكُلِّ شَكْلٍ.

أ 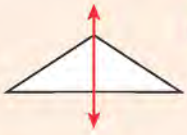 ١

ب 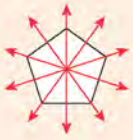 ٥

جـ 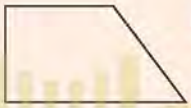 صفر

بَعْضُ الْأَشْكالِ لَها خَطُّ تَناظُرٍ واحِدٌ أَوْ أَكْثَرُ، وَبَعْضُ الْأَشْكالِ لَيْسَ لَها خَطُّ تَناظُرٍ.

## تَمَرَّنْ

١ أُكْتُبْ (مُتَطابِقانِ أَوْ غَيْرُ مُتَطابِقَيْنِ).

أ 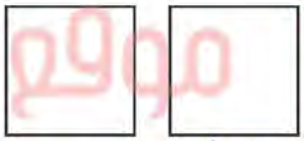

مُتَطابِقان

ب 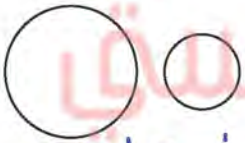

غير مُتَطابِقان

جـ 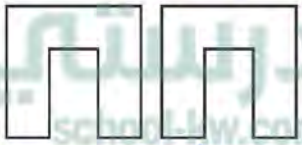

مُتَطابِقان

٢ أَكْمِلْ رَسْمَ الشَّكْلِ حَيْثُ الْخَطُّ الْمَرْسومُ هُوَ خَطُّ التَّناظُرِ.

أ 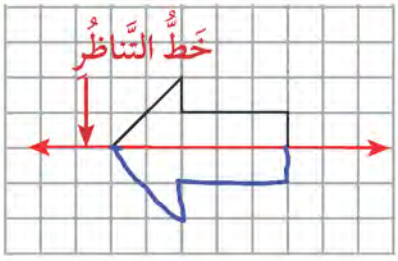


ب 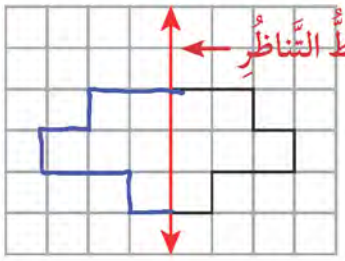


جـ 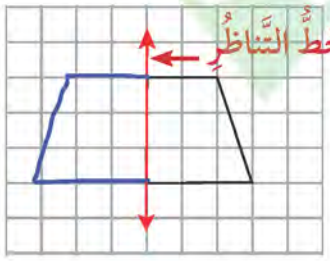


٣ تَقْييمٌ ذاتِيٌّ أُرْسُمْ خُطوطَ التَّناظُرِ لِلْأَشْكالِ التّالِيَةِ (إِنْ أَمْكَنَ):

أ 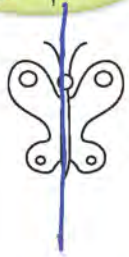

ب 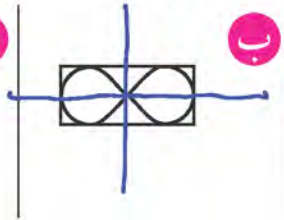

جـ F

لا يوجد

د E

هـ 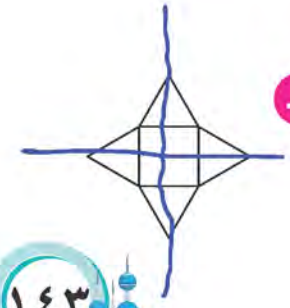

تم التحميل من موقع مدرستي www.school-kw.com

الدَّرْسُ ١٣-١١

# حَرَكَةُ الْأَشْكالِ

## Movement of Shapes

**تَعَلَّمْ** يُمْكِنُ تَحْريكُ الْأَشْكالِ الْمُسْتَوِيَةِ بِطُرُقٍ مُخْتَلِفَةٍ.

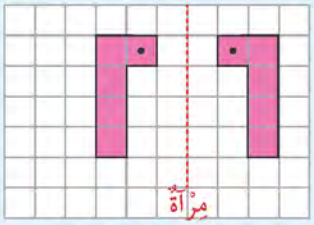


اِنْعِكاسٌ

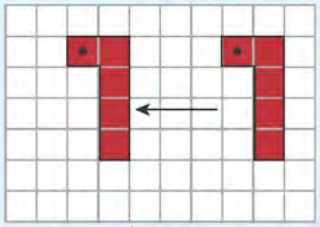

إزاحَةٌ

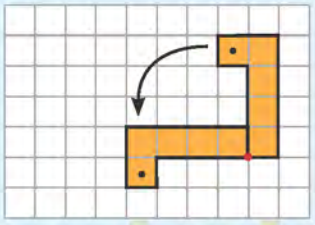

دَوَرانٌ

١ اِخْتَرْ واحِدَةً مِنَ الشَّكْلَيْنِ.

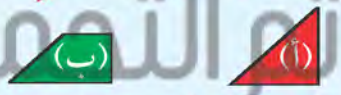


٢ اِنْسَخِ الْمُضَلَّعَ عَلى شَبَكَةِ مُرَبَّعاتٍ.

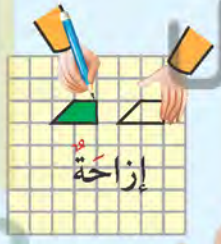

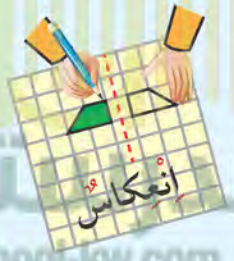

٣ قُمْ بِالْإزاحَةِ وانْسَخِ الْمُضَلَّعَ ثانِيَةً،
ثُمَّ اكْتُبِ اسْمَ الْحَرَكَةِ الَّتي قُمْتَ بِها.

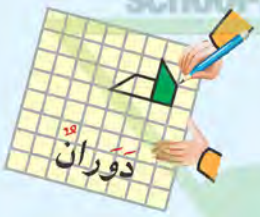

٤ اِنْسَخِ الْمُضَلَّعَ عَلى شَبَكَةِ مُرَبَّعاتٍ أُخْرى.
قُمْ بِالاِنْعِكاسِ وانْسَخِ الْمُضَلَّعَ ثانِيَةً، ثُمَّ اكْتُبِ اسْمَ الْحَرَكَةِ.

٥ كَرِّرِ الْعَمَلَ نَفْسَهُ في ٢ ، ٣ وَلكِنْ بِالْقِيامِ بِعَمَلِيَّةِ دَوَرانٍ.

أ يُمْكِنُ عَكْسُ الشَّكْلِ بِطُرُقٍ مُخْتَلِفَةٍ.

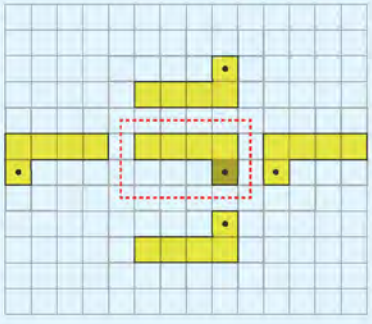

ب يُمْكِنُ إزاحَةُ الشَّكْلِ بِطُرُقٍ مُخْتَلِفَةٍ.

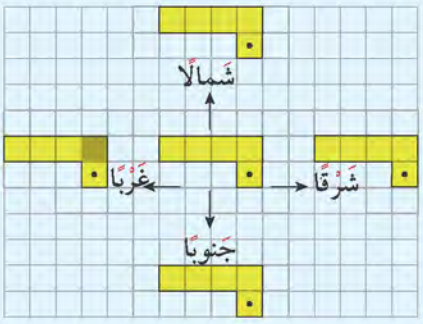


جـ يُمْكِنُ تَدْويرُ الشَّكْلِ بِطُرُقٍ مُخْتَلِفَةٍ حَوْلَ النُّقْطَةِ الْحَمْراءِ.

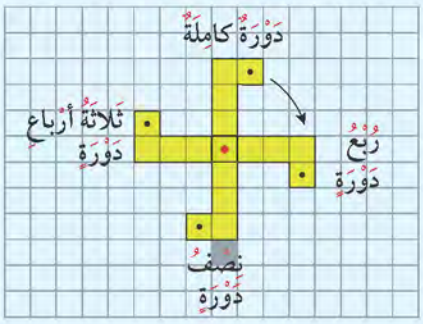


تم التحميل من موقع مدرستي
school-kw.com
www.school-kw.com

**أُرْبُطْ** فَكِّرْ كَيْفَ تَسْتَخْدِمُ الْإِزاحَةَ، الِانْعِكاسَ، الدَّوَرانَ لِتَصِفَ حَرَكَةَ الْأَشْياءِ في الْحَياةِ.

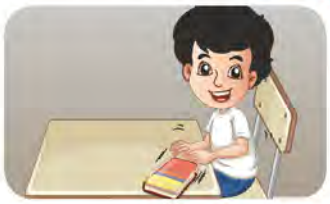

تَسْتَطيعُ إزاحَةَ الْكِتابِ عَلى سَطْحِ الطّاوِلَةِ.

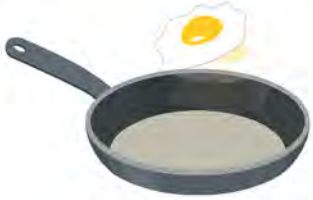

تَسْتَطيعُ قَلْبَ قُرْصِ الْبَيْضِ.

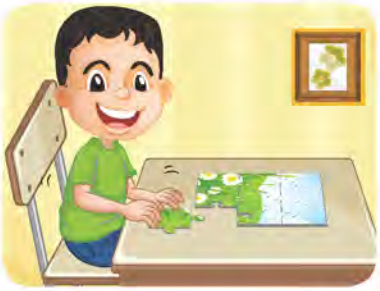

تَسْتَطيعُ تَدْويرَ قِطْعَةِ التَّرْكيبِ.

**تَعْبيرٌ شَفَهِيٌّ** هَلِ الشَّكْلُ النّاتِجُ بَعْدَ (الْإِزاحَةِ، الِانْعِكاسِ، الدَّوَرانِ) مُطابِقٌ لِلشَّكْلِ الْأَصْلِيِّ؟ وَضِّحْ ذلِكَ. نعم له القياس والشكل نفسه

**تَمَرَّنْ** ١ أُكْتُبْ أَسْفَلَ كُلِّ صورَةٍ اسْمَ الْحَرَكَةِ الْمُناسِبَةِ (اِنْعِكاسٌ أَوْ إزاحَةٌ أَوْ دَوَرانٌ).

أ

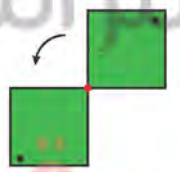

دوران

ب

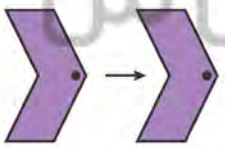

ازاحة

جـ

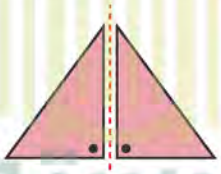

انعكاس

٢ أُرْسُمْ شَكْلًا مُتَطابِقًا يُبَيِّنُ:

أ دَوَرانٌ (رُبْعُ دَوْرَةٍ) حَوْلَ النُّقْطَةِ الْحَمْراءِ.

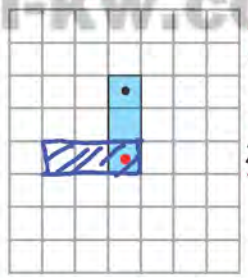

ب إزاحَةٌ

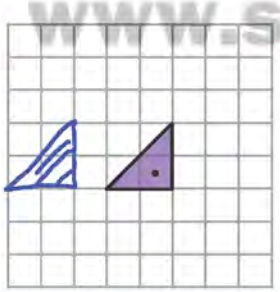

جـ اِنْعِكاسٌ

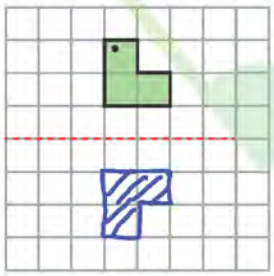

٣ **تَقْييمٌ ذاتِيٌّ** تَمَّ تَحْريكُ الشَّكْلِ 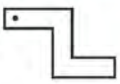 إلى الْمَواضِعِ: أَكْمِلْ.

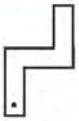

(١)

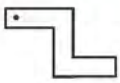

(٢)

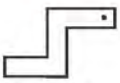

(٣)

أ الشَّكْلُ الَّذي يُمَثِّلُ إزاحَةً لِلشَّكْلِ الْأَصْلِيِّ هُوَ رَقْمُ ٢

ب الشَّكْلُ الَّذي يُمَثِّلُ دَوَرانًا رُبْعَ دَوْرَةٍ لِلشَّكْلِ الْأَصْلِيِّ هُوَ رَقْمُ ١

جـ الشَّكْلُ الَّذي يُمَثِّلُ انْعِكاسًا لِلشَّكْلِ الْأَصْلِيِّ هُوَ رَقْمُ ٣

موقع مدرستي school-kw.com www.school-kw.com

الدَّرْسُ ١٣ - ١٢

# اِسْتِخْدامُ الْبَياناتِ: إحْداثِيّاتٌ عَلى الشَّبَكَةِ

## Using Data: Coordinates on a Grid

**تَعَلَّمْ**

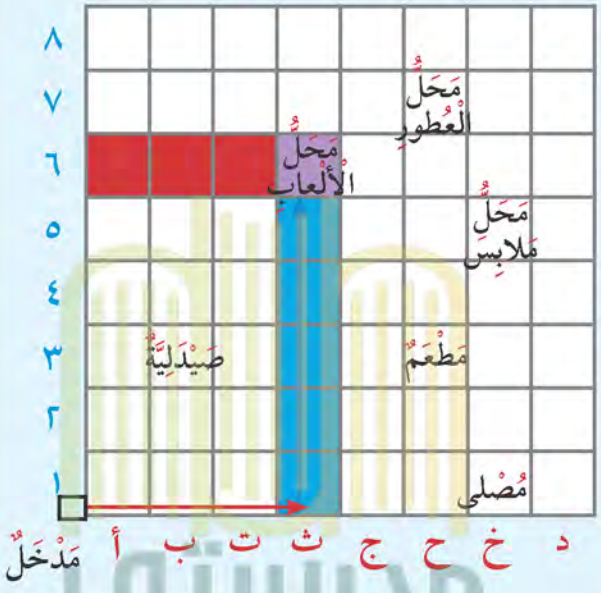

في أحَدِ الْمُجَمَّعاتِ التِّجارِيَّةِ وَقَفَتْ لَيْلى أمامَ مَحَلِّ الْألْعابِ وَأرْسَلَتْ رِسالَةً نَصِّيَّةً لِصَديقاتِها لِتُخْبِرَهُنَّ بِمَوْقِعِها.

- كَيْفَ سَتَصِلُ صَديقاتُ لَيْلى إلى مَحَلِّ الْألْعابِ؟
- نَظَرَتْ صَديقاتُ لَيْلى إلى خَريطَةِ الْمُجَمَّعِ التِّجارِيِّ لِتَحْديدِ مَوْقِعِها.
- بَدَأْنَ الْحَرَكَةَ إلى الْيَمينِ عَلى الْخَطِّ الْأُفُقِيِّ، لِيَصِلْنَ إلى أسْفَلِ مَحَلِّ الْألْعابِ، أيْ إلى (ث)، ثُمَّ تَحَرَّكْنَ عَلى الْخَطِّ الرَّأسِيِّ إلى الْأعْلى فَوَصَلْنَ إلى مَحَلِّ الْألْعابِ، فَيَكُنَّ قَدْ تَحَرَّكْنَ ٦ مُرَبَّعاتٍ.
- إذًا مَوْقِعُ مَحَلِّ الْألْعابِ ث ٦
- ما الْمَكانُ الَّذي يُحَدِّدُهُ الْمَوْقِعُ خ ١ عَلى خَريطَةِ الْمُجَمَّعِ التِّجارِيِّ؟ مُصَلّى

موقع مدرستي
school-kw.com
www.school-kw.com

**لاحِظْ**

ذَهَبْتَ إلى الْمُجَمَّعِ التِّجارِيِّ نَفْسِهِ وَتُريدُ تَناوُلَ وَجْبَةٍ خَفيفَةٍ في الْمَطْعَمِ، كَيْفَ يُمْكِنُكَ اسْتِخْدامُ خَريطَةِ الْمُجَمَّعِ التِّجارِيِّ أعْلاهُ لِتَصِلَ إلى الْمَطْعَمِ؟

أكْمِلْ:
- تَحَرَّكْ عَلى الْخَطِّ الْأُفُقِيِّ إلى ح .
- تَحَرَّكْ عَلى الْخَطِّ الرَّأسِيِّ ٣ مُرَبَّعاتٍ.
- إذًا مَوْقِعُ الْمَطْعَمِ ح ٣ .

**تَعْبيرٌ شَفَهِيٌّ**

مُسْتَخْدِمًا خَريطَةَ الْمُجَمَّعِ التِّجارِيِّ أعْلاهُ، كَيْفَ يُمْكِنُكَ الْوُصولُ إلى مَحَلِّ الْعُطورِ؟

١ تحرك على الخط الافقي الى ح ، ثم على الخط الرأسي الى الاعلى ٧ مربعات لان موقع المحل هو ح ٧

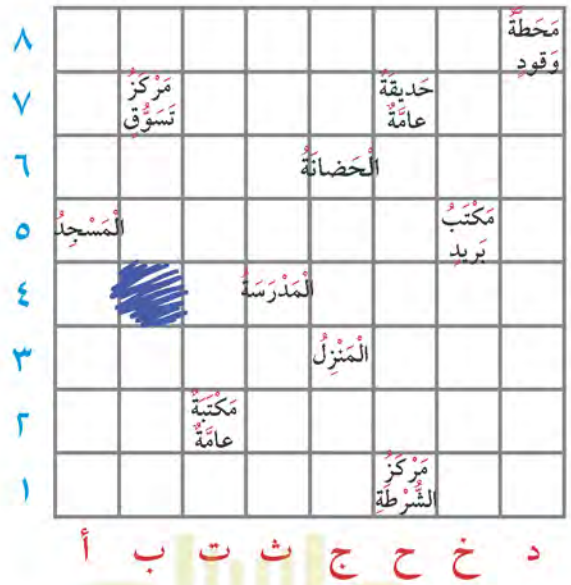


**تَمَرَّنْ** ١ اِسْتَخْدِمِ الْخَريطَةَ لِتُحَدِّدَ مَوْقِعَ كُلٍّ مِنْ:

أ الْمَدْرَسَةُ ث ٤

ب مَرْكَزُ التَّسَوُّقِ ب ٧

ج الْحَضانَةُ ج ٦

د مَحطَّةُ وَقودٍ د ٨

٢ سَمِّ ما يُحَدِّدُهُ كُلُّ مَوْقِعٍ مِمّا يَلي مُسْتَخْدِمًا الْخَريطَةَ.

أ خ ٥ مكتب البريد

ب ح ٧ حديقة عامة

ج أ ٥ المسجد

د ت ٢ مكتبة عامة

٣ قالَتْ بَدْرِيَّةُ إنَّ الْمَوْقِعَ ج ٦ يُحَدِّدُ مَوْقِعَ الْمَنْزِلِ عَلى الْخَريطَةِ أَعْلاهُ.
هَلْ تُوافِقُها الرَّأْيَ؟ لِماذا؟ لا لان موقع المنزل على الخريطة ج ٣

٤ إذا عَلِمْتَ أنَّ الْمَوْقِعَ ب ٤ يُحَدِّدُ مَكانَ الْمَرْكَزِ الصِّحِّيِّ، فَظَلِّلْ ذلِكَ عَلى الْخَريطَةِ أَعْلاهُ.

٥ **تَقْييمٌ ذاتِيٌّ** اِخْتَرِ الْإجابَةَ الصَّحيحَةَ بِوَضْعِ ✓.
مُسْتَخْدِمًا الْخَريطَةَ أَعْلاهُ، الْمَوْقِعُ ح ١ يُحَدِّدُ مَوْقِعَ:

| الْمَنْزِلِ | مَكْتَبِ الْبَريدِ | مَرْكَزِ الشُّرْطَةِ | حَديقَةٍ عامَّةٍ |
|---|---|---|---|
| ○ | ○ | ✓ | ○ |

تم التحميل من موقع مدرستي school-kw.com www.school-kw.com

الدَّرْسُ ١٣-١٣

# اِسْتِخْدامُ الْبَياناتِ: الْأَزْواجُ الْمُرَتَّبَةُ

## Using Data: Ordered Pairs

**تَعَلَّمْ**

تَسْتَخْدِمُ بَعْضُ الْمُجَمَّعاتِ التِّجارِيَّةِ شَبَكَةَ إِحْداثِيّاتٍ كَما هُوَ مُبَيَّنٌ، حَيْثُ يُمَثِّلُ مَوْقِعُ كُلِّ مَحَلٍّ بِنُقْطَةٍ عَلى شَبَكَةِ الْإِحْداثِيّاتِ.

نَحْصُلُ عَلى شَبَكَةِ الْإِحْداثِيّاتِ مِنْ تَقاطُعِ الْخُطوطِ الْأُفُقِيَّةِ والْخُطوطِ الرَّأْسِيَّةِ، وَهُوَ تَمْثيلٌ بَيانِيٌّ لِتَحْديدِ مَوْضِعِ نُقْطَةٍ عَلى شَبَكَةِ الْإِحْداثِيّاتِ.

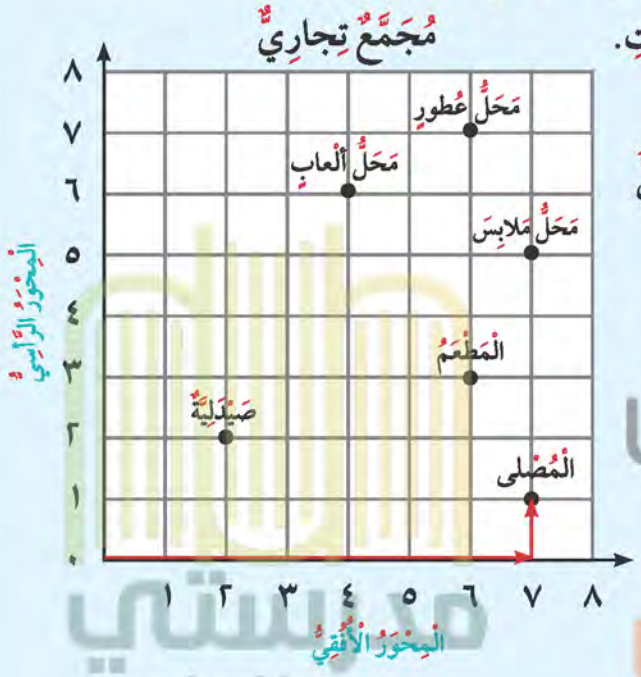

لِلْوُصولِ إِلى مَوْقِعِ الْمُصْلى، اِتَّبِعِ الْخُطُواتِ التّالِيَةَ:

- اِبْدَأْ بِالصِّفْرِ.
- تَحَرَّكْ إِلى الْيَمينِ عَلى الْمِحْوَرِ الْأُفُقِيِّ لِتَصِلَ إِلى أَسْفَلِ نُقْطَةِ (الْمُصْلى) أَيْ إِلى الْعَدَدِ ٧، ثُمَّ تَحَرَّكْ إِلى الْأَعْلى رَأْسِيًّا لِتَصِلَ إِلى نُقْطَةِ (الْمُصْلى) فَنَكونَ قَدْ ارْتَفَعْنا وَحْدَةً واحِدَةً.
- أَنْتَ تَقِفُ، الْآنَ، عِنْدَ الْمُصْلى الْمُمَثَّلِ بِالنُّقْطَةِ (٧، ١) وَيُسَمّى زَوْجًا مُرَتَّبًا.

الْعَدَدُ الْأَوَّلُ: يُبَيِّنُ عَدَدَ وَحَداتِ التَّحَرُّكِ جِهَةَ الْيَمينِ بَدْءًا مِنَ الصِّفْرِ.

الْعَدَدُ الثّاني: يُبَيِّنُ عَدَدَ وَحَداتِ التَّحَرُّكِ لِلْأَعْلى.

**أُرْبُطْ** لِمَعْرِفَةِ الْمَحَلِّ الَّذي يُمَثِّلُهُ الزَّوْجُ الْمُرَتَّبُ (٦ ، ٣):

- تَبْدَأُ مِنَ الصِّفْرِ.
- تَتَحَرَّكُ ٦ وَحَداتٍ إِلى جِهَةِ الْيَمينِ عَلى الْمِحْوَرِ الْأُفُقِيِّ.
- تَتَحَرَّكُ ٣ وَحَداتٍ إِلى الْأَعْلى.
- الْمَحَلُّ هُوَ الْمَطْعَمُ.

**لاحِظْ**

أَكْمِلْ:
- النُّقْطَةُ (٦ ، ٧) تُمَثِّلُ محل العطور.
- النُّقْطَةُ (٢ ، ٢) تُمَثِّلُ صيدلية.
- مَحَلُّ الْأَلْعابِ تُمَثِّلُهُ النُّقْطَةُ (٤ ، ٦)

تم التحميل من موقع مدرستي school-kw.com www.school-kw.com

**تَعْبيرٌ شَفَهِيٌّ** هَلْ تَقَعُ النُّقْطَتانِ (١ ، ٥) ، (٥ ، ١) في الْمَوْقِعِ نَفْسِهِ؟ فَسِّرْ إجابَتَكَ.

لا لأن (٥،١) يدل على تحرك ١ وحدة لليمين و ٥ وحدات للاعلى
اما (١،٥) فيدل على التحرك ٥ وحدات لليمين و ١ للاعلى

**تَمَرَّنْ**

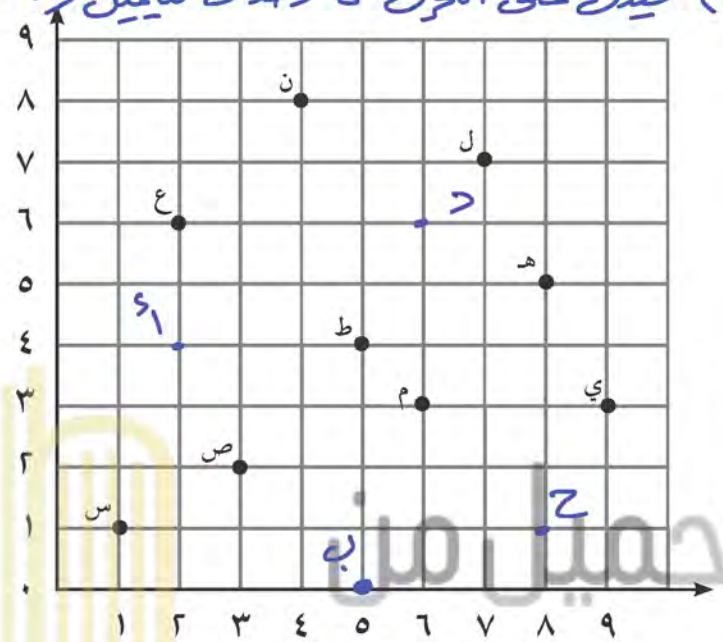


١ اِسْتَخْدِمْ شَبَكَةَ الْإِحْداثِيّاتِ لِتَسْمِيَةِ الزَّوْجِ الْمُرَتَّبِ لِكُلِّ نُقْطَةٍ.

أ س (١،١) | ب م (٣،٦) | جـ ط (٤،٥) | د ع (٦،٢)

٢ سَمِّ النُّقْطَةَ الَّتي يُحَدِّدُها كُلٌّ مِنَ الْأَزْواجِ الْمُرَتَّبَةِ بِحَسَبِ الشَّبَكَةِ الْمُوَضَّحَةِ أَعْلاهُ.

أ (٣ ، ٢) ص | ب (٩ ، ٣) ي | جـ (٧ ، ٧) ل | د (٨ ، ٥) هـ

٣ يَقولُ فَهْدٌ: (٨ ، ٤) هُوَ الزَّوْجُ الْمُرَتَّبُ لِلنُّقْطَةِ ن ، فَما الْخَطَأُ الَّذي ارْتَكَبَهُ فَهْدٌ؟ فَسِّرْ إجابَتَكَ.

وضع العدد الاول مكان العدد الثاني في الزوج المرتب

٤ مَثِّلِ النُّقْطَةَ أ (٢ ، ٤) عَلى شَبَكَةِ الْإِحْداثِيّاتِ.

٥ لِنَفْتَرِضْ أَنَّكَ حَدَّدْتَ نُقْطَةً عَلى شَبَكَةِ الْإِحْداثِيّاتِ بِتَقَدُّمِكَ مِنَ الصِّفْرِ إلى ٦ نَحْوَ الْأَعْلى. ما الزَّوْجُ الْمُرَتَّبُ لِتِلْكَ النُّقْطَةِ؟ (٠،٦)

٦ **تَقْييمٌ ذاتِيٌّ** مَثِّلِ النِّقاطَ التّالِيَةَ عَلى شَبَكَةِ الْإِحْداثِيّاتِ أَعْلاهُ.

أ ح (٨ ، ١) | ب د (٦ ، ٦) | جـ ب (٥ ، ٠)

تم التحميل من موقع مدرستي school-kw.com www.school-kw.com

الدَّرْسُ ١٣ - ١٤

# اِسْتِخْدامُ الْبَياناتِ: التَّمْثيلُ الْبَيانِيُّ بِالْخُطوطِ

## Using Data: Line Graph

**تَعَلَّمْ**

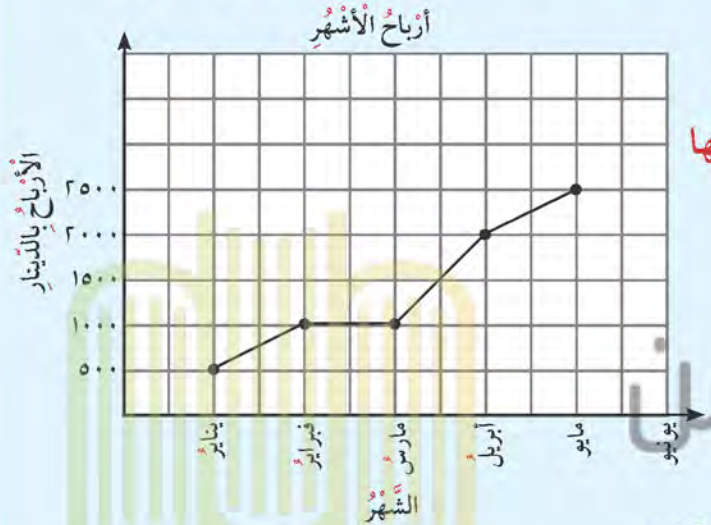

مَثَّلَ أَحَدُ أَصْحابِ مَحَلّاتِ التُّحَفِ أَرْباحَهُ خِلالَ ٥ أَشْهُرٍ بِالتَّمْثيلِ الْبَيانِيِّ التّالِي.

هَلْ تَعْرِفُ اسْمَ التَّمْثيلِ الْبَيانِيِّ؟

يُسَمّى تَمْثيلًا بَيانِيًّا بِالْخُطوطِ، وَهُوَ تَمْثيلٌ بَيانِيٌّ يَصِلُ بَيْنَ نِقاطٍ لِيُبَيِّنَ كَيْفِيَّةَ تَغْيِيرِ الْبَياناتِ اتِّجاهَها خِلالَ فَتْرَةٍ زَمَنِيَّةٍ.

اِسْتَخْدِمِ التَّمْثيلَ الْبَيانِيَّ بِالْخُطوطِ وَأَجِبْ عَنِ الْأَسْئِلَةِ التّالِيَةِ:

- أَيُّ الشُّهورِ أَكْثَرُ أَرْباحًا؟ مايو
- أَيُّ الشُّهورِ أَقَلُّ أَرْباحًا؟ يناير
- في أَيِّ شَهْرَيْنِ تَساوَتِ الْأَرْباحُ؟ فبراير ومارس

إِذا بَلَغَتِ الْأَرْباحُ في شَهْرِ يونيو ٢٠٠٠ دينارٍ، فَوَضِّحْ ذَلِكَ عَلى التَّمْثيلِ الْبَيانِيِّ بِالْخُطوطِ، ثُمَّ أَكْمِلِ الْجَدْوَلَ التّالِيَ:

| الشهرُ | يناير | فبراير | مارسُ | أبريلُ | مايو |
|---|---|---|---|---|---|
| الْأَرْباحُ | ٥٠٠ | | | | |

www.school-kw.com

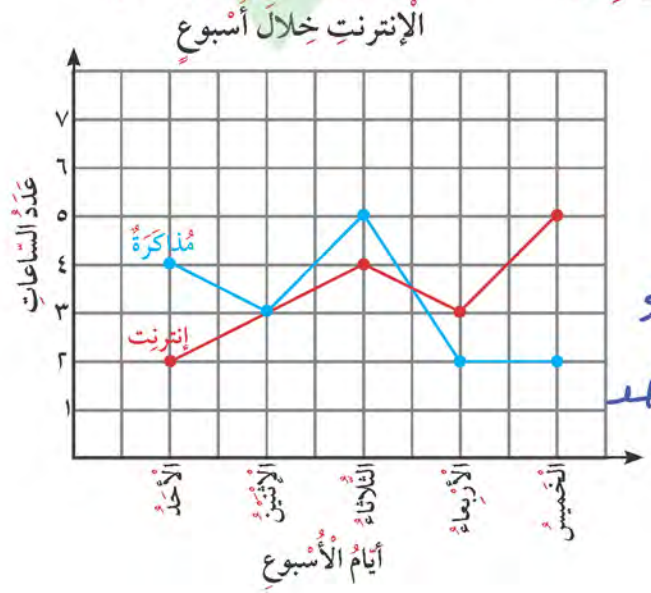

**أُرْبُطْ** اِسْتَخْدِمِ التَّمْثيلَ الْبَيانِيَّ بِالْخُطوطِ الْمُزْدَوِجَةِ الْمُقابِلَ وَأَجِبْ عَنِ الْأَسْئِلَةِ التّالِيَةِ:

- ما عَدَدُ ساعاتِ الْمُذاكَرَةِ يَوْمَ الْأَحَدِ؟ ٤
- ما عَدَدُ ساعاتِ مُشاهَدَةِ الْإِنترنتِ يَوْمَ الْأَرْبِعاءِ؟ ٣
- في أَيِّ يَوْمٍ كانَتْ عَدَدُ ساعاتِ الْمُذاكَرَةِ أَكْثَرَ؟ الثلاثاء
- في أَيِّ يَوْمٍ كانَتْ عَدَدُ ساعاتِ مُشاهَدَةِ الْإِنترنتِ أَقَلَّ؟ الاحد
- في أَيِّ يَوْمٍ تَساوَتْ عَدَدُ ساعاتِ مُشاهَدَةِ الْإِنترنتِ مَعْ عَدَدِ ساعاتِ الْمُذاكَرَةِ؟ الاثنين

تَمَرَّنْ

**١**

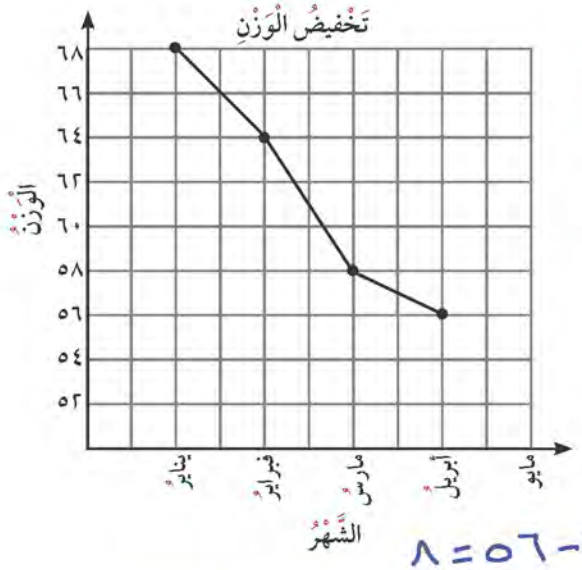

اِسْتَعْمَلَتْ سارَةُ نِظامًا لِتَخْفيضِ الْوَزْنِ خِلالَ خَمْسَةِ أَشْهُرٍ، والتَّمْثيلُ الْمُجاوِرُ يُبَيِّنُ وَزْنَ سارَةَ في كُلِّ شَهْرٍ. اِسْتَخْدِمِ التَّمْثيلَ الْمُجاوِرَ لِلْإِجابَةِ عَنِ الْأَسْئِلَةِ التّالِيَةِ:

أ كَمْ كانَ وَزْنُ سارَةَ في شَهْرِ يناير؟ ٦٨ كجم

ب في أيِّ شَهْرٍ أَصْبَحَ وَزْنُ سارَةَ ٥٦ كجم؟ ابريل

جـ ماذا تُلاحِظُ عَلى وَزْنِ سارَةَ خِلالَ الْأَشْهُرِ الْخَمْسَةِ؟ انخفض وزن سارة

د ما الْفَرْقُ بَيْنَ وَزْنِ سارَةَ في شَهْرَيْ فبراير وأبريل؟ ٦٤-٥٦=٨

هـ أَكْمِلِ التَّمْثيلَ الْبَيانِيَّ إذا وَصَلَ وَزْنُ سارَةَ في شَهْرِ مايو إلى ٥٢ كجم.

**٢**

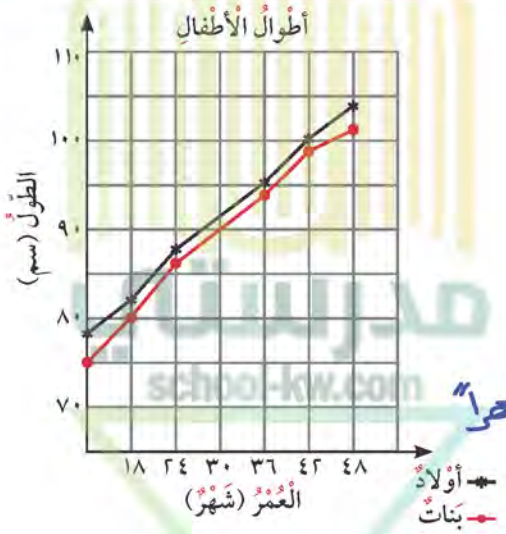

يُبَيِّنُ التَّمْثيلُ بِالْخُطوطِ الْمُزْدَوِجَةِ الْمُجاوِرُ أَطْوالَ أَطْفالٍ مِنْ فِئاتٍ عُمْرِيَّةٍ مُخْتَلِفَةٍ.

أ ما أَطْوالُ الْبَناتِ اللَّواتي أَعْمارُهُنَّ ٣٠ شَهْرًا؟ ٩٠ سم

ب ما أَطْوالُ الْأَوْلادِ الَّذينَ أَعْمارُهُمْ ٣٦ شَهْرًا؟ ٩٥ سم

جـ طولُ مُنى يُساوي أَطْوالَ الْبَناتِ اللَّواتي مِنْ عُمْرِها، وَيُساوي ٨٠ سم. اِسْتَخْدِمِ التَّمْثيلَ لِمَعْرِفَةِ عُمْرِها. ١٨ شهرًا

**٣**

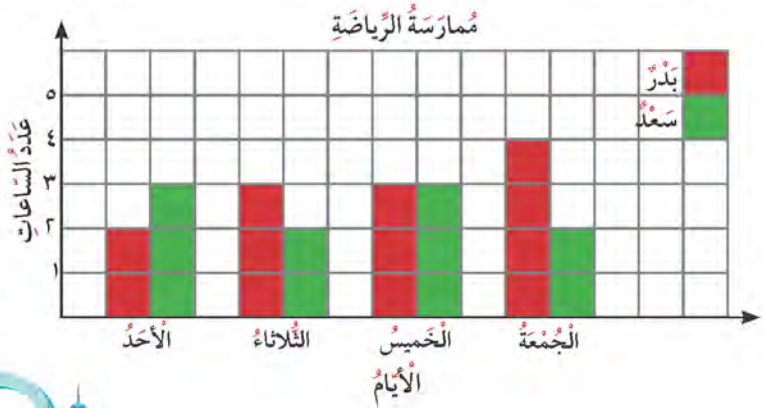

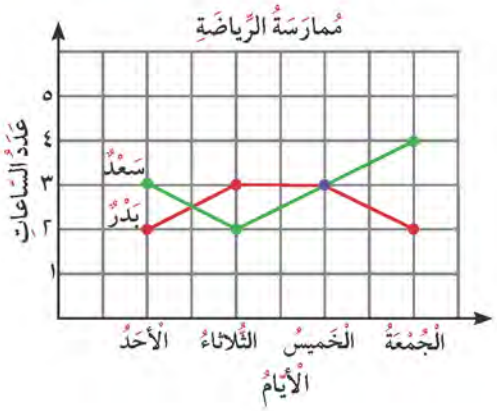

يُمارِسُ سَعْدٌ وَبَدْرٌ الرِّياضَةَ ٤ أَيّامٍ في الْأُسْبوعِ، قامَ بَدْرٌ بِتَمْثيلِ عَدَدِ ساعاتِ مُمارَسَةِ الرِّياضَةِ بِالْخُطوطِ الْمُزْدَوِجَةِ. وَقامَ سَعْدٌ بِالتَّمْثيلِ بِالْأَعْمِدَةِ الْمُزْدَوِجَةِ، لكِنَّهُ أَخْطَأَ في تَمْثيلِ أَحَدِ الْأَيّامِ، ما هُوَ الْيَوْمُ الَّذي أَخْطَأَ فيهِ سَعْدٌ؟ يوم الجمعة

www.school-kw.com

الدَّرْسُ ١٣ - ١٥

# مُراجَعَةُ الْوَحْدَةِ الثّالِثَةَ عَشْرَةَ

أوَّلًا:

**١**

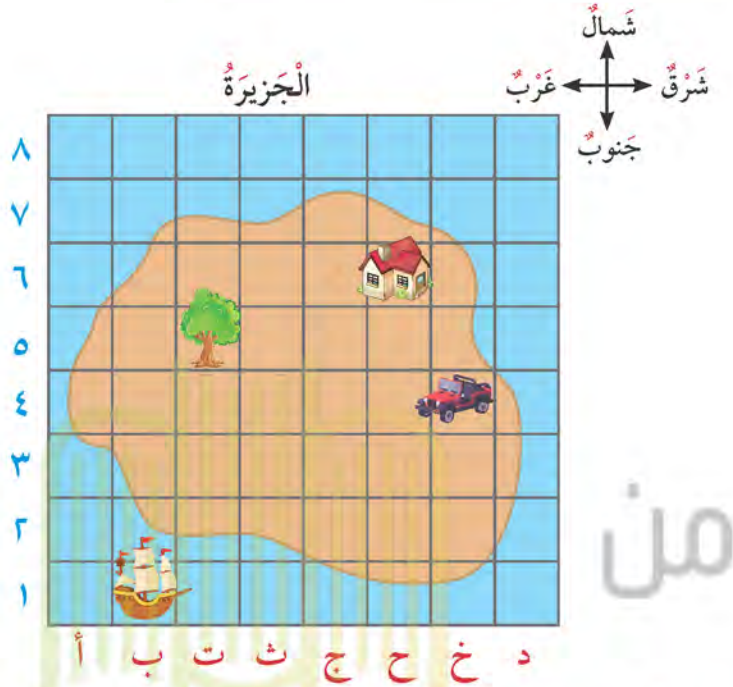

أَجِبْ عَمّا يَلي مُسْتَخْدِمًا الْخَريطَةَ.

**أ** حَدِّدْ مَوْقِعَ كُلٍّ مِنْ:

- الشَّجَرَةُ ت ٥
- السَّيّارَةُ خ ٤

**ب** سَمِّ ما يُحَدِّدُهُ كُلُّ مَوْقِعٍ مِمّا يَلي:

- ح ٦ المنزل
- ب ١ السفينة

**جـ** لِيَصِلَ عالِمُ الآثارِ إلى الْكَنْزِ، عَلَيْهِ أنْ يَبْدَأَ عِنْدَ الشَّجَرَةِ، يَتَّجِهُ مُرَبَّعَيْنِ إلى الشَّرْقِ ثُمَّ يَتَّجِهُ ٣ مُرَبَّعاتٍ إلى الْجَنوبِ وَسَيَعْثُرُ عَلى الْكَنْزِ. في أيِّ مُرَبَّعٍ يَقَعُ الْكَنْزُ؟ جـ ٢

**٤** أَكْمِلِ الرَّسْمَ لِتَحْصُلَ عَلى:

**أ** زاوِيَةٍ قائِمَةٍ.

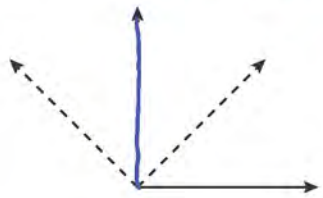

**ب** زاوِيَةٍ أَكْبَرَ مِنَ الْقائِمَةِ.

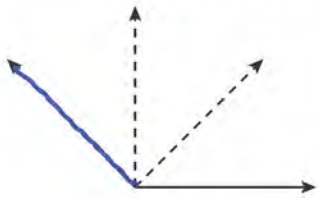

**جـ** زاوِيَةٍ أَصْغَرَ مِنَ الْقائِمَةِ.

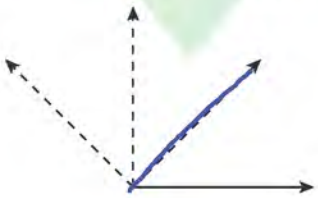

**٥** أُرْسُمْ خَطَّ/ خُطوطَ التَّناظُرِ.

**أ**

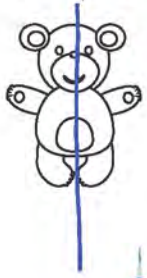

**ب**

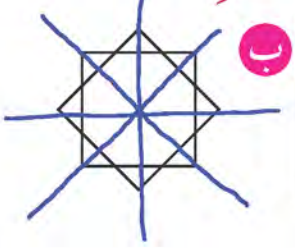

**جـ**

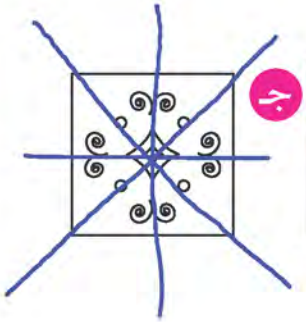

**د**

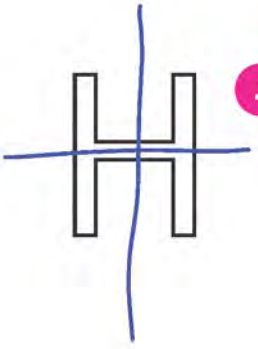

www.school-kw.com

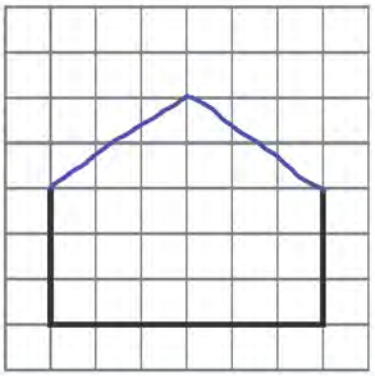

٦ عَلَى صالِح أنْ يَرْسُمَ شَكْلًا، يَجِبُ أنْ يَكونَ لِهذا الشَّكْلِ ٥ جَوانِبَ وَمِحْوَرُ تَناظُرٍ واحِدٌ عَلى الْأَقَلِّ.
ساعِدْ صالِحًا عَلى إكْمالِ الشَّكْلِ.

٧ أوْجِدِ الْمُحيطَ والْمِساحَةَ.

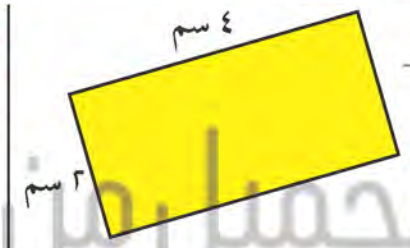

أ الْمُحيطُ = ١٢ كم
الْمِساحَةُ = ٨ كم

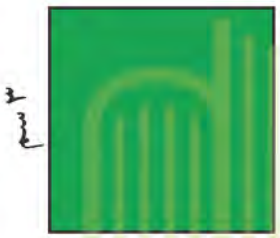

ب الْمُحيطُ = ١٢ كم
الْمِساحَةُ = ٩ كم

ماذا تُلاحِظُ؟ الشكلان لهما المحيط نفسه لكن مساحتهما مختلفة

٨ وَرَقَةٌ مُسْتَطيلَةُ الشَّكْلِ طولُها ٤٠ سم وَعَرْضُها ٢٠ سم، يُرادُ تَقْسيمُها إلى مُرَبَّعاتٍ طولُ ضِلْعِ الْمُرَبَّعِ ١٠ سم، أُحْسُبْ عَدَدَ الْمُرَبَّعاتِ.

مساحة الورقة = ٤٠ × ٢٠ = ٨٠٠ سنتيمتر مربع ، مساحة كل مربع = ١٠ × ١٠ = ١٠٠ سم²
٨٠٠ ÷ ١٠٠ = ٨ مربعات

٩ إحْدى الْغُرَفِ في مَنْزِلِ إيمانَ طولُها ٥ أمتارٍ وَعَرْضُها ٣ أمتارٍ، أرادَتْ إيمانُ تَغْطِيَةَ أرْضِيَّةِ الْغُرْفَةِ بِسَجّادَةٍ، إذا كانَ سِعْرُ الْمترِ الْمُرَبَّعِ الْواحِدِ ١٢ دينارًا، فَما تَكْلِفَةُ تَغْطِيَةِ الْأَرْضِيَّةِ بِالسَّجّادِ؟

مساحة الغرفة = ٥ × ٣ = ١٥ متر مربع ، تكلفة السجاد = ١٥ × ١٢ = ١٨٠ دينارا

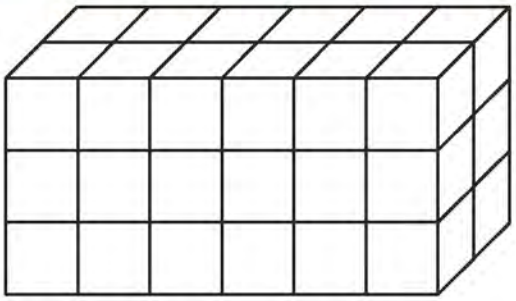

١٠ أوْجِدْ حَجْمَ الْمُجَسَّمِ الْمُوَضَّحِ.

٣ × ١٢ = ٣٦ وحدة مكعبة

تم التحميل من موقع مدرستي school-kw.com www.school-kw.com

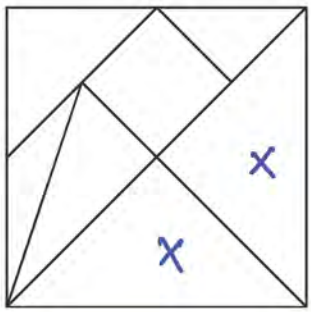

١١ تَمَّ تَقْسيمُ هذا الْمُرَبَّعِ إلى ٧ أجْزاءٍ. ضَعْ عَلامَةَ ✗ في كُلٍّ مِنَ الْمُثَلَّثاتِ الَّتي لَها نَفْسُ الْقِياسِ والشَّكْلِ.

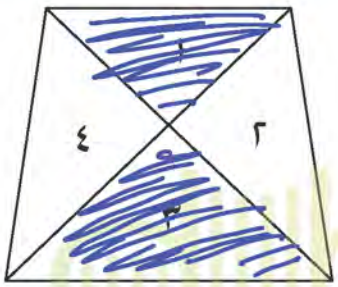

١٢ مُثَلَّثانِ مِنَ الْمُثَلَّثاتِ الْأَرْبَعَةِ الَّتي في الصّورَةِ الْمُجاوِرَةِ لَها نَفْسُ الشَّكْلِ وَلكِنْ مُخْتَلِفَةٌ في الْقِياسِ.
ظَلِّلْ هذَيْنِ الْمُثَلَّثَيْنِ.

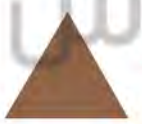

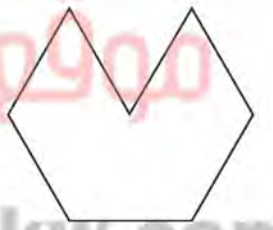

١٣ كَمْ يَلْزَمُ مِنَ الْبَلاطاتِ الْمُثَلَّثَةِ مِثْلِ الْبَلاطَةِ لِتَغْطِيَةِ الشَّكْلِ التّالي؟

تم التحميل من موقع مدرستي
مدرستي
school-kw.com
www.school-kw.com

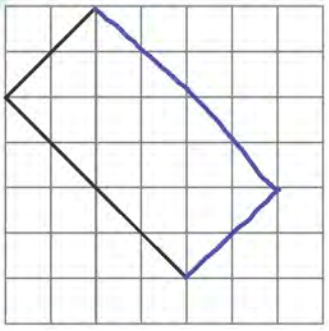

١٤ يُشيرُ الرَّسْمُ إلى ضِلْعَيْ مُسْتَطيلٍ.
أَرْسُمِ الضِّلْعَيْنِ الآخَرَيْنِ،
ثُمَّ أَوْجِدْ مِساحَتَهُ.

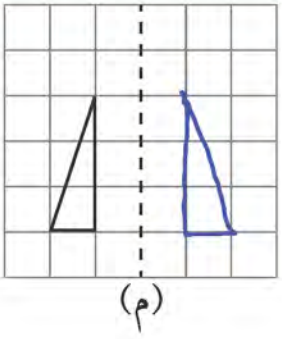

١٥ أَرْسُمِ انْعِكاسَ الْمُثَلَّثِ.
اِعْتَبِرْ أَنَّ خَطَّ الْوَسَطِ (م) هُوَ الْمِرْآةُ.

ثانيًا: ١ ظَلِّلْ (✓) إذا كانَتِ الْعِبارَةُ صَحيحَةً، وَظَلِّلْ (×) إذا كانَتِ الْعِبارَةُ خَطأً.

أ أَضْلاعُ الْمُرَبَّعِ مُتَساوِيَةٌ في الطّولِ. (✓) (×)

ب زَوايا الْمُسْتَطيلِ قَوائِمُ. (✓) (×)

جـ عَلى شَبَكَةِ الْإِحْداثِيّاتِ تَقَعُ ( ٣ ، ٠ ) عَلى الْمِحْوَرِ الْأُفُقِيِّ. (✓) (×)

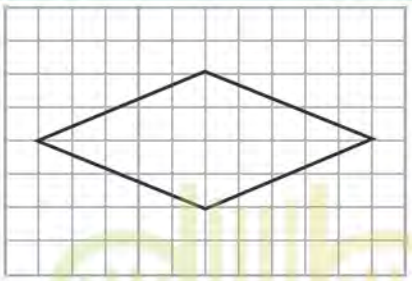

٢ اِخْتَرِ الْإِجابَةَ الصَّحيحَةَ بِوَضْعِ (✓).

أ عَدَدُ خُطوطِ التَّناظُرِ لِلشَّكْلِ الْمُقابِلِ

١ ( ) ٢ (✓) ٣ ( ) ٤ ( )

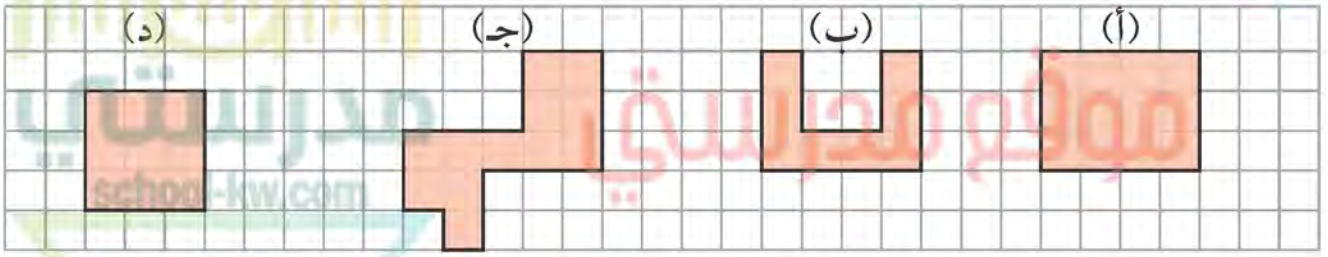

ب أيُّ الشَّكْلَيْنِ لَهُما نَفْسُ الْمِساحَةِ؟

أ ، د ( ) أ ، ب ( ) ب ، جـ ( ) أ ، جـ (✓)

جـ مُجَسَّمٌ مُكَوَّنٌ مِنْ ٣ طَبَقاتٍ في كُلِّ طَبَقَةٍ ١٠ وَحَداتٍ مُكَعَّبَةٍ، فَإِنَّ حَجْمَ الْمُجَسَّمِ = _____ وَحْدَةٍ مُكَعَّبَةٍ.

١٠ ( ) ١٣ ( ) ٣٠ (✓) ١٠٠ ( )

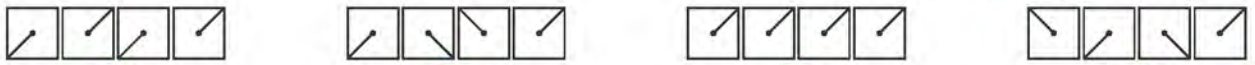

د بِاتِّباعِ النَّمَطِ: قُمْ بِتَدْويرِ هذا الشَّكْلِ ⊏ رُبْعَ دَوْرَةٍ . ما هُوَ الشَّكْلُ النَّمَطِيُّ الْمُتَكَرِّرُ الَّذي سَتَحْصُلُ عَلَيْهِ؟

( ) ( ) ( ) (✓)

تم التحميل من موقع مدرستي school-kw.com www.school-kw.com

هـ قَصَّ كُلُّ مُتَعَلِّمٍ في الْفَصْلِ شَكْلًا هَنْدَسِيًّا مِنَ الْوَرَقِ الْمُقَوّى، اِخْتارَ الْمُعَلِّمُ شَكْلًا هَنْدَسِيًّا والشَّكْلُ (هُوَ مُثَلَّثٌ) أيُّ جُمْلَةٍ مِنَ الْجُمَلِ التّالِيَةِ هِيَ تَعْبيرٌ صَحيحٌ عَنِ الشَّكْلِ؟

الشَّكْلُ لَهُ ثَلاثَةُ أَضْلاعٍ ✓ — الشَّكْلُ لَهُ زاوِيَةٌ قائِمَةٌ — الشَّكْلُ لَهُ أَضْلاعٌ مُتَساوِيَةٌ — الشَّكْلُ لَهُ زَوايا مُتَساوِيَةٌ

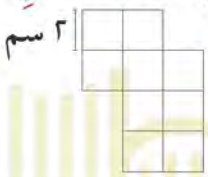

و هذا الشَّكْلُ مُؤَلَّفٌ مِنْ مُرَبَّعاتٍ. طولُ ضِلْعِ كُلِّ مُرَبَّعٍ ٢ سم. كَمْ يَبْلُغُ مُحيطُ الشَّكْلِ؟

٩ سم — ١٤ سم — ٢٨ سم ✓ — ٣٦ سم

ز

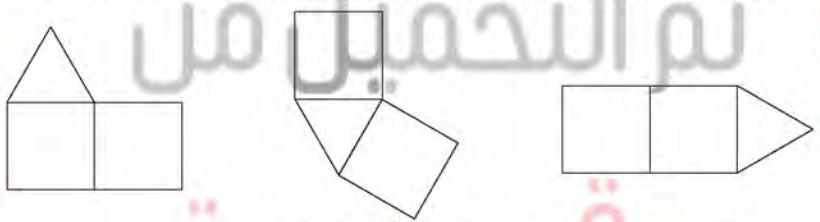

جَميلَةُ — أمالُ — رَنا

رَتَّبَتْ جَميلَةُ وَأمالُ وَرَنا كُلٌّ بِدَوْرِها ٣ بَلاطاتٍ. وَقامَتْ كُلٌّ مِنْهُنَّ بِتَرْتيبِ الْبَلاطاتِ بِشَكْلٍ مُخْتَلِفٍ كَما يَظْهَرُ أَعْلاهُ. أيٌّ مِمّا يَلي صَحيحٌ في ما يَتَعَلَّقُ بِمِساحَةِ الْأَشْكالِ؟

مِساحَةُ الشَّكْلِ الَّذي صَنَعَتْهُ رَنا أَكْبَرُ مِنْ مِساحَةِ الشَّكْلَيْنِ الآخَرَيْنِ.

مِساحَةُ الشَّكْلِ الَّذي صَنَعَتْهُ أمالُ أَكْبَرُ مِنْ مِساحَةِ الشَّكْلَيْنِ الآخَرَيْنِ.

مِساحَةُ الشَّكْلِ الَّذي صَنَعَتْهُ جَميلَةُ أَكْبَرُ مِنْ مِساحَةِ الشَّكْلَيْنِ الآخَرَيْنِ.

مِساحَةُ كُلِّ الْأَشْكالِ مُتَساوِيَةٌ. ✓

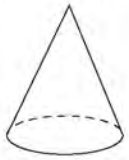

ح هذا الْمَخْروطُ لَهُ سَطْحٌ مُسْتَوٍ وَسَطْحٌ مُنْحَنٍ

أيُّ شَكْلٍ مِنَ الْأَشْكالِ التّالِيَةِ لَهُ سَطْحٌ مُسْتَوٍ وَسَطْحٌ مُنْحَنٍ أَيْضًا؟

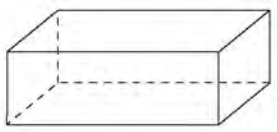

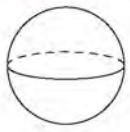

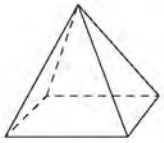

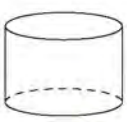

تم التحميل من موقع مدرستي www.school-kw.com

# الْمُراجَعَةُ النِّهائِيَّةُ (أ)

أوَّلًا:

**١** أُكْتُبْ رَمْزَ الْعَدَدِ.

أ مِئَةُ مليارٍ وَألْفٌ

١٠٠٠٠٠٠٠١٠٠٠

ب ٥٠٠٠٠ + ٣٠٠٠٠٠٠٠٠ + ٨٠٠٠٠٠٠٠٠٠٠ =

٨٠٠٣٠٠٥٠٠٠٠

جـ ٣٢ + ٩١٤ ألْفٍ + ٢ مليارٍ =

٢٠٠٠٩١٤٠٣٢

د ١٧ مليارًا وَ٣ ملايينَ وَ٤٣ ألْفًا وَ ٣٥

١٧٠٠٣٠٤٣٣٥

**٢** رَتِّبْ ما يَلي تَنازُلِيًّا:

١١٩ ١٥٣ ٧٢ ، ١٨٢ ١٢ ٩٥ ، ١٢١ ٩٩٩ ، ١٨٦ ٢٥١ ٢٣

| | | | |
|---|---|---|---|
| ٩٥ ٥١٢ ١٨٢ | ٧٢ ١٥٣ ١١٩ | ٢٣ ٢٥١ ١٨٦ | ٩٩٩ ١٢١ |

**٣** زارَ حَديقَةَ الْحَيَوانِ ١ ٥٧٥ ٨٩١ زائِرًا خِلالَ سَنَةٍ. قَرِّبْ عَدَدَ الزُّوّارِ إلى أقْرَبِ مليونٍ.

١٥٧٥٨٩١ = ٢٠٠٠٠٠٠ الى اقرب مليون

**٤** أوْجِدْ ناتِجَ ما يَلي:

أ

٩ ٠ ٤ ١ ٢ ٥ ٣ ٦
+ ٠ ٨ ٩ ٧ ٥ ٨
٧٢٠٨٣٣٨٩

ب

٤ ٣ ٢ ٨ ٠ ٠ ٦ ١
- ٢ ١ ٣ ٤ ٧ ٠ ٧
٢٢٠٩٦٠٨٩

**٥** اِسْتَخْدِمْ مُخَطَّطَ كارول لِتَنْظيمِ الْأعْدادِ التّالِيَةِ:

١٥ ، ٢٣ ، ٢٤ ، ١١ ، ٢١ ، ٤٨ ، ٣٦ ، ٥١

٣١ ، ٤٧

| | لَيْسَ مُضاعَفًا لِلْعَدَدِ ٣ | مُضاعَفٌ لِلْعَدَدِ ٣ |
|---|---|---|
| رَقْمُ الآحادِ ١ | ١١ ، ٣١ | ٢١ ، ٥١ |
| رَقْمُ الآحادِ لَيْسَ ١ | ٢٣ ، ٤٧ | ١٥ ، ٢٤ ، ٤٨ ، ٣٦ |

موقع مدرستي school-kw.com www.school-kw.com

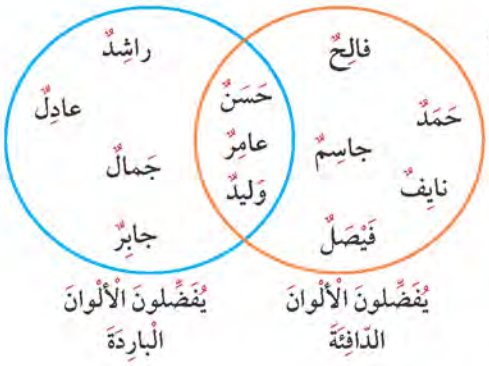

٦ أجِبْ عَنِ الْأَسْئِلَةِ التّالِيَةِ مِنْ خِلالِ مُخَطَّطِ ڤن الْمُوَضَّحِ أمامَكَ:

أ كَمْ عَدَدُ الَّذينَ يُفَضِّلونَ الْأَلْوانَ الدّافِئَةَ والْبارِدَةَ مَعًا؟ ٣

.....

ب كَمْ عَدَدُ الَّذينَ يُفَضِّلونَ الْأَلْوانَ الدّافِئَةَ؟ ٨

.....

ج كَمْ عَدَدُ الَّذينَ يُفَضِّلونَ الْأَلْوانَ الْبارِدَةَ وَلا يُفَضِّلونَ الْأَلْوانَ الدّافِئَةَ ؟ ٤

.....

د كَمْ عَدَدُ الَّذينَ يُفَضِّلونَ الْأَلْوانَ الدّافِئَةَ وَلا يُفَضِّلونَ الْأَلْوانَ الْبارِدَةَ ؟ ٥

---

ثانِيًا:

١ ظَلِّلْ ✓ إذا كانَتِ الْعِبارَةُ صَحيحَةً، وَظَلِّلْ ✗ إذا كانَتِ الْعِبارَةُ خَطأً.

أ يُقَرَّبُ الْعَدَدُ ٢ ٩٢٤ ٦٠٠ إلى ٣ ٠٠٠ ٠٠٠ عِنْدَ تَقْريبِهِ إلى أَقْرَبِ مليونٍ ✓ ✗

ب ٨٠٠ أَلْفٍ + ٩ مِئاتٍ + ٤ عَشَراتٍ + ٦ آحادٍ = ٨ ٩٤٦ ✓ ✗

.....

٢ اِخْتَرِ الْإجابَةَ الصَّحيحَةَ بِوَضْعِ ✓.

أ الْعَدَدُ ٧٣٥ ٤٠٠ ٦٢١ أَكْبَرُ مِنْ _____

٨٢٤ ٣٠٣ ٧٥٤ ○ ٧٤٠ ٠٣٥ ٦٢١ ○ ٧٣٥ ٤٠٠ ٢٢١ ✓ ٧٣٥ ٤٠ ١٦٢ ١ ○

.....

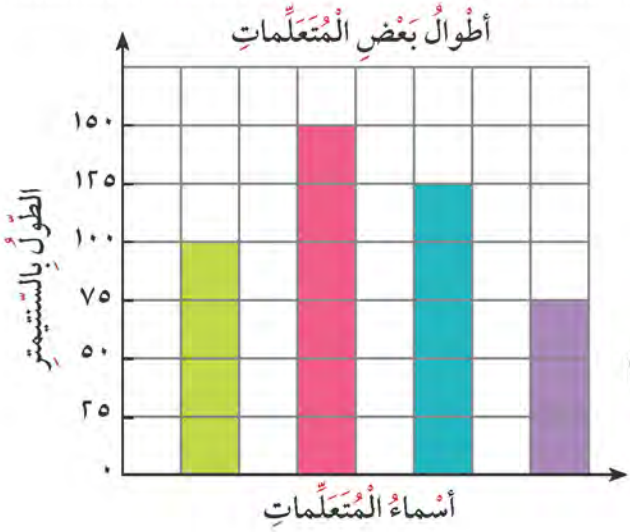

ب الرَّسْمُ الْبَيانِيُّ التّالي يُمَثِّلُ أطْوالَ أرْبَعِ مُتَعَلِّماتٍ لَمْ تُكْتَبِ الْأَسْماءُ عَلى الرَّسْمِ.

سَلْمى هِيَ أطْوَلُهُنَّ ورَوانُ أقْصَرُهُنَّ، وَخُلودُ أطْوَلُ مِنْ هِنْدٍ. ما طولُ هِنْدٍ؟

٧٥ سم ○ ١٠٠ سم ✓ ١٢٥ سم ○ ١٥٠ سم ○

ج طَرَحَتْ مَها الْعَدَدَ ٤٢٨ ٥ مِنَ الْعَدَدِ ٧٦٩ ٤٥. فَأَخْطَأَتْ وَطَرَحَتْ ٢٢٨ ٥ مِنْ ٧٦٩ ٤٥
ماذا تَفْعَلُ لِتَصْحيحِ إجابَتِها؟

تَطْرَحُ مِنَ النّاتِجِ ٢٠٠ — تَطْرَحُ مِنَ النّاتِجِ ٢ — تُضيفُ إلى النّاتِجِ ٢٠٠ — تُضيفُ إلى النّاتِجِ ٢

د يُبَيِّنُ الْجَدْوَلُ التّالي الْمَسافاتِ الَّتي قَطَعَها خالِدٌ في يَوْمَيْنِ. أيٌّ مِنَ الْمَسافاتِ التّالِيَةِ هِيَ الْأَقْرَبُ إلى إجْمالِيِّ عَدَدِ الْكيلومتراتِ الَّتي قَطَعَها خالِدٌ في يَوْمَيْنِ.

| الْيَوْمُ | الْأَوَّلُ | الثّاني |
|---|---|---|
| الْمَسافَةُ بِالْمترِ | ٨ ٤٦٥ | ٦ ٥٤٢ |

١٤ كم — ١٥ كم — ١٦ كم — ١٥٠ كم

هـ كانَتْ دَرَجَةُ الْحَرارَةِ في السّاعَةِ ٧ صَباحًا في يَوْمٍ مِنَ الْأَيّامِ ١٢ °س. وارْتَفَعَتْ دَرَجَةُ الْحَرارَةِ ٢°س كُلَّ ساعَةٍ لِتَصِلَ إلى ٢٠°س السّاعَةَ ١١ صَباحًا. كَمْ كانَتْ دَرَجَةُ الْحَرارَةِ السّاعَةَ ٩ صَباحًا؟

١٤ — ١٥ — ١٦ — ١٧

تم التحميل من موقع مدرستي school-kw.com www.school-kw.com

# الْمُراجَعَةُ النِّهائِيَّةُ (ب)

أوَّلًا:

**١** أكْمِلْ:

أ ٥٤٠ ÷ ٩٠ = ٦

ب ٧ × ١٠٠٠٠ = ٧٠٠٠٠

جـ ٣٠ × ٥٠ = ١٥٠٠

د ١٦٠٠ ÷ ٤٠ = ٤٠

هـ ٤٨٠٠٠ ÷ ٦٠ = ٨٠٠

و ٢٠٠٠٠٠ × ٦ = ١٢٠٠٠٠٠

**٢** أوْجِدِ النّاتِجَ.

أ
٧٣٥
× ٢٥
٣٦٧٥
+ ١٤٧٠٠
١٨٣٧٥

ب
٤٢٩
× ٧٥
٣٠٠٣
+ ٢١٤٥٠
٢٤٤٥٣

جـ
٥٣٦
× ١٤٩
٤٨٢٤
٢١٤٤٠
+ ٥٣٦٠٠
٧٩٨٦٤

د
٣٠٥
× ٦١٨
٢٤٤٠
٣٠٥٠
+ ١٨٣٠٠٠
١٨٨٤٩٠

**٣** أوْجِدْ ناتِجَ الْقِسْمَةِ، ثُمَّ تَحَقَّقْ مِنْ صِحَّتِهِ.

أ
٢٦٥ ب ٢
٤ | ٢٦٢
- ٢٤
٢٢
- ٢٠
٢

التحقق ٢٦٥ × ٤ + ٢ = ٢٦٢

ب
٣٠٧ ب ٢
٣٢ | ٩٨٢٦
- ٩٦
٢٢
- ٠٠
٢٢٦
- ٢٢٤
٢٠٢

التحقق ٣٢ × ٣٠٧ = ٩٨٢٦

جـ ٨٧٧ ÷ ٨ = ١٠٩ والباقي ٥

التحقق: ٨ × ١٠٩ + ٥ = ٨٧٧

د ٥٩٣٦ ÷ ٥٣ = ١١٢

التحقق: ٥٣ × ١١٢ = ٥٩٣٦

**٤** يَسْتَهْلِكُ مَصْنَعُ خُبْزٍ ١٥٠ كيلوجرامًا مِنَ الدَّقيقِ يَوْمِيًّا. فَكَمْ كيلوجرامًا مِنَ الدَّقيقِ يَسْتَهْلِكُ الْمَصْنَعُ خِلالَ سَنَةٍ بَسيطَةٍ؟ ١٥٠ × ٣٦٥ = ٥٤٧٥٠ كيلوجرام

تم التحميل من موقع مدرستي school-kw.com www.school-kw.com

ثانيًا:

١ ظَلِّلْ (✓) إذا كانَتِ الْعِبارَةُ صَحيحَةً، وَظَلِّلْ (×) إذا كانَتِ الْعِبارَةُ خَطأً.

أ ١٠٧ ÷ ٥ = ٢١ والْباقي ٢ (✓) (×)

ب ٤ × ٣٠٣ = ١٢٠١٢ (✓) (×)

٢ اِخْتَرِ الْإجابَةَ الصَّحيحَةَ بِوَضْعِ (✓).

أ ٥٠ × ٥٠ × ٥٠ =

١٢٥٠٠٠ ✓ | ١٢٥٠٠ | ٥٠٠٠٠ | ١٥٠

ب ٢٠٠٠٠ ÷ ٥٠٠٠ =

٤٠٠٠ | ٤٠٠ | ٤٠ | ٤ ✓

جـ ٩ × ☐ = ٦٣٠

٤٠ | ٦٠ | ٧٠ ✓ | ٨٠

د يَتَبَرَّعُ تاجِرٌ سَنَوِيًّا لِلْأَعْمالِ الْخَيْرِيَّةِ بِمَبْلَغِ ١٧٠٠ دينارٍ، بِكَمْ دينارًا تَبَرَّعَ في ٥ سَنَواتٍ؟

٨٥٠ | ١٦٩٥ | ١٧٠٥ | ٨٥٠٠ ✓

هـ وَزْنُ صابونَةٍ واحِدَةٍ ١٨٥ جرامًا، ما وَزْنُ ٩٦ صابونَةً مِنَ النَّوْعِ نَفْسِهِ؟

١٦٠٧٧ جرامًا | ١٧٧٦٠ جرامًا ✓ | ٦٠١٧٧ جرامًا | ٧٧١٦٥ جرامًا

و وَزَّعَ مَنْصورٌ مَبْلَغَ ٩٣٦٠ دينارًا مِنْ أَرْباحِ شَرِكَتِهِ عَلى ٣٠ مُوَظَّفًا مُكافَأَةً لَهُمْ بِالتَّساوي، فَما نَصيبُ كُلِّ مُوَظَّفٍ؟

٣٢١ دينارًا | ٣١٢ دينارًا ✓ | ٣٠٠ دينارٍ | ٢١٣ دينارًا

تم التحميل من موقع مدرستي www.school-kw.com

# الْمُراجَعَةُ النِّهائِيَّةُ (جـ)

أوَّلًا:

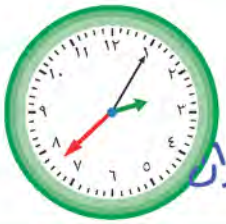

١ أُكْتُبِ الْوَقْتَ الَّذي تُشيرُ إِلَيْهِ السّاعَةُ بِطَريقَتَيْنِ مُخْتَلِفَتَيْنِ.

٨:٣٨:٠٥ او الساعة الثانية وثمانية وثلاثون دقيقة وخمس ثوان

٢ أَكْمِلِ النَّمَطَ الَّذي يُظْهِرُ الْوَقْتَ.

| | | | | |
|---|---|---|---|---|
| ١١:٢٥:٠٠ | ١١:٣٥:٠٠ | ١١:٤٥:٠٠ | ١١:٥٥:٠٠ | ١٢:٠٥:٠٠ |

٣ أَوْجِدِ الْمُدَّةَ:

أ ١٠ :١٣ :٩ ق.ظ. إلى ١١:٤٧:٥٠ ق. ظ.

٢:٣٤:٤

ب ١٠:٠٥:٤٠ ق.ظ. إلى ٢ :١٧ :٤٠ ب. ظ.

٤:١٢:٠٠

٤ بَدَأَ مُساعِدُ السِّباقِ في تَمامِ السّاعَةِ الرّابِعَةِ وانْتَهى بَعْدَ ساعَةٍ وَرُبْعٍ وَخَمْسينَ ثانِيَةً. أُكْتُبِ الْوَقْتَ الَّذي انْتَهى فيهِ مُساعِدٌ مِنَ السِّباقِ بِطَريقَتَيْنِ مُخْتَلِفَتَيْنِ.

الساعة الخامسة والربع وخمسون ثانية

٥:١٥:٥٠

٥ أُكْتُبْ ما يَدُلُّ عَلى الْجُزْءِ الْمُظَلَّلِ.

أ

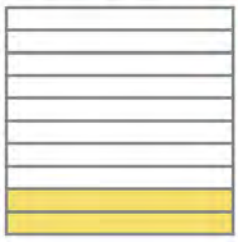

الْكَسْرُ الاِعْتِيادِيُّ $\frac{٢}{١٠}$

الْكَسْرُ الْعَشْرِيُّ ٠,٢

ب

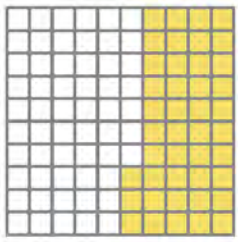

الْكَسْرُ الاِعْتِيادِيُّ $\frac{٤٣}{١٠٠}$

الْكَسْرُ العَشْرِيُّ ٠,٤٣

جـ

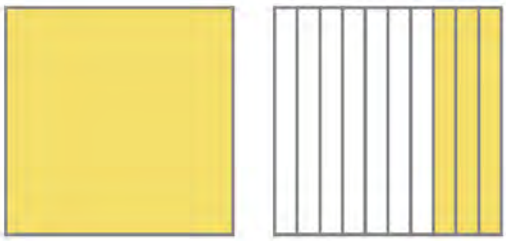

الْعَدَدُ الْكَسْرِيُّ $١\frac{٣}{١٠}$

الْعَدَدُ العَشْرِيُّ ١,٣

تم التحميل من موقع مدرستي school-kw.com www.school-kw.com

**٦** أُكْتُبْ في الصّورَةِ الْعَشْرِيَّةِ.

أ اِثنانِ جُزءٍ مِنْ عَشَرَةٍ ٠,٢

ب تِسْعَةُ أجْزاءٍ مِنْ مِئَةٍ ٠,٠٩

جـ واحِدٌ وَأرْبَعونَ جُزْءًا مِنْ مِئَةٍ ٠,٤١

د ثَمانِيَةٌ صَحيحٌ وَثَلاثَةُ أجْزاءٍ مِنْ عَشَرَةٍ ٨,٣

هـ $\frac{٥}{١٠}$ = ٠,٥

و $\frac{٥}{١٠٠}$ = ٠,٠٥

ز ٧ $\frac{٤}{١٠٠}$ = ٧,٠٤

**٧** أُكْتُبِ الْقيمَةَ الْمَكانِيَّةَ لِلرَّقْمِ الَّذي تَحْتَهُ خَطٌّ.

| ٠,٧٣ | ٩,١٥ | ٠,٨٢ | ٧,٤٦ | ٠,٠٢ |
|---|---|---|---|---|
| ٠,٧٠ | ٠,٠٥ | ٠,٨٠ | ٧,٠٠ | ٠,٠٢ |

**٨** ضَعْ رَمْزَ الْعَلاقَةِ الْمُناسِبَ > أوْ < أوْ = :

أ ٠,٧٢ < ٧,٢

ب ٠,٨٠ = ٠,٨

جـ ٠,٢٤ < ٠,٥

د ٠,٨ < ٠,٧٥

هـ ١ < ٠,٩٩

و ٠,٠٣ < ٠,٣

**٩** أوْجِدِ النّاتِجَ.

أ
٦,٧٢
+ ١,٥٣
٨,٢٥

ب
٤,٣٠
− ١,١٢
٣,١٨

جـ ٩,٢٦ + ٢ = ١١,٢٦

د ٥ − ٠,١٧ = ٤,٨٣

**١٠** قَرِّبْ إلى أقْرَبِ عَدَدٍ كُلِّيٍّ:

| ١,٢٩ | ٩,٨ | ٢,٥١ | ٠,٦٤ | ١٦,٣٧ |
|---|---|---|---|---|
| ١ | ١٠ | ٣ | ١ | ١٦ |

ثانِيًا: **١** ظَلِّلْ ✓ إذا كانَتِ الْعِبارَةُ صَحيحَةً، وَظَلِّلْ ✗ إذا كانَتِ الْعِبارَةُ خَطَأً.

أ الْعَدَدُ ٣,٠٩ ≈ ٤ عِنْدَ تَقْريبِهِ إلى أقْرَبِ عَدَدٍ كُلِّيٍّ. ✓

ب عَدَدُ الْأشْهُرِ الَّتي عَدَدُ أيّامِها ٣٠ يَوْمًا هُوَ ٥ أشْهُرٍ. ✓

جـ ٢٥٠ ثانِيَةً = ٤ دَقائِقَ. ✓

د ٠,٣ ، ٠,٣٠ كَسْرانِ عَشْرِيّانِ مُتَكافِئانِ. ✗

موقع مدرستي www.school-kw.com

٢ اِخْتَرِ الْإجابَةَ الصَّحيحَةَ بِوَضْعِ ✓.

أ قَطَعَ خَليفَةُ مَسافَةَ ١,٠٨ كيلومترٍ، ثُمَّ اسْتَراحَ وَأكْمَلَ بَعْدَها مَسافَةَ ١,٢ كيلومترٍ. مَجْموعُ ما قَطَعَهُ خَليفَةُ =

٣ كيلومتراتٍ ○ | ٢,٢٨ كيلومترٍ ● | ٠,٦ كيلومترٍ ○ | ٠,١٢ كيلومترٍ ○

ب عِنْدَ إضافَةِ ٢,١ إلى ٠,٠٩ يُصْبِحُ النّاتِجُ:

٢,٩١ ○ | ٢,٨ ○ | ٢,١٩ ● | ٠,٣٠ ○

جـ الْعَقْدُ = _____

سَنَةٌ واحِدَةٌ ○ | ١٠ سَنَواتٍ ● | ١٠٠ سَنَةٍ ○ | ١٠٠٠ سَنَةٍ ○

د عَدَدُ أيّامِ السَّنَةِ الْكَبيسَةِ ≈

٣٦٦ يَوْمًا ● | ٣٦٥ يَوْمًا ○ | ٣٦٤ يَوْمًا ○ | ٣٦٣ يَوْمًا ○

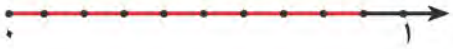

هـ رَمْزُ الْكَسْرِ الْعَشْرِيِّ الدّالِّ عَلى الْجُزْءِ الْمُظَلَّلِ

١ ○ | ٠,٩ ● | ٠,١ ○ | ٠,٠٩ ○

و ناتِجُ طَرْحِ ٠,٢٥ مِنْ ٨ يُساوي:

٧٥,٧ ○ | ٨,٢٥ ○ | ٧,٧٥ ● | ٧,٢٥ ○

تم التحميل من موقع مدرستي school-kw.com www.school-kw.com

# الْمُراجَعَةُ النِّهائِيَّةُ (د)

أوَّلًا:

١ أُكْتُبِ اسْمَ الشَّكْلِ.

أ 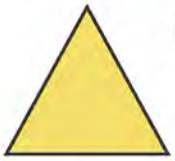 مثلث

ب 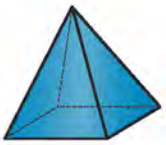 هرم

جـ 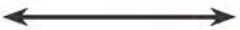 مستقيم

د 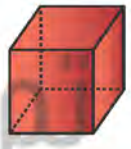 مكعب

هـ 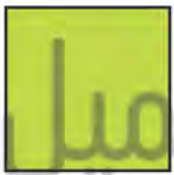 مربع

و  قطعة مستقيمة

ز 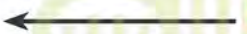 شعاع

ح 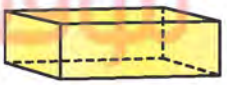 شبه مكعب

ط 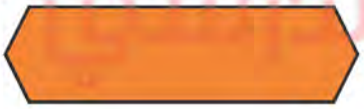 سداسي

ي 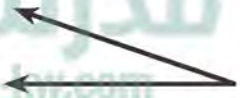 زاوية

ك 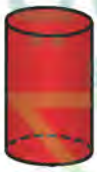 اسطوانة

٢ أوْجِدْ مُحيطَ مُرَبَّعٍ طولُ ضِلْعِهِ يُساوي ٩ م.

٣ أكْمِلْ:

أ ٦٠٠٠ سم = ٦٠ م

ب ٣ لتر = ٣٠٠٠ مل

جـ ٥٠ سم = ٥٠٠ مم

د ١٢ كجم = ١٢٠٠٠ جرام

هـ ٤٠ سم = ٤ دسم

و ٧٠٠٠ جم = ٧ كجم

تم التحميل من موقع مدرستي الكويتية www.school-kw.com

٤ بِاسْتِخْدامِ الْمِسْطَرَةِ، أَرْسُمْ عَلى الشَّبَكَةِ:

أ

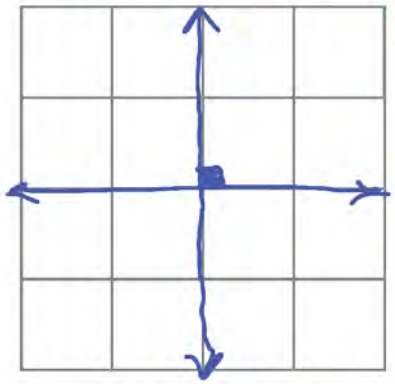

مُسْتَقيمانِ مُتَعامِدانِ

ب

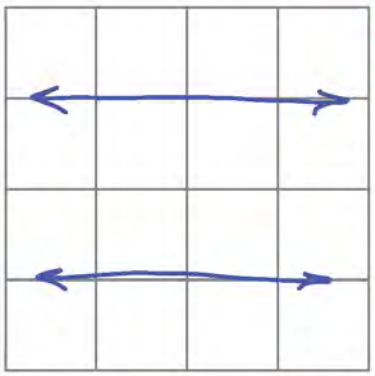

مُسْتَقيمانِ مُتَوازِيانِ

ثانِيًا:

١ ظَلِّلْ ✓ إذا كانَتِ الْعِبارَةُ صَحيحَةً، وَظَلِّلْ ✗ إذا كانَتِ الْعِبارَةُ خَطَأً.

أ مُرَبَّعٌ مِساحَتُهُ ١٦ سنتيمترًا مُرَبَّعًا فَإِنَّ طولَ ضِلْعِهِ = ٨ سم

✓

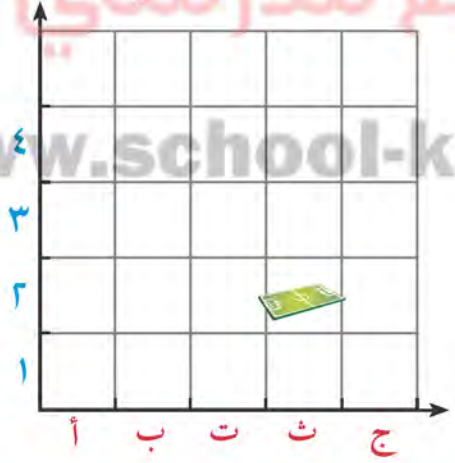

ب الْمَوْقِعُ الَّذي يُحَدِّدُ مَكانَ مَلْعَبِ كُرَةِ الْقَدَمِ هُوَ ث ٢

✗

٢ اِخْتَرِ الْإِجابَةَ الصَّحيحَةَ بِوَضْعِ ✓.

أ عَدَدُ أَحْرُفِ شِبْهِ الْمُكَعَّبِ:

| ٩ أَحْرُفٍ | ١٠ أَحْرُفٍ | ١١ حَرْفًا | ١٢ حَرْفًا |
|---|---|---|---|
| ○ | ○ | ○ | ● |

تم التحميل من موقع مدرستي
مدرستي school-kw.com
www.school-kw.com

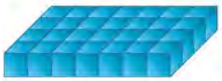

ب حَجْمُ الْمُجَسَّمِ الْمَرْسومِ =

٤ وَحَداتٍ مُكَعَّبَةٍ ○ | ٧ وَحَداتٍ مُكَعَّبَةٍ ○ | ١١ وَحْدةً مُكَعَّبَةً ○ | ٢٨ وَحْدةً مُكَعَّبَةً ●

جـ عَدَدُ خُطوطِ التَّناظُرِ لِلْمُرَبَّعِ:

١٠ خُطوطٍ ○ | ٨ خُطوطٍ ○ | ٤ خُطوطٍ ● | خَطّانِ ○

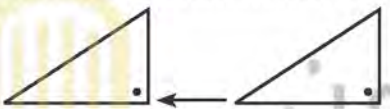

د الْحَرَكَةُ الَّتي تَمَّتْ عَلى الشَّكْلِ التّالي:

إزاحَةٌ ● | اِنْعِكاسٌ ○ | دَوَرانٌ ○ | لَيْسَ أيٌّ مِمّا سَبَقَ ○

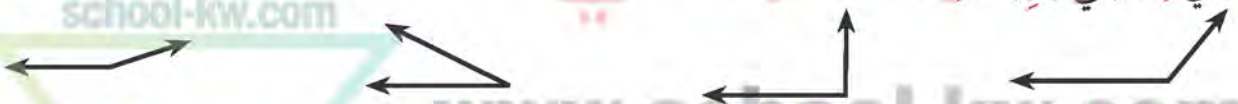

هـ أيٌّ مِمّا يَلي زاوِيَةٌ قائِمَةٌ؟

○ | ● | ○ | ○

و مِساحَةُ مُسْتَطيلٍ طولُهُ ٥ سم وَعَرْضُهُ ٤ سم تُساوي

٩ سنتيمتراتٍ مُرَبَّعَةٍ ○ | ١٨ سنتيمترًا مُرَبَّعًا ○ | ٢٠ سنتميترًا ○ | ٢٠ سنتميترًا مُرَبَّعًا ●

ز ٥٠٠٠ مليمترٍ =

٥ م ● | ٥٠ م ○ | ٥٠٠ م ○ | ٥٠٠٠ م ○

تم التحميل من موقع مدرستي school-kw.com www.school-kw.com

تم التحميل من
موقع مدرستي
www.school-kw.com