تم تحميل الملف من
موقع مدرستي
www.school-kw.com

الوحدة الثالثة

العالم الإسلامي
تحديات وحلول

أولاً	المشكلات البيئيّة في دول العالم الإسلامي

المشكلات البيئيّة في دول العالم الإسلامي :

١ - التلوث البيئي:

أ- التلوث الهوائي . ب- التلوث المائي . ج- التلوث الضوضائي . د-تلوث التربة .

٢- تحديات بيئية أخرى:

أ- الاحتباس الحراري .

ب-النفايات .

٣- العالم الإسلامي في مواجهة التحديات البيئية .

ثانياً	التحديات الاقتصادية التي تواجه دول العالم الإسلامي

١- الانفجار السكاني . ٢- الفقر . ٣-العولمة الاقتصادية . ٤- التكامل الاقتصادي .

ثالثاً	التحديات السياسية التي تواجه دول العالم الإسلامي

١- مشكلة الحدود السياسية .

٢ - مشكلة الأقليات الإسلاميــة .

٣- مشكلة الحروب والدمار (نماذج من دول العالم الإسلامي) .

رابعاً	المشكلات الاجتماعية والثقافية التي تواجه دول العالم الإسلامي

١ - مشكلة إدمان المخدرات .

٢-مشكلة الأمية .

التقويم	

تم تحميل الملف من
موقع مدرستي
www.school-kw.com

ستتعرف في هذه الوحدة على ما يلي:

١ المشاركة في ابتكار الحلول المناسبة للقضايا والتحديات التي تواجه البيئة في العالم الاسلامي .

٢ مشكلات العالم الإسلامي الاقتصادية والاجتماعية والسياسية وطرق علاجها .

٣ تقديم الآراء العلمية المناسبة تجاه التحديات والصعوبات التي تواجه عالمنا الإسلامي في مختلف المجالات .

٤ كيفيّة تطبيق المفاهيم المتعلّقة بالوحدة الدراسيّة .

تم تحميل الملف من
موقع مدرستي
www.school-kw.com

أولاً: المشكلات البيئيّة في دول العالم الإسلامي

١ - التلوث البيئي:

هناك مشكلات بيئية لها أثر مباشر على صحة الإنسان ، بحيث تؤثر على الهواء الذي يتنفسه ، والماء الذي يشربه ، والطعام الذي يأكله ، والصوت الذي يسمعه وعندما تتعرض تلك العناصر للتلوث تصبح خطراً وذات تأثير شديد على التوازن البيئي ، والجدير بالذكر أن هذا الخطر البيئي قد ظهر مع بداية قيام الثورة الصناعية ، وما رافقها من آثار سلبية بيئية على (الهواء - الماء - التربة)كل هذه العناصر تجتمع في مفهوم واحد هو : التلوث البيئي .

مصادر التلوث البيئي:

أ- مصادر طبيعية : مثل البراكين والغبار وغيرها .

ب- مصادر بشرية : مثل النفايات الناتجة عن بعض التطور الصناعي - الاستخدام المفرط للأسمدة - رش المبيدات الحشرية على المزروعات - الحروب - الانفجارات النووية .

التلوث البيئي

هو أي تغيير غير مرغوب به في الخواص الطبيعية أو الكيميائية أو البيولوجية للبيئة المحيطة (الهواء - الماء - التربة) والذي قد يتسبب في الإضرار بحياة الإنسان والكائنات الأخرى .

نشاط (١)

ناقش مع معلمك و زملائك أهم سلوكيات الأفراد والمجتمعات الإيجابية والسلبية تجاه البيئة الطبيعية من حولنا، ثم اكتبها حسب ما هو مناسب في الجدول التالي:

السلوكيات والاتجاهات الإيجابية	السلوكيات والاتجاهات السلبية
١- المحافظة على الممتلكات العامة من التلف .	١-رمي المخلفات على الأرض في المدرسة وفي الأماكن العامة .
٢- وضع المخلفات في الأماكن المخصصة لها	٢- الاستهلاك الخاطئ للكهرباء والماء
٣- استبدال أكياس البلاستيك بالورق	٣- الاعتماد على مصادر ملوثة لانتاج الطاقة
٤- استخدام الطاقة الشمسية	٤- الرعي الجائر

تم تحميل الملف من
موقع مدرستي
www.school-kw.com

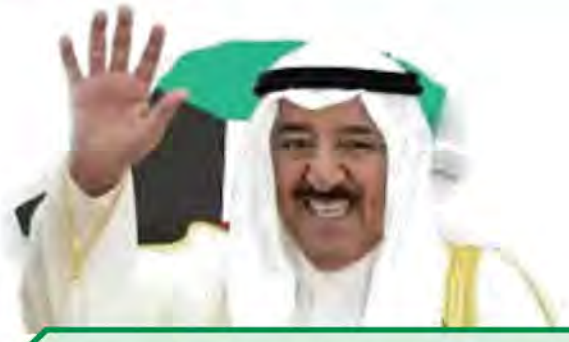

افتخر

أن لدولة الكويت دوراً كبيراً في مواجهة تحديات البيئة حيث كان لصاحب السمو أمير البلاد الشيخ صباح الأحمد الجابر الصباح(قائد العمل الإنساني) دورٌ رائدٌ في تعزيز مبادئ الإنسانية والأمن الإنساني في تهيئة بيئة نظيفة خالية من التلوث للعيش فيها ، لذلك تم إنشاء شرطة البيئة في دولة الكويت عام ٢٠١٥م .

نشاط (٢)

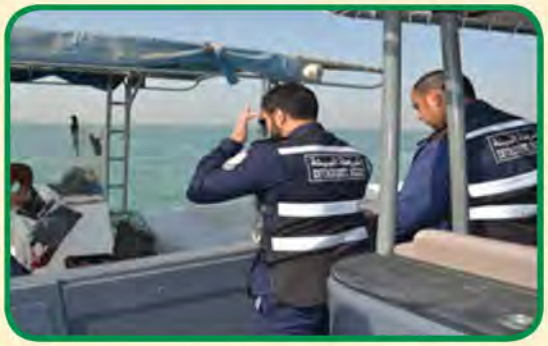

ابحث في موقع وزارة الداخليّة الإلكتروني، أو باستخدام رمز (QR code) عن دور شرطة البيئة في دولة الكويت، وما هي أهم إنجازاتها؟

دور شرطة البيئة : .....

تطبيق القوانين البيئية .....

عمل جولات تفتيشية على الأماكن العامة

أهم الإنجازات : .....

ضبط المخالفين لقوانين البيئة .....

عمل حملات توعوية للمحافظة على البيئة

.....

تم تحميل الملف من
موقع مدرستي
www.school-kw.com

والجدير بالذكر بأن علماء البيئة صنفوا التلوث البيئي إلى أنواع هي:

أنواع التلوث البيئي

- أ – التلوث الهوائي
- ب – التلوث المائي
- ج – التلوث الضوضائي
- د – تلوث التربة

أ- التلوث الهوائي:

يعتبر تلوث الهواء من أخطر أنواع التلوث البيئي لاسيما أن الأوكسجين المحمول في هذا الهواء أحد أسباب الحياة ، فبدونه لا تتم الحياة على هذا الكوكب ، وعلى الرغم من ذلك لم يستطع الإنسان حماية البيئة من التدهور والتغير غير المرغوب فيه بالشكل المطلوب رغم جهوده المبذولة للحد من التلوث الهوائي ، وكما ذكرنا أن هذه المشكلة كانت نتيجة للثورة الصناعية .

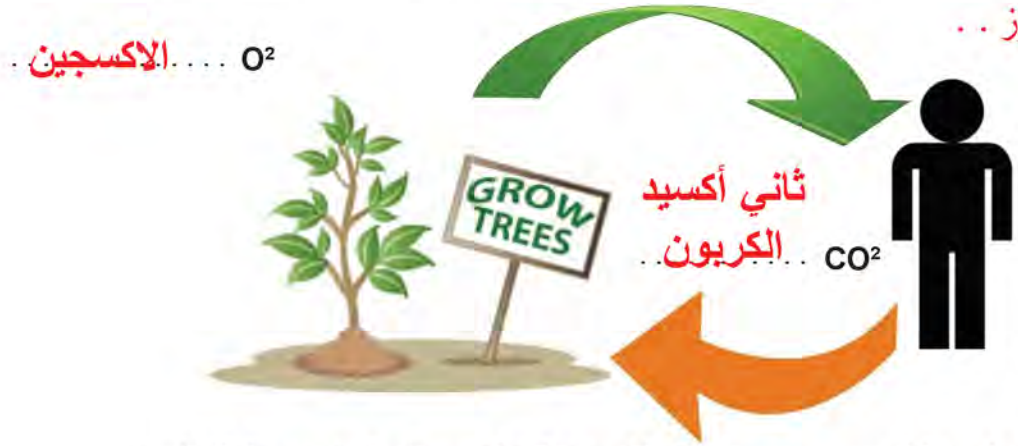

اكتب أسماء الرموز . .

شكل (٢٩) مخطط سهمي يوضح العلاقة الإيجابية المتبادلة في خلق التوازن في النظام الهوائي

نماذج من الدول الإسلامية التي تعاني من التلوث الهوائي :

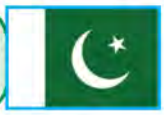

بلغت نسبة التلوث الهوائي في باكستان ٤٠ ٪ بسبب عوادم السيارات .

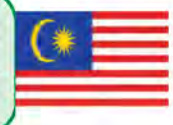

يمثل التلوث الهوائي في ماليزيا خطراً على الشعب نظراً لما يسمى بالتلوث الدخاني أو الضبابي .

تم تحميل الملف من
موقع مدرستي
www.school-kw.com

نشاط (١)

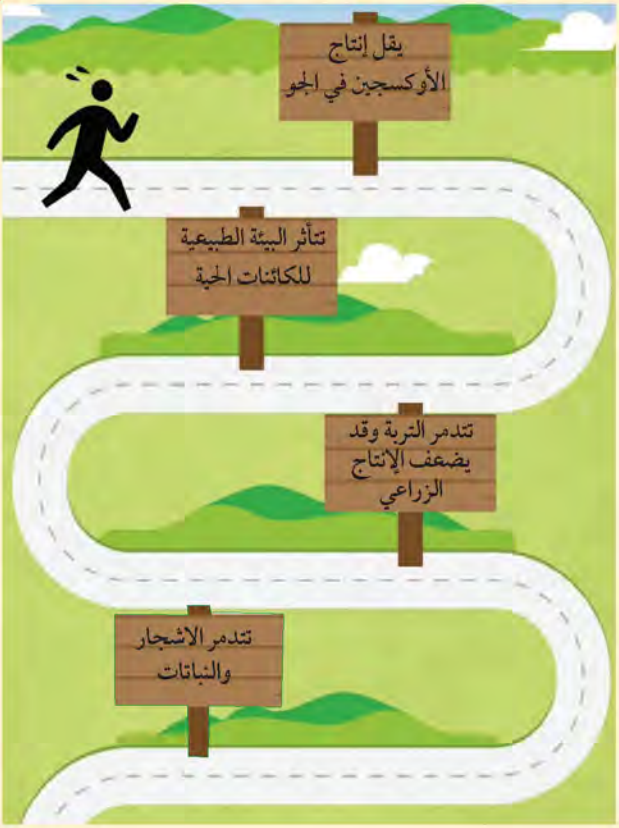

ماذا يحدث لو

أصيبت منطقة زراعية في إحدى الدول الإسلامية بحريق هائل .

النتيجة : - تتأثر البيئة الطبيعة للكائنات الحية

- تدمير الاشجار والنباتات

- يقل انتاج الاكسجين في الجو

- تدمير التربة ، وقد يضعف الانتاج الزراعي

أثر التلوث الهوائي:

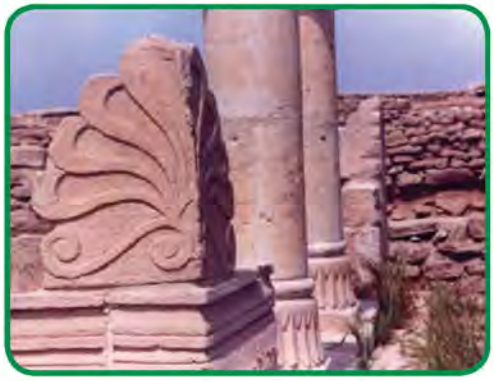

- سبب رئيسي لأمراض القلب والأوعيّة الدمويّة ، وأمراض الرئة ، وضيق التنفس .
- اضطراب في الجهاز العصبي .
- تآكل وتلف المباني والمنشآت والآثار .

نشاط (٢)

اقترح حلولاً للحد من تفاقم مشكلة تلوث الهواء في دول العالم الإسلامي.

مراقبة استخدام المواد التي تضر بطبقة الأوزون

التخلص من النفايات بطرق صحيحة ومنع دفنها أو حرقها

تم تحميل الملف من
موقع مدرستي
www.school-kw.com

ب- التلوث المائي:

وهو من أخطر أشكال التلوث البيئي ، لأن الماء هو المادة الضروريّة لبقاء الحياة على سطح الأرض فأي خلل بهذا العنصر الأساسي سيؤدي إلى تدهور واختلال بقية نظام الحياة والنظام البيئي .
حيث يقول الله عز وجل : ﴿وَجَعَلْنَا مِنَ ٱلْمَآءِ كُلَّ شَىْءٍ حَىٍّ﴾ سورة الأنبياء الآية ٣٠ .

نماذج من الدول الإسلامية التي تعاني من التلوث المائي

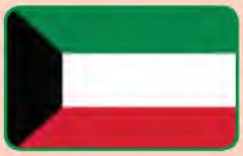

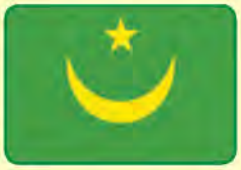

تعرضت دولة الكويت لتلوث بيئي خطير بسبب الغزو العراقي ١٩٩٠م البائد عندما قامت قوات النظام العراقي الغاشم وبشكل متعمد بسكب كميات كبيرة من النفط الكويتي بمياه الخليج العربي مكونة بقعة نفطيّة كبيرة ، كما تكونت سحابة دخانيّة كثيفة ناتجة عن احتراق آبار النفط الكويتية لمدة سبعة أشهر أثناء وبعد حرب التحرير في عام ١٩٩١م ، وكان لهذا أثرٌ كبيرٌ في تلوث مياه الخليج عن طريق تساقط الأمطار الحمضية في مياه الخليج العربي . وفي حادثة أخرى عام ٢٠٠١م تم ضخ مياه المجاري في جون الكويت ، وهذا أدى إلى نفوق كثير من الأسماك ، وتكررت هذه الظاهرة عدة سنوات كما حدث آخرها في عام ٢٠١٧ .

عانت موريتانيا ٢٠١٧ من شدة التلوث المائي ، نتيجة لتسرب كميات كبيرة من بقع الزيت من البواخر ، الأمر الذي أدى إلى نفوق كم هائل من الأسماك .

تم تحميل الملف من
موقع مدرستي
www.school-kw.com

أثر التلوث المائي

يترتب على التلوث المائي عدة آثار سلبية أهمها :

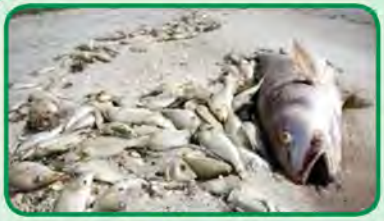

- هلاك الكائنات البحرية الحيوانية والنباتية .

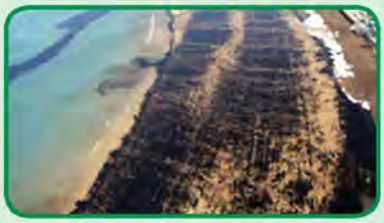

- فقدان السواحل لقيمتها الاقتصادية والسياحية.

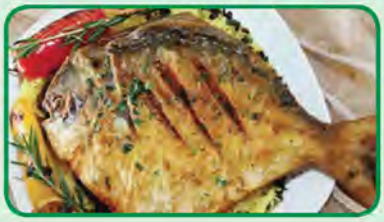

- التأثير على صحة الإنسان لاعتماده على الغذاء البحري الذي يعتبر من أهم مصادر الغذاء الغنية بالمعادن والقيمة الغذائية.

نشاط

ماذا يحدث لـــو :

تسرب نفط من إحدى ناقلات النفط إلى أحد المسطحات المائية التي تطل عليها دول العالم الإسلامي (الخليج العربي - البحر المتوسط - البحر الأحمر . . .)

تقوم البقعة النفطية بحجب أشعة الشمس وهذا يؤدي لضعف النباتات البحرية التي تتغذى عليها الأسماك الصغيرة والتي سوف تقل بسبب قلة النبات مما يؤدي لقلة الأسماك الكبيرة وارتفاع أسعار الأسماك في السوق ، ثم تؤثر هذه البقعة على الشواطئ وهذا يؤدي لقلة النشاط السياحي مما يتسبب بخسائر اقتصادية

تم تحميل الملف من
موقع مدرستي
www.school-kw.com

جـ -التلوث الضوضائي:

مشكلة التلوث الضوضائي عرفت أنها الإزعاج أو الضجيج وهي إحدى ملوثات البيئة ولا تقل خطورة عن غيرها من الملوثات الأخرى .

التلوث الضوضائي

أسبابه	نتائجه
وسائل النقل السيارات بأنواعها المختلفة ، والطائرات ، والقطارات وغيرها .	الضوضاء الشديدة تؤدي إلى ضرر خطيرفي الجهاز السمعي .
عمليات البناء والهدم وأصوات آلات الحفر	التوتر العصبي لدى الإنسان

نشاط

اذكر أسباب ، و نتائج التلوث الضوضائي من حولنا .

السيارات : تسبب المناطق المزدحمة توتر عصبي للإنسان

المصانع : تؤدي إلى ضرر في الجهاز السمعي للعاملين

هل تعلم

أن القاهرة عاصمة مصر تعتبر نموذجاً للتلوث الضوضائي في العالم الإسلامي نظراً لوجود عدد كبير من السيارات فيها .

تم تحميل الملف من
موقع مدرستي
www.school-kw.com

د- تلوث التربة:

تعتبر التربة عنصراً مهماً من عناصر البيئة الطبيعيّة نظراً ، لأنها المصدر الرئيسي لإنتاج الغذاء . حيث يؤدي تدهور التربة وتلوثها لمشكلات مرتبطة بالزراعة مما ينتج عنه مشكلة التصحر وانجراف التربة .

تلوث التربة.

أسبابه	نتائجه
الإفراط باستخدام المبيدات الحشرية على المزروعات النباتية .	الاخلال بالتوازن البيئي للتربة .
المخلفات الصناعية والكيميائية والبشرية (النفايات) .	ضعف عمليات البناء الضوئي للنبات .
الأمطار الحمضية .	انحسار الغطاء النباتي .

أدى تدهور التربة وتلوثها إلى انحسار الغطاء النباتي والزراعة ، ونتج عنه زيادة في مشكلة التصحر :

التصحر: وهو انجراف التربة على المدن والمناطق الزراعية .

نشاط (١)

ماهو دورك في الحفاظ على البيئة النباتية والتربة من التدهور والتلوث؟

تقليل استخدام المبيدات والأسمدة في الأنشطة الزراعية .....

زراعة المزيد من الأشجار ، لأنها ستحافظ على التربة وتنتج غاز الاكسجين اللازم لعملية التنفس

التخلص من النفايات والمخلفات بوضعها في الأماكن المخصصة لها ، وذلك لمنع انتشار الأوبئة والأمراض والتلوث والحفاظ على نظافة البيئة

تم تحميل الملف من
موقع مدرستي
www.school-kw.com

هل تعلم

أكد مؤتمر الأمم المتحدة للتصحر عام١٩٧٧ بأن التصحر عملية بشريّة من صنع الإنسان ، ففي الدول الإسلامية نجد أن مصر وجيبوتي ودول الخليج العربيّة عداً سلطنة عُمان نسبة التصحر فيها تصل إلى حوالي ٩٠٪ و يتسم مُناخها بالجفاف وشدة الحرارة .

نشاط (٢)

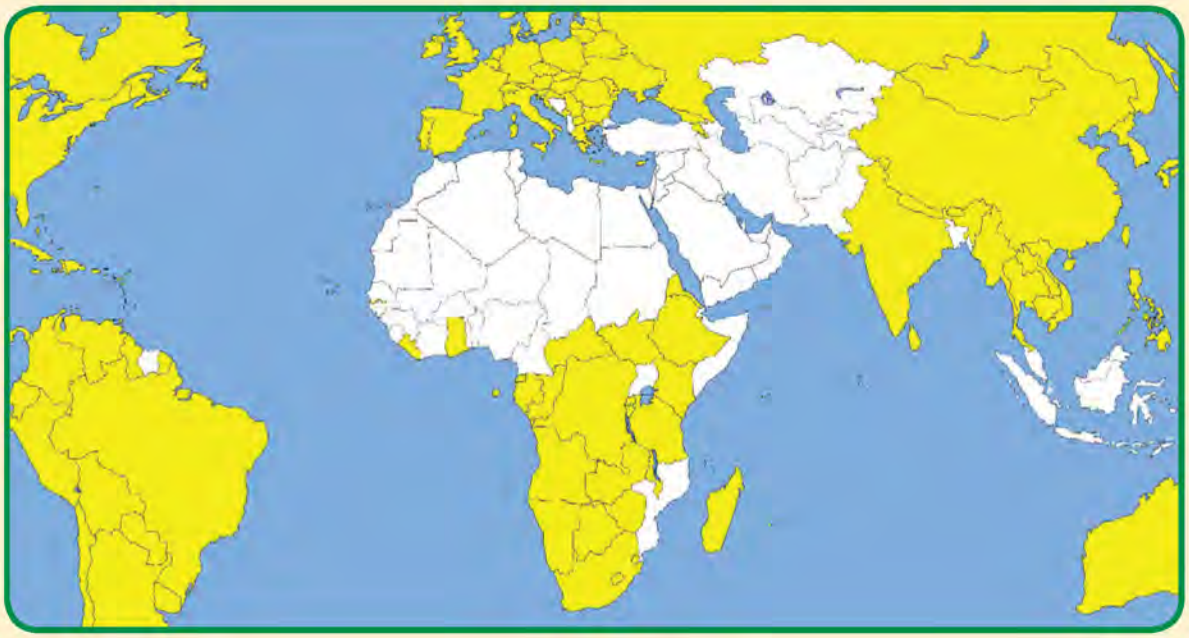

توجد دول إسلامية تصل نسبة التصحر فيها ما بين ١٠ - ٥٠٪ ، ومنها لبنان وسوريا والسودان والعراق والسنغال غرباً حتى الصومال شرقاً .

قم بتحديد مواقع هذه الدول على الخريطة التالية بالاستعانة بالأطلس المدرسي .

شكل (٣٠) خريطة صماء لدول العالم الإسلامي

تم تحميل الملف من
موقع مدرستي
www.school-kw.com

٢-تحديات بيئية أخرى.

أ- الاحتباس الحراري.

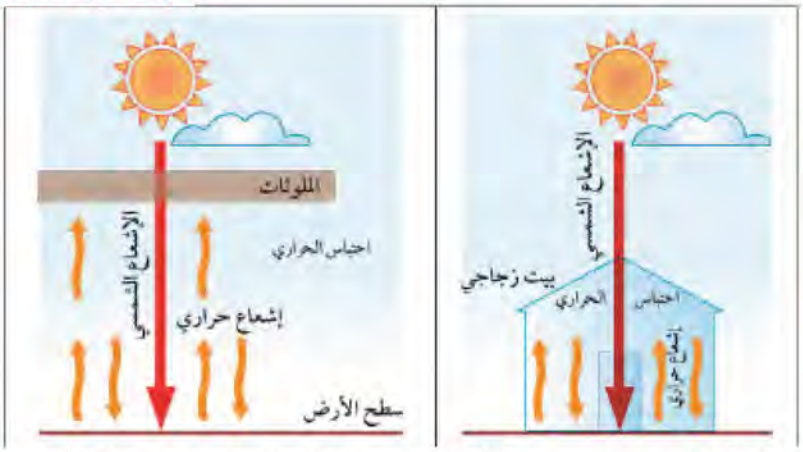

وقفة تحدث

اشرح لمعلمك ما تلاحظه في الصورة التي أمامك .

شكل (٣١) يوضح ظاهر حدوث الاحتباس الحراري في البيت الزجاجي وعلى سطح الأرض

ما هو الاحتباس الحراري؟ وماهي أسبابه؟

الاحتباس الحراري: ارتفاع درجات حرارة الأرض عن معدلها الطبيعي مما يؤدي إلى تغيرات مُناخية .

أسبابه : نتيجة الزيادة المستمرة لغاز ثاني أكسيد الكربون في الهواء الجوي بسبب نشاطات الإنسان الملوثة للبيئة ، فإن ذلك يؤدي إلى إحداث تغيرات في معدل درجات الحرارة ويؤثر على التوازن الطبيعي في البيئة .

النتائج المتوقعة : احتباس الحرارة في طبقة الغلاف الجوي القريبة من سطح الأرض مسببة ارتفاعاً تدريجيّاً في معدل درجات الحرارة . مما يؤدي ذلك إلى تغيير المُناخ . مثل : **ذوبان الجليد في القطب الشمالي والجنوبي وغرق مناطق كثيرة من العالم** . الغاز الأول المسؤول عن الاحتباس الحراري هو **غاز ثاني أكسيد الكربون** .

أضف إلى معلوماتك:

يرى بعض علماء البيئة إن إعصار **جونو أو غونو** عام ٢٠٠٧ الذي ضرب سواحل سلطنة عُمان الشرقية باتجاه سواحل الإمارات الشرقية وسواحل إيران الجنوبية الشرقية كان نتيجة لظاهرة الاحتباس الحراري .

تم تحميل الملف من
موقع مدرستي
www.school-kw.com

ب - النفايات:

نتيجة لسرعة التقدم الصناعي ، والسلوك الاستهلاكي لدى الإنسان زادت كميّة المخلفات الصناعيّة والمنزليّة والزراعية والبنائيّة ، بجميع حالتها الصلبة ، والسائلة ، والغازية سواء الخطرة منها أو غير الخطرة ، مما أدى إلى صعوبة التخلص منها بطريقة آمنة على البيئة وهذا قد نتج عنه ضررٌ فادحٌ أدى إلى تدمير البيئة .

النفايات : هي أي مواد زائدة وغير مرغوبة من مخلفات البيئة أو الفضلات .

وقفة تحدث:

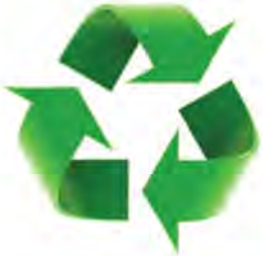

تجد هذا الشعار الذي أمامك على كثير من المنتجات الورقيّة والبلاستيكية وغيرها في المنزل أو الأسواق . ناقش معلمك ماذا يعني هذا الشعار .

التدوير : إعادة استخدام المخلفات لإنتاج منتجات أخرى أقل جودة من المنتج الأصلي .

نشاط (١)

ماذا يحدث لو؟

توقف عمال النظافة عن العمل لمدة أسبوع عن تنظيف (الشوارع - المدرسة - الحدائق - شواطئ البحر - الأماكن العامة).

سوف تزيد المخلفات في كل انحاء المجتمع .....

تنتشر الأمراض .....

.....

تم تحميل الملف من
موقع مدرستي
www.school-kw.com

نشاط (٢)

ناقش أفراد مجموعتك في البحث عن حل لمشكلة النفايات، ثم ألصق صوراً توضح هذا الحل .

فرز النفايات

السلوك الانتقائي عند شراء المواد الاستهلاكية

تعلم مهارات وطرق جديدة لإعادة استعمال الخامات المنزلي

هل تعلم

هل تعلم : أن عمال النظافة في الكويت توقفوا عن العمل لعدة أشهر في أثناء الغزو العراقي الغاشم على دولة الكويت ، ولكن الشعب الكويتي الأصيل صغيراً وكبيراً عملوا على تنظيف الشوارع وجمع النفايات وقاموا بأنواع عدة من العمل التطوعي .

تم تحميل الملف من
موقع مدرستي
www.school-kw.com

٣- العالم الإسلامي في مواجهة التحديات البيئية .

تعرفنا على أن التلوث البيئي جعل دول العالم الإسلامي تواجه تحديات ومشكلات بيئية كثيرة ، ولمواجهة هذه المشكلة اتجهت كثيرٌ من دول العالم الإسلامي إلى برامج التنمية المستدامة .

التنمية المستدامة : عبارة عن برامج تحسين نوعية الحياة ، ولا تتحقق إلا بمشاركة جميع المواطنين من أجل تحسين نوعيّة الحياة وفق بيئة صحيّة آمنة ومستقرة ومتقدمة .

نماذج من الدول الإسلامية التي سعت لتحقيق التنمية :

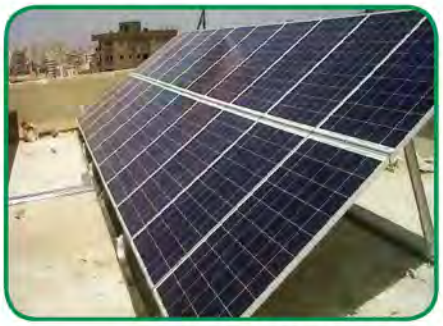

الكويت: أعلنت دولة الكويت عن خطط لتوليد ١٥٪ من احتياجاتها من الطاقة من خلال المصادر المتجددة بحلول عام ٢٠٣٠ . وبحلول عام ٢٠١٧تم تشغيل أول محطة كهرباء تعمل بالطاقة الشمسية . ومن المتوقع اكتمال مشروع رائد لإنتاج ٧٠ ميجاوات من الكهرباء في منطقة الشقايا في غرب الكويت .

شكل (٣٢) صورة الطاقة الشمسية كطاقة بديلة نظيفة للبيئة

السعودية : منذ أعوام وضعت السعودية خططاً طموحة لبناء قطاع لتوليد (٤١) ميجاوات من الكهرباء بالطاقة الشمسية خلال عشرين عاماً ، لتصل مشاركته إلى نحو الثلث في شبكة الكهرباء الوطنية . وبحلول عام ٢٠٤٠م سوف يتم توليد الكهرباء بالطاقة الشمسية لكافة مناطق المملكة .

مصر: قامت بتشغيل مدرسة بالطاقة الشمسية .

نشاط (١)

أجب عن التالي:

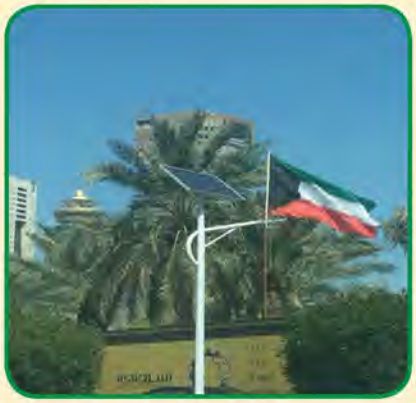

أ- ما نوع الطاقة المستخدمة في الصورة؟ .

الطاقة الشمسية

ب- لماذا تستخدم دولة الكويت هذا النوع من الطاقة؟

لأنه لا ينتج عنها ملوثات للبيئة وقوة أشعة الشمس طوال العام

تم تحميل الملف من
موقع مدرستي
www.school-kw.com

نشاط (٢)

اختر الرقم المناسب للشكل الذي يعبر عن الموضوع من وجهة نظرك، ثم اكتب تعليقاً مناسباً:

١- إنشاء مشروع المدن الصحية في دولة الكويت من أجل تحقيق أهداف التنمية المستدامة.

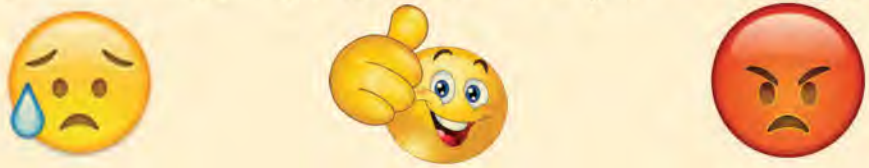

١ ٢ ٣

التعليق : يساهم في المحافظة على صحة السكان

٢- أحد المصانع يساهم في تدمير البيئة.

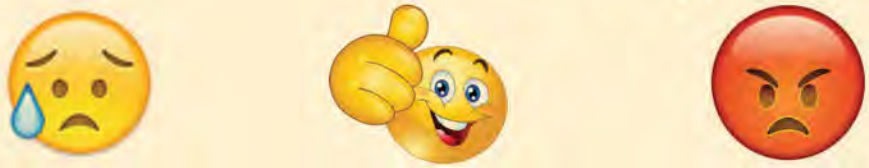

١ ٢ ٣

التعليق : يجب إغلاق المصنع واستخدام الطاقة النظيفة في توليد الطاقة

٣- شركات الأحذية الرياضية تصنع الأحذية من تدوير النفايات البلاستيكية .

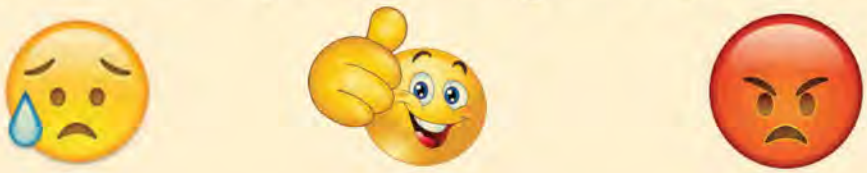

١ ٢ ٣

التعليق : يساهم في المحافظة على الموارد البيئية

٤- غرامة مالية ضخمة لكل من يسرف في المياه والكهرباء.

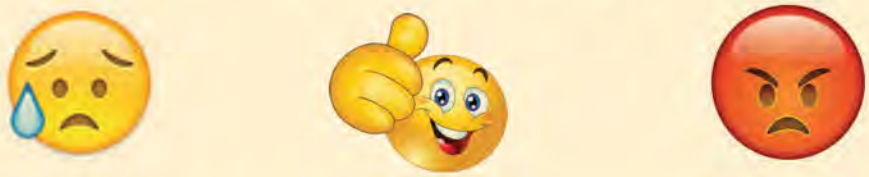

١ ٢ ٣

التعليق : يؤدي إلى الحد من الإسراف في استهلاك الكهرباء والماء

تم تحميل الملف من
موقع مدرستي
www.school-kw.com

ثانياً : التحديات الاقتصادية التي تواجه دول العالم الإسلامي

﴿ سُبْحَٰنَ ٱلَّذِى خَلَقَ ٱلْأَزْوَٰجَ كُلَّهَا مِمَّا تُنۢبِتُ ٱلْأَرْضُ وَمِنْ أَنفُسِهِمْ وَمِمَّا لَا يَعْلَمُونَ ﴿٣٦﴾ ﴾ سورة يس الآية (٣٦)

تواجه دول العالم الإسلامي تحديات كثيرة في المجال الإقتصادي وتقف كثير من دوله عاجزة عن المعالجة الصحيحة لهذه المشكلات .

وهي كالتالي :

١ -

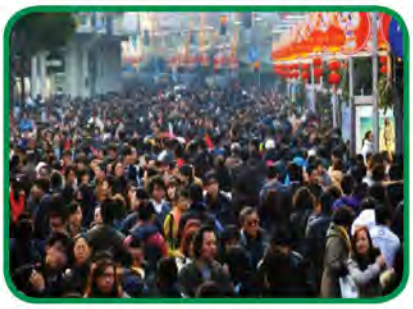

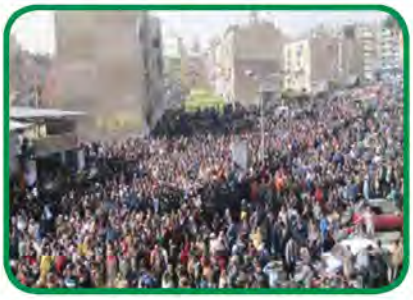

الانفجار السكاني : هو الزيادة الكبيرة في أعداد السكان .

يرجع السبب الرئيسي لزيادة عدد السكان إلى الزيادة الطبيعية وغير الطبيعية . ناقش معلمك حول مفهوم الزيادة الطبيعية والزيادة غير الطبيعية وأثرهما على المشكلة السكانية .

ولهذا تظهر المشكلة السكانية نتيجة لعدم التوازن بين عدد السكان والموارد والخدمات ، وفرص العمل ، وارتفاع المستوى المعيشي مما تسبب في مشكلات كثيرة أخرى مثل : الجريمة ، البطالة ، الطلاق ، المخدرات .

شكل (٣٣) صورة توضح الانفجار السكاني في إحدى دول العالم الإسلامي

- يبلغ عدد سكان الكويت (٤,٥٣٢,٠٤٨) ماذا لو زاد عدد السكان إلى ١٥ مليون نسمة ؟ !
- هل تستطيع الخدمات التي تقدمها أن تغطي حاجة السكان ؟

نشاط (١)

- ماذا تتوقع أن ينتج عن زيادة عدد السكان في دولة الكويت عبر السنوات القادمة؟

. زيادة الطلب على موارد الدولة مما يؤدي لنقص الخدمات وارتفاع اسعارها . . . .

تم تحميل الملف من
موقع مدرستي
www.school-kw.com

نشاط (٢)

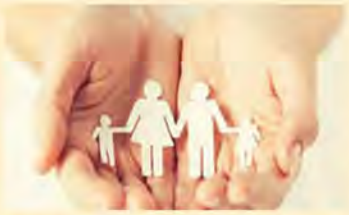

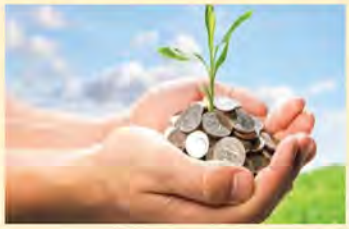

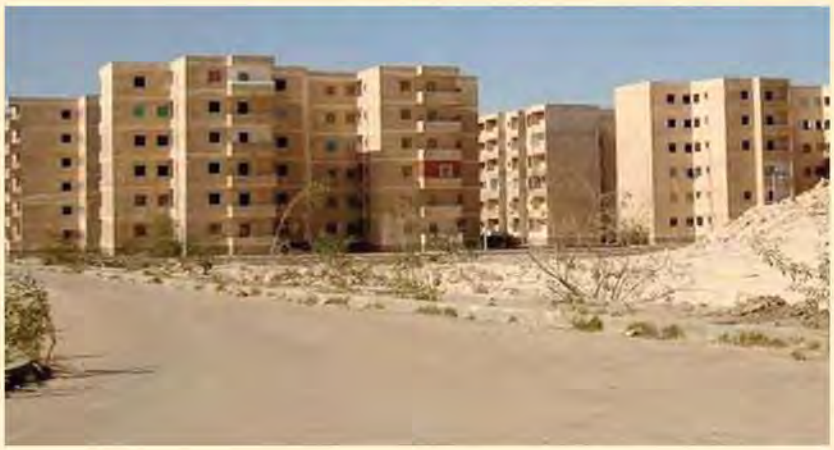

• بالتعاون مع مجموعتك اكتب مقترحاتك تجاه مشكلة الانفجار السكاني

١ - عمل مدن سكنية جديدة بعيدة عن المدن المكتظة بالسكان.....

٢ - تشجيع السكان على الانتقال للمدن القليلة الكثافة.....

٣ - تنويع مصادر الدخل وتوفير فرص العمل.....

٢ - الفقر:

قال تعالى ﴿ ٱلَّذِينَ يُؤْمِنُونَ بِٱلْغَيْبِ وَيُقِيمُونَ ٱلصَّلَوٰةَ وَمِمَّا رَزَقْنَٰهُمْ يُنفِقُونَ ﴿٣﴾ ﴾ سورة البقرة الآية (٣) .

تحث الآية الكريمة السابقة إلى ..الإيمان بالغيب والإنفاق في سبيل الله.....

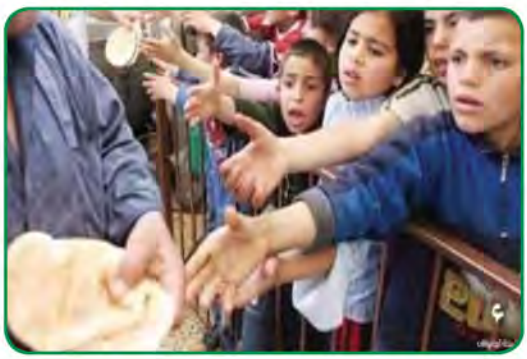

- هل تعرف شخصاً لم يجد طعاماً أو شراباً؟
- هل سمعت في نشرة الأخبار تقريراً مصوراً عن مجاعة اجتاحت إحدى الدول الفقيرة ؟

تعريف الفقر

«أنه الحالة الاقتصادية التي يفتقد فيها الفرد إلى الدخل الكافي للحصول على المستويات الدنيا من الغذاء والملبس والتعليم والرعاية الصحية وكل ما يُعد من الاحتياجات الضرورية لتأمين مستوى لائق في الحياة»

تم تحميل الملف من
موقع مدرستي
www.school-kw.com

جدول يوضح أعلى نسبة فقر في دول العالم الإسلامي - متمثلة في عشر دول لعام ٢٠١٥ [١] .

م	اسم الدولة	النسبة المئويّة	رتب الدول حسب فقرها
١	أفغانستان	٪١٨,٨	٥
٢	جمهوريّة النيجر	٪١٤,٢	٣
٣	أوغندا	٪٢٣,٨	٦
٤	جمهوريّة مالي	٪١٢,١	١
٥	باكستان	٪٧٦,٥	٩
٦	بوركينافاسو	٪١٣,١	٢
٧	إندونيسيا	٪٣٧,٢	٧
٨	بنغلاديش	٪٧٧,٥	١٠
٩	موزمبيق	٪١٦,٧	٤
١٠	نيجيريا	٪٦٩,٢	٨

جدول (٣٢) يوضح أعلى الدول نسبة الفقر لدول العالم الإسلامي

في العالم الإسلامي يعيش ٪٣٧ من السكان تحت مستوى **خط الفقر** ، أي ما يعادل ٥٠٤ ملايين شخص تقريباً .

خط الفقر
هو أدنى مستوى من الدخل يحتاجه المرء أو الأسرة حتى يكون بالإمكان توفير مستوى معيشة ملائم في بلدٍ ما .

نشاط (١)

اكتب اسم الدولة الأولى ، والأخيرة حسب تسلسلها في الفقر الأولى **بنغلادش** الأخيرة . . . **مالي** . . .
قدم مقترحاتك تجاه تنميّة الدول الإسلاميّة الفقيرة .

. . . . الاهتمام بالعنصر البشري من حيث التعلم والتدريب ، محاربة الجهل والأمية
الاستفادة من خيرات الدول المشابهة للنهوض بالدولة ، تطبيق تعاليم الدين الإسلامي

(١) المرجع : تقرير قياس الفقر في البلدان الأعضاء في منظمة التعاون الإسلامي ٢٠١٥

تم تحميل الملف من
موقع مدرستي
www.school-kw.com

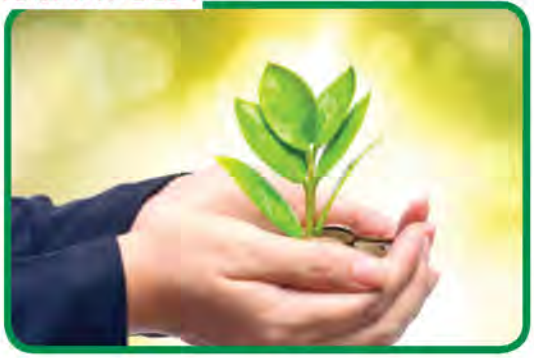

يعدّ الفقر نتيجةً للحروب والدمار وعدم الاستغلال الأمثل للموارد الطبيعية والبشرية وعدم تكافؤ الفرص ، والتفرقة بين النّاس في الحقوق والواجبات .

إليك بعض أسباب الفقر في الدول الإسلامية :

١ – عدم توفر فرص العمل .
٢ – ضعف اقتصاد الدولة .
٣ – إنتشار البطالة .
٤ – تضخم أسعار السلع والخدمات .
٥– قلة التبرعات والصدقات في المجتمع . – أذكر أسباباً أخرى؟ .

نشاط (٢)

اذكر الآثار المترتبة على انتشار البطالة في المجتمع.

انتشار المخدرات .....

كثرة الجرائم .....

نشاط (٣)

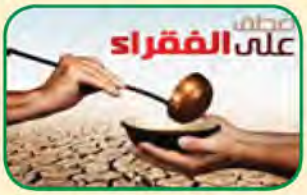

أبحث عن حلول مشكلة الفقر

- المحافظة على موارد الدولة
- الاستغلال الأمثل لموارد الدولة
  - التشجيع على التبرع للمؤسسات الخيرية
  - الاستفادة من خبرات الدول لمحاربة الفقر
  - تنوع مصادر الدخل

تم تحميل الملف من
موقع مدرستي
www.school-kw.com

٣. العولمة الاقتصادية

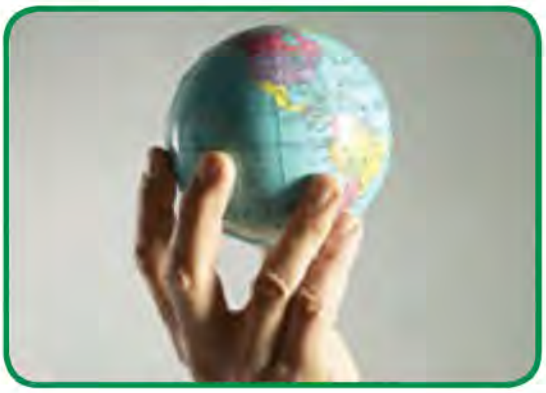

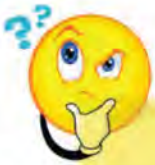

العولمة

هي نظام عالمي جديد يقوم على الإبداع العلمي ، والتطور التقني ، والتكنولوجي ، وثورة الاتصالات بحيث تزول الحدود الثقافية بين الشعوب بالعالم ويصبح العالم كقرية واحدة .

ظلل المربعات التي تعبر عن (العولمة الاقتصادية)

رأسمالية	محدود	ثورة المعلومات	نظام عالمي جديد
قوانين	تخلف تقني	قرية عالمية	انغلاق

نشاط (١)

هل تؤيد أم تعارض العولمة الاقتصادية؟ ولماذا ؟

المؤيد :. أن العولمة تلغي الحدود بين الدول وتساعد على انتشار التقدم بين الدول

المعارض :. تحتكر الشركات العالمية التجارة وتفرض سيطرتها على الدول الفقيرة

تم تحميل الملف من
موقع مدرستي
www.school-kw.com

٤ - التكامل الاقتصادي بالعالم الاسلامي

قال رسول الله - صلى الله عليه وسلم - : «المؤمن للمؤمن كالبنيان يَشُدُّ بَعضُه بَعْضًا» رواه البخاري ومسلم .

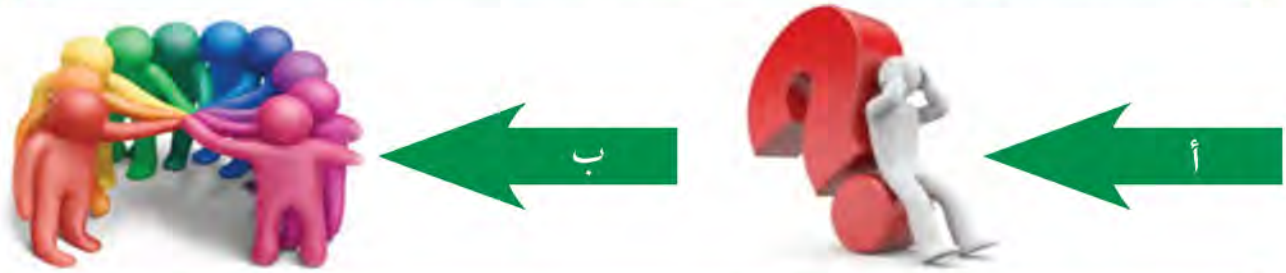

هل تعتقد أن (أ) سينجز العمل قبل (ب) ؟ ولماذا؟ .

(ب) سينجز العمل قبل(أ) لأن العمل الجماعي أسرع وأدق من العمل الفردي

عزيزي المتعلم

- الكثير منا يتساءل . . . هل للتكامل الاقتصادي أهمية للدول الإسلامية؟
- ومن أي البلدان تصنف الدول الإسلامية؟
- وهل تتوافر الموارد الطبيعية في جميع الدول الإسلامية؟

التكامل الاقتصادي

عملية اقتصادية ، واجتماعية يتم بموجبها إزالة جميع الحواجز بين الوحدات المختلفة ، وتؤدي إلى تحقيق تكافؤ الفرص أمام جميع عناصر الإنتاج في دول التكامل .

إن الغالبية العظمى من دول العالم الإسلامي تقع ضمن **البلدان النامية** وتعاني من :

ضعف الإنتاج الاقتصادي ، والذي يترتب عليه انخفاض شديد في **الدخل القومي** باستثناء الدول النفطية . عدّدها ؟

كذلك تعاني غالبية دول العالم الإسلامي عجزاً في **ميزانها التجاري** . اشرح ذلك .

وكل هذه العوامل مجتمعة تؤثر على انخفاض مستوى نصيب الفرد من الدخل القومي .

ويقل مستوى نصيب الفرد من الدخل القومي في كثير من الدول الإسلامية ليصل في بعضها إلى أقل من ٥٠٠٠ دولار أمريكي خلال السنة حيث لا يفي بمتطلبات الحياة الكريمة .

ما هي العلاقة بين الدخل القومي ونصيب الفرد ؟

البلدان النامية : هي الدول التي مازالت أقل تقدماً في ميادين الاقتصاد والعلم والتكنولوجيا .

الدخل القومي : مجموع الدخل المكتسب في بلد ما خلال فترة زمنية معينة ، عادةً ما تكون سنةً واحدة .

الميزان التجاري : الفرق بين قيمة الصادرات وقيمة الواردات بالدولة .

تم تحميل الملف من
موقع مدرستي
www.school-kw.com

نشاط (١)

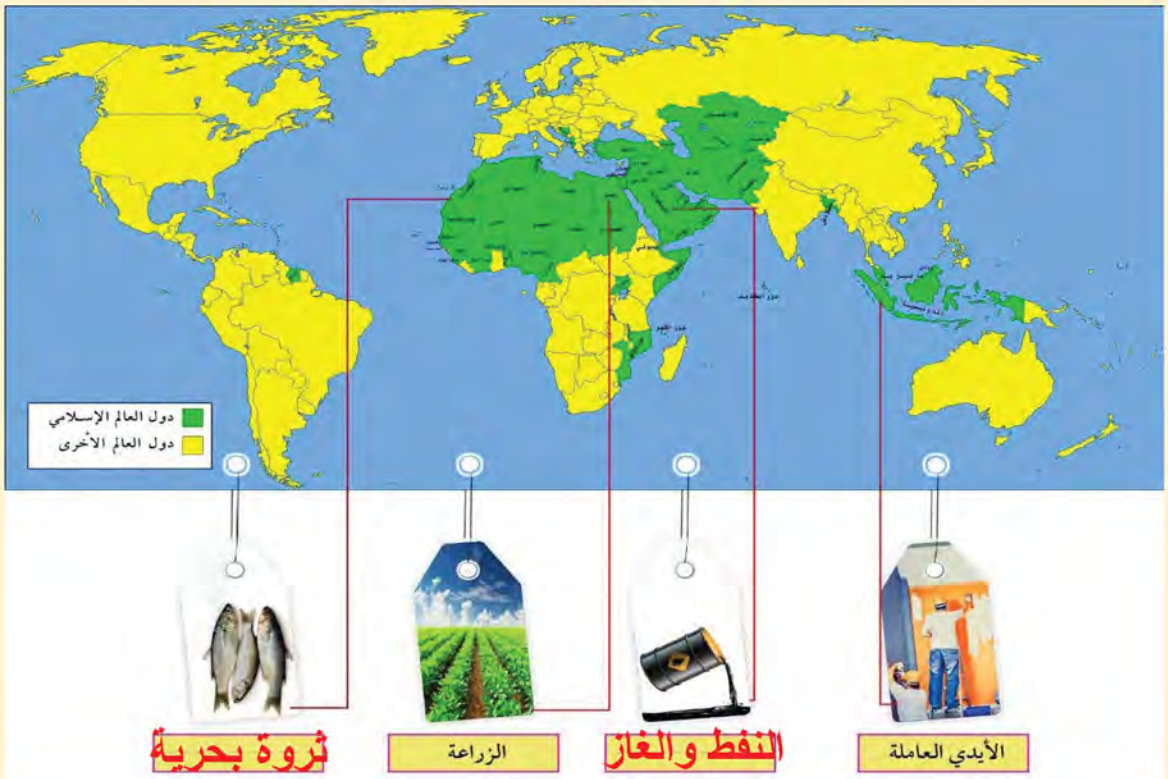

من خلال الخريطة أكمل الفراغات التالية لتحقيق التكامل الاقتصادي بين دول العالم الاسلامي.

نشاط (٢)

من خلال فهمك للدرس استنتج معوقات التكامل الاقتصادي بين دول العالم الإسلامي.

..... تشابه المنتجات ، اختلاف القوانين الجمركية بين الدول .....

تم تحميل الملف من
موقع مدرستي
www.school-kw.com

ثالثاً : التحديات السياسية التي تواجه دول العالم الإسلامي

﴿وَتَعَاوَنُواْ عَلَى ٱلْبِرِّ وَٱلتَّقْوَىٰ ۖ وَلَا تَعَاوَنُواْ عَلَى ٱلْإِثْمِ وَٱلْعُدْوَٰنِ﴾ المائدة : الآية (٢)

حث ديننا الإسلامي على التعاون و الإصلاح بين المجتمعات والدول ، و نهى عن العدوان . كما أن السلام العالمي هو الهدف الأسمى التي تسعى الإنسانية إلى تحقيقه ، وعلى الرغم من ذلك عانت بعض الدول والمجتمعات الإسلامية من نزاعات سياسية وحروب مدمرة فيما بينها وبين دول أخرى لأسباب عديدة . انتهت بعضها باتفاقيات ومعاهدات أو دامت قضاياها عالقة إلى وقتنا الحالي .

ومن جهة أخرى كان و ما زال للمنظمات والمؤسسات الإسلامية والدولية دورٌ مهمٌ في مواجهة التحديات و المشكلات التي تواجه العالم الإسلامي كمنظمة التعاون الإسلامي التي سنتطرق لها في الوحدة الرابعة .

١ - مشكلة الحدود السياسية

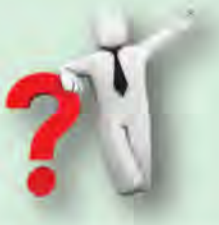

ما المقصود بالحدود السياسية ؟

أولاً : تنقسم الحدود السياسية بين الدول إلى نوعين:

أ- حدود بحرية ب- حدود برية

ثانياً : تُعْرفُ الحدودُ: بأنها خطوط حُددتْ بواسطة الإنسان وَ رُسِمَتْ حتى تفصل بين سيادة دولة و دولة أخرى .

نشاط (١)

استخرج سؤالاً من الفقرة السَّابقة ثم أجب عليه.

السؤال : ما هي الحدود السياسية ؟.....

الإجابة : خطوط حددت بواسطة الانسان ورسمت حتى تفصل بين سيادة دولة ودولة أخرى

تم تحميل الملف من
موقع مدرستي
www.school-kw.com

ماذا تعرف عن تاريخ مشكلات الحدود السياسية في الدول الإسلامية ؟

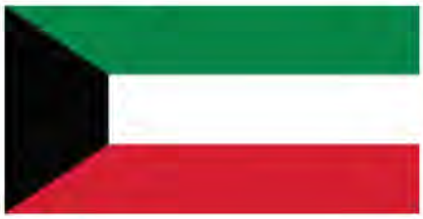

أ-أزمة الحدود السياسية بين دولة الكويت والعراق.

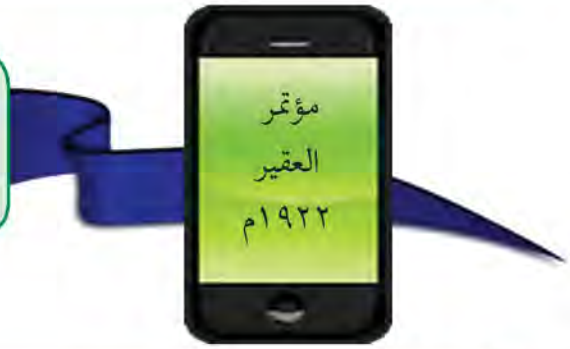

كان الهدف منه إيجاد حل لمشاكل الحدود بين نجد والعراق من جهة، والكويت و العراق، ونجد من جهة أخرى.

ما هي ادعاءات مؤتمر عبدالكريم قاسم ٢٥ يونيو ١٩٦١م؟

- اتضحت الأطماع حين عقد حاكم العراق آنذاك مؤتمراً صحفياً في وزارة الدفاع العراقية أشار فيه إلى الحقوق التاريخية للعراق في الكويت ، وأنها كانت تابعة لولاية البصرة .
- رفض الشيخ عبدالله السالم حاكم دولة الكويت هذه الادعاءات ، وقال «**إن الكويت دولة عربية ذات سيادة ، ومن ورائها يقف شعب الكويت بدعم قيادتها**» .
- وجدت دولة الكويت دعماً قوياً من الدول الخليجية ، والعربية ، و الإسلامية تجاه هذه الادعاءات والمحاولات الباطلة . وانضمت دولة الكويت لاتفاقية الدفاع العربي المشتركة .

ما سبب الاعتداء على مركز الصامتة الحدودي عام ١٩٧٣م؟

- مع بداية عام ١٩٧٣م ، ازدادت الضغوط العراقية على دولة الكويت للحصول على منفذ بحري جديد على الخليج العربي من خلال محاولة عقد مشروع اتفاق بين الدولتين .
- بعد رفض الحكومة الكويتية للمشروع العراقي ، قامت القوات العراقية في العشرين من مارس ١٩٧٣م ، بالهجوم على مركز الصامتة الكويتي ، والذي أسفر عن قتلى وجرحى كويتيين .
- بدأت القوات العراقية انسحابها من الصامتة إثر زيارة قام بها نائب الرئيس العراقي صدام حسين آنذاك إلى موسكو التي نصحت بدورها أن يتراجع العراق عن موقفه .

تم تحميل الملف من
موقع مدرستي
www.school-kw.com

ترسيم الحدود بين دولة الكويت والعراق ١٩٩٣ م

يوم الخميس ٢ أغسطس ١٩٩٠م اجتاحت قوات النظام العراقي على دولة الكويت وكان عدواناً غادراً لم يشهد التاريخ الحديث له مثيلاً وانتهى هذا الاحتلال بهزيمة وانسحاب القوات العراقية بالقوة العسكرية من أراضي دولة الكويت في ٢٦ فبراير ١٩٩١م .

وبما أن هناك مشكلة حدودية بين الدولتين أصدرت هيئة الأمم المتحدة عن طريق مجلس الأمن قراراً يحمل رقم ٦٧٨ في عام ١٩٩١ م لترسيم الحدود بين الدولتين والذي انتهى بإصدار قرار يحمل رقم ٨٣٣ في عام ١٩٩٣ م ويرسم الحدود بين الدولتين .

نشاط (١)

شارك مجموعتك في إكمال جدول يوضح مراحل أزمة الحدود السياسية بين دولة الكويت و العراق

مراحل أزمة الحدود	أهم الأحداث	قدم رأيك حول الموضوع
ادعاءات عبد الكريم قاسم ١٩٦١ م	انضمام الكويت لاتفاقية الدفاع العربي المشترك دعمت الدول العربية والاسلامية موقف الكويت	موقف الكويت حكومة وشعباً يدل قوة العلاقة بين الشعب والحكومة وعدم تنازله عن أرضه وسيادته
مركز الصامتة عام ١٩٧٣م	هجوم القوات العراقية على مركز الصامتة انسحاب القوات العراقية	عدم التنازل عن أي شبر من أرض الوطن والدفاع عنه وهو موقف الحكومة الكويتية
ترسيم الحدود عام ١٩٩٣ م	- الغزو العراقي للكويت - دحر المحتل وتحرير الكويت - ترسيم الحدود السياسية بين الكويت والعراق ١٩٩٣ م	الكويت دولة مستقلة ذات سيادة ولا تتنازل عنها

تم تحميل الملف من
موقع مدرستي
www.school-kw.com

نشاط (٢)

ابحث عن نص قرار الأمم المتحدة رقم ٦٧٨ ، ثم دونه

قرار رقم ٦٧٨ - ٢٩ نوفمبر ١٩٩٠ ، إن مجلس الأمن إذ يشير إلى ، ويعيد تأكيد قراراته ٦٦٠ ، ٦٦١ ، ٦٦٢ ، ٦٦٣ ، ٦٦٤ ، ٦٦٥ ، ٦٦٦ ، ٦٦٧ ، ٦٦٨ ، ٦٦٩ ، ٦٧٠ ، ٦٧٤ ، لعام ١٩٩٠
وإذ يلاحظ ، رغم كل ما تبذله الأمم المتحدة من جهود ، أن العراق يرفض الوفاء بالتزامه بتنفيذ القرار ٦٦٠ ، والقرارات اللاحقة ، ذات الصلة المشار إليها أعلاه ، مستخفاً بمجلس الأمن ، استخفافاً صارخاً
(انسحاب القوات العراقيه)

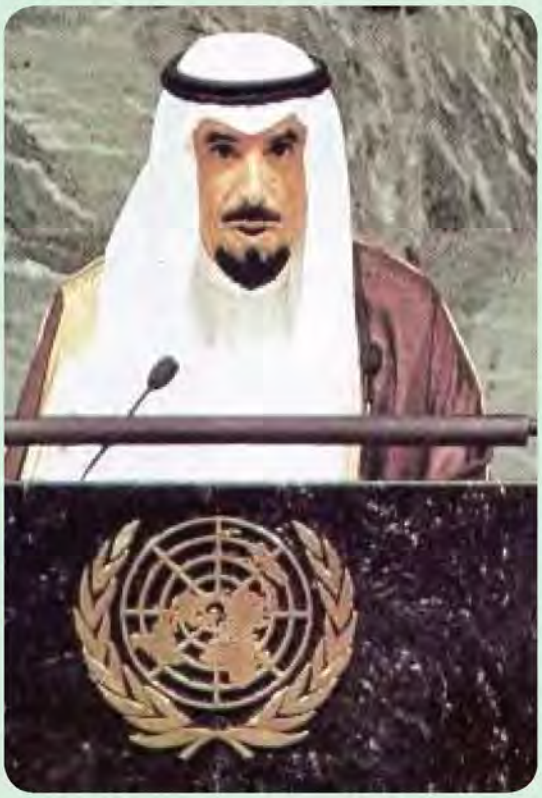

شكل رقم (٣٤) الشيخ جابر الأحمد الصباح في منصه الأمم المتحدة وخطابه الحكيم الذي حرك العالم تجاه قضية دولة الكويت .

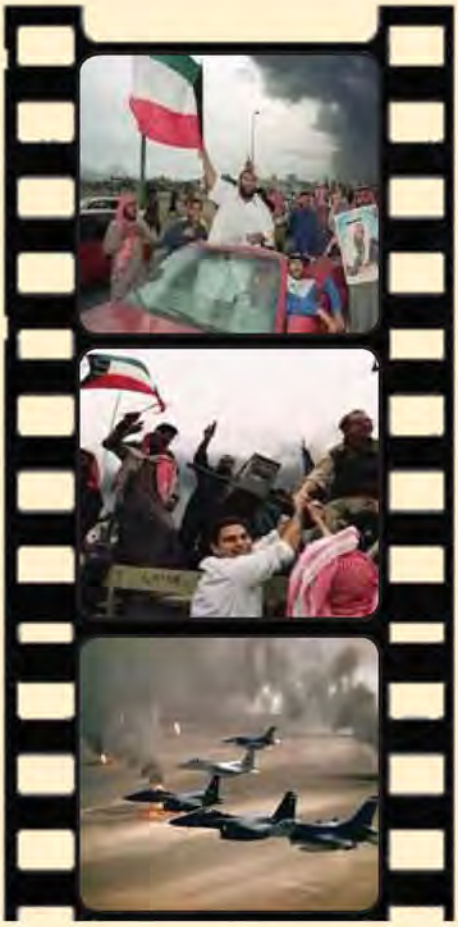

شكل رقم (٣٥) توضح الحرب الجوية وفرحة التحرير

تم تحميل الملف من
موقع مدرستي
www.school-kw.com

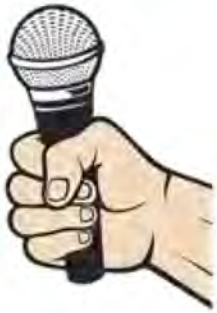

دولة الكويت
دولة مستقلة

اتفاقية الحماية عام ١٨٩٩م بين الشيخ مبارك الصباح والحكومة البريطانية دليل راسخ على سيادة دولة الكويت .

جاء أول ترسيم للحدود بين الكويت والعراق - الدولة العثمانية آنذاك - عام ١٩١٣م والتي تضمنت اعتراف العثمانيين باستقلال دولة الكويت وترسيم الحدود.

ترسيم الحدود في مؤتمر العقير ١٩٢٢م بين الكويت والعراق والسعودية مما يثبت استقلال دولة الكويت عن العراق.

عام ١٩٩١م شكل مجلس الأمن لجنة لترسيم حدود البلدين ووافق العراق على الالتزام بقرارات اللجنة.

في عام ١٩٩٣م صدر قرار مجلس الأمن رقم ٨٣٣ بترسيم الحدود بين الكويت والعراق واعترفت الكويت به فيما اعترف العراق بالقرار في عام ١٩٩٤م.

تم تحميل الملف من
موقع مدرستي
www.school-kw.com

ب - قضية فلسطين :

بدأت القضية الفلسطينية عقب الحرب العالمية الأولى حيث شجع الانتداب البريطاني الذي حكم فلسطين في الفترة ما بين ١٩٢٠ و ١٩٤٨م ، ووصول موجات متتالية من الهجرات اليهودية التي نظمتها مؤسسات يهودية ذات سياسة استعمارية داخل فلسطين .

أهم الأحداث :

- أصدرت الجمعية العامة للأمم المتحدة قرارها رقم (١٨١) والذي يهدف إلى خطة لتقسيم فلسطين إلى قسمين عربي ويهودي في عام ١٩٤٧م ، وجاء هذا القرار حين شهد تعداد اليهود ارتفاعاً كبيراً .
- توسع المحتل الصهيوني الإسرائيلي بعد حرب ١٩٤٨م في أراضي فلسطين لتحتل حوالي ٨٠٪ من الأراضي الفلسطينية (انظر إلى الملاحق صفحة ١٧١) .
- اندلعت الحرب مجدداً في يونيو ١٩٦٧م على فلسطين ، والذي على أثره احتلت غزة والضفة الغربية وسيناء المصرية وهضبة الجولان السورية والقدس الشرقية .

هل تعلم

تشرد سبعمائة وخمسين ألفاً من الفلسطينيين ما بين نازح ، ومهاجر في حرب ١٩٤٨م .

تم تحميل الملف من
موقع مدرستي
www.school-kw.com

نشاط

أ- اكتب ما تعرفه عن قرار ١٨١ الذي أصدرته الجمعية العامة للأمم المتحدة تجاه قضية فلسطين

انسحاب بريطانيا من فلسطين - قيام دولتين عربية وعبرية

تكون القدس تحت الوصاية الدولية

ب- ما هي النتائج المترتبة على قضية فلسطين ، و المعتدي الصهيوني ؟

احتلال فلسطين وتشريد الشعب الفلسطيني

(قيام الكيان الصهيوني) حتى حين

موقف الملك عبدالله بن عبدالعزيز رحمه الله تجاه القضية الفلسطينة منها :

- حيث اقترح فيه إنشاء صندوق يحمل اسم (صندوق انتفاضة القدس) وآخر يحمل اسم (صندوق الأقصى) برؤوس أموال تخدم الشعب الفلسطيني في مؤتمر القمة العربية في القاهرة عام ٢٠٠٠م والذي أطلق عليها (قمة الأقصى) .

- كان للملك عبدالله بن عبدالعزيز - رحمه الله- موقف تاريخي في مؤتمر القمة العربية الاقتصادية والتنموية والاجتماعية (قمة التضامن مع الشعب الفلسطيني في غزة) التي عقدت في الكويت في شهر يناير ٢٠٠٩م .

تم تحميل الملف من
موقع مدرستي
www.school-kw.com

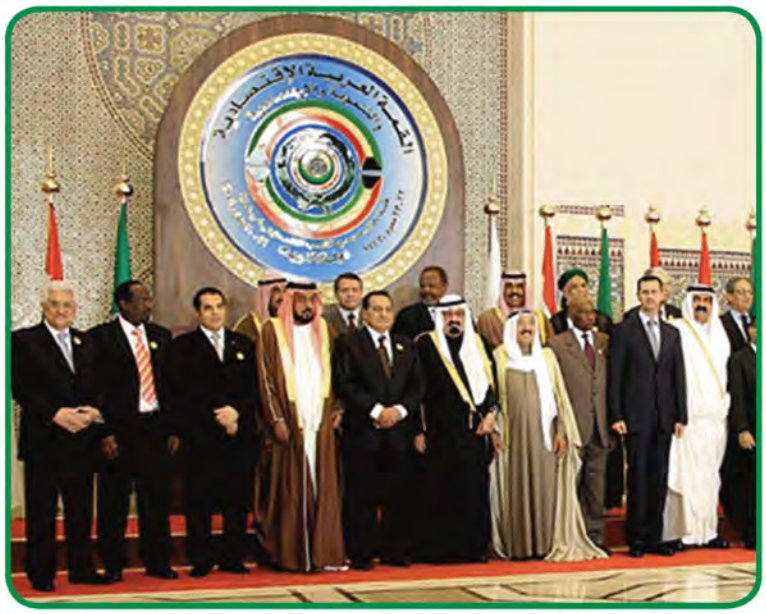

شكل رقم (٣٦) مؤتمر القمة العربية الاقتصادية والتنموية والاجتماعية في الكويت ٢٠٠٩م

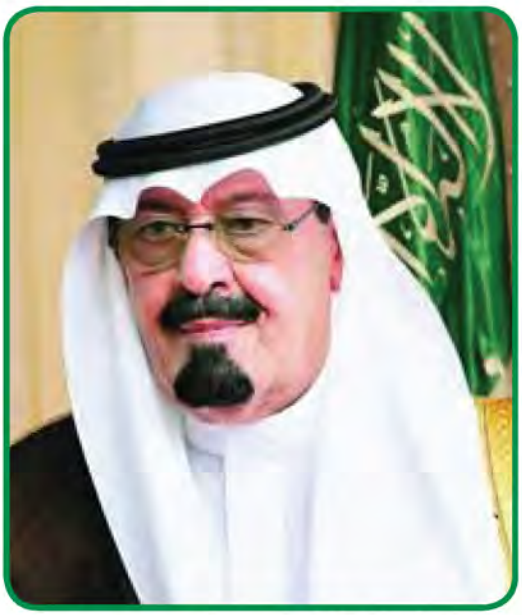

شكل رقم (٣٧) الملك عبدالله بن عبد العزيز رحمه الله

اكتب تغريدة اعتزاز بتضامن الدول الإسلامية.

التضامن تعد من القيم الانسانية العظيمة ، وهي أساس كل نجاح وتقدم ، ويعتبر قوة

اجمع بعض المعلومات عن مشاكل الحدود السياسية بين دولة الكويت ، والعراق ، وموقف الدول العربية .

وقفت العديد من الدول العربية والإسلامية مع الحق الكويتي

ورفضت ادعاءات العراق

تم تحميل الملف من
موقع مدرستي
www.school-kw.com

أنـــا أختبر معلوماتي

تطبيق أجب على الأنشطة التالية، ثم ناقشها لاحقاً مع أحد زملائك:

أولاً اذكر مثالاً لدول إسلامية بينها حدود برية، ودول أخرى حدود بحرية من دراساتك السابقة.

الكويت - السعودية

السعودية - مصر

ثانياً

دول عانت من مشكلات الحدود السياسية

الكويت

فلسطين

ثالثاً لخص معلومة عن ما يلي :

حرب فلسطين ١٩٤٨ م

بدأت بعد انسحاب ابريطانيا من فلسطين بين الدول العربية وعصابات صهيونية للسيطرة على فلسطين انتهت باحتلال فلسطين

قيم ذاتك

٦ - ٥	٤ - ٣	٢ - ١

اكتب عبارة تشجيع أو نصيحة إلى نفسك.

.....

تم تحميل الملف من
موقع مدرستي
www.school-kw.com

تطبيق

أنا أختبر معلوماتي

السؤال الأول : اختر الإجابة الصحيحة من بين البدائل التالية:

٢ –

١ – وقع الغزو العراقي في عهد الشيخ :

✓ الشيخ جابر الأحمد ◯ الشيخ سعد العبدالله ◯ الشيخ صباح الأحمد ◯ الشيخ عبدالله السالم

٢ – القرار الذي طالب القوات العراقية بالانسحاب من دولة الكويت دون شروط يحمل الرقم :

◯ ٦٧٦ ◯ ٦٧٧ ✓ ٦٧٨ ◯ ٦٧٩

٤ –

السؤال الثاني :صنف العبارات التي أمامك بما يناسبها من أرقام :

ادعاءات عبدالكريم قاسم	عاصفة الصحراء	الحرب البرية لتحرير الكويت	الهجوم على مركز الصامتة
(١٩٦١)	(١٧-١-١٩٩١)	(٢٤-٢-١٩٩١)	(١٩٧٣)

١ ٢٠ مارس ١٩٧٣م	٣ ٢٥ يونيو ١٩٦١
٢ ٢٤ فبراير ١٩٩١م	٤ ١٧ يناير ١٩٩١م

السؤال الثالث : دلل على عدم تبعية دولة الكويت للعراق .

٢ –

١ –	اتفاقية الحماية مع بريطانيا ١٨٩٩ م
٢ –	اتفاقية ترسيم الحدود مع الدولة العثمانية ١٩١٣ م

قيم ذاتك

٧ – ٨	٥ – ٦	١ – ٤

اكتب عبارة تشجيع أو نصيحة إلى نفسك

.....

تم تحميل الملف من
موقع مدرستي
www.school-kw.com

٢- مشكلة الأقليات الإسلامية

تساؤلات

- ما المقصود بالأقليات ؟ و الأقليات الإسلامية؟
- كيف تكونت الأقليات الإسلامية؟
- أين تتواجد الأقليات الإسلامية حول العالم؟
- ماهي المشكلات و التحديات التي تعاني منها الأقليات الإسلامية؟

تعريف

يطلق لفظ الأقلية على مجموعة من سكان دولة أو إقليم ما يختلفون عن غالبية سكان تلك الدولة بخاصية من الخاصيات المتمثلة في العرق أو في الثقافة ، أو في الدين ، ويحاولون بكل الإمكانيات أن يحافظوا عليها لكي لا تذوب في خاصيات الأغلبية .

الأقليات الإسلامية: هي مجموعة من المسلمين تعيش تحت سلطة دولة غير مسلمة في وسط أغلبية غير مسلمة .

هل تعلم

يعيش حوالي ٤٥٠ مليوناً مسلم في الدول غير العضو بمنظمة المؤتمر الإسلامي ويتوزعون على قارات العالم الست أي ما يقارب من ثلث عدد المسلمين .

تكونت الأقليات الإسلامية عن طريق :

١- **اعتناق الإسلام:** فإنه من الممكن أن تتشكل الأقلية المسلمة في أي بقعة من بقاع الأرض إذا اعتنق بعض أهلها الإسلام .

٢- **هجرة بعض المسلمين إلى أرض غير مسلمة:** كأوروبا وأمريكا و استراليا وغيرها بدوافع سياسية أو اقتصادية أو اجتماعية .

- أذكر أمثلة :

الهجرة من سوريا واليمن والعراق بسبب الحروب

٣- ابحث عن أسباب أخرى

الظروف العسكرية والسياسية والاقتصادية

تم تحميل الملف من
موقع مدرستي
www.school-kw.com

أين تتواجد الأقليات الإسلامية

أ- أراكان

تعد قضية مسلمي منطقة أراكان (بورما) في ميانمار من أكبر التحديات التي تواجه المجتمع الدولي بأسره . وقد قامت السلطات الميانمارية في شن حملات قمعية ضد المجموعات المسلمة وصلت إلى حد الإبادة الجماعية والجرائم ضد الإنسانية .

مما اضطر أكثر من مليوني مسلم إلى الفرار من ميانمار والعيش كلاجئين في الدول المجاورة .

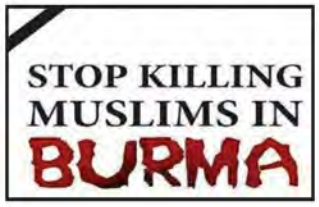

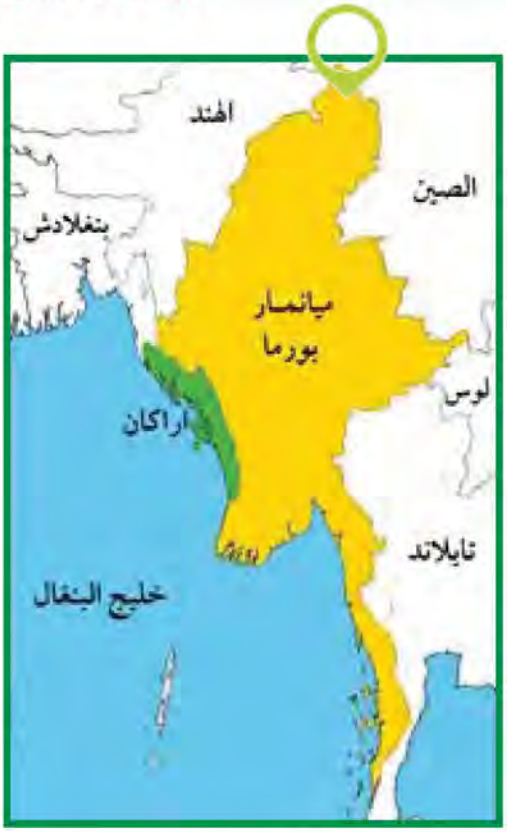

شكل رقم (٣٨) توضح منطقة أركان في ميانمار بورما .

ب- شينجيانغ أوريغور

ظلت منظمة التعاون الإسلامي على مدى سنوات عديدة ، تراقب أوضاع المسلمين المقيمين في جمهورية الصين الشعبية وبالتحديد في منطقة شينجيانغ أوريغور الواقعة على الحدود الغربية للصين .

عانى المسلمون فيها من محاولات طمس هويتهم الثقافية وحرمانهم من حقوقهم الاجتماعية والدينية .

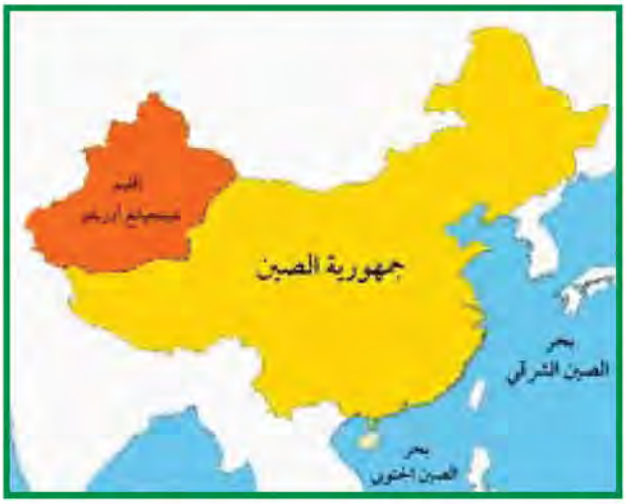

شكل رقم (٣٩) توضح منطقة شنجيانغ أوريغور الواقعة في جمهورية الصين الشعبية

تم تحميل الملف من
موقع مدرستي
www.school-kw.com

تحديات تواجه الأقليات الإسلامية حول العالم

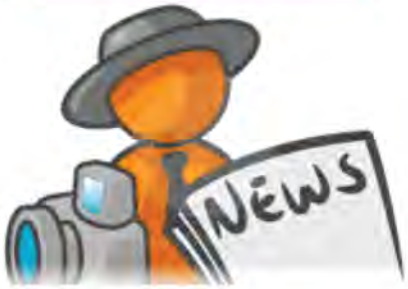

مواجهة العديد من المسلمين تمييزاً في العمل منذ أحداث ١١ سبتمبر ٢٠٠١م .

سوء الظروف الاجتماعية والمادية التي تعيش فيها معظم الجاليات المسلمة نتيجة تدني الأجور أو عدم وجود فرص عمل مستقرة .

الحفاظ على الهوية الإسلامية في ظل عادات وتقاليد المجتمعات الغربية ومناهجها التعليمية .

انخفاض المستوى التعليمي نتيجة سوء الأحوال الاجتماعية والمادية .

فرض بعض الدول بشكل تدريجي المزيد من القيود على المسلمين في حرية ممارستهم لشعائرهم الدينية الإسلامية .

نشاط

١- بعد قراءتك للتحديات التي تواجه العالم الإسلامي عددها .
٢- اختر مع مجموعتك أحد هذه التحديات واطرح حلول لهذه المشكلة .
٣- كل مجموعة تستعرض ماتوصلت له من حل للتحدي الذي اختارته .

تم تحميل الملف من
موقع مدرستي
www.school-kw.com

الحلول الإسلامية و الدولية المقترحة للتحديات التي تواجه الأقليات الإسلامية

تفعيل الوجود الإسلامي

- أن تكون لكل جالية مسلمة هيئة تتحدث بأسمها وترعى مصالحها .
- تفعيل المشاركات الاجتماعية والسياسية والاقتصادية للمسلمين في الغرب .

الدور التثقيفي للمؤسسات الإسلامية

- تقوم المؤسسات بدور تثقيفي وتوعوي عن كيفية الحفاظ على الهوية الإسلامية ، والتمسك بقيم الدين الإسلامي .

٣-

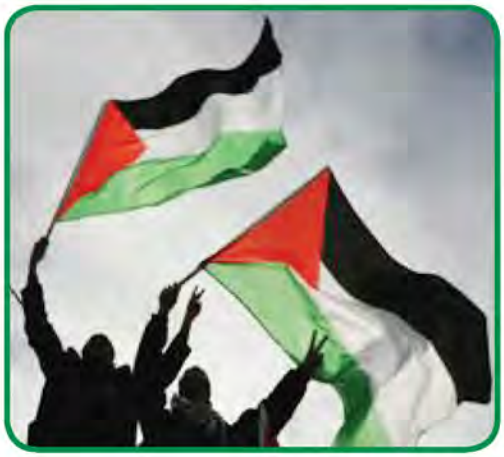

مشكلة الحروب والدمار (نماذج من دول العالم الإسلامي)

لخص مما درست في موضوع مشاكل الحدود السياسية كنموذج آخر لدولة عانت من الحروب والدمار .

الكويت ، البوسنة والهرسك

الصومال ، سوريا ، العراق ، اليمن

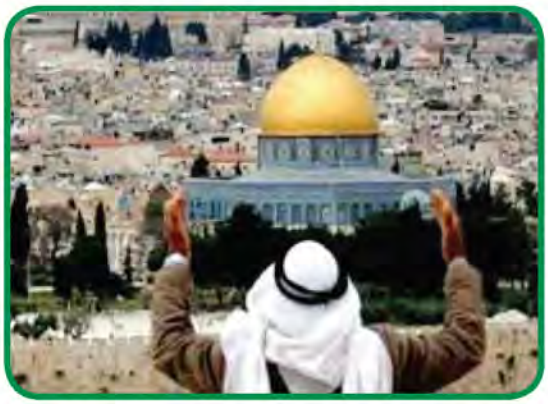

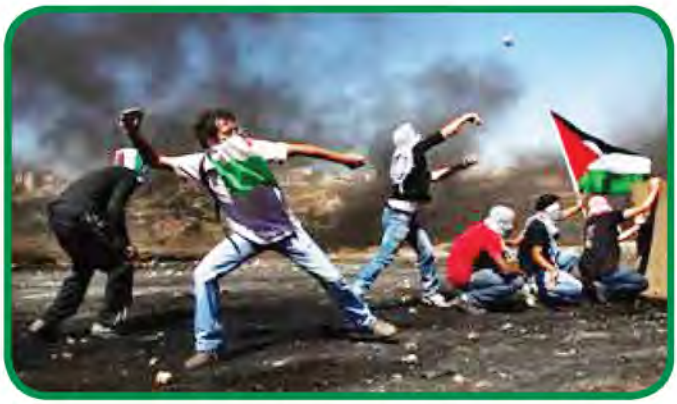

شكل رقم (٤٠) توضح الانتفاضة الفلسطينية

تم تحميل الملف من
موقع مدرستي
www.school-kw.com

أ- البوسنة والهرسك

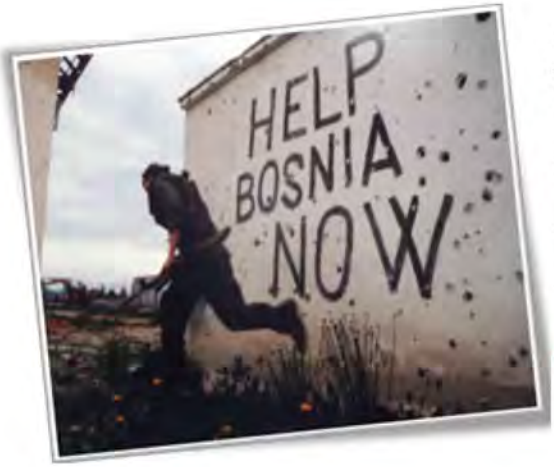

تحيي جمهورية البوسنة والهرسك ، من كل عام ذكرى إغلاق معسكر (أومارسكا) ، الذي كان مركزاً لاعتقال وتعذيب المدنيين البوسنيين والكروات ، على يد القوات الصربية ، إبان ما يعرف بفترة حرب البوسنة (من عام ١٩٩٢- ١٩٩٥) ، وتسببت تلك الحرب ؛ بإبادة أكثر من ٣٠٠ ألف مسلم باعتراف الأمم المتحدة .

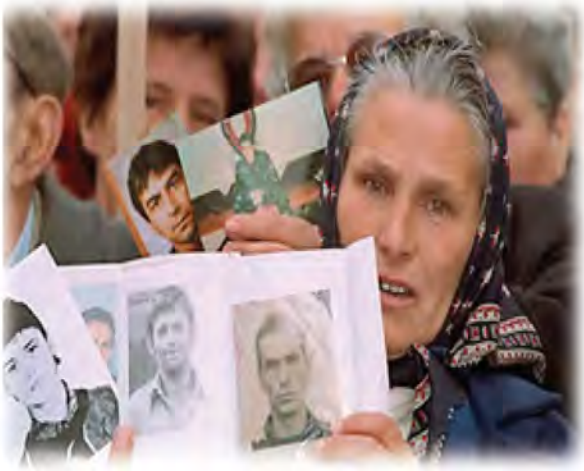

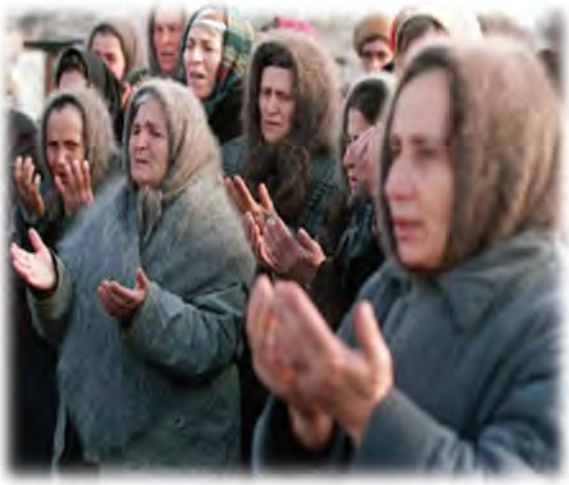

شكل رقم (٤١) توضح معاناة شعب البوسنة والهرسك

تم تحميل الملف من
موقع مدرستي
www.school-kw.com

ب - الصومال:

أدت الحرب الأهلية التي اندلعت عام ١٩٩١م في الصومال إلى حدوث مأساة كبيرة فتكت بالشعب الصومالي والتي ترتبت عليها موجات من الجفاف والمجاعة اجتاحت البلاد و أودت بحياة أكثر من مليون نسمة .

من أقوال السكرتير العام للأمم المتحدة أنطونيو جوتيريش تجاه أزمة الصومال :

«الناس تموت هنا ، ويجب على العالم أن يتحرك الآن لوقف هذا» ، واصفًا وجود الصراعات والجفاف وتغير المُناخ والمرض ووباء الكوليرا في مكان واحد بالكابوس .

ابحث عن دور منظمة التعاون الإسلامي (مؤتمر التعاون الإسلامي) .

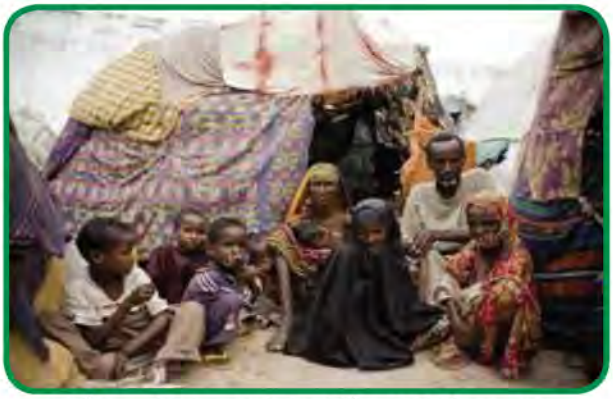

شكل رقم (٤٢) تشرد آلاف السكان جراء الحرب الأهلية

مساندة قضايا المسلمين في المحافل الدولية - تقديم الدعم المادي

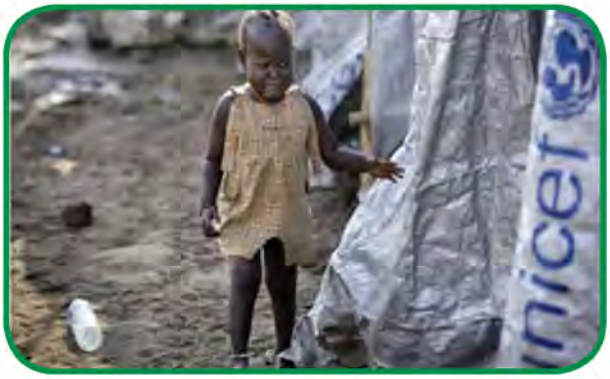

شكل رقم (٤٣) انتشار الجوع والأمراض

ارتفاع أعداد المشردين والنازحين في الصومال من جراء الأزمة التي اندلعت في البلاد .

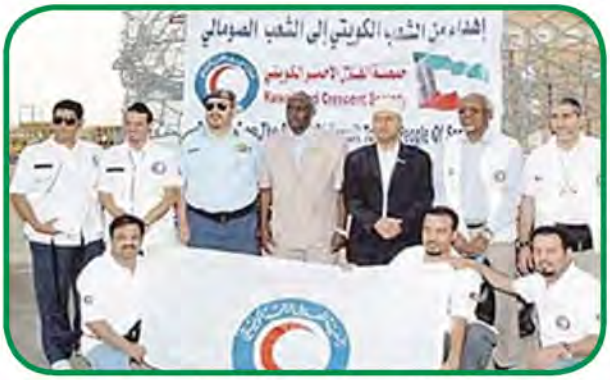

شكل رقم (٤٤) مساعدات دولة الكويت الإنسانية للصومال

تقدم دولة الكويت مساعداتها عبر عدة مراكز ومؤسسات خيرية من بينها جمعية الهلال الأحمر الكويتي .

تم تحميل الملف من
موقع مدرستي
www.school-kw.com

نشاط (١)

شخصيات من بلادي

استعن بمحرك البحث **Google** لتكتب تقريراً عن نموذج من الشخصيات الكويتية التي بذلت العطاء في مساعدة الدول والمجتمعات التي تعرضت للكوارث والحروب .

شخصيات مقترحة

د . عبدالرحمن السميط

د . معالي العسعوسي

تم تحميل الملف من
موقع مدرستي
www.school-kw.com

ج-دولة الكويت

خلفت الحرب على دولة الكويت الكثير من المآسي وأوجه الدمار الذي لامس المجتمع والبيئة الطبيعية لدولة الكويت .

نشاط (١)

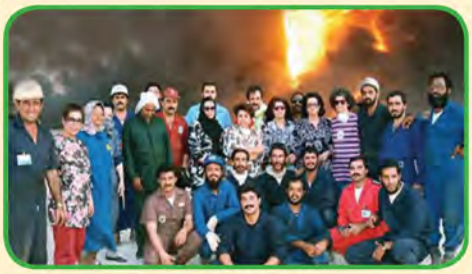

شكل رقم (٤٥) توضح فريق مكافحة الحرائق الكويتي في ٩ سبتمبر ١٩٩١م

الآثار البيئية:

- مما درست ، اذكر أنواع التلوث الذي أصاب بيئة دولة الكويت جراء حرق الآبار و تدمير المباني والمنشآت .
- من شارك في إطفاء الآبار

شاركت عدت جهات ولكن الدور الأكبر كان للفريق الكويتي

- ما هي النتائج المترتبة للتدمير وحرق الآبار على البيئة الطبيعية والكائنات الحية؟

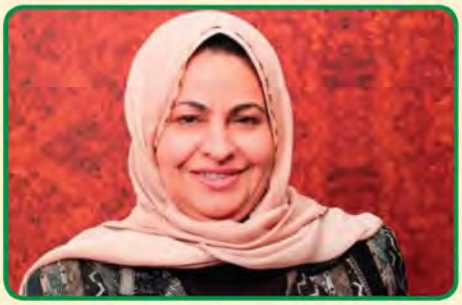

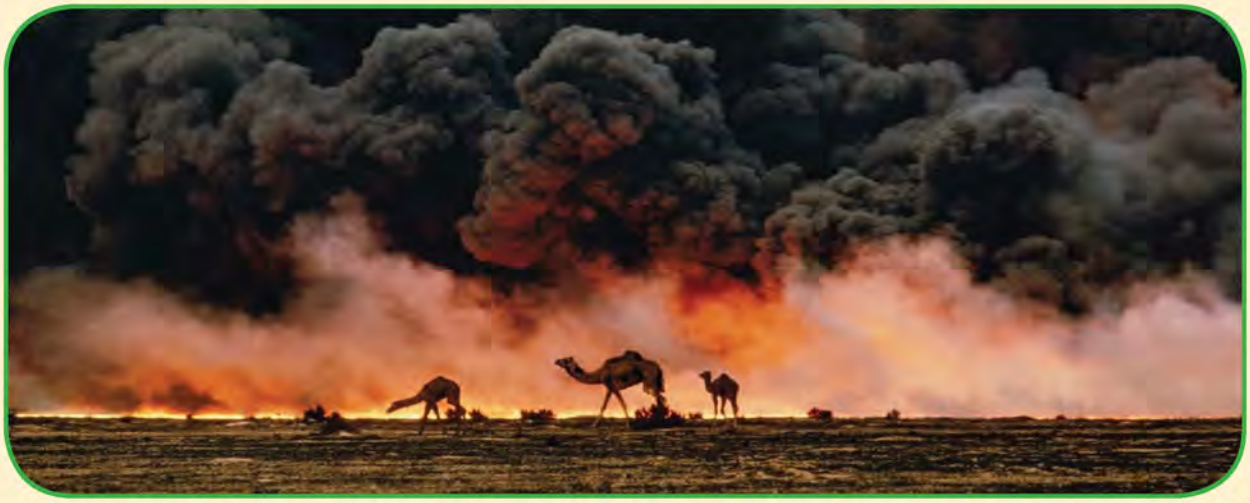

سارة أكبر
شكل رقم (٤٦) توضح بطلة من أبطال إطفاء حرائق النفط الناجمة عن الغزو العراقي الغاشم

تم تحميل الملف من
موقع مدرستي
www.school-kw.com

١ - الغيوم السوداء

- كانت هناك تقارير تقول إنه إذا اشتعل أكثر من ١٠٠ بئر ، فانسوا شيئاً اسمه الكويت . والحقيقة إن عدد الآبار المشتعلة كانت حوالي ٧٣٧ بئراً .
- تنبأ **ريد آرير** ، وهو أحد أكبر خبراء مكافحة حرائق النفط في العالم بأن تمتد المدة المطلوبة لإخماد حرائق النفط إلى خمس سنوات ، كما توقع بعض مسؤولي الإطفاء الأمريكيين أن إخماد الحرائق النفطية سيستغرق حوالي ١٨ شهراً .

وجاءت المفاجأة التي خيبت كل التنبؤات ، وأمكن إطفاء الآبار جميعها ، والسيطرة عليها خلال ٢٤٠ يوماً تحت قيادة وتوجيهات رشيدة حيث بدأ العمل الفعلي في ١١ مارس ١٩٩١م ، و انتهى بإخماد آخر بئر نفطي في ٦ نوفمبر ١٩٩١م .

الحمد لله

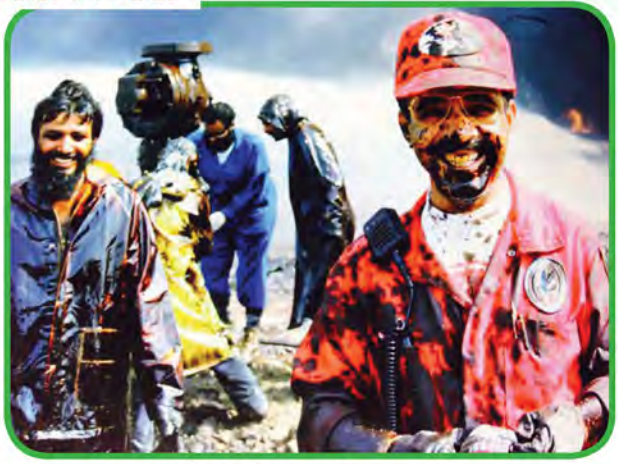

شكل رقم (٤٧) توضح فريق الأطفاء أثناء بذله وجهوده وعطاءه في إطفاء حرائق الآبار

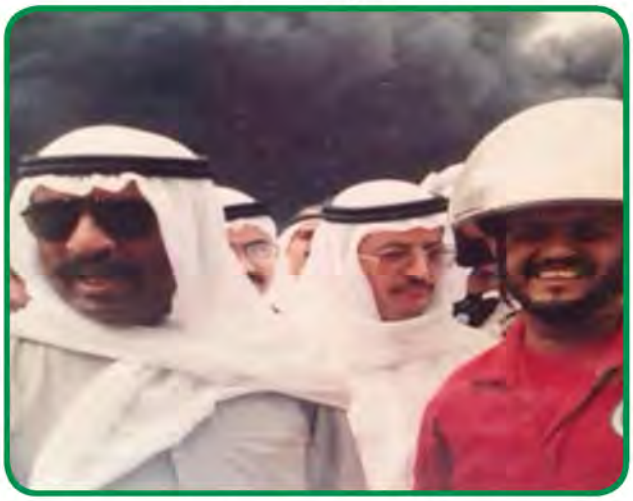

شكل رقم (٤٨) توضح ولي العهد الشيخ سعد العبدالله - رحمه الله - و وزير النفط الدكتور حمود الرقبة متفقدين حقول الآبار النفطية

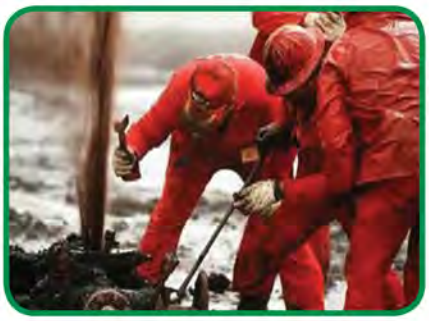

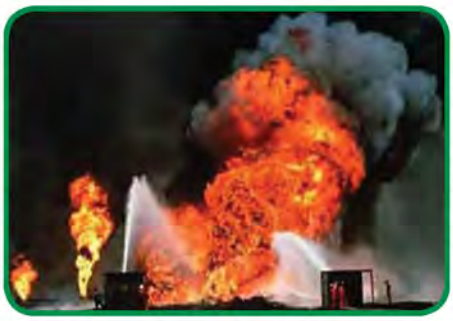

شكل رقم (٤٩) تكاتف جهود الفرق الكويتية والأجنبية في إطفاء آبار النفط

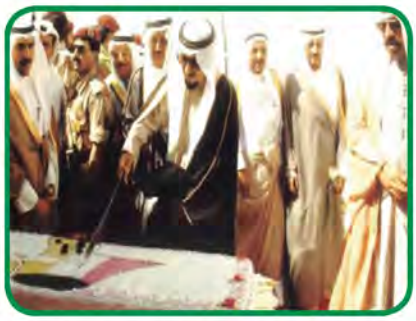

شكل رقم (٥٠) توضح الشيخ جابر الأحمد الصباح - رحمه الله- والشيخ سعد العبدالله - رحمه الله- ولقطة احتفال بإطفاء آخر بئر

تم تحميل الملف من
موقع مدرستي
www.school-kw.com

٢- الولاء والمواطنة

سطر الشعب الكويتي إبان الحرب على أرض الكويت الحبيبة أعظم معاني التضحية والوفاء .

﴿ وَلَا تَحْسَبَنَّ ٱلَّذِينَ قُتِلُوا۟ فِى سَبِيلِ ٱللَّهِ أَمْوَٰتًۢا ۚ بَلْ أَحْيَآءٌ عِندَ رَبِّهِمْ يُرْزَقُونَ ﴿١٦٩﴾ ﴾ آل عمران : ١٦٩

ابحث من خلال المصادر المتوفرة عن أسماء بعض شهداء بيت القرين .

اكتب فقرة بحدود ثلاثة أسطر عن المقاومة الكويتية أثناء الاحتلال العراقي .

بدر ناصر العيدان
حسين علي غلوم
محمد عثمان الشايع

تجلى الجهاد بأروع صورة والصمود بأسمى معانيه والدفاع عن الوطن بأقوى إرادة من خلال مقومتنا الوطنية التي تشكلت نواتها بمجرد دخول القوات العراقية المحتلة إلى أرضنا ، حيث هب أبطالنا شبابا وشيابا للتصدي لجحافل الغدر وللحفاظ على هويتنا الوطنية ، فجمل رجال الكويت ونسائها لواء المقاومة في وجه عدو حشد مئات الالوف من الجنود وما لا يحصى من معدات

تقرير

الكويت 2/8/2013

19 شابا قدموا مثالا للوحدة الوطنية والدفاع عن ثرى الوطن

«شهداء القرين».. صفحة في قاموس المقاومة الكويتية

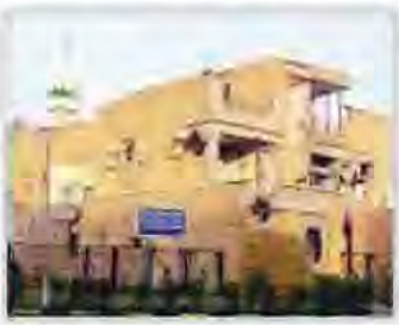

يقف (بيت شهداء القرين) بشموخ رغم ما فيه من جراح متناثرة، ليروي لأجيال تلو أخرى قصة أولئك الشباب الذين قدموا أبلغ التضحيات من أجل الوطن.

ومما لاشك فيه أن هذا البيت يشعر بالعز هو الآن، وهو يشاهد انحسار النظام العراقي البائد ليسجل للتاريخ كيف ينتصر الحق في نهاية المطاف.

وبيت القرين متحف يحكي قصة 19 شابا استرهوا داخله ليواجهوا قوات النظام العراقي البائد في معركة تبدو غير متكافئة من أول وهلة، وراح ضحيتها 12 شهيدا بعد أن أبلوا بلاء حسنا من أجل الوطن.

وتحول بيت القرين إلى متحف وطني بأمر من سمو أمير البلاد الشيخ جابر الأحمد الصباح، عقب الزيارة التي قام بها إليه بعد التحرير مؤكدا اعتزاز الكويت بشهدائها.

ويطمح القائمون على متحف بيت القرين الواقع تحت إشراف المجلس الوطني للثقافة والفنون والآداب إلى تجسيد صورة واقعية تسجل بدقة الأحداث التي دارت في هذا المكان يوم الرابع والعشرين من فبراير 1991 حين أعلن الهجوم البري لتحرير الكويت. وتقول عواطف الصالح وهي من القائمين على إدارة متحف بيت القرين «إننا نركز جهودنا لجعل جميع أجزاء البيت تتحدث عن الوقائع دون تدخل منا».

وتضيف أن الجهود مستمرة لإعادة افتتاح بيت القرين في سبتمبر المقبل، بعد أن تتم إعادة صياغته بالصورة التي تعبر عن حقيقة هذه الملحمة الوطنية.

وحسب الخطة الجديدة التي سيظهر عليها متحف شهداء القرين سيكون المدخل الرئيسي للزوار من منزل الشهيد بدر ناصر العيدان، نظرا لتعرضه لقصف شديد من دبابات النظام العراقي البائد، كما سيحوي المدخل بعض الشروح الخاصة بأمكنة استشهاد قادة المجموعة واحد فوق الآخر في المنزل نفسه. ويحتوي المتحف على مجموعة من صور الشهداء ومجسمات والأسلحة التي استخدمت في المعركة، وقد قام المجلس الوطني للثقافة والفنون والآداب بإعادة ترميم المنزل وبعض المواقع التي تهدمت وقد تؤثر على سلامة المبنى، ليكون سجلا للمقاومة الكويتية تتناقله الأجيال عبر الزمن، ليطلعوا على صفحة من المقاومة الكويتية الباسلة في وجه الغزو الغاشم

تم تحميل الملف من
موقع مدرستي
www.school-kw.com

٣- دور الجيش الكويتي في ٢ أغسطس ١٩٩٠

عندما اجتاحت جيوش الطاغيّة صدام حسين في ٢ أغسطس في عام ١٩٩٠ أراضي دولة الكويت الحبيبة تكبدت قواتهم خسائر فادحة من قبل الجيش الكويتي الباسل وذلك خلال عدة معارك متفرقة داخل البلاد ، وعلى حدودها ، وقامت قوات الجيش الكويتي بأروع البطولات . وكذلك قامت القوة الجويّة الكويتيّة الباسلة (صقور الجو) بتدمير عدد من دبابات النظام العراقي البائد وأكثر من ١٨ طائرة مقاتلة مما أدى إلى تأخير عملياتهم الهجومية .

وعندما شنت قوات التحالف حرب «عاصفة الصحراء» في ١٧ يناير ١٩٩١ على قوات النظام العراقي البائد ، كان من أوائل الأشاوس الذين أبدعوا في الدفاع عن وطنهم هم الجيش الكويتي الباسل في دحر المعتدي وإضعاف قوتهم وبعدها دخلت قوات التحالف والجيش الكويتي بريّاً للقضاء على الجيوش العراقيّة مما آثر ذلك هروبهم وخيبة أملهم التي راحت تجر ذيول الهزيمة النكراء . وتم تحرير دولة الكويت في ٢٦ فبراير ١٩٩١م ، بعد ما دمروا وطننا الحبيب وأسروا منها الكثير من المواطنين والمواطنات الذين واجهوا الممارسات الوحشية من التعذيب اللا إنساني وفي النهاية قدم أبناء الكويت أرواحهم دفاعاً عن حبهم لوطنهم ورزقهم الله بالشهادة .

دامت الكويت حرة أبيّة ، ورحم الله شهداءنا الأبرار

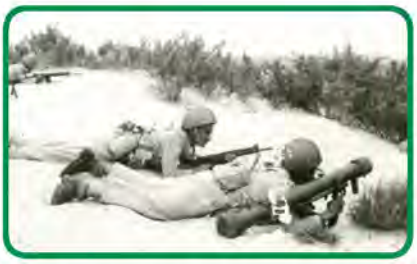
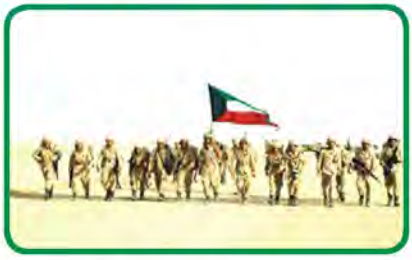
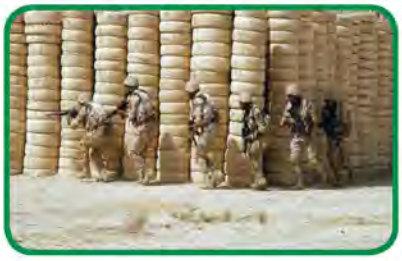

شكل رقم توضح (٥١) إحدى العمليات العسكرية للجيش الكويتي

نشاط (١)

والآن لنقدم تحيّة لوطننا الحبيب وقواتنا البواسل ... قف، وانشد النشيد الوطني.

(انظر ملحق كتابك المدرسي صفحة ١٧٥)

تم تحميل الملف من
موقع مدرستي
www.school-kw.com

وقفة تحدث

اشرح لمعلمك ولزملائك كيف كانت أروع البطولات العسكريّة التي قام بها الجيش الكويتي لصد هجوم جيش الطاغيّة .

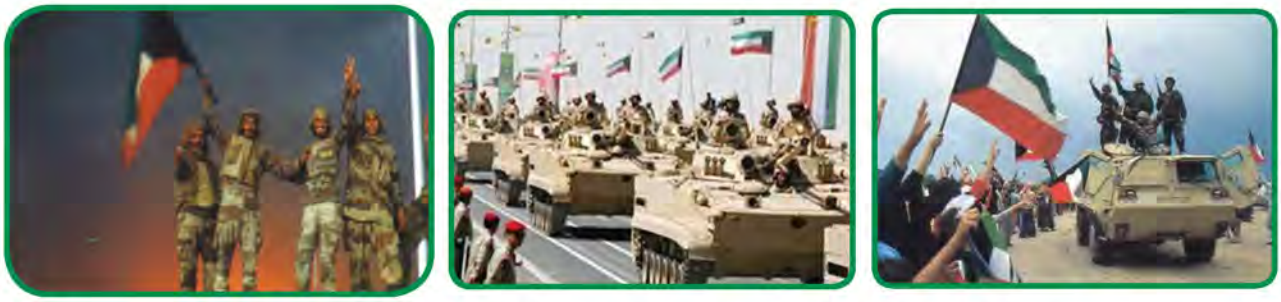

شكل رقم (٥٢) توضح انتصار الجيش الكويتي وفرحة التحرير

نشاط (٢)

في حديقة الشهيد (جدار الشهداء) يحتوي على أسماء وصور الشهداء. اكتب تقريراً عن أحد شهداء دولة الكويت وقدمه لمعلمك .

حديقة الشهيد
ALSHAHEED PARK

عظماء في ذاكرة التاريخ

نشاط (٣)

أكمل البطاقات التعريفية التالية بكتابة اسم وتاريخ الحدث لشهيد وأسير من دولة الكويت

بطاقة تعريفية

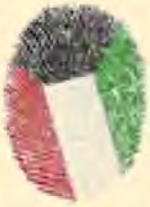

الاسم
.....ميثم روضان الشمري....
تاريخ الاستشهاد
.....١١ يناير ١٩٩٠ م....

الاسم
.....حمدان علي العجمي....
تاريخ الأسر
.....٢١ ديسمبر ١٩٩٠ م....

تم تحميل الملف من
موقع مدرستي
www.school-kw.com

تطبيق

أنا أختبر معلوماتي

السؤال الأول : أكمل الفراغات في العبارات التالية : (٣)

١- اندلعت الحرب الأهلية في الصومال عام .....١٩٩١م.....

٢- تم إطفاء آبار النفط المشتعلة في عهد الشيخ ....جابر الأحمد الصباح.....

السؤال الثاني : عدد نماذج لبعض الدول الإسلامية التي تعرضت للحرب و التدمير: (٣)

البوسنة والهرسك

الصومال

السؤال الثالث : استعن بالمعلومات التي أمامك لتكمل الجمل التالية :

١- تم إطفاء الآبار خلال ....٢٤٠.... يوم .

٠ ، ٢ ، ٤

٢- تم إطفاء آخر بئر في ..... ٦/١١/١٩٩١ م

٦ ، ١١ ، ١٩٩١

قيم ذاتك

٨ - ١٠	٥ - ٧	٠ - ٤

اكتب عبارة تشجيع أو نصيحة إلى نفسك :

.....

تم تحميل الملف من
موقع مدرستي
www.school-kw.com

رابعاً: التحديات الاجتماعية والثقافية التي تواجه دول العالم الاسلامي

١ - مشكلة إدمان المخدرات

يقول الله عز وجل:

﴿ وَأَنفِقُوا۟ فِى سَبِيلِ ٱللَّهِ وَلَا تُلْقُوا۟ بِأَيْدِيكُمْ إِلَى ٱلتَّهْلُكَةِ ۛ وَأَحْسِنُوٓا۟ ۛ إِنَّ ٱللَّهَ يُحِبُّ ٱلْمُحْسِنِينَ ﴾ البقرة : الآية ١٩٥

يرشدنا الله سبحانه وتعالى من خلال هذه الآية إلى الإنفاق في سبيله وعدم إضاعة أموالنا في أشياء تافهة مضرة بصحتنا ، وبعدم إلقاء أنفسنا إلى كل ماهو مهلك وحرام كإدمان المخدرات .

يسبب إدمان المخدرات آثار خطيرة على الإنسان والمجتمع حيث تسيطر على المتعاطي حالة من هلوسة سمعيّة وبصريّة وعصبيّة زائدة وسلوك عدواني، مما يضر نفسه ومجتمعه، والإدمان على المخدرات يصعب علاج متعاطيه مثل : عقاقير الشبو والهيروين وغيرها.

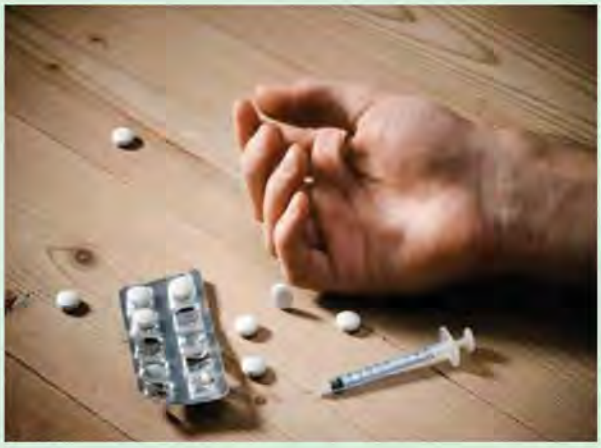

صور (٥٣)

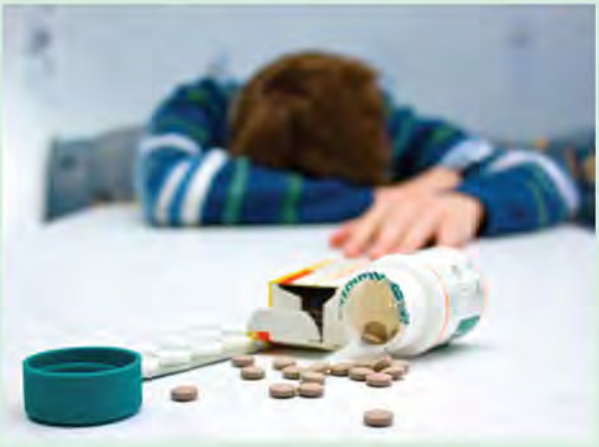

صور (٥٤)

صور توضح إدمان المخدرات

تم تحميل الملف من
موقع مدرستي
www.school-kw.com

أسباب الإدمان :

١ - ضعف الوازع الديني وانحدار القيم الأخلاقيّة .

٢- ضعف الرقابة من الأسرة على الفرد.

٣- رفاق السوء ، وتأمل حديث الرسول صلى عليه وسلم « الرجل على دين خليله، فالينظر أحدكم إلى من يخالل ».

٤ - التقليد الأعمى واستيراد قيم جديدة غريبة على مجتمعاتنا تتنافى مع مبادئ ديننا الحنيف.

٥- انتشار التدخين بين المتعلمين في المدارس.

٦- قضاء أوقات الفراغ في أمور تافهة لا تعود على الشباب بالنفع .

ما هي أهم الأسباب في رأيك؟ أشرح .

نشاط (١)

أبحث في الانترنت عن طرق علاج الإدمان .

١- **التوبة والتوكل على الله للإقلاع عن المخدرات** .....

٢-**الابتعاد عن الأسباب التي أدت للإدمان واستخدام الطرق الصحية** .....

نشاط (٢)

قدم كلمة في إذاعة المدرسة حول خطورة الإدمان على الفرد والمجتمع .

يعد إدمان المخدران من اخطر المشكلات التي يتعرض لها الفرد والاسرة بل والمجتمع بشكل عام ، حيث ان اضرار تعاطي المخدرات لا تمس مدمن المخدرات في صحته فقط ، بل تمتد آثارها لتلحق أضرار اجتماعية واقتصادية عليه وعلى اسرته وعلى مجتمعه

تم تحميل الملف من
موقع مدرستي
www.school-kw.com

نشاط (٣)

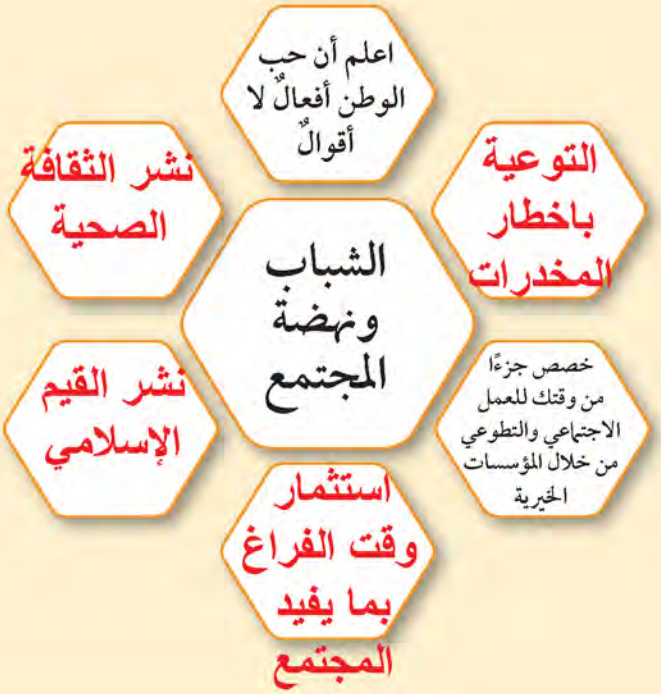

كيف تساهم في بناء مجتمع إيجابي ،أكمل الشكل التالي :

نشاط (٤)

فردي / جماعي :

صمم شعاراً لا للمخدرات .

تم تحميل الملف من
موقع مدرستي
www.school-kw.com

٢ - مشكلة الأمية

الأمية

ما المقصود بالأمية؟

هي ظاهرة ثقافية سلبية متفشية في معظم دول العالم والإسلامي و مختلف البلدان وبخاصة البلدان النامية منها . ويختلف مفهوم الأمية من دولة إلى أخرى ففي البلدان الإسلامية مثلاً نقصد بالأمية الإنسان الذي بلغ الثانية عشرة من عمره ولم يتعلم مبادئ القراءة والكتابة والحساب بلغة ما . أما في البلدان المتقدمة كاليابان فنقصد بالأمية الشخص الذي لم يصل إلى المستوى التعليمي الذي يجعله يفهم التعليمات الكتابية في موضوعات التقنية في عمله .

١- اذكر أمثلة على العبارة التي تحتها خط في الفقرة السابقة **النامية مثل : جيبوتي** **المتقدمة مثل : اليابان**

٢- عرف الأمية حسب مفهوم الدول الإسلامية **هو من يبلغ الثانية عشر من العمر ولم يتعلم مبادئ القراءة والكتابة والحساب**

ٱقْرَأْ بِٱسْمِ رَبِّكَ ٱلَّذِى خَلَقَ ﴿١﴾ سورة العلق

ما دلالة هذه الآية الكريمة؟

تدل على أهمية القراءة

حسب إحصائيات اللجنة الاقتصادية و الاجتماعية لمنظمة (الإسكوا) التابعة للأمم المتحدة لعام ٢٠١٥م ، سجلت قطر أعلى معدل في إلمام البالغين بالقراءة و الكتابة حيث بلغ ٩٧٪ من اجمالي السكان .

تم تحميل الملف من
موقع مدرستي
www.school-kw.com

العالم الإسلامي في مواجهة الأمية.

لوحظ في دول العالم الإسلامي تقدم في مجال محو الأمية «القضاء على الأمية» ، فخلال عامي ١٩٩٠م و ٢٠١٣م انتقلت نسب محو أمية الكبار من ٥٥٪ إلى ٧٨٪ .

البلدان	المجموع
سيراليون	٤٨,٠٩
كازاخستان	٩٩,٩٧
إندونيسيا	٩٣,٨٨
تركيا	٩٥,٠١
سورينام	٩٥,٥٧
النيجر	١٩,١٣
اليمن	٧٠,٠٧
أذربيجان	٩٩,٨٢

شكل (٥٥) يوضح مجموع معدلات محو الأمية في الدول الأعضاء في منظمة التعاون الإسلامي لعام ٢٠١٥م .

نشاط

استخرج أعلى، و أقل دولة في معدل محو الأمية

أعلى دولة : كازاخستان ..... أقل دولة : النيجر .....

تم تحميل الملف من
موقع مدرستي
www.school-kw.com

تقويم
الوحدة الثالثة

أولاً : أ- ظلل العبارة التي لا تنتمي للمجموعة في كل مما يلي :

أسباب تلوث الهواء	
الإسراف في استخدام المبيد الحشري	حادثة ناقلات النفط
دخان عوادم السيارات	حرق الغابات

آثار تلوث الماء	
التأثير السلبي على صحة الإنسان	القضاء على الحياة الحيوانية والنباتية
التأثير السلبي على سمع الإنسان	فقد الشواطئ لقيمتها الاقتصادية والسياحية

ب- شاهد الشعار الذي أمامك ، ثم أجب :

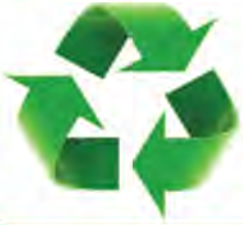

ماذا يمثل الشعار الذي أمامك؟

.... إعادة التدوير .....

ثانياً:

أ- أكمل الفراغات في العبارات التالية :

١- تم الاعتداء على مركز الصامتة الحدودي في عام .. ١٩٧١ م .....

٢- أدعى عبدالكريم قاسم بتبعية دولة الكويت للعراق في عهد حاكم دولة الكويت . عبدالله السالم .....

٣- الغاز الأول المسؤول عن الاحتباس الحراري يسمى ثاني أكسيد الكربون .....

٤- قرار الأمم المتحدة الذي طالب القوات العراقية بالانسحاب من دولة الكويت دون شروط يحمل الرقم . ٦٦٠ .....

٥- تم إطفاء آخر بئر نفطي في تاريخ .. ٦ - ١١ - ١٩٩١ م .....

٦- عملية إعادة استخدام المخلفات لإنتاج منتجات أخرى أقل جودة من المنتج الأصلي تسمى . . . إعادة التدوير .....

٧- أعلى الدول الإسلامية في معدل محو الأمية دولة تسمى .. كازاخستان .....

ب- ضع خطاً تحت العبارات الصحيحة التالية بما يناسبها :

١- من ملوثات الهواء الجوي (تكثيف الزراعة - عوادم السيارات - طاقة الرياح) .

٢- تم إنشاء شرطة البيئة في دولة الكويت عام (٢٠١٣ - ٢٠١٤ - ٢٠١٥) .

٣- أي مواد زائدة وغير مرغوبة من مخلفات البيئة أو الفضلات (النفايات - التدوير - الضوضاء) .

تم تحميل الملف من
موقع مدرستي
www.school-kw.com

ثالثاً:

أ- أكتب نقطتين في كل مما يلي :

١-موقف الملك عبد الله بن عبد العزيز - رحمه الله - من القضية الفلسطينية .

أ- المساهمة بإعادة إعمار غزة ..... ب اقترح انشاء صندوق انتفاضة الاقصى .....

٢-التحديات التي تواجه الأقليات الإسلامية في الدول غير الإسلامية .

أ- سوء الظروف الاجتماعية ..... ب التمييز بسبب الدين .....

٣- الغيوم السوداء التي حلت بسماء دولة الكويت نتيجة العدوان العراقي الغاشم .

أ- دمرت الحياة الفطرية ..... ب تم اخمادها بزمن قياسي بأيدي كويتية .

٤- أسباب الفقر في دول العالم الإسلامي .

أ- عدم توفر فرص العمل ..... ب ضعف اقتصاد الدولة .....

٥-دور الجيش والمقاومة الكويتية أثناء الاجتياح العراقي .

أ- آخر تقدم المحتل ..... ب قاوم المحتل وألحق به الخسائر .....

ب- صحح ما تحته خط :

١-الفرق بين قيمة الصادرات ، وقيمة الواردات بالدولة يسمى **بالعولمة** . (**الميزان التجاري**) .

٢- **الاكتفاء الذاتي** : هو أدنى مستوى من الدخل يحتاجه المرء أو الأسرة حتى يكون بالإمكان توفير مستوى معيشة ملائم في بلد ما . (**خط الفقر**) .

٣- **الدخل القومي** : هو عملية اقتصادية واجتماعية يتم بموجبها إزالة جميع الحواجز بين الوحدات المختلفة لتحقيق تكافؤ الفرص . (**التكامل الاقتصادي**).

ج-عرف المفاهيم التالية :

١- العولمة: نظام عاملي جديد يقوم على الابداع العلمي والتطور التقني والتكنولوجي وثورة الاتصالات

٢- الحدود السياسية : حدود حددت بواسطة الانسان ورسمت حتى تفصل بين سيادة دولة واخرى

٣- الأقليات الإسلامية : مجموعة من المسلمين تعيش تحت سلطة دولة غير مسلمة في وسط أغلبية غير مسلمة

٤- الانفجار السكاني : هو الزيادة الكبيرة في عدد السكان .....

٥- النظام البيئي مجموعة من العناصر التي تعمل بشكل مترابط فيما بينها في منطقة ما.

تم تحميل الملف من
موقع مدرستي
www.school-kw.com

د - اكتب ما تعرفه عن تلوث الماء :

١- نموذج من دول العالم الإسلامي . الكويت - موريتانيا .....

٢- أسبابه . ناقلات النفط - مياه الصرف الصحي .....

٣- آثاره . هلاك الكائنات الحية - التأثير على صحة الانسان .....

رابعاً : صل بين المجموعة (أ) وما يناسبها من المجموعة (ب) بوضع الرقم المناسب :

م	المجموعة (أ)	الرقم	المجموعة (ب)
١	إنشاء مدن صحية .	(٣)	أول أكسيد الكربون
٢	ارتفاع درجات حرارة الأرض عن معدلها الطبيعي.	( )	الأكسجين
٣	من ملوثات الهواء الجوي.	(٤)	التدوير
٤	إعادة استخدام المخلفات لإنتاج منتجات أخرى أقل جودة من المنتج الأصلي.	(١)	أهداف التنمية المستدامة
		(٢)	الاحتباس الحراري

خامساً : قارن بين المشكلات البيئية التي أمامك من حيث الجدول التالي :

المقارنة	النفايات	تلوث التربة
الأسباب/ المصادر	الإنسان	المخلفات الصناعية والكيميائية
الآثار	تدمير البيئة	انحسار الغطاء النباتي
الحلول المقترحة	إعادة التدوير	تقليل الأسمدة الكيميائية

تم تحميل الملف من
موقع مدرستي
www.school-kw.com

سادساً : مواقف وسلوكيات ، اقرأ ، ثم أجب :

١- شاهدت أحد المارة في الأماكن العامة يرمي مخلفات غذائية على الأرض على الرغم من وجود سلة مهملات بالقرب منه .

- ما نوع المشكلة البيئية التي أحدثها هذا الفرد ؟ مشكلة تلوث البيئة

- ما أثر هذا الفعل على البيئة ؟ الاخلال بالتوازن البيئي للتربة - التصحر - انحسار الغطاء النباتي

-ما هو الموقف أو السلوك الذي ستتخذه ؟أنصحه بأن السلوك الذي ارتكبه خاطئ ويجب عليه وضع هذه المخلفات في الأماكن المخصصة لها

٢- شاهدت في التلفاز برنامجاً وثائقياً عن ظاهرة الاحتباس الحراري ، وبعض آراء العلماء عن أثر هذه الظاهرة على تغير المُناخ ، وبعض الكوارث البيئية كالأعاصير والفيضانات .

- اكتب في نقطتين ماتعرفه عن موضوع الاحتباس الحراري

أ- ارتفاع درجات حرارة الأرض عن معدلها الطبيعي مما يؤدي إلى تغيرات مناخية

ب- الزيادة المستمرة لغاز ثنائي اكسيد الكربون في الهواء الجوي بسبب نشاطات الانسان الملوث للبيئة

سابعاً : ماذا تفعل أو تجيب في المواقف التالية :

الرقم	الموقف	الاستجابة التي ستقدمها
١	طلب منك اقتراح حل للتحديات التي تواجه الأقليات الإسلامية.	مساعدة الاقليات المسلمة من خلال ارشادهم إلى التدين السليم وتوحيد الصفوف والكلمة والذي هو اساس كل تخطيط أو نجاح يراد تحقيقه
٢	المشاركة في حملة توعوية في مدرستك عن إحدى المشكلات الاجتماعية.	محاولة حل المشكلات بالاسلوب الخماسي ، وهو أسلوب على أسس علمية يقتضي بحل المشكلة
٣	سمعت أن إحدى الدول الإسلامية تعرضت لموجة من المجاعة والفقر الشديد.	الزكاة بكافة انواعها فريضة لأصلية وركن من أركان الاسلام الخمس ، انشاء مؤسسة إسلامية للزكاة تعمل كمظلة مالية لكافة المسلمين على وجه الارض والمعروفة شيوعاً ببيت مال المسلمين

تم تحميل الملف من
موقع مدرستي
www.school-kw.com

ثامناً : أكتب مصدر التلوث الذي تمثله له كل صورة من الصور التالية:

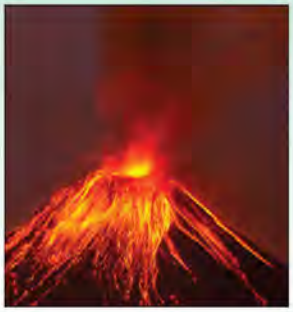

مصدر طبيعي .....

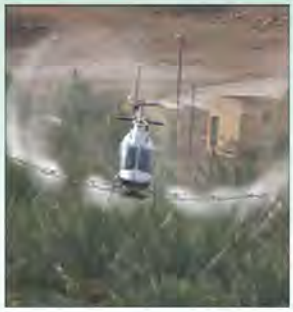

مصدر بشري .....

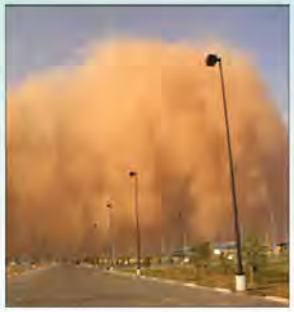

مصدر طبيعي .....

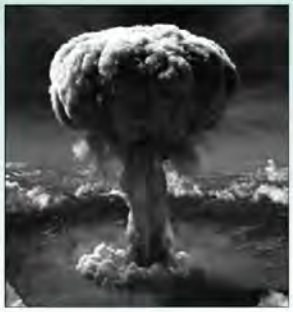

مصدر بشري .....

صمم مجلة الكترونية تحت عنوان : كيف نحافظ على بيئة دولة الكويت مستفيداً مما درست من أنواع التلوث وغيره . - معززاً ذلك بالصور .

صمم مع مجموعتك خريطة ذهنية لأحد المشكلات الاقتصادية (أسباب - آثار - حلول ومقترحات) .

نظم مع فريقك مجموعه من المعلومات والحقائق ، عن أحد الدول التي تعرضت للحروب والدمار موضحاً (بعض الحقائق - الآثار المترتبة على المجتمع - دور إحدى المنظمات أو الدول الإسلامية) ، ثم قم بعرضها بطريقة مناسبة .