الاسم :.....
الصف .....
الدرس :.....

لون

الذي يقع داخل

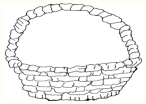

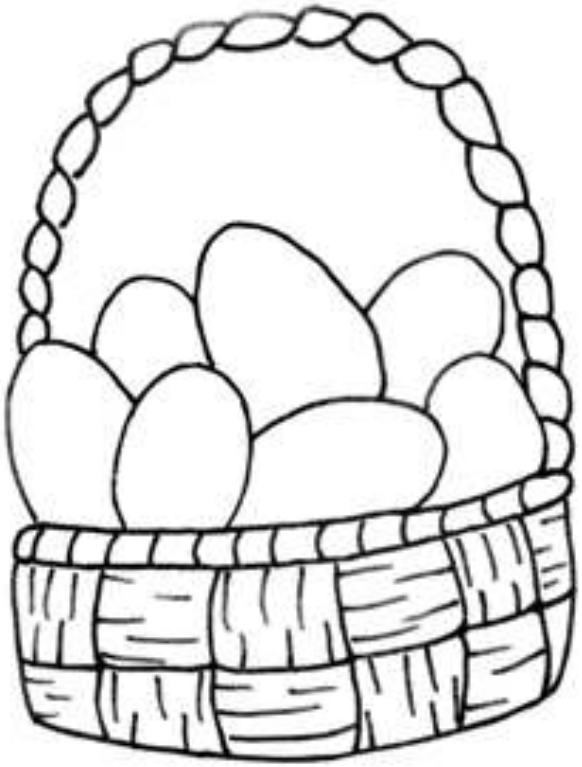

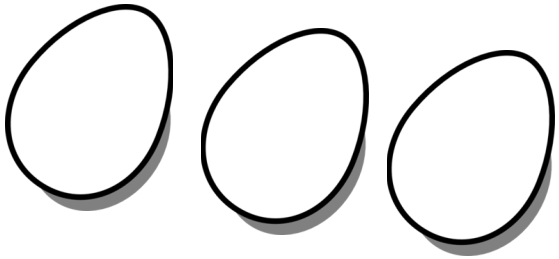

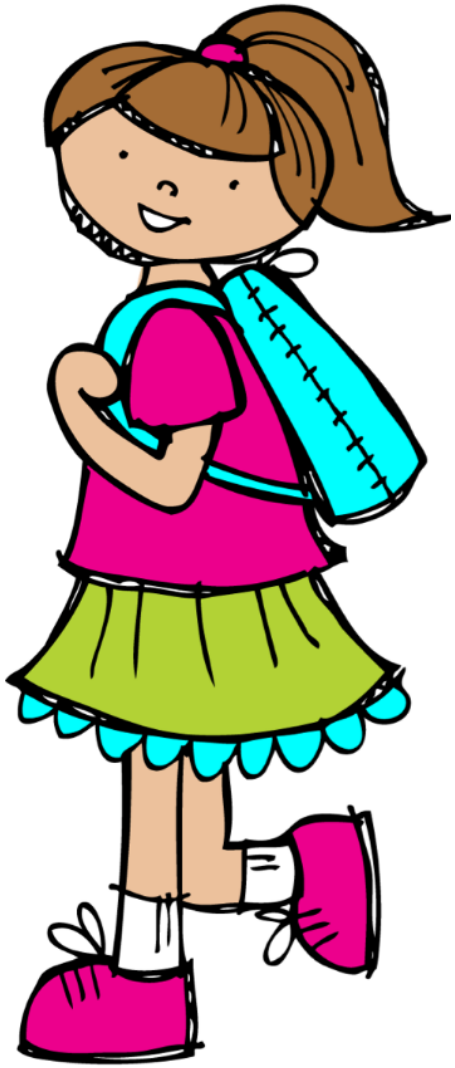

الاسم :..... الصف ..... الدرس :.....

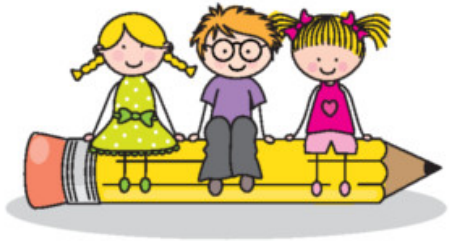

حوط الازرار الحمراء

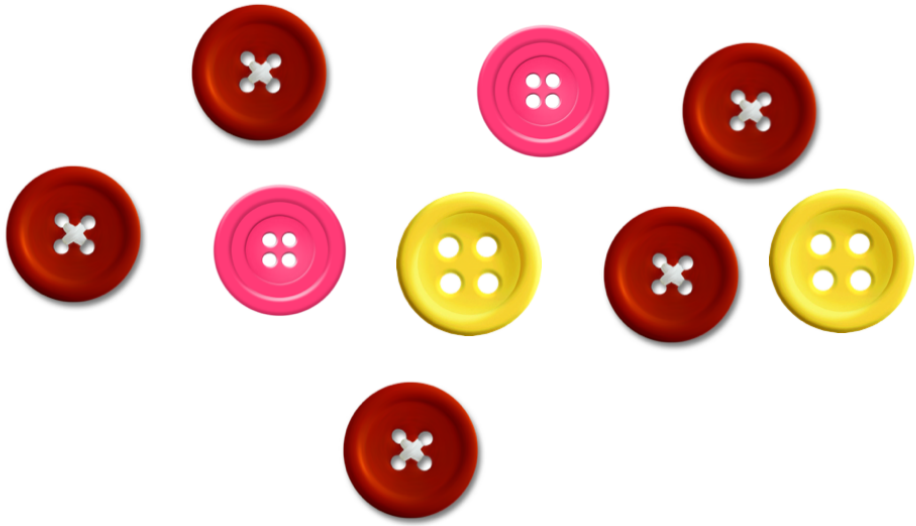

اعداد/هند الحربي

الاسم :..... الصف ..... الدرس :.....

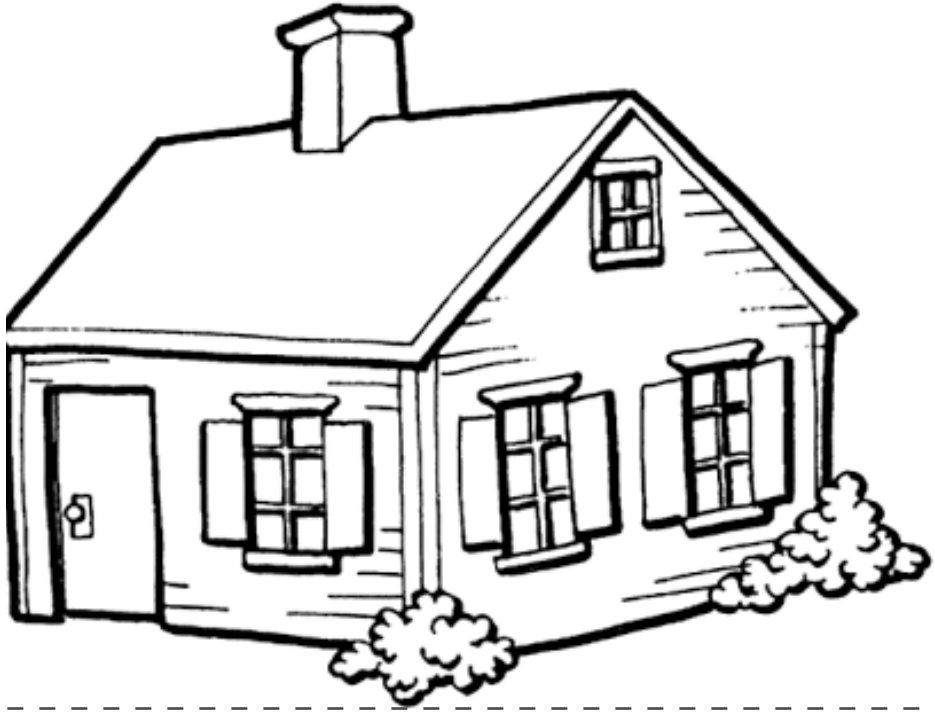

لون التي تقع على يمينك باللون الاحمر. ولون باللون الاصفر التى تقع الى يسارك

اعداد/هند الحربي

حوط الشكل المطابق للنموذج المعروض

النموذج	الاشكال		
١) 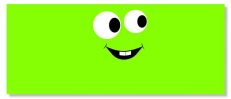	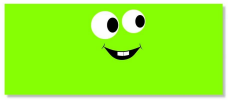	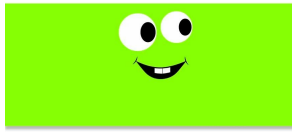	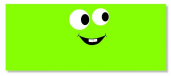
٢) 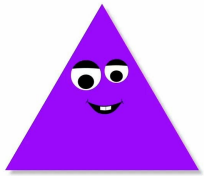	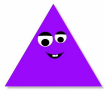	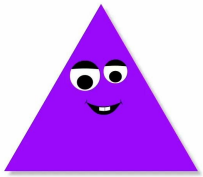	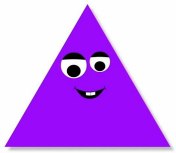
٣) 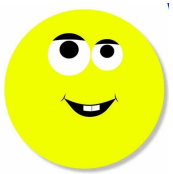	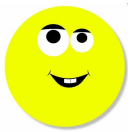	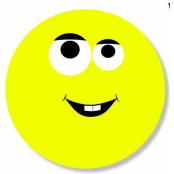	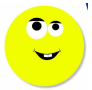

اعداد/هند الحربي

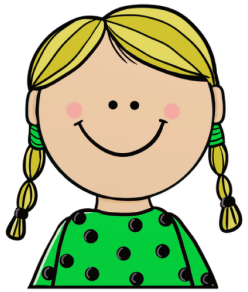

استكمل رسم العناصر بحسب العدد الموضح رمزه

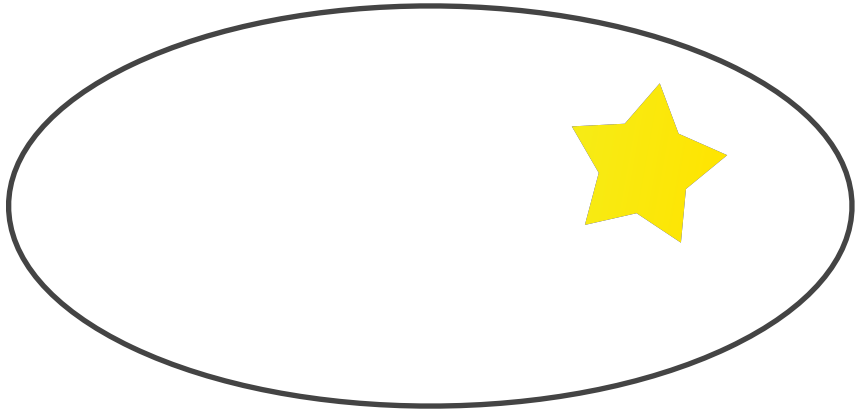

٢

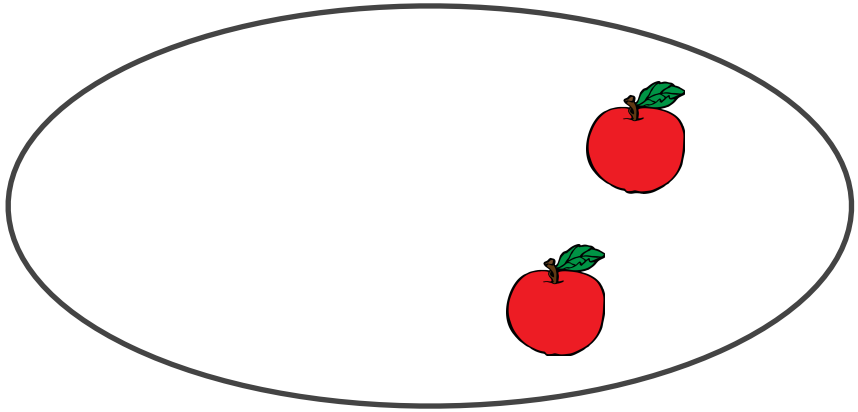

٤

اعداد/هند الحربي

ضع ✓على الصورة الدالة على ضعف

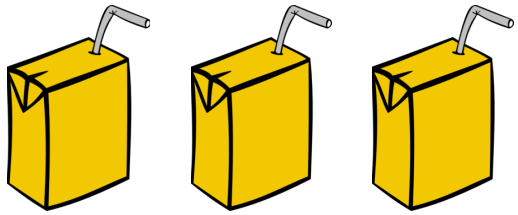

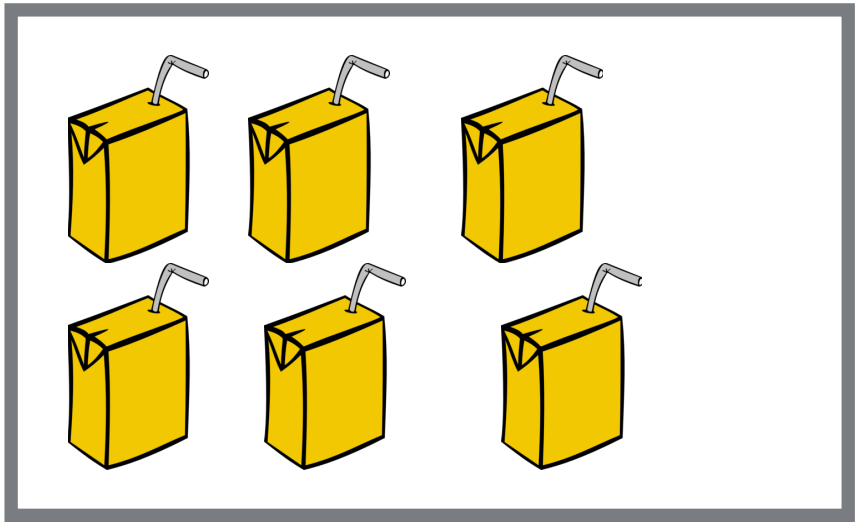

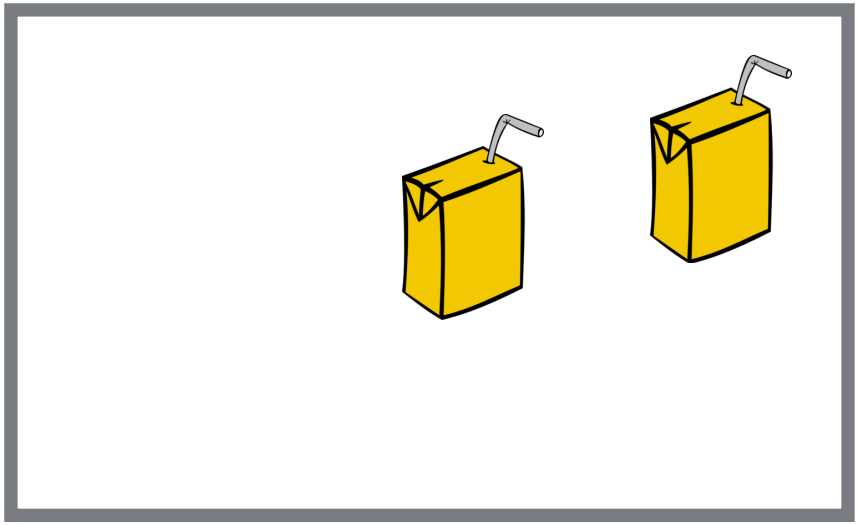

اعداد/هند الحربي

حوط مايمثل النصف

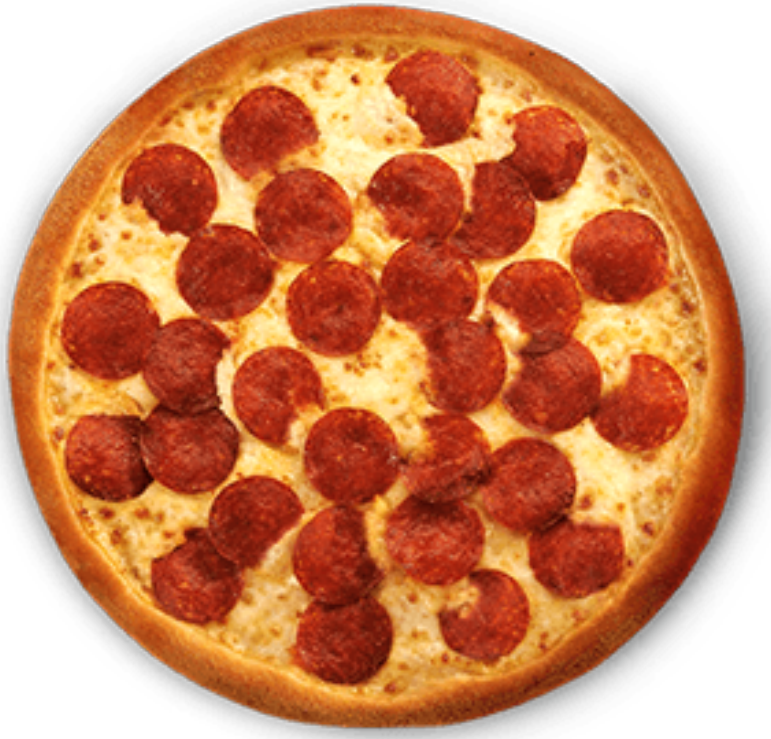

اعداد/هند الحربي

الاسم :.....
الصف .....

لون ٣ تفاحات

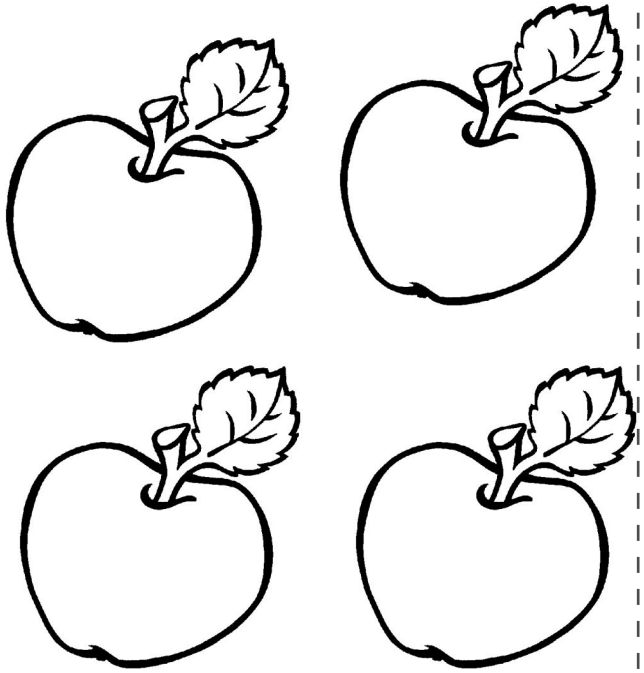

الاسم :.....
الصف .....

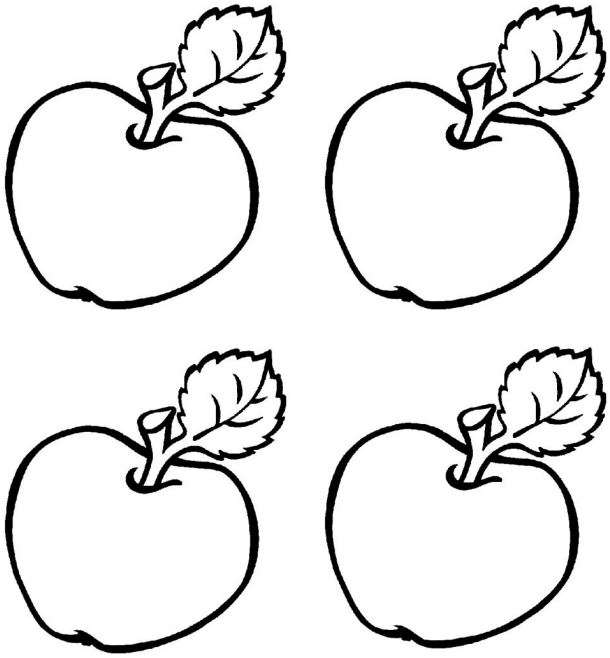

لون ٣ تفاحات

اعداد/هند الحربي

الاسم :

الصف :

الدرس :

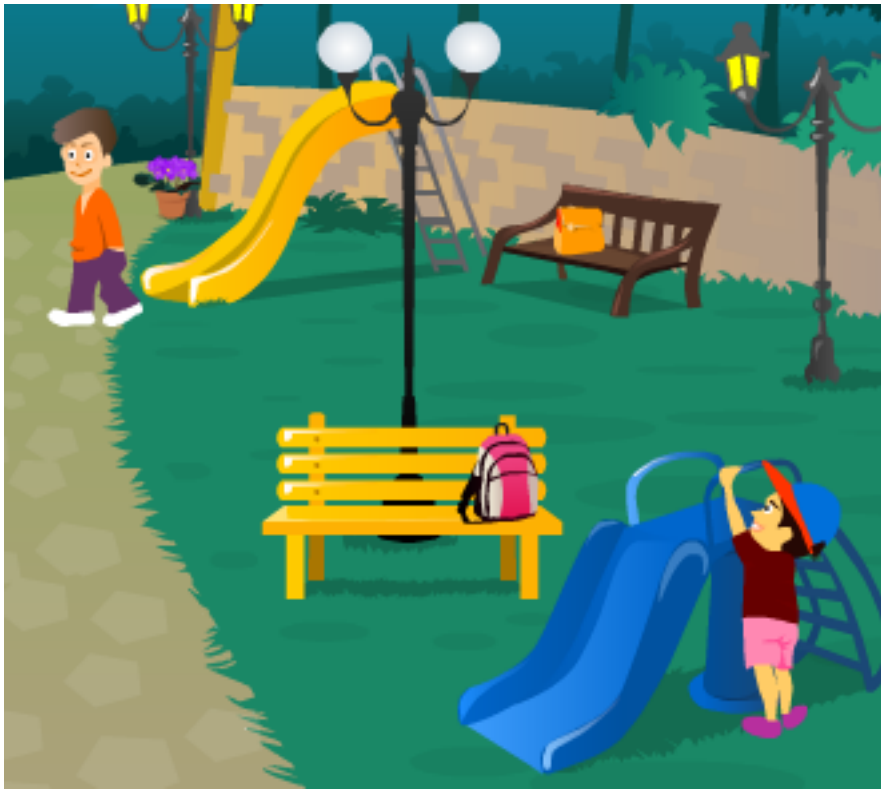

كم عدد الاطفال في الصوره

_ _ _ _ _ _ _

اعداد/هند الحربي

اكمل :

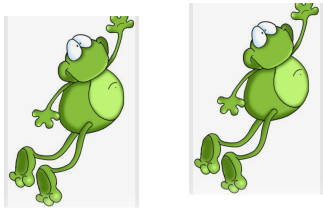

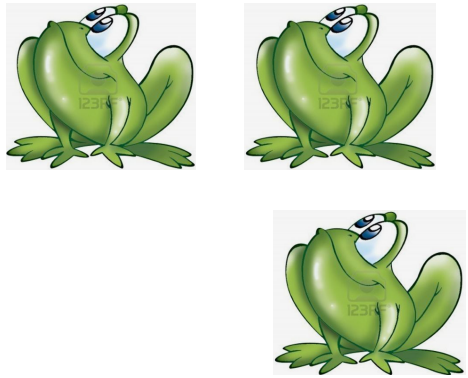

و يـكونـان

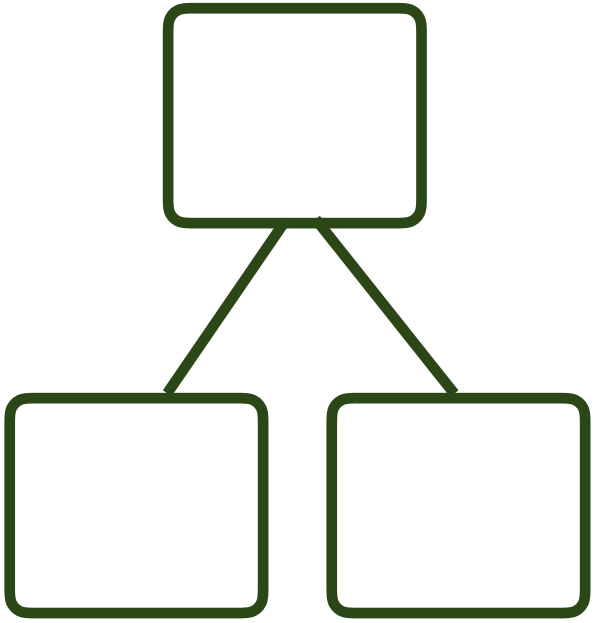

اعداد/هند الحربي