م/ عادل الطاهري

الدّرس 1 أهمية «مليحة»

أهداف التعلم

في هذا الدرس سوف:

- تشرح أهمية موقع «مليحة» في التاريخ والثقافة الإماراتية.
- تصف تغيّرًا رئيسًا واحدًا على الأقل حدث في منطقة الإمارات حوالي العام 300 قبل الميلاد.
- تقدر أهمية مواقع الدفن كدليل أثري.
- تستكشف أهمية الشعر الشعبي والأهازيج في الحفاظ على الثقافة.

مقدمة:

تعرفت في الفصل التاسع على السياق الاجتماعي والسياسي المتغير للشرق الأوسط وشبه الجزيرة العربية، حيث ظهرت إمبراطوريات وسعت نفوذها وتعلمت أن الإمبراطورية الآشورية أظهرت اهتمامًا بشبه الجزيرة العربية. ويبدو أن الأدلة أظهرت أنه على الرغم من تفاعل منطقة الإمارات مع هذه المجموعات، وبالتأكيد تاجرت معها، فإن ثقافتها وطريقة حياتها لم تتغير إلى حد كبير خلال هذه المرحلة من التاريخ.

وقد أتاح الفلج وسيلة لشعب الإمارات للنمو وري المحاصيل وزيادة مستوطناتها، واستخدام الإبل مكّنهم من السفر عبر مساحات شاسعة من الصحراء. وكان لديهم القدرة على الحركة ووسائل العيش، لكن هويتهم الثقافية قد ظلت ثابتة نسبيًا، ومع ذلك، وحوالي عام 300 ق.م، بدأت الأمور تتغير في منطقة الإمارات.

وفي هذا الدرس، ستتعلم المزيد عن أهمية «مليحة»، وكيف يبدو أن نمط حياة الناس في تلك المنطقة تغير بعد زيادة الاتصال بأجزاء أخرى من شبه الجزيرة العربية.

مليحة:

«مليحة» هي واحد من أهم المواقع الأثرية في دولة الإمارات العربية المتحدة.

اقرأ المعلومات الواردة في الصفحتين (78 و79) من الكتاب المدرسي، تحت عنوان «مليحة» (صفحة 78)، حتى نهاية الفقرة الأولى في الصفحة (79). ثم أكمل المهمة 1.

المهمة 1:

بيّن ما إذا كانت كل عبارة من العبارات الآتية صحيحة أم غير صحيحة. إذا كانت غير صحيحة، قم بإعادة كتابتها بحيث تكون صحيحة.

1. تقع قرية «مليحة» القديمة في المنطقة الساحلية من إمارة الشارقة. ✗

تقع مليحة الأثرية في الجزء الداخلي من الشارقة على بعد 20 كم جنوب الذيد

حقوق الطبع © محفوظة لوزارة التربية والتعليم - دولة الإمارات العربية المتحدة

Scanned by CamScanner

2. تبلغ مساحة مستوطنة «مليحة» حوالي 5 كيلومتر مربع. ✓

3. هناك العديد من أوجه التشابه بين هيكل وتنظيم «مليحة» والمستوطنات الحضرية الحديثة في دولة الإمارات العربية المتحدة. ✗

لا يوجد تشابه بين مليحة والمدن الحديثة من الامارات

4. لم تتغير الظروف المناخية في دولة الإمارات العربية المتحدة كثيرًا منذ عهد مستوطنة «مليحة». ✓

5. كافح الناس الذين عاشوا في منطقة «مليحة» للحصول على مياه جيدة. ✓

مقابر «مليحة»:

من المحتمل أنك تعرف بالفعل أن القبر هو قبو كبير تم بناؤه لدفن شخص ميت. والمدافن هي مصادر معلومات مفيدة لعلماء الآثار والمؤرخين؛ لتمكينهم من تحليل المقابر وما يجدونه بداخلها، ونتيجة لذلك، القيام بتخمين الثقافة والطقوس الاجتماعية للأشخاص الذين عاشوا في الماضي.

اقرأ المعلومات في الصفحة (79) من الكتاب المدرسي، من الفقرة التي تبدأ («مليحة» تم تأسيسها ...) حتى نهاية (... في البرج فوق الأرض). ثم أكمل المهمة 2.

المهمّة 2:

أ. **استنادًا إلى الوصف الذي قرأته عن المقابر في «مليحة»، وإعادة بنائها المعدّة بالكمبيوتر لما قد تبدو عليها، خطط القبر وضع مسمياته. كما يجب أن تتضمن مسمياتك المواد المعدّة لبنائها؛ أبعادها، موضع دفن الجثمان وأية معلومات أخرى تعرفها عنها.**

ب. **«مليحة» موقع سياحي شهير في الشارقة الحديثة. قم بزيارة الموقع الإلكتروني لمركز «مليحة» الأثري ثم أكمل المهمة أدناه. http://www.discovermleiha.ae/**

قم بتظليل أو تلوين الكتل التي تمثل معلومات دقيقة منشورة على موقع الإنترنت.

حقوق الطبع © محفوظة لوزارة التربية والتعليم – دولة الإمارات العربية المتحدة

Scanned by CamScanner

يمكن للأطفال الاستمتاع بركوب الجمال كأنشطة منتظمة يتم تقديمها في المركز.	يمكن للزوار اختيار السفر بـ 4×4 لزيارة صخرة الجمل.	يتم تقديم تعليمات للموقع.	هناك القليل من التركيز على الحفاظ على الطبيعة أو تقديرها في المركز، لأنه موقع أثري.
تم تخطيط مرصد فلك للمرحلة الثانية من التطوير في الموقع.	يدفع شخصان بالغان مع طفل يبلغ من العمر سنتين 50 درهمًا إماراتيًا للدخول إلى المركز.	يمنع ركوب الدراجات في المنطقة المحيطة بمليحة.	من الممكن المشي في حصن ما قبل الإسلام في «مليحة».
بنيت المدافن مع الصرف الصحي بحيث يمكن أن تجري مياه الأمطار بعيدًا عنهم.	هناك برنامج حفر يستمر طوال الوقت.	يغطي المركز تاريخ المنطقة من العصر الحجري القديم إلى العصر الإسلامي.	لعبت الشيخة بدور بنت سلطان القاسمي، رئيسة شروق، دورًا رئيسًا في إنشاء المركز السياحي في «مليحة».
تم اكتشاف حصن في الموقع في عام 2001.	تحتوي «مليحة» على دليل على أسلوب حياة البدو.	تم بناء مقبرة أم النار حوالي عام 2300 قبل الميلاد.	يتم الاهتمام بالزوار الذين يتحدثون اللغة العربية والإنجليزية في الخدمات الإرشادية في الموقع.

ت. برأيك هل يمكن للتغيير في بنية المقبرة من الفترات التاريخية السابقة أن يشير إلى التغييرات الاجتماعية التي انعكست في «مليحة»؟ اكتب فقرة لشرح ذلك.

- نعم يمكن التغيير من شكل المقبره من فترة إلى أخرى وذلك بسبب طبيعة السكان وإمكانه والحالة الاجتماعية لأفراد المجتمع.

حقوق الطبع © محفوظة لوزارة التربية والتعليم - دولة الإمارات العربية المتحدة

Scanned by CamScanner

«مليحة» وشبه الجزيرة العربية:

هناك دليل في «مليحة» على وجود علاقة قوية ومتطورة بين منطقة الإمارات وبقية دول شبه الجزيرة العربية.

اقرأ المعلومات الموجودة في الصفحة (79) من الكتاب المدرسي، بعنوان («مليحة» والمنطقة العربية)، حتى نهاية (... الأواني المعدنية المزخرفة) في الصفحة (80). ثم أجب عن الأسئلة الخاصة بالمهمة 3.

المهمة 3:

1. حدد ثلاثة أماكن في الجزيرة العربية تحتوي على مقابر مشابهة لتلك الموجودة في «مليحة».

- اليمن السعودية
مملكة لحيان (دادان).

2. اشرح كيفية أن القبور في «مليحة» دليل على أن منطقة الإمارات كانت تشهد زيادة في التواصل مع بقية شبه الجزيرة العربية.

- تشبه المقابر القديمة التي عثر عليها في السعودية واليمن والأردن المقابر القديمة في مليحة من حيث البناء والشكل

3. كيف اعتبرت الخيل والإبل رموزاً للناس الذين عاشوا في «مليحة»؟

- بسبب العثور على صنوف من الذهب والبرونز تم العثور عليه في مليحة على شكل حصان وإبل

4. ما الدليل على وجود صلة بين منطقة اليمن ومنطقة الإمارات؟

تشابه المقابر القديمة من حيث النقوش.

5. اشرح أهمية قبر «ذريّة فتى لملوك».

لأنه دليل على الاتصال الحضاري العربي قديماً بالحضارة الآرامية.

حقوق الطبع © محفوظة لوزارة التربية والتعليم - دولة الإمارات العربية المتحدة

Scanned by CamScanner

6. بأية طريقة تشير النقوش التي عثر عليها في «مليحة» إلى وجود تغير كبير جدًا في تاريخ منطقة الإمارات؟

تدل النقوش على تطور الحياة وتغيرها بسبب الاتصال بالحضارات المجاورة.

أهازيج وشعر في الثقافة الإماراتية:

لقد تعلمت أن الكتابة ظهرت بشكل أكثر شيوعًا في الإمارات في حوالي عام 300 سنة قبل الميلاد. ولم تنتقل معظ التقاليد الثقافية والمعرفة التاريخية كتابة، ولكن بدلًا من ذلك، تم نقلها من خلال الأغاني والشعر.

«العيالة»، هي أداء ثقافي مهم في الثقافة الإماراتية. يصطف المؤدون في صفَّين متقابلين يضم كل صف عددًا مر الرجال حاملين عِصي الخيزران الرفيعة التي ترمز إلى الرماح والسيوف؛ حيث يقفون متلاصقين جنبًا إلى جنب. يقو أفراد كل صف بحركات متناوبة من خلال تحريك رؤوسهم وأيديهم وعِصي الخيزران مع إيقاع الطبول. وهم ينشدو أبياتاً من الشعر النبطي تحكي عن الشجاعة والفروسيّة. ووحدة وتضامن الإماراتيين.

اقرأ المعلومات الموجودة في الفقرة الأخيرة من الصفحة (81) في الكتاب المدرسي، وأكمل المهمة 4.

المهمة 4:

اختر واحدة من هذه المهام:

أ. اكتب قصيدة نبطية مفضلة لديك، ثم قم بتقديمها لمجموعتك.

ب. مارس أداء العيالة.

ت. جهّز قائمة بجميع الأغاني والشعر الشعبي الذي تعرفه من الثقافة الإماراتية. ثم اختر مثالين منها، واشر معانيهما لمجموعتك.

نشاط:

اشترك مع مجموعة من أربعة. اكتب قصيدة عن «مليحة» وأهميتها للتراث التاريخي للشعب الإماراتي. قدم أو ا قصيدتك لبقية الفصل.

نشاط بيتي

حقوق الطبع © محفوظة لوزارة التربية والتعليم - دولة الإمارات العربية ال

Scanned by CamScanner

التقييم:

أ. بمشاركة زميلك، انظر إلى الخريطة في الصفحة (78) من الكتاب المدرسي، ثم اكتب نقطة رئيسة واحدة عن كل من الأماكن المشار إليها في الخريطة.

- مليحه من أهم المواقع الأثرية في الإمارات.
- يقع موقع الفاو الأثري في جنوب غرب السعودية
- يقع موقع العلا الأثري في شمال غرب السعودية.
- من أجمل المواقع الأثرية الأردنية البتراء.
- تدمر من المدن الأثرية السورية.

ب. اكتب 200 كلمة توضح فيها الأهمية التاريخية لـ«مليحة».

نشاط بيتي.

Scanned by CamScanner

عملات معدنية وجدت في «مليحة»:

اقرأ المعلومات الموجودة في الصفحات (82 - 83) من الكتاب المدرسي بعنوان (القطع النقدية). ثم أكمل المهام الآتية.

المهمة 2:

أجب عن الأسئلة التالية:

1. اذكر المعادن الرئيسة التي تصنع منها القطع النقدية.

الرصاص - الفضة - النحاس

2. ما القطع الأثرية المحددة التي تشير إلى أن العملات المعدنية صنعت في «مليحة»؟

قوالب العملة المعدنية

3. من الذي أصدر عملات معدنية سابقة لتلك التي صنعت في «مليحة»؟

الاسكندر الأكبر

4. ماذا تمثل هذه الشخصية؟

شخصية قيادية سيطرت على أجزاء كبيرة من العالم وبنى أكثر من 50 مدينة تحمل اسمه (الاسكندرية).

5. صف الفرق بين العملات التي عثر عليها في «مليحة»، والعملات التي صدرت من «مليحة».

- العملات التي عثر عليها في مليحة كانت تحمل وجه الاسكندر الأكبر
- عملات مليحة كانت تحمل وجه رجل على أحد جانبيها وشخص جالس على الوجه الآخر.

6. لماذا يعتقد أن أبييل -القائد- كانت ملكة بدلًا من ملك؟

العثور على نقود في شرق الجزيرة يعرف التاج وذلك يعود لنبت أي ملكة.

7. سمّ اثنين من القيادات النسائية الهامة الأخرى من تلك الفترة التاريخية.

ابنة ناشيل - ابنة ماشاماش - ابنة يا غلاث.

المهمة 3:

حقوق الطبع © محفوظة لوزارة التربية والتعليم - دولة الإمارات العربية المتحدة

Scanned by CamScanner

اكتب فقرة من حوالي 150 كلمة تشرح فيها انعكاس القيادات النسائية، وخاصة سلالة الملكات، على قيم وهوية أهل «مليجة» في ذلك الوقت.

القطع النقدية والتجارة:

اقرأ المعلومات في المربع المظلل بعنوان (القطع النقدية والتجارة) في صفحة (83) من الكتاب المدرسي، ثم أكمل المهمة 4.

المهمة 4:

تحتوي كل من العبارات التالية على خطأ. أعد كتابة العبارات بحيث تكون صحيحة في الواقع.

1. تم استخدام الذهب لتقدير قيمة السلع في تجارة الشرق الأوسط.

2. لا يمكن التجارة بالسلع إلا باستخدام القطع النقدية.

3. استخدم الناس القطع النقدية منذ عام 900 قبل الميلاد.

Scanned by CamScanner

استخدم الناس القطع النقدية عام 620 ق.م

4. تم سك النقود لأول مرة في البتراء.

تم سك النقود في غرب تركيا في ليديا قديماً

5. قدّمت الإمبراطورية الفارسية استخدام العملات المعدنية إلى جميع أنحاء الشرق الأوسط.

استخدمت القطع النقدية الفارسية في أنحاء الشرق الأوسط.

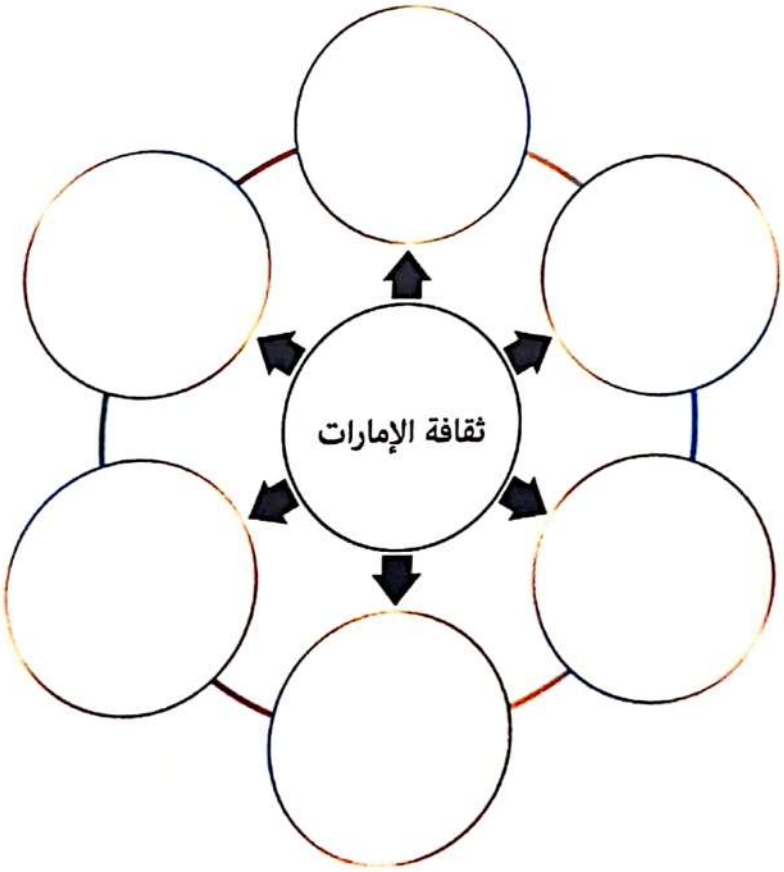

نشاط:

اشترك مع مجموعة من ثلاثة طلاب؛ لتصميم عملة تمثل أهم جوانب الثقافة الإماراتية في الوقت الحالي.

أ. قم باجراء عصف ذهني مع زملائك حول أهم جوانب الثقافة.

ب. أولًا اتفقوا على رأي واحد ومن ثم صمموا العملة الخاصة بكم بناء عليه واعرضوها على الصف.

نشاط طلابي

ت. رتبوا الجوانب الثقافيّة من الأهم إلى الأقل أهمية.

حقوق الطبع © محفوظة لوزارة التربية والتعليم - دولة الإمارات العربية
Scanned by CamScanner

التقييم:

أ. رتب الحروف لكشف الكلمات المفتاحية من هذا الدرس.

1. ا د ق ي ة — قيادة
2. ا ل س ر د ن ب ك ل ا ر ا — الاسكندر الأكبر
3. س ت ك — سكت
4. ب ق ل ا — قالب
5. ل أ ي ي ب — يبالي
6. ت ا م ك ل — متاللا
7. ل س ة ا ل — السلة
8. س ي ب ق ل — لقب سي

ب. اكتب بعض الجمل حول التغييرات التالية في منطقة الإمارات:

- استخدام العملات المعدنية.
- التغيير في القيادة.

حقوق الطبع © محفوظة لوزارة التربية والتعليم – دولة الإمارات العربية

Scanned by CamScanner